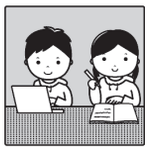

おうちで、やろう。

Study at home. 小学校受験の家庭学習教材

図形：模写⑦

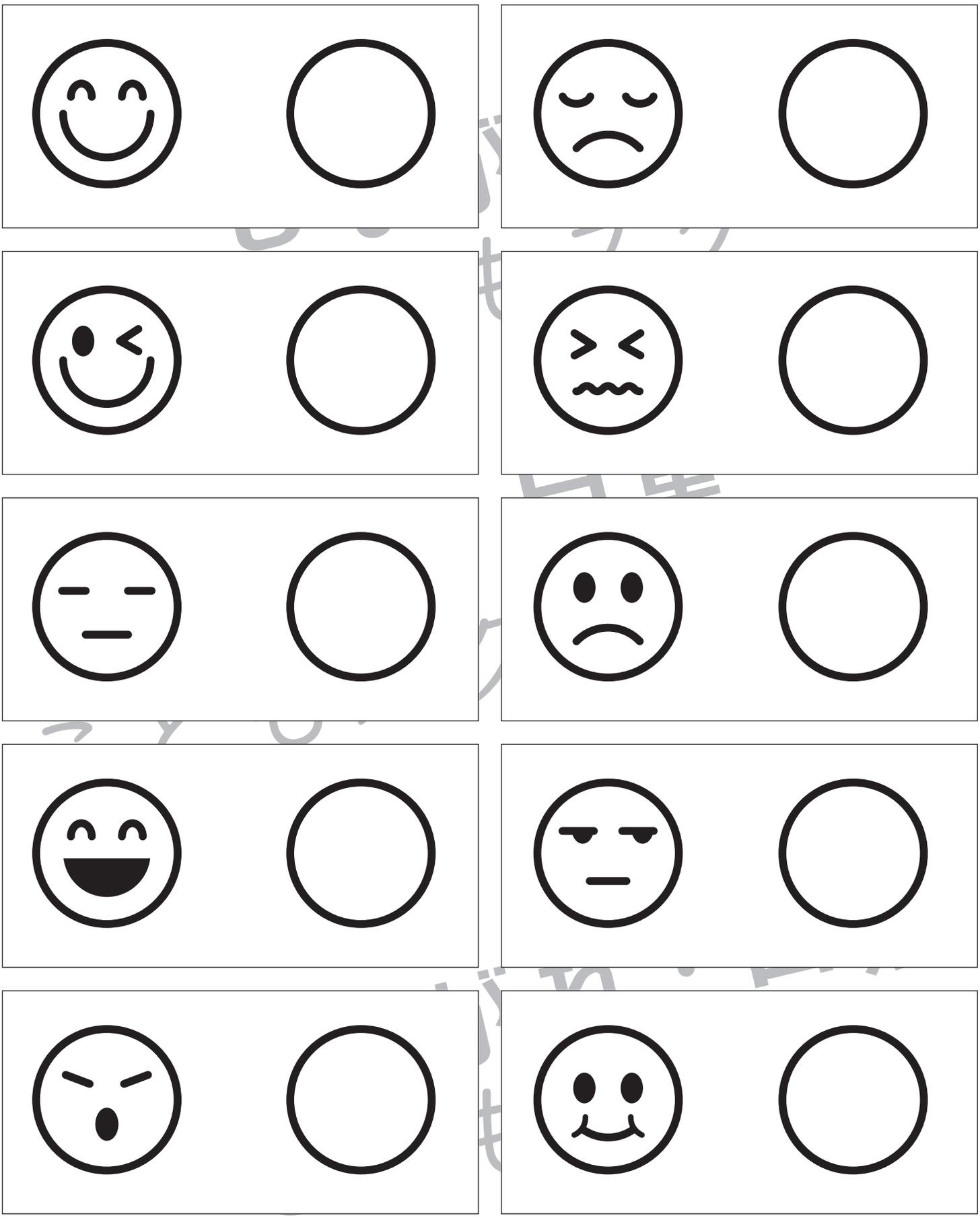

左の顔がお手本です。このお手本と同じ顔になるように右の〇の中にかきます。鉛筆、クーピー、水性ペンなどいろいろな筆記具でかいてみましょう。　※このプリントに解答はありません。

※1. このプリントは、しながわ・目黒こどもスクールのウェブサイトでダウンロードができます。無断複写・引用はご遠慮ください。
※2. このプリントを活用したオンライン授業のスケジュールは、しながわ・目黒こどもスクールのウェブサイトでご確認ください。

ICT 教育の小学校受験
しながわ・目黒こどもスクール
© こどもスクール Ltd.

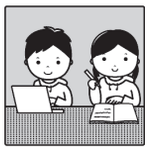

おうちで、やろう。

Study at home. 小学校受験の家庭学習教材

図形：模写⑧

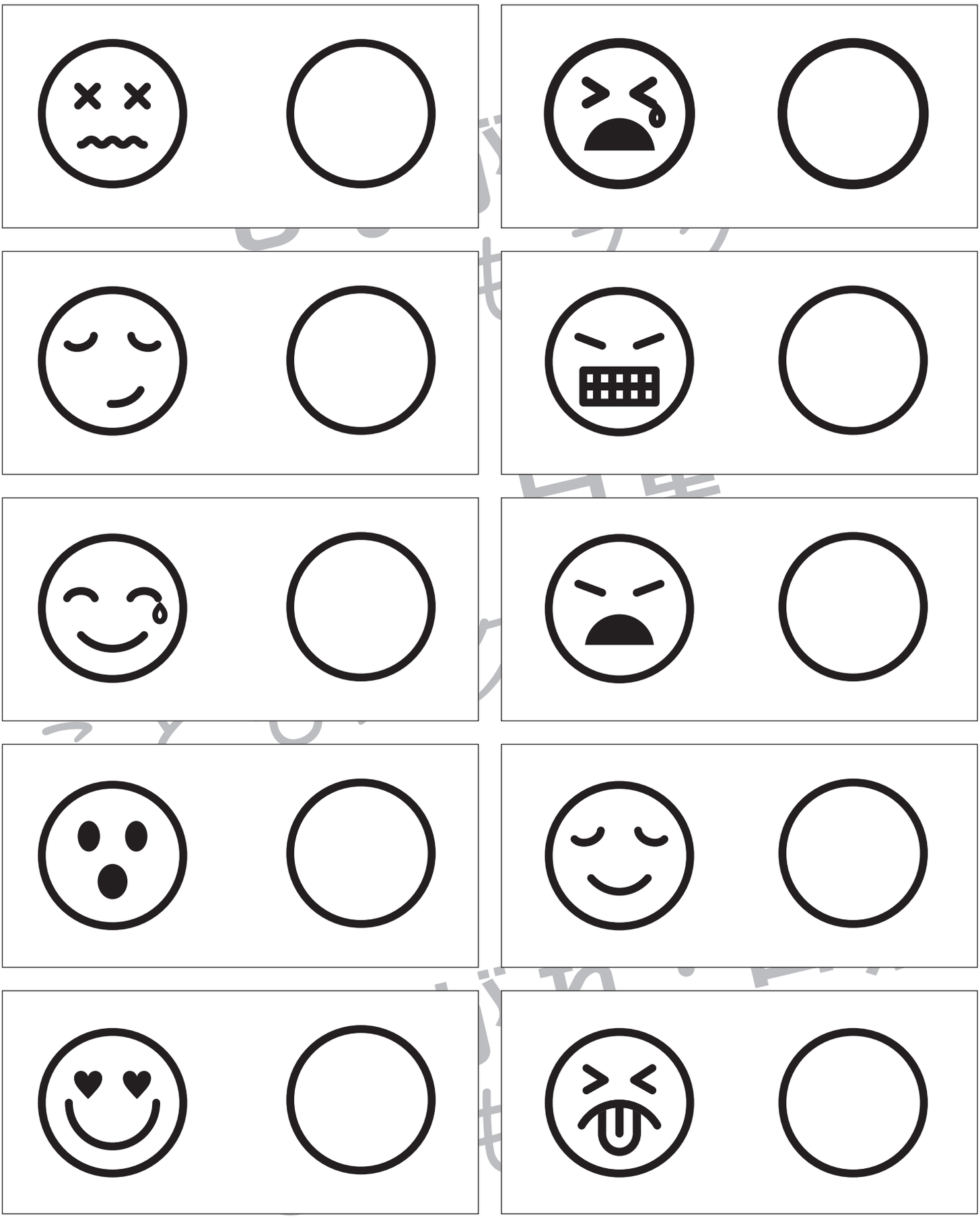

左の顔がお手本です。このお手本と同じ顔になるように右の〇の中にかきます。鉛筆、クーピー、水性ペンなどいろいろな筆記具でかいてみましょう。　※このプリントに解答はありません。

※1. このプリントは、しながわ・目黒こどもスクールのウェブサイトでダウンロードができます。無断複写・引用はご遠慮ください。
※2. このプリントを活用したオンライン授業のスケジュールは、しながわ・目黒こどもスクールのウェブサイトでご確認ください。

ICT 教育の小学校受験
しながわ・目黒こどもスクール
© こどもスクール Ltd.

図形：模写⑨

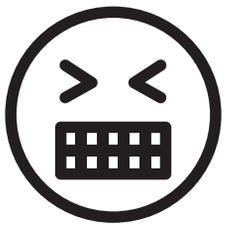

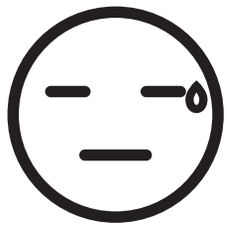

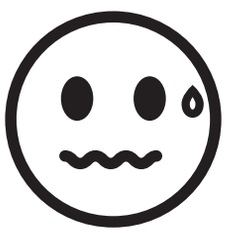

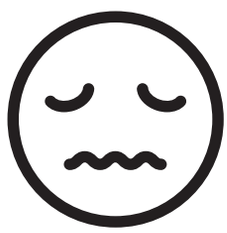

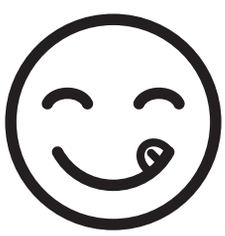

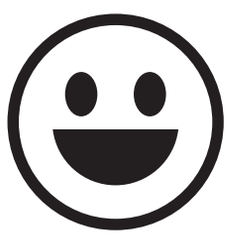

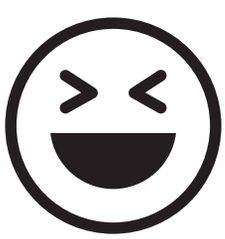

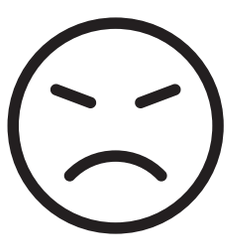

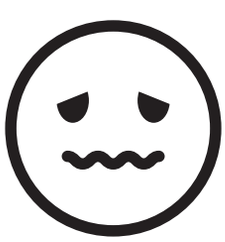

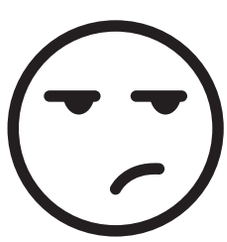

左の顔がお手本です。このお手本と同じ顔になるように右のあいている場所にかきます。顔の大きさも同じになるようにかいてみましょう。また、鉛筆・クーピー・水性ペンなどいろいろな筆記具でかいてみましょう。　※このプリントに解答はありません。

※1. このプリントは、しながわ・目黒こどもスクールのウェブサイトでダウンロードができます。無断複写・引用はご遠慮ください。
※2. このプリントを活用したオンライン授業のスケジュールは、しながわ・目黒こどもスクールのウェブサイトでご確認ください。

ICT 教育の小学校受験
しながわ・目黒こどもスクール
© こどもスクール Ltd.

おうちで、やろう。
Study at home. 小学校受験の家庭学習教材

推理：左右②

①左手に○をつけます。　②右手に○をつけます。

①

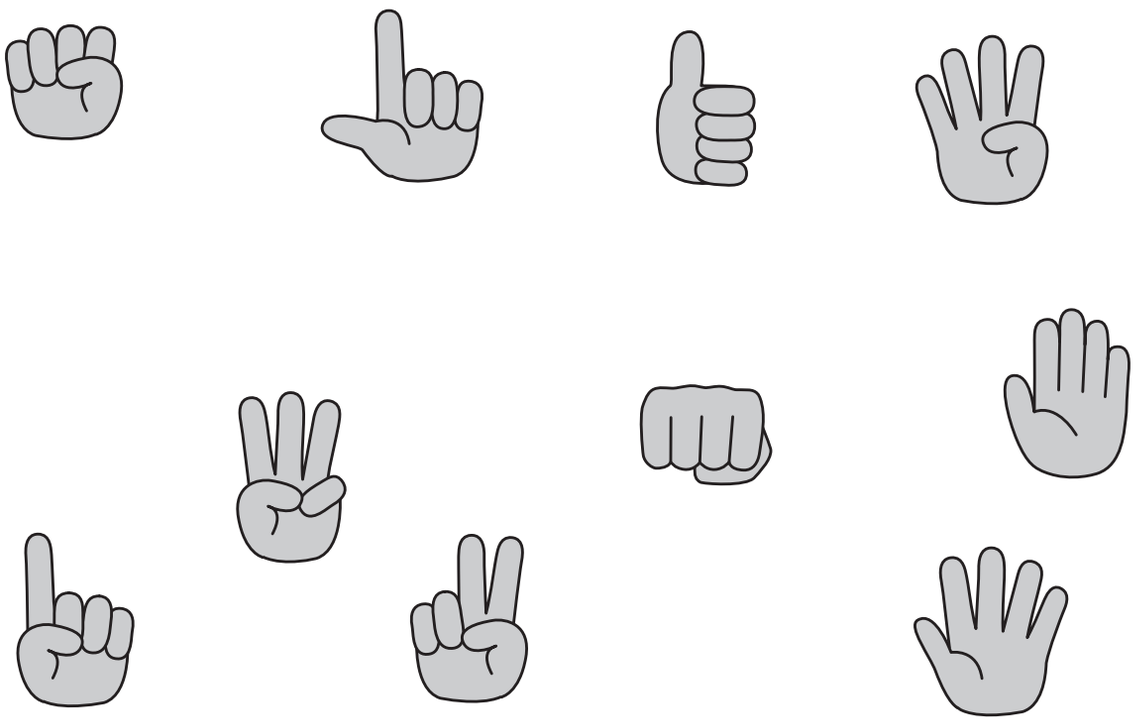

②

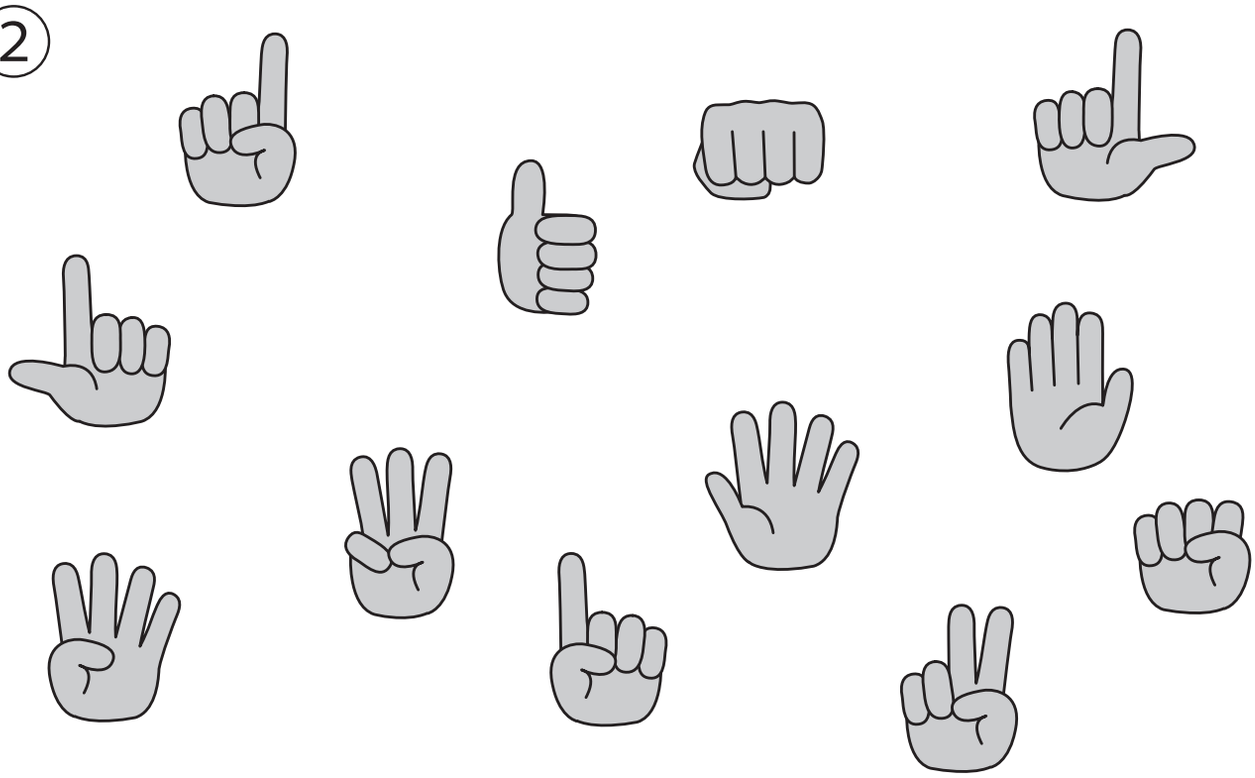

※1. このプリントは、しながわ・目黒こどもスクールのウェブサイトでダウンロードができます。無断複写・引用はご遠慮ください。
※2. このプリントを活用したオンライン授業のスケジュールは、しながわ・目黒こどもスクールのウェブサイトでご確認ください。
ICT 教育の小学校受験
しながわ・目黒こどもスクール
© こどもスクール ltd.

おうちで、やろう。
Study at home. 小学校受験の家庭学習教材

推理：水量①

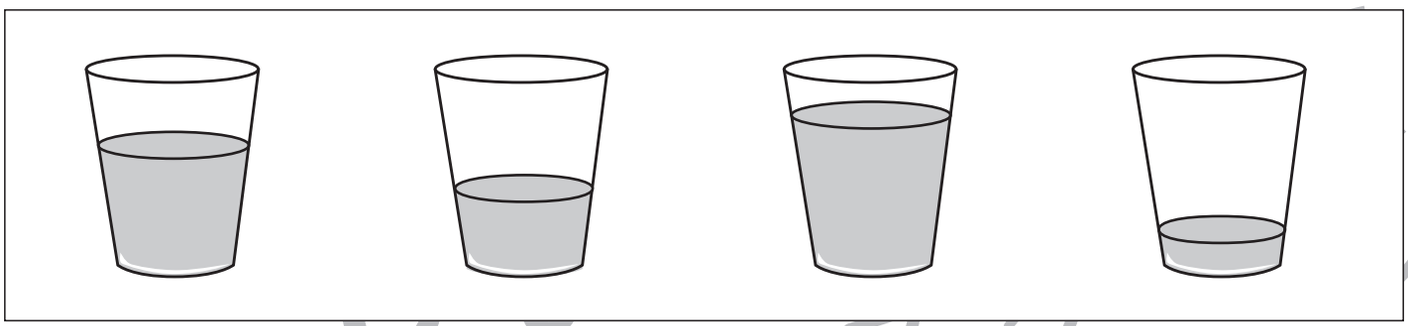

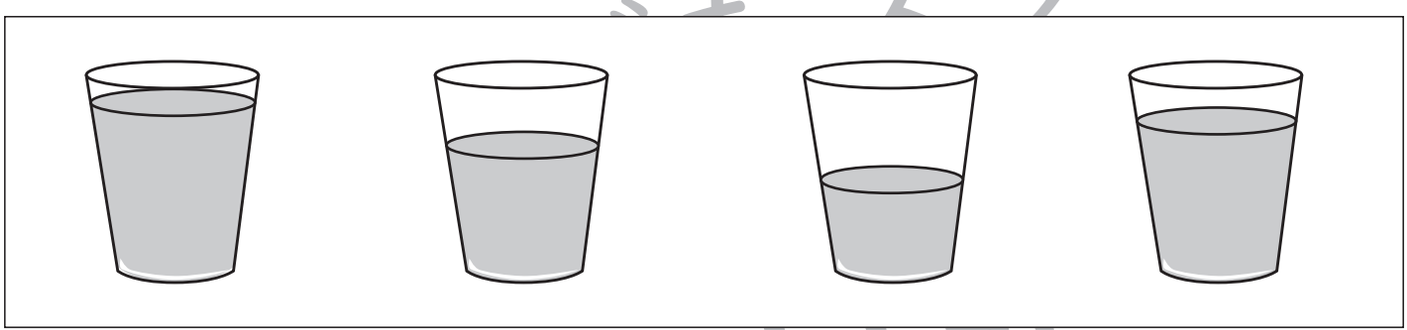

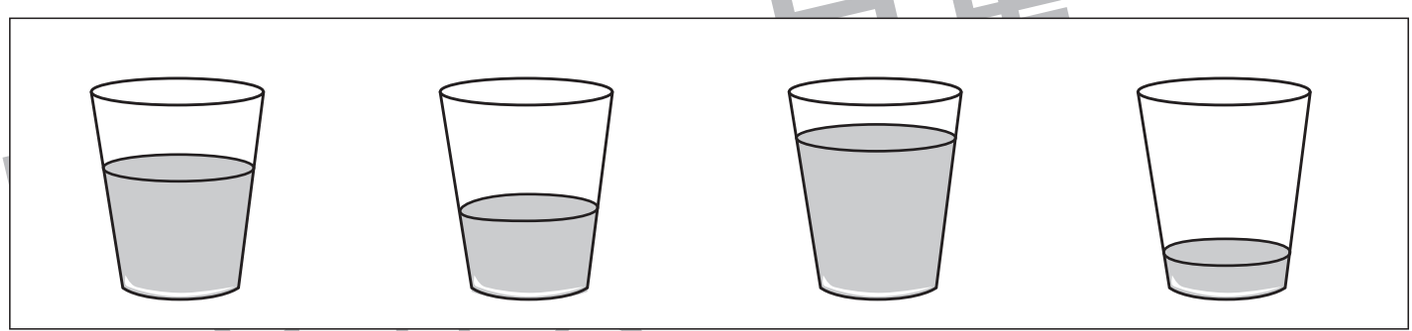

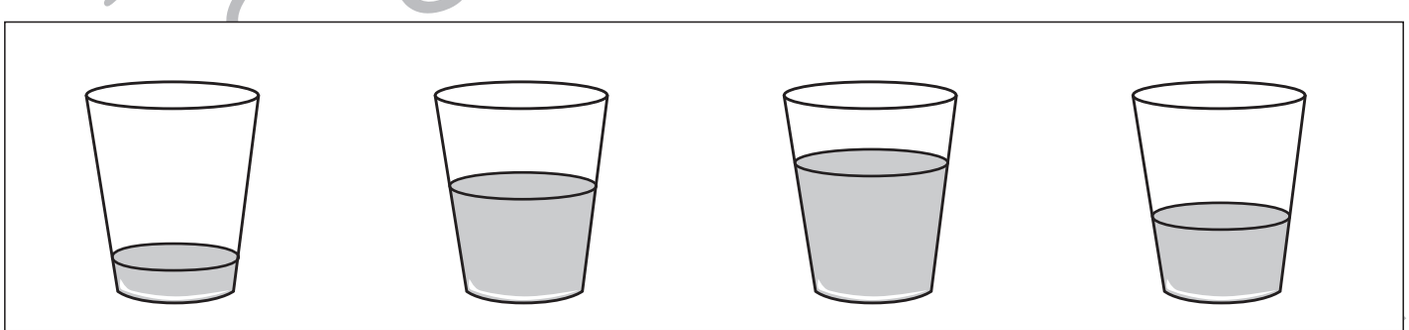

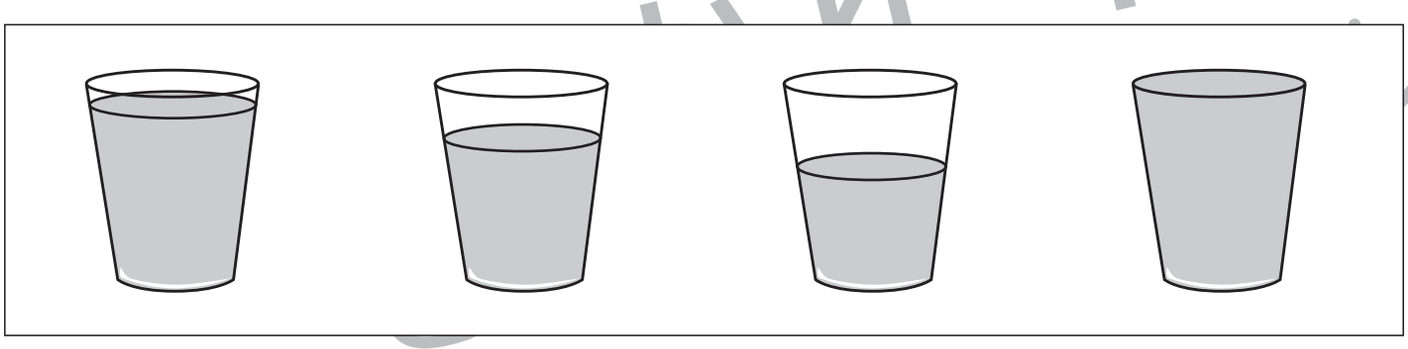

それぞれの四角の中のコップには水が入っています。
４つのコップの中で水の量が２番目に多いものに○、２番目に少ないものに × をつけます。

※1. このプリントは、しながわ・目黒こどもスクールのウェブサイトでダウンロードができます。無断複写・引用はご遠慮ください。
※2. このプリントを活用したオンライン授業のスケジュールは、しながわ・目黒こどもスクールのウェブサイトでご確認ください。

ICT 教育の小学校受験
しながわ・目黒こどもスクール
© こどもスクール Ltd.

おうちで、やろう。
Study at home. 小学校受験の家庭学習教材

推理：水量②

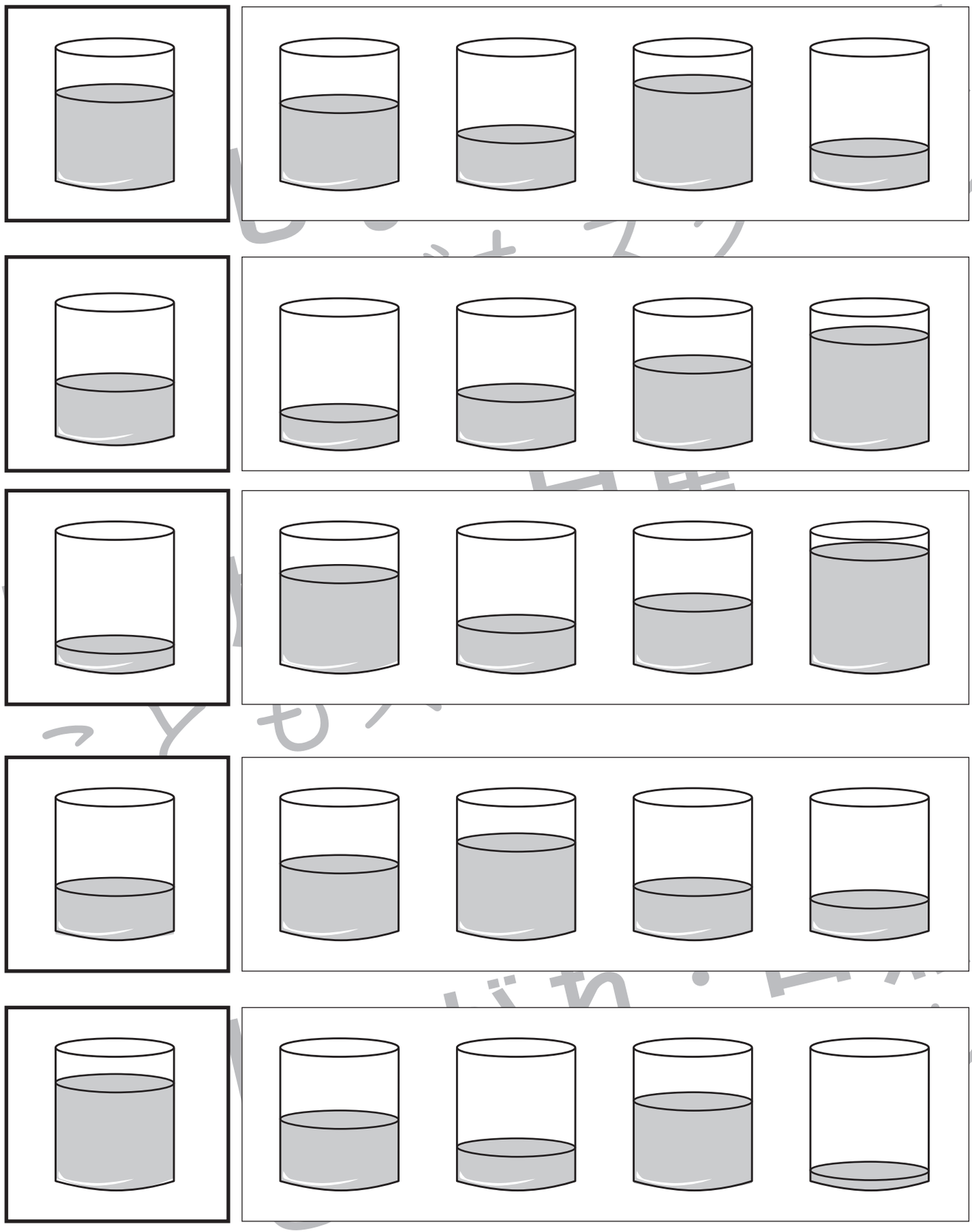

左の四角の中のコップに水をいれて、コップの水がいっぱいになるようにします。右の四角の中のどのコップの水を入れれば、左の四角の中のコップの水がいっぱいになりますか。１つ選んで○をつけます。

※1. このプリントは、しながわ・目黒こどもスクールのウェブサイトでダウンロードができます。無断複写・引用はご遠慮ください。
※2. このプリントを活用したオンライン授業のスケジュールは、しながわ・目黒こどもスクールのウェブサイトでご確認ください。
ICT 教育の小学校受験
しながわ・目黒こどもスクール
© こどもスクール ltd.

おうちで、やろう。
Study at home. 小学校受験の家庭学習教材

推理：水量③

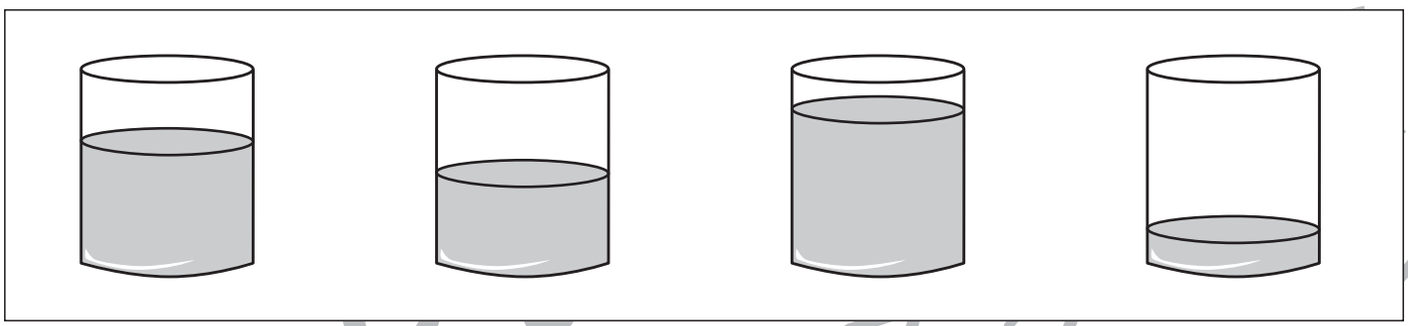

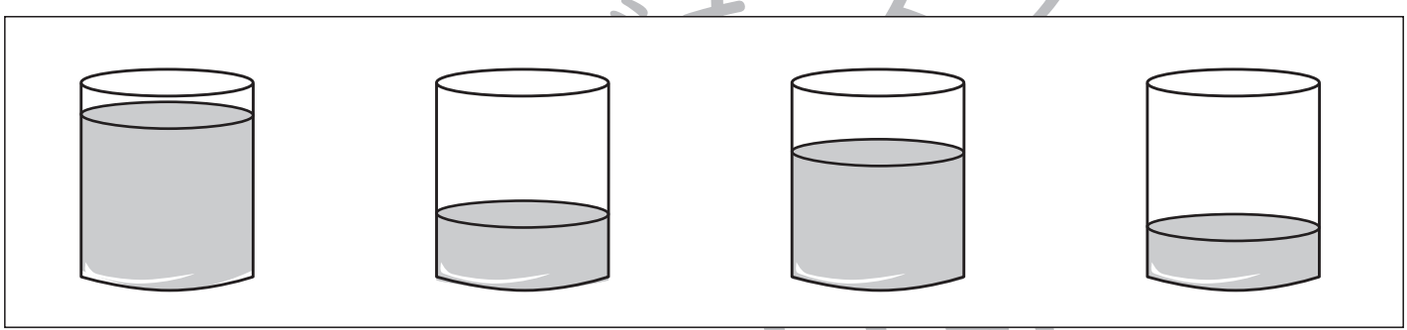

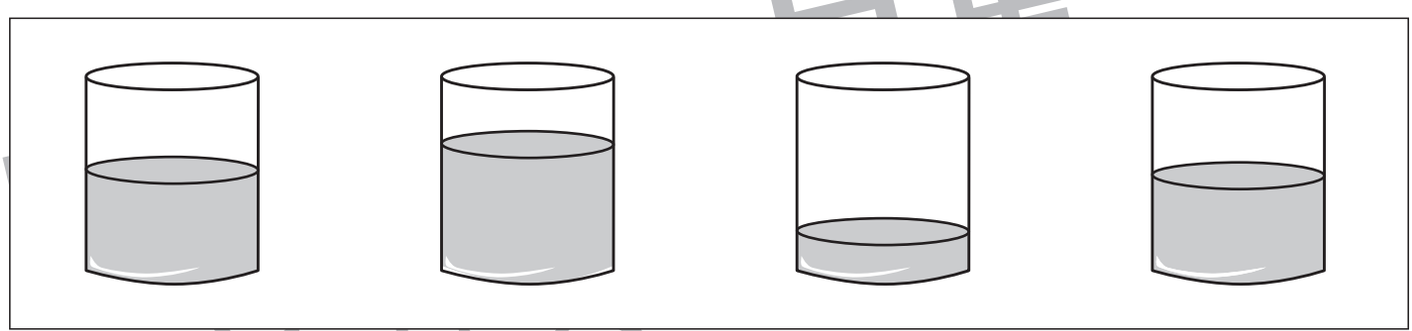

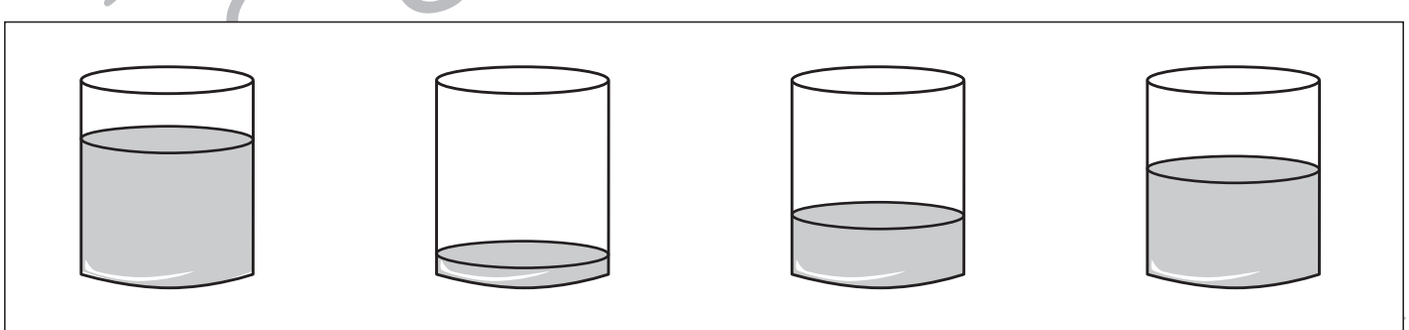

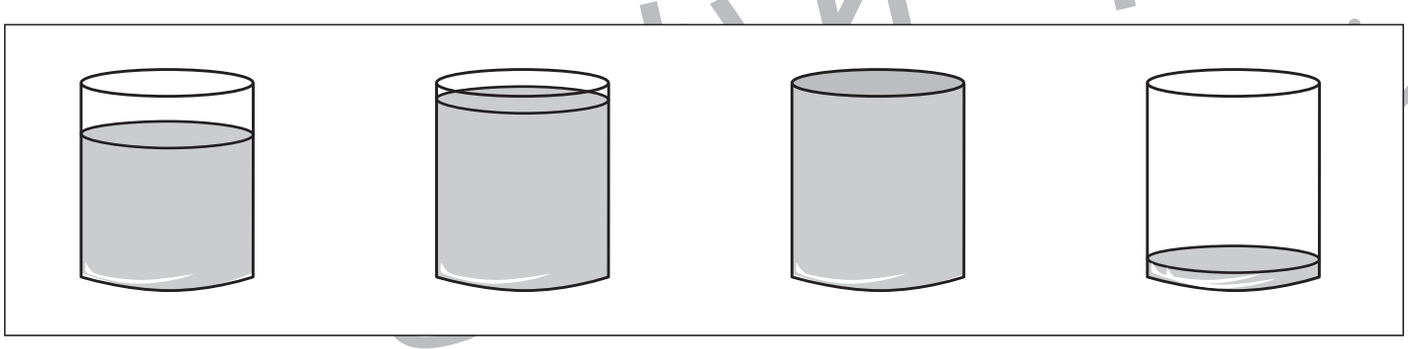

それぞれの四角の中のコップには水が入っています。４つのコップのうち、２つのコップの水を合わせるとコップがいっぱいになります。どのコップとどのコップを合わせるのか考えて２つのコップに〇をつけます。

※1. このプリントは、しながわ・目黒こどもスクールのウェブサイトでダウンロードができます。無断複写・引用はご遠慮ください。
※2. このプリントを活用したオンライン授業のスケジュールは、しながわ・目黒こどもスクールのウェブサイトでご確認ください。
ICT 教育の小学校受験
しながわ・目黒こどもスクール
© こどもスクール Ltd.

おうちで、やろう。
Study at home. 小学校受験の家庭学習教材

数量：計数④

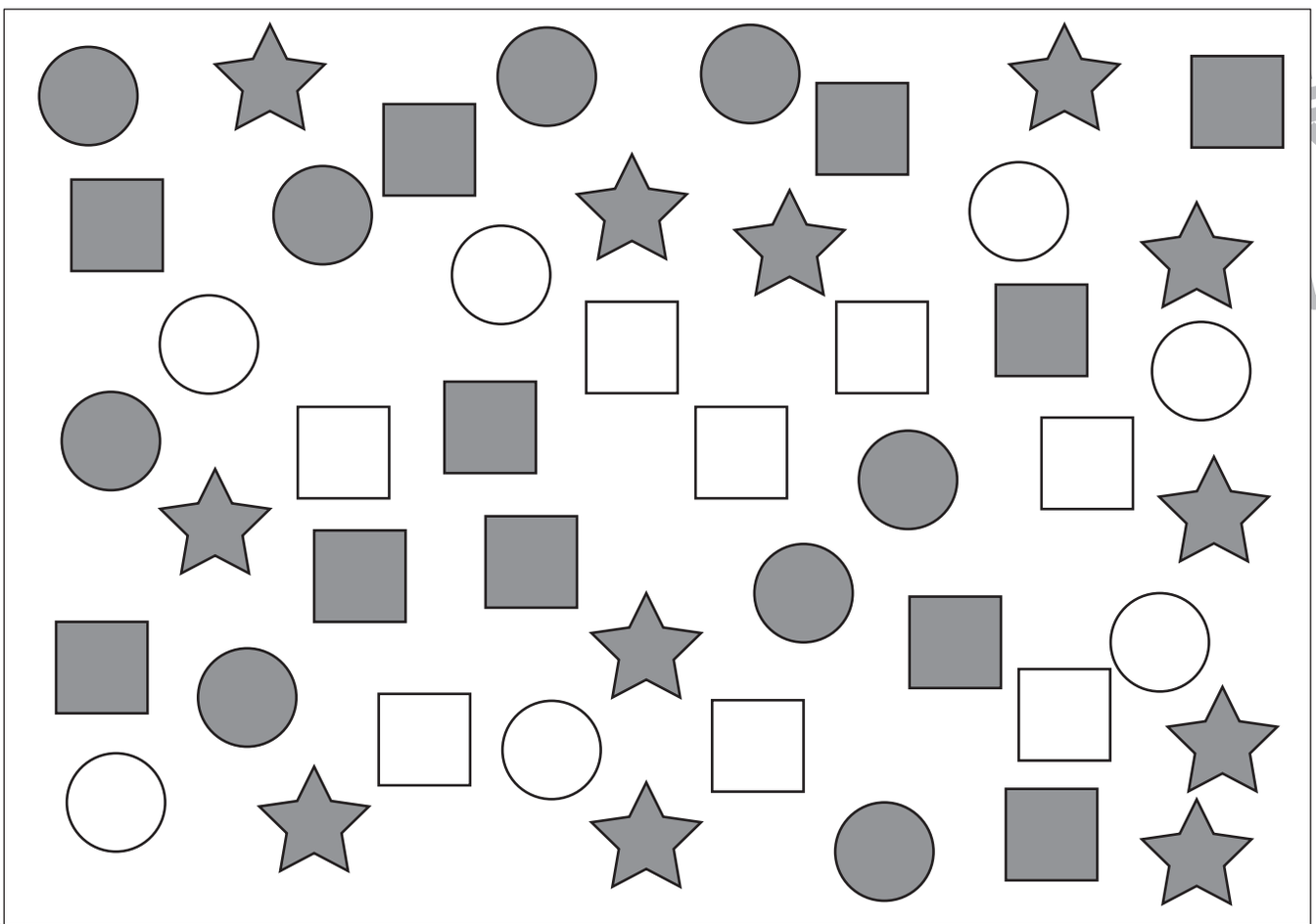

上の大きな四角の中のそれぞれの記号の数をかぞえます。かぞえた数だけ下の四角の同じ形の右の四角に○をかきます。

○	
□	
●	
■	
★	

※1. このプリントは、しながわ・目黒こどもスクールのウェブサイトでダウンロードができます。無断複写・引用はご遠慮ください。
※2. このプリントを活用したオンライン授業のスケジュールは、しながわ・目黒こどもスクールのウェブサイトでご確認ください。
ICT 教育の小学校受験
しながわ・目黒こどもスクール
© こどもスクール ltd.

おうちで、やろう。

Study at home. 小学校受験の家庭学習教材

数量：計数⑤

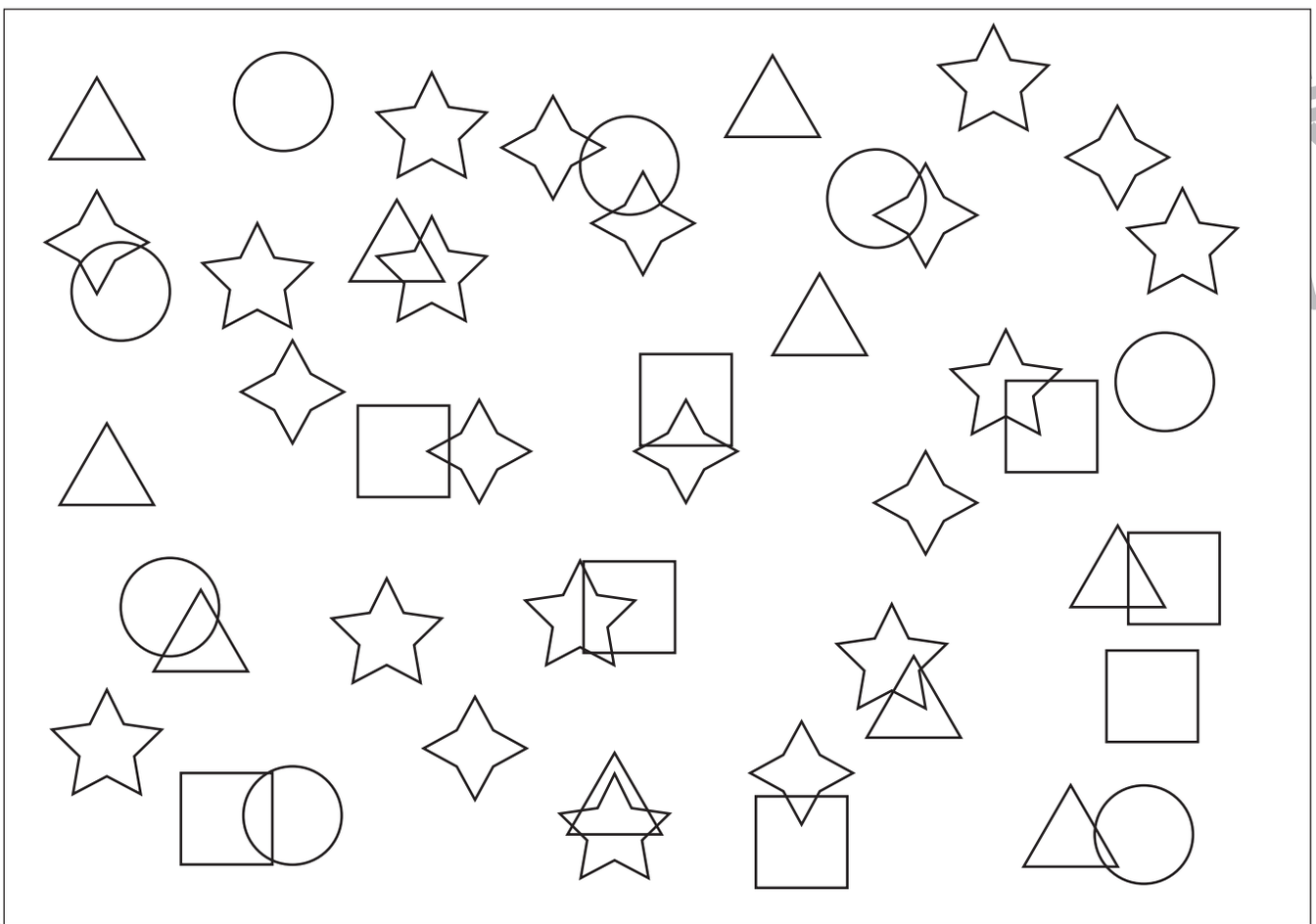

上の大きな四角の中のそれぞれの形の数をかぞえます。かぞえた数だけ下の四角の同じ形の左に○をかきます。
形が重なっているので、よく見てかぞえましょう。

○	
△	
☆	
□	
◇	

※1. このプリントは、しながわ・目黒こどもスクールのウェブサイトでダウンロードができます。無断複写・引用はご遠慮ください。
※2. このプリントを活用したオンライン授業のスケジュールは、しながわ・目黒こどもスクールのウェブサイトでご確認ください。

ICT 教育の小学校受験
しながわ・目黒こどもスクール
© こどもスクール ltd.