おうちで、やろう。
Study at home. 小学校受験の家庭学習教材

常識：仲間外れ５

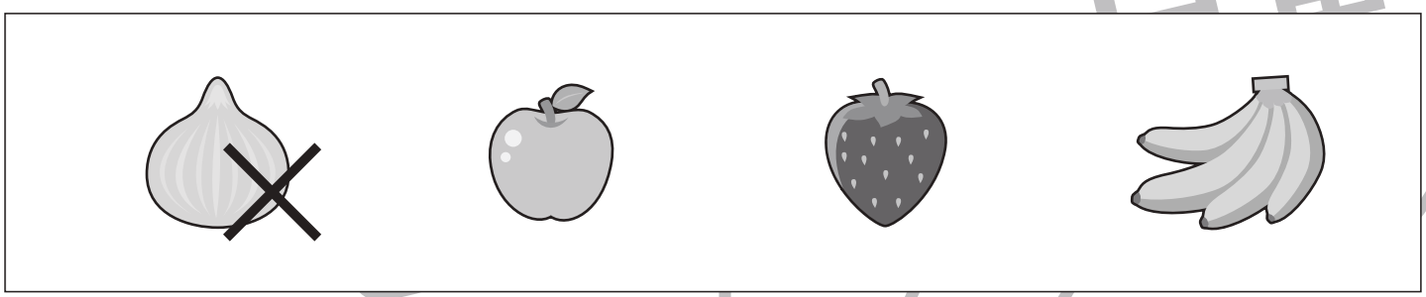

四角の中にはいろいろなものが入っています。４つの中から仲間外れのものを１つ見つけて × をつけます。
また、どうして仲間外れなのか理由もお話してみましょう。

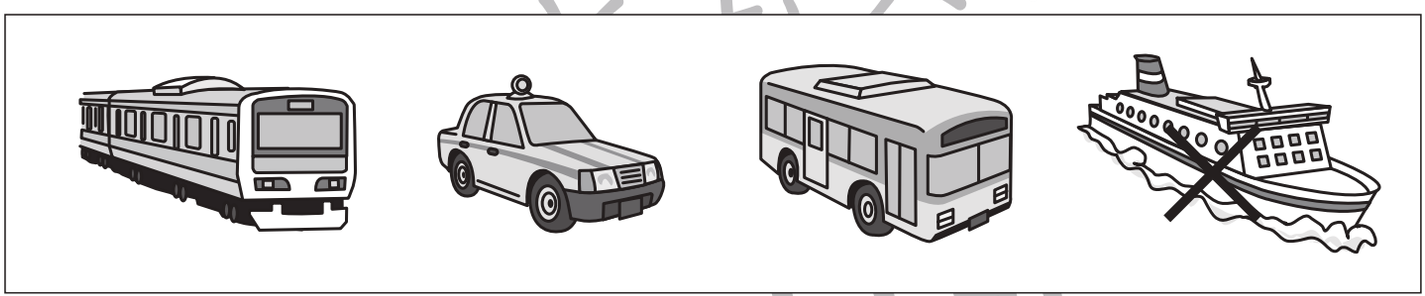

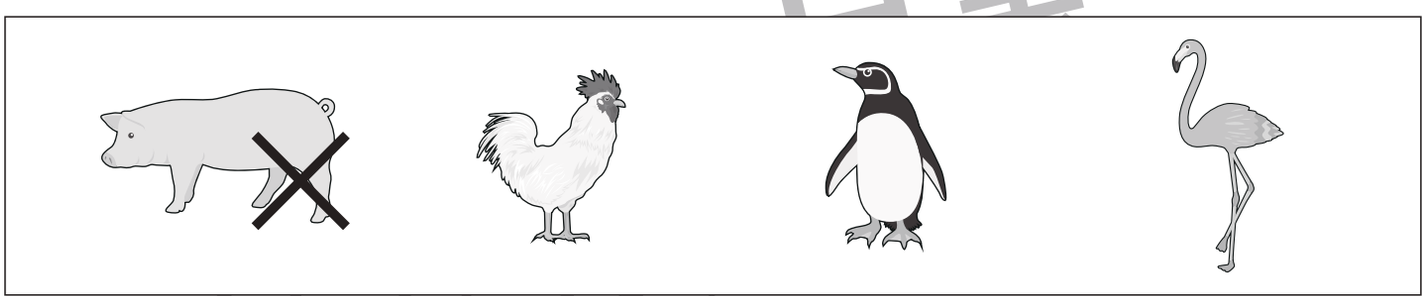

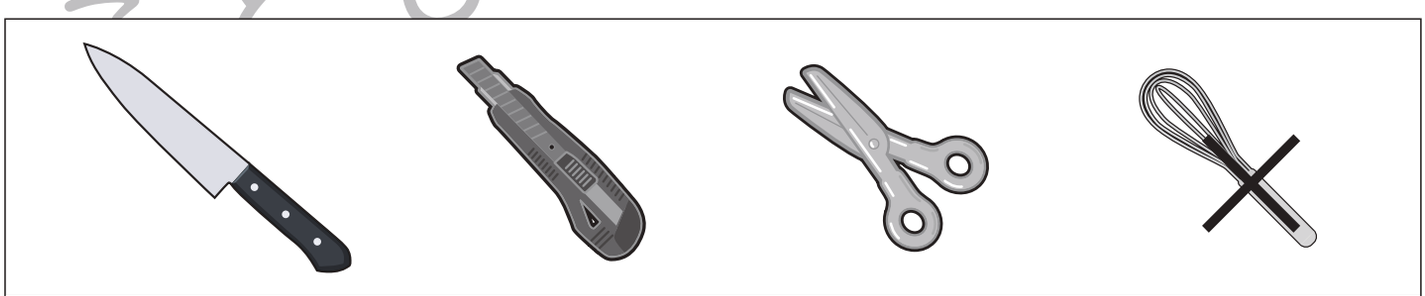

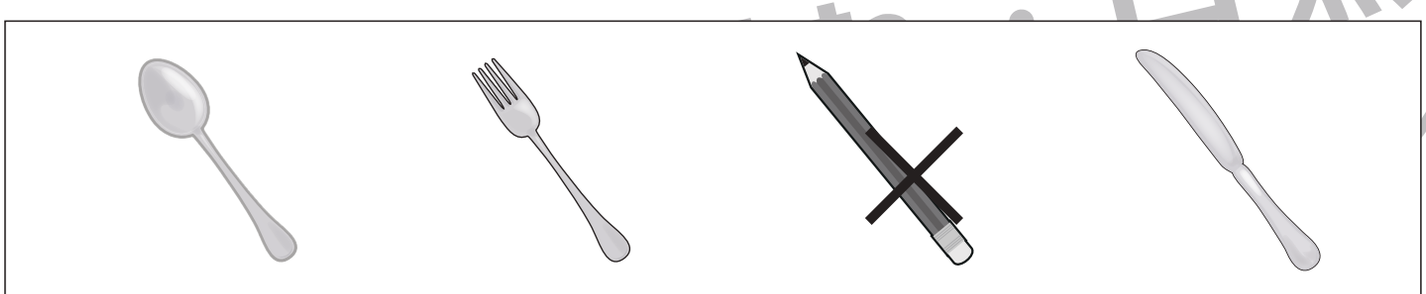

※１. このプリントは、しながわ・目黒こどもスクールのウェブサイトでダウンロードができます。無断複写・引用はご遠慮ください。
※２. このプリントを活用したオンライン授業のスケジュールは、しながわ・目黒こどもスクールのウェブサイトでご確認ください。

ICT 教育の小学校受験
しながわ・目黒こどもスクール
© こどもスクール ltd.

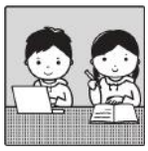

おうちで、やろう。

Study at home. 小学校受験の家庭学習教材

図形：条件模写１

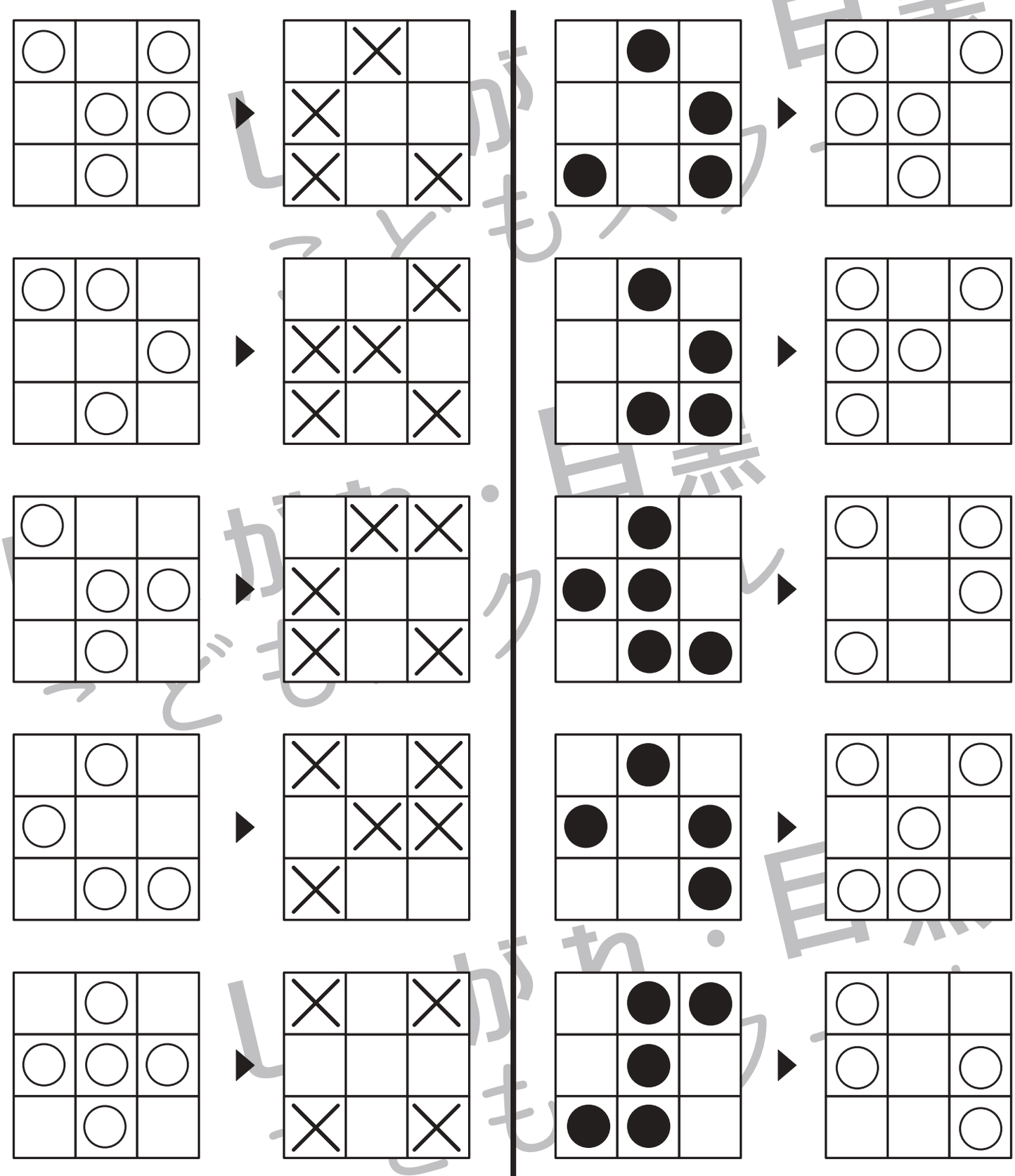

下に描いている約束通りにマスの中に記号をかきます。
①左の四角がお手本です。お手本で○がないマスに × をかきます。× をかくのは右の四角のマスです。
②左の四角がお手本です。お手本で●がないマスに○をかきます。○をかくのは右の四角のマスです。

しながわ・目黒こどもスクール

※1. このプリントは、しながわ・目黒こどもスクールのウェブサイトでダウンロードができます。無断複写・引用はご遠慮ください。
※2. このプリントを活用したオンライン授業のスケジュールは、しながわ・目黒こどもスクールのウェブサイトでご確認ください。

ICT 教育の小学校受験
しながわ・目黒こどもスクール
© こどもスクール ltd.

おうちで、やろう。
Study at home. 小学校受験の家庭学習教材

図形：同図形１

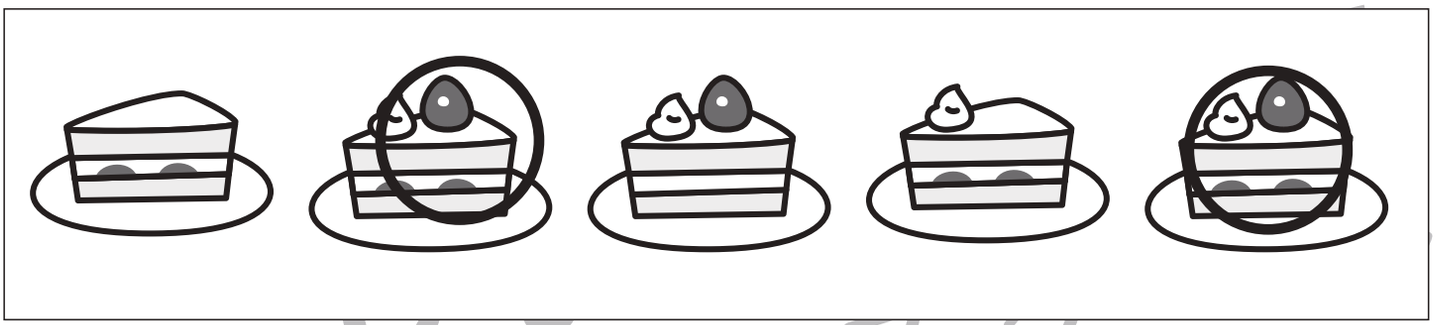

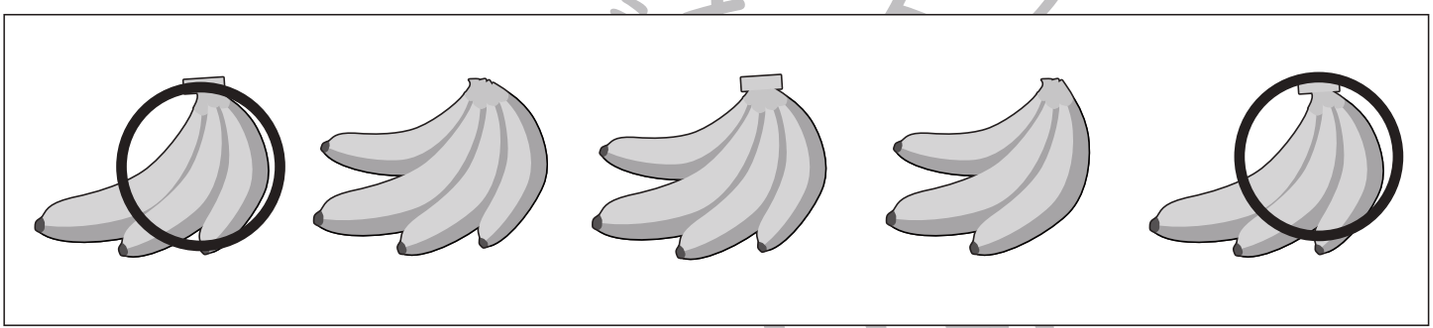

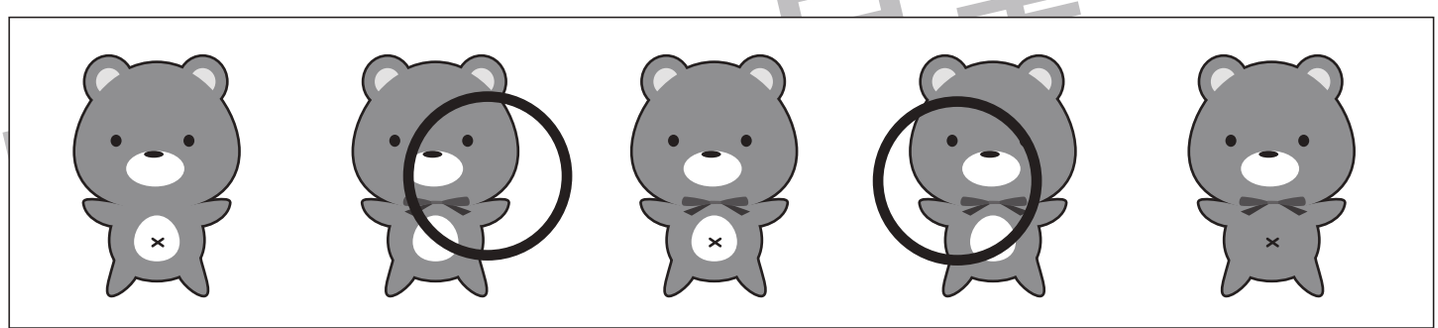

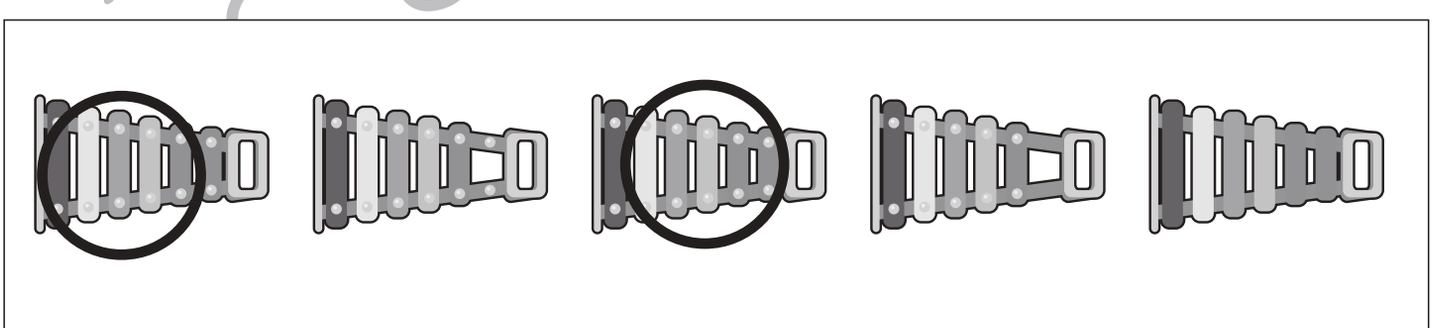

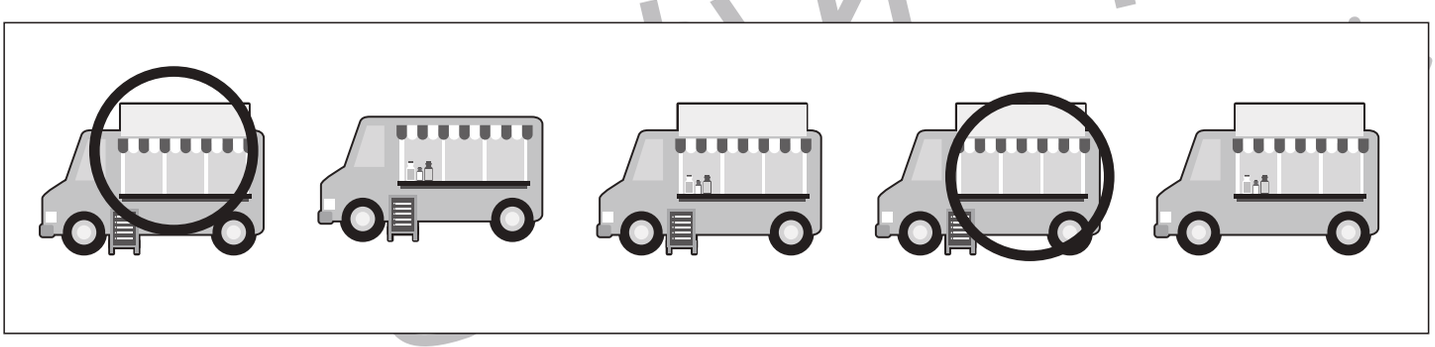

四角の中の５つの絵のうち同じ絵を２つ見つけて○をつけます。

※１. このプリントは、しながわ・目黒こどもスクールのウェブサイトでダウンロードができます。無断複写・引用はご遠慮ください。
※２. このプリントを活用したオンライン授業のスケジュールは、しながわ・目黒こどもスクールのウェブサイトでご確認ください。

ICT 教育の小学校受験
しながわ・目黒こどもスクール
© こどもスクール ltd.

おうちで、やろう。
Study at home. 小学校受験の家庭学習教材

図形：模写１

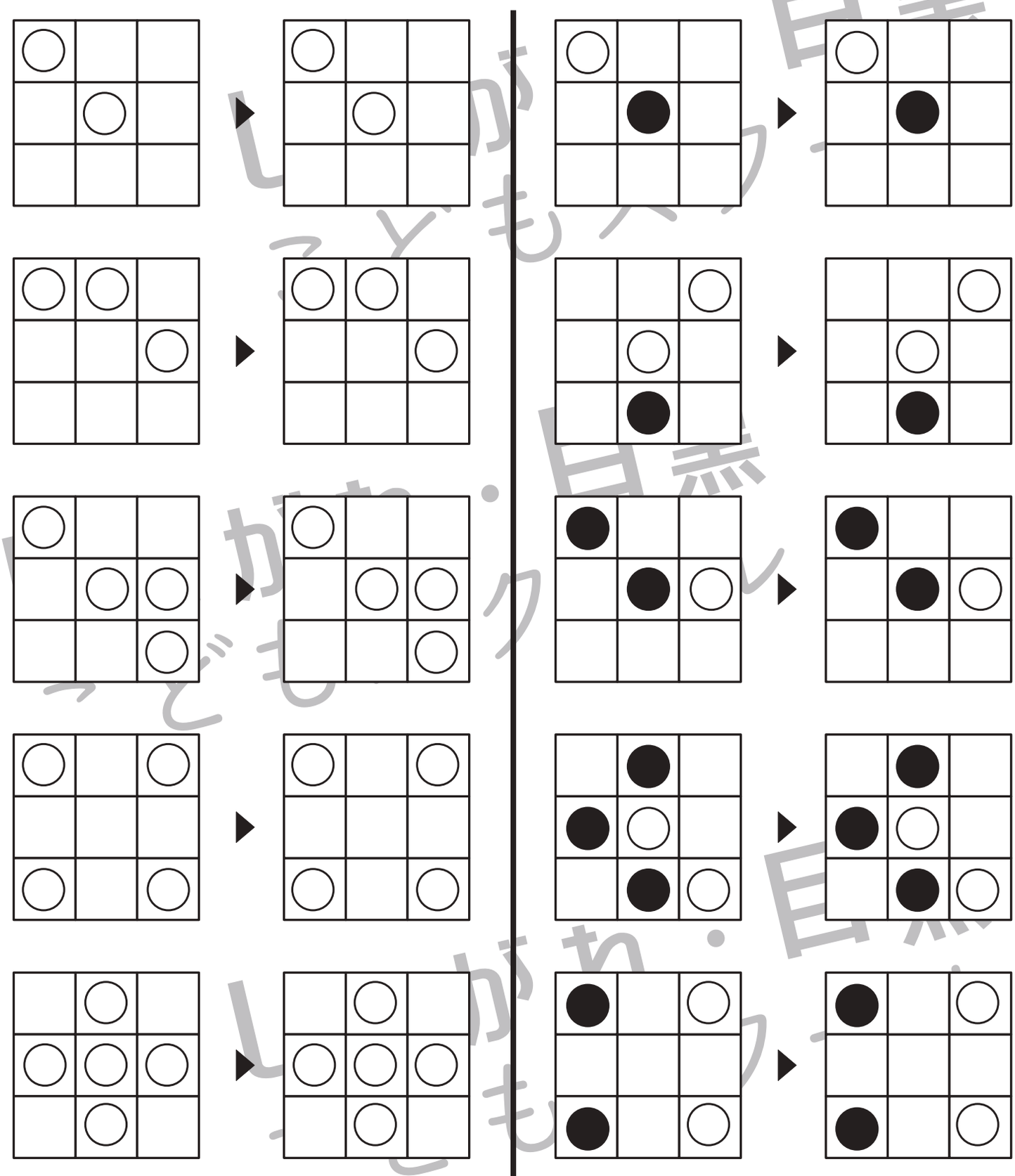

左の四角がお手本です。お手本の中の○と●を右のマスの同じ場所にかきます。

しながわ・目黒こどもスクール

※１. このプリントは、しながわ・目黒こどもスクールのウェブサイトでダウンロードができます。無断複写・引用はご遠慮ください。
※２. このプリントを活用したオンライン授業のスケジュールは、しながわ・目黒こどもスクールのウェブサイトでご確認ください。

ICT 教育の小学校受験
しながわ・目黒こどもスクール
© こどもスクール ltd.

推理：じゃんけん 1

矢印の左にいるお友だちが矢印の右にいるお友だちと順番にじゃんけんをしていきます。このとき、勝つのは何回ですか。勝った回数だけ右の四角の〇をかきます。お友だちが出すで手はそれぞれ上の吹き出しの中の手です。

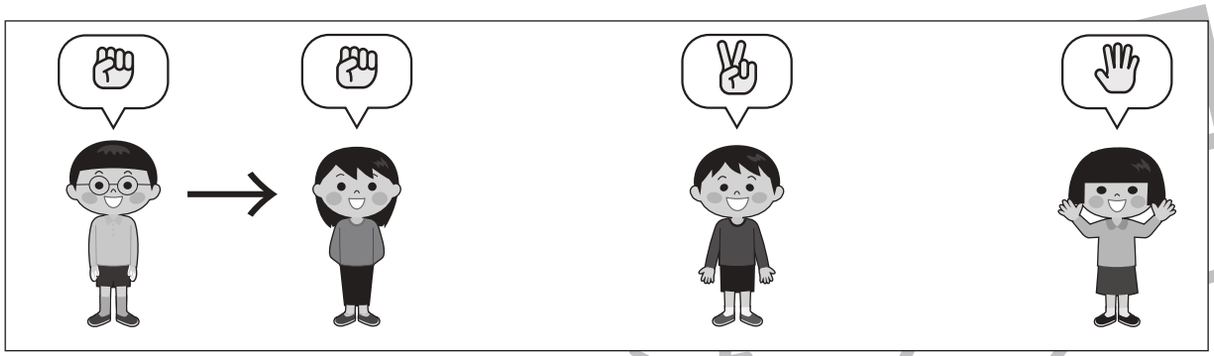

〇×1

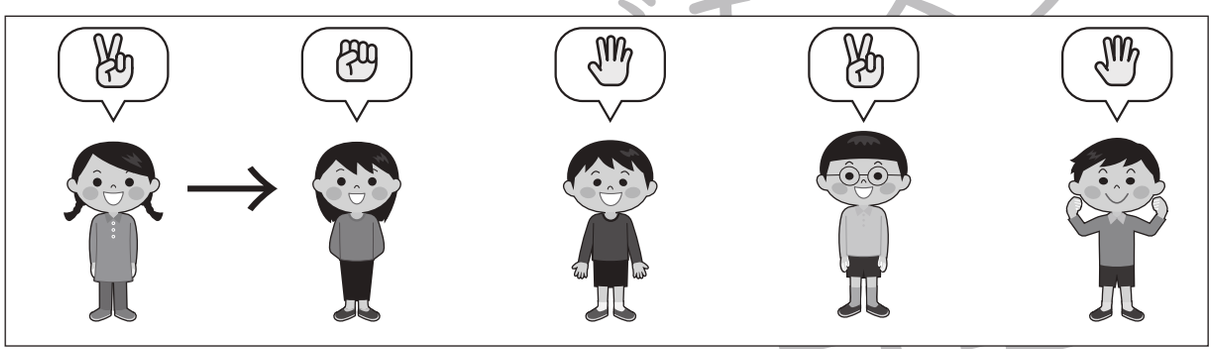

〇×2

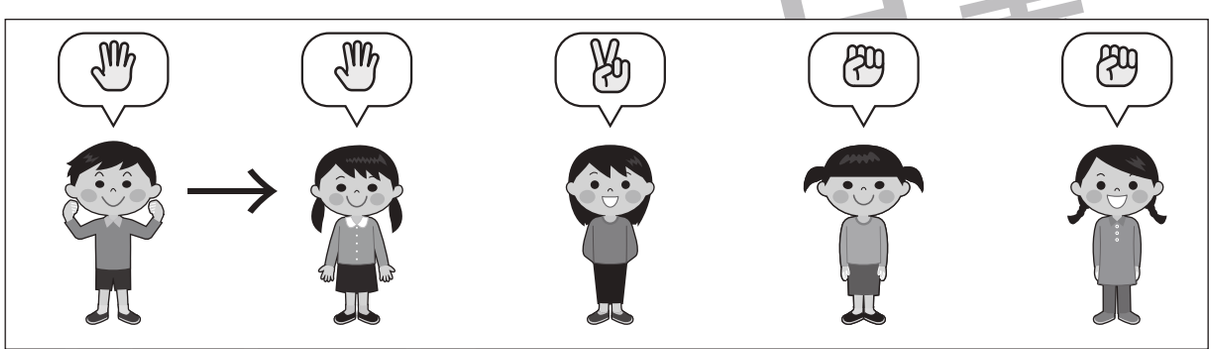

〇×2

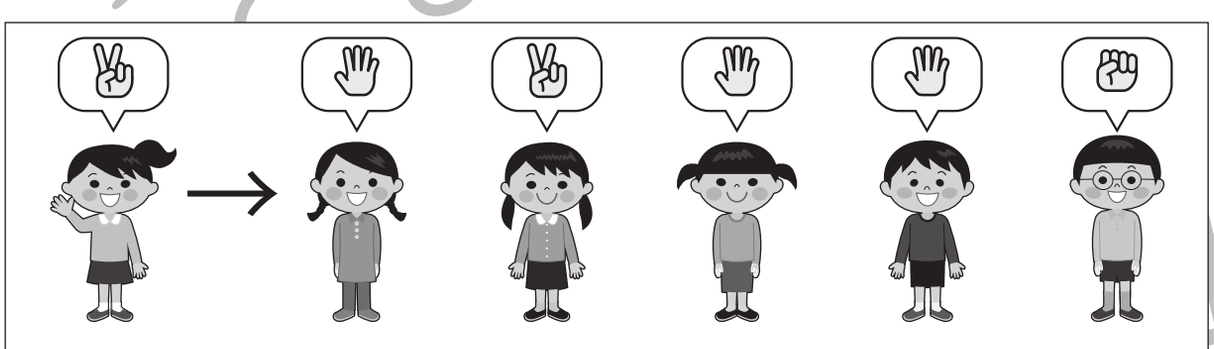

〇×3

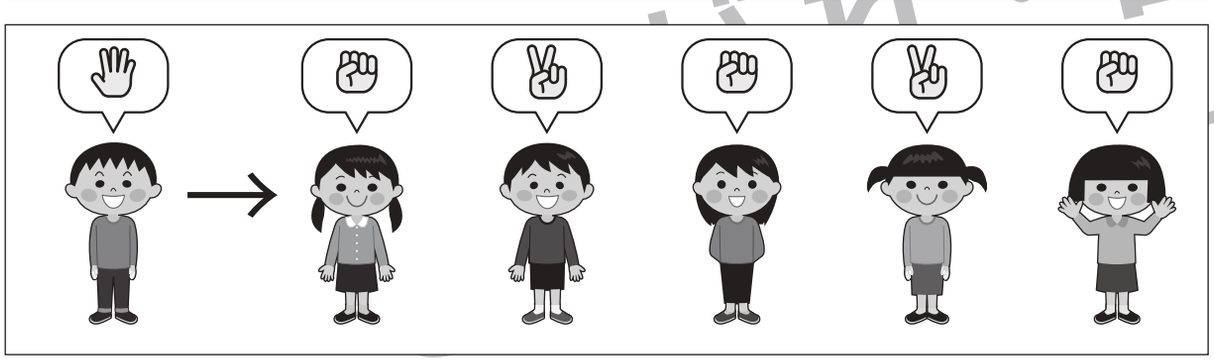

〇×3

※1. このプリントは、しながわ・目黒こどもスクールのウェブサイトでダウンロードができます。無断複写・引用はご遠慮ください。
※2. このプリントを活用したオンライン授業のスケジュールは、しながわ・目黒こどもスクールのウェブサイトでご確認ください。
ICT 教育の小学校受験 しながわ・目黒こどもスクール
© こどもスクール ltd.

推理：じゃんけん２

矢印の左にいるお友だちが矢印の右にいるお友だちと順番にじゃんけんをしていきます。このとき、負けるのは何回ですか。負けた回数だけ右の四角の○をかきます。お友だちが出すで手はそれぞれ上の吹き出しの中の手です。

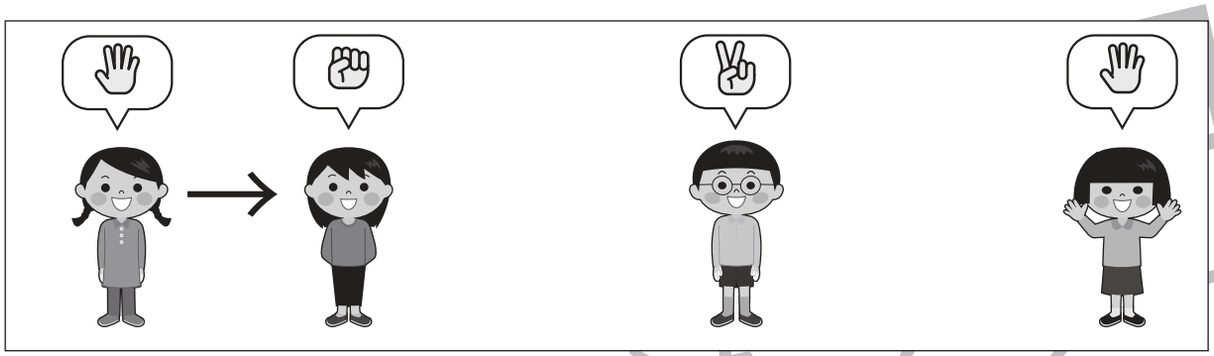

○×1

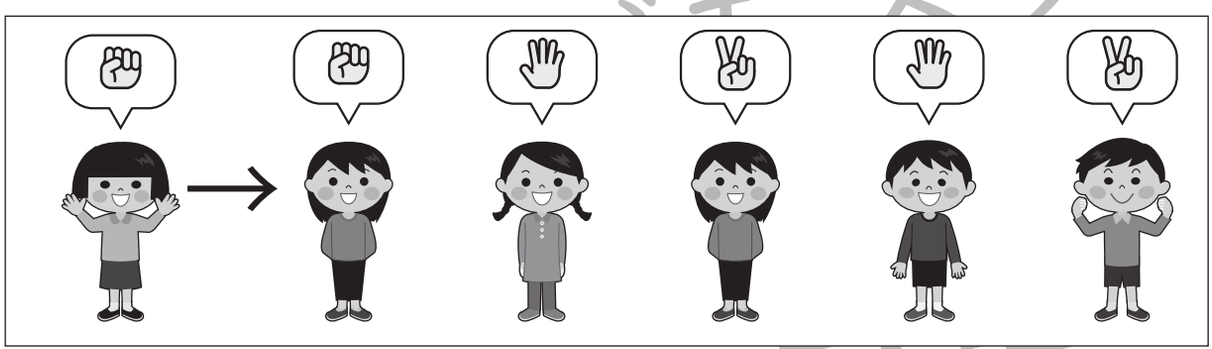

○× 2

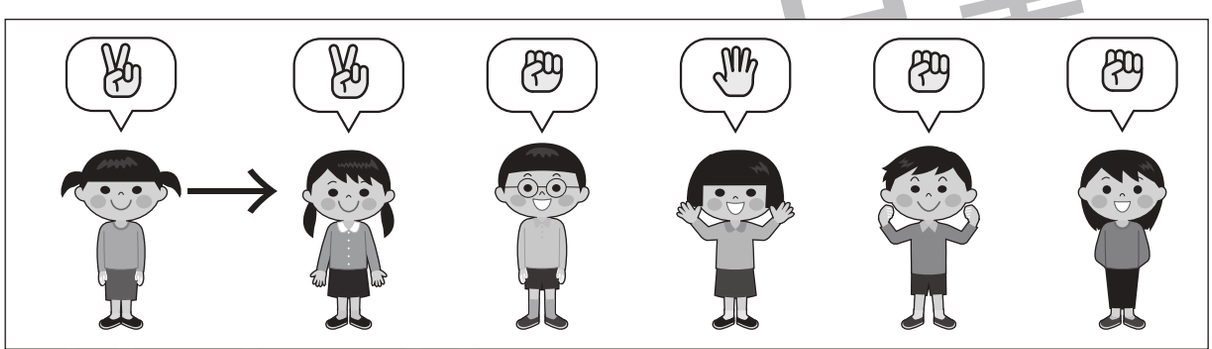

○×3

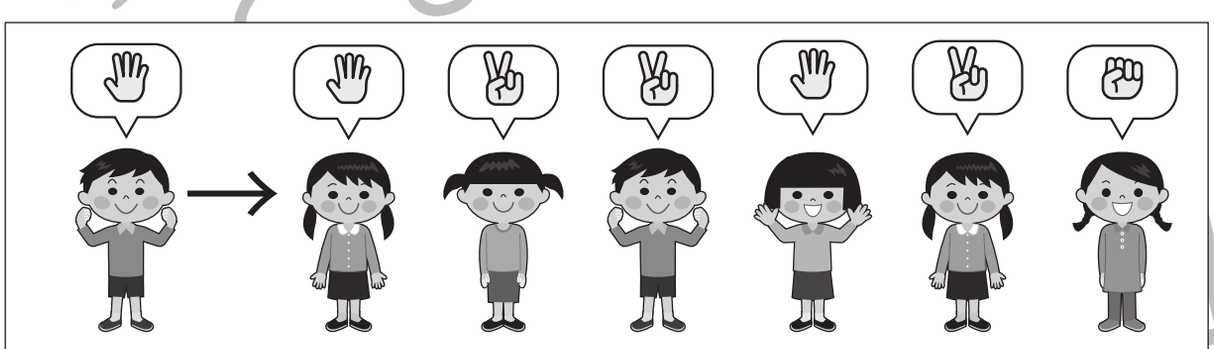

○×3

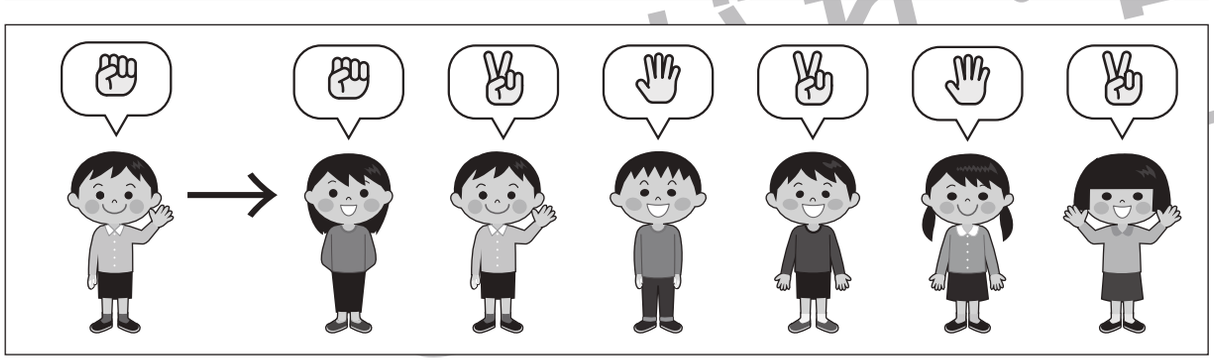

○×2

※1. このプリントは、しながわ・目黒こどもスクールのウェブサイトでダウンロードができます。無断複写・引用はご遠慮ください。
※2. このプリントを活用したオンライン授業のスケジュールは、しながわ・目黒こどもスクールのウェブサイトでご確認ください。
ICT 教育の小学校受験
しながわ・目黒こどもスクール
© こどもスクール ltd.

おうちで、やろう。
Study at home. 小学校受験の家庭学習教材

推理：じゃんけん３

矢印の左にいるお友だちが矢印の右にいるお友だちと順番にじゃんけんをしていきます。このとき、負けないのは何回ですか。負けない回数だけ右の四角の〇をかきます。お友だちが出すで手はそれぞれ上の吹き出しの中の手です。

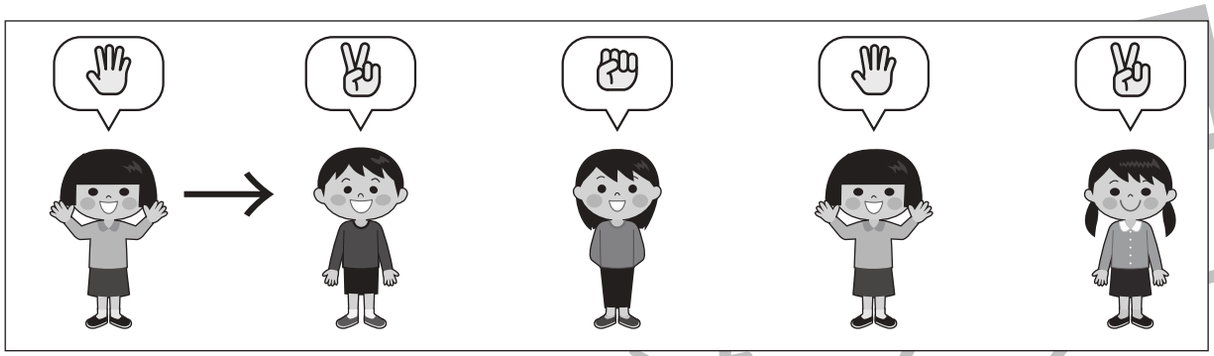

〇×2

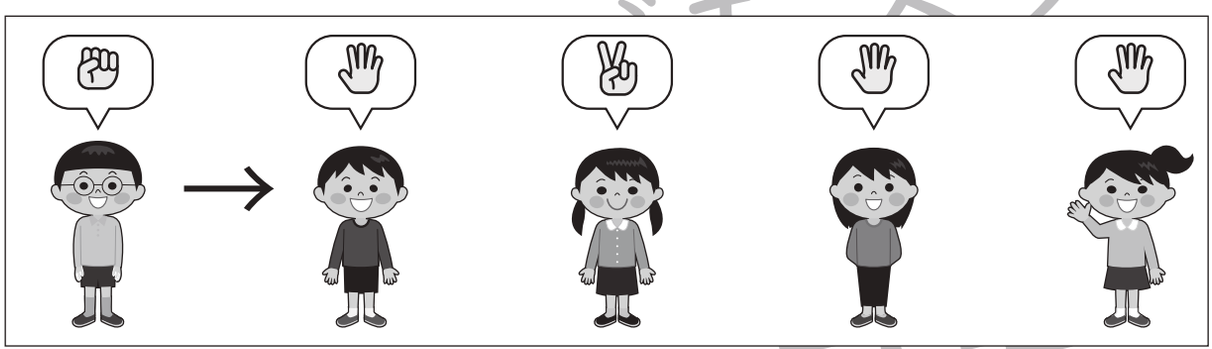

〇×1

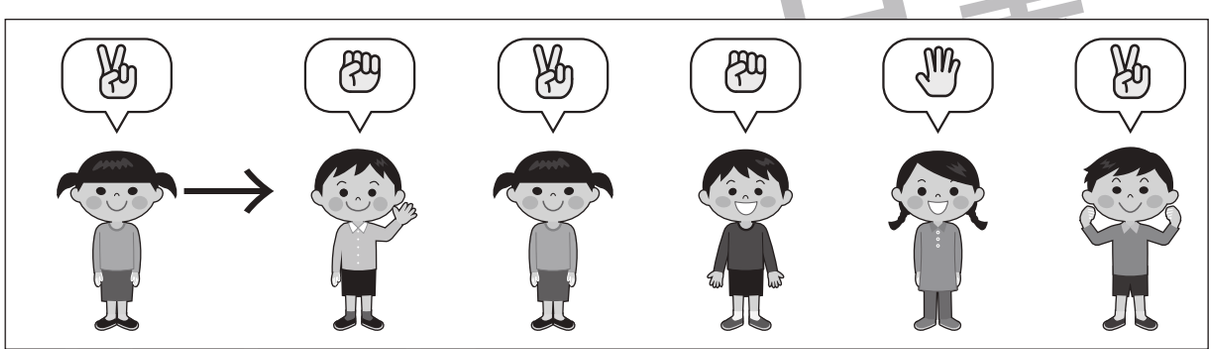

〇× 3

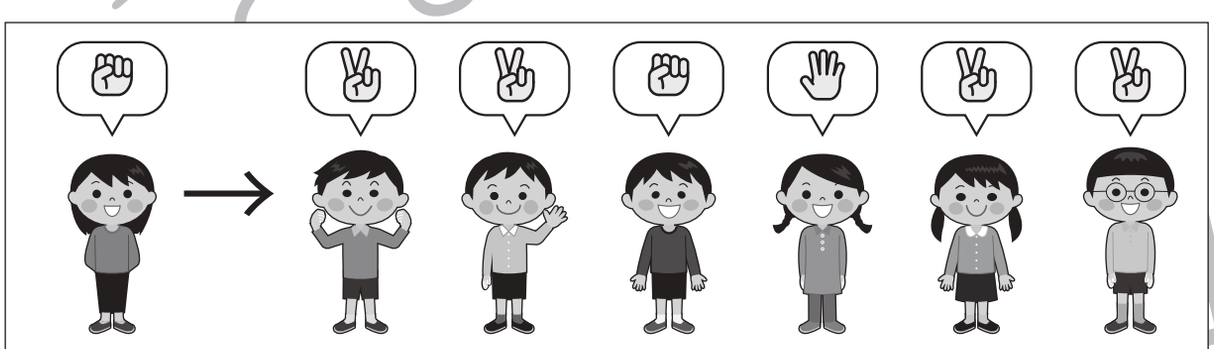

〇×5

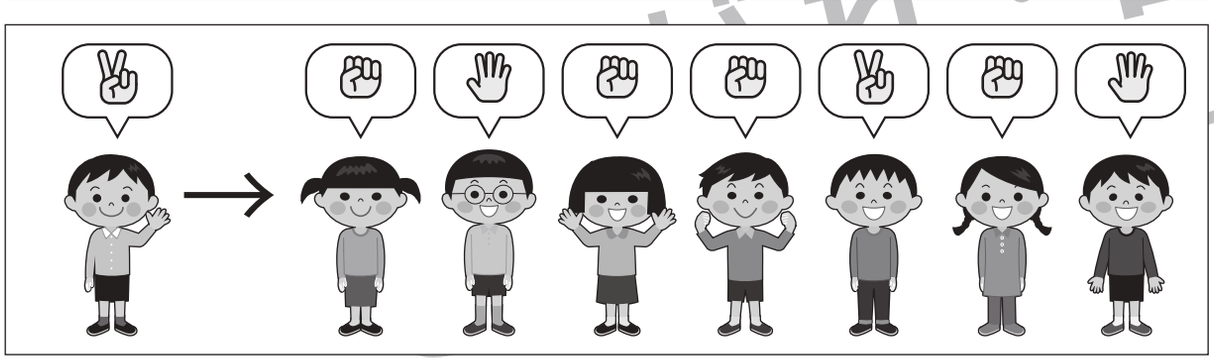

〇×3

※1. このプリントは、しながわ・目黒こどもスクールのウェブサイトでダウンロードができます。無断複写・引用はご遠慮ください。
※2. このプリントを活用したオンライン授業のスケジュールは、しながわ・目黒こどもスクールのウェブサイトでご確認ください。

ICT 教育の小学校受験
しながわ・目黒こどもスクール
© こどもスクール ltd.

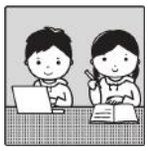

おうちで、やろう。

Study at home. 小学校受験の家庭学習教材

推理：じゃんけん４

矢印の左にいるお友だちが矢印の右にいるお友だちと順番にじゃんけんをしていきます。このとき、勝てないのは何回ですか。勝てない回数だけ右の四角の〇をかきます。お友だちが出すで手はそれぞれ上の吹き出しの中の手です。

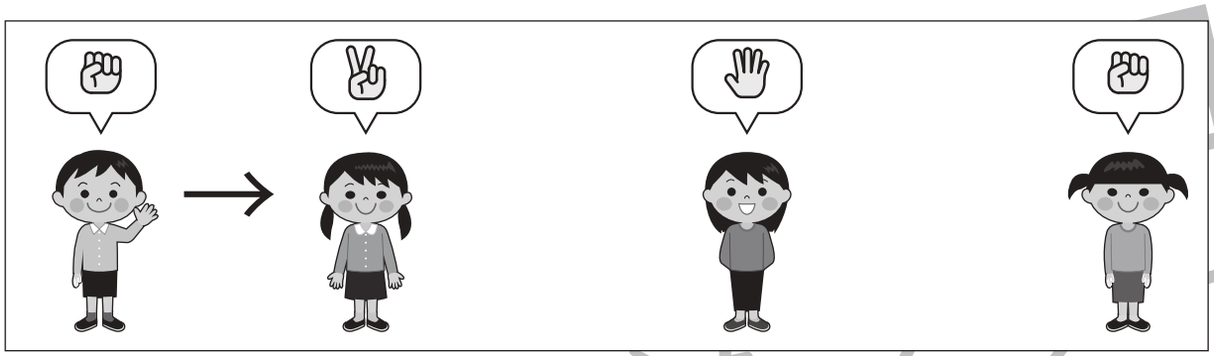

〇×2

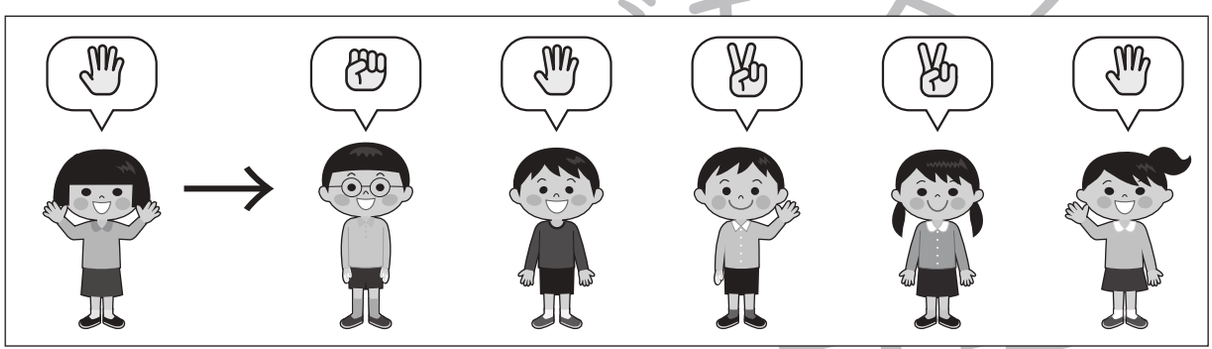

〇×4

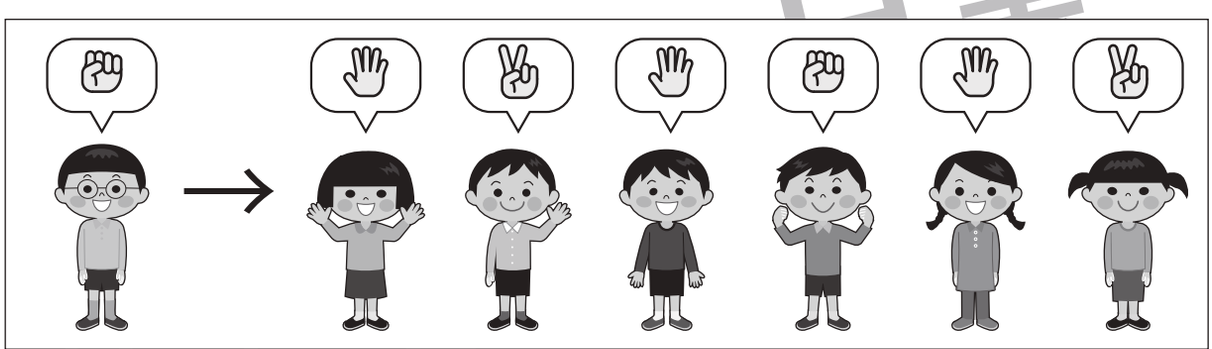

〇×4

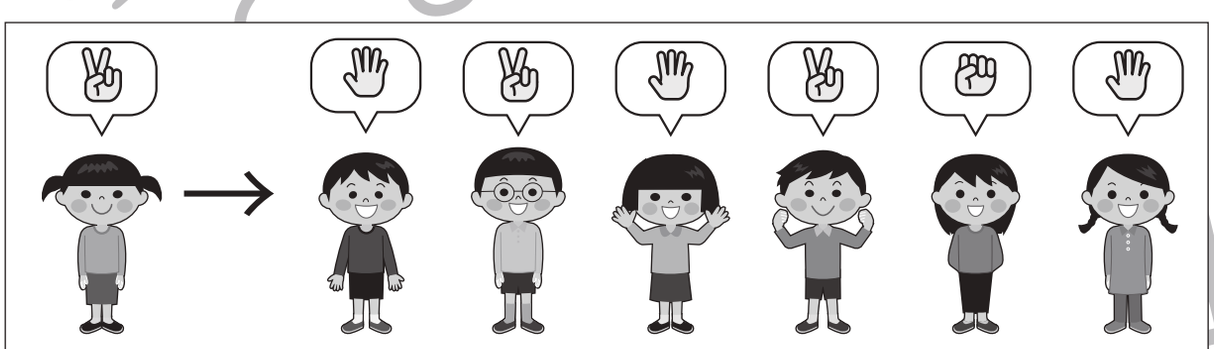

〇×3

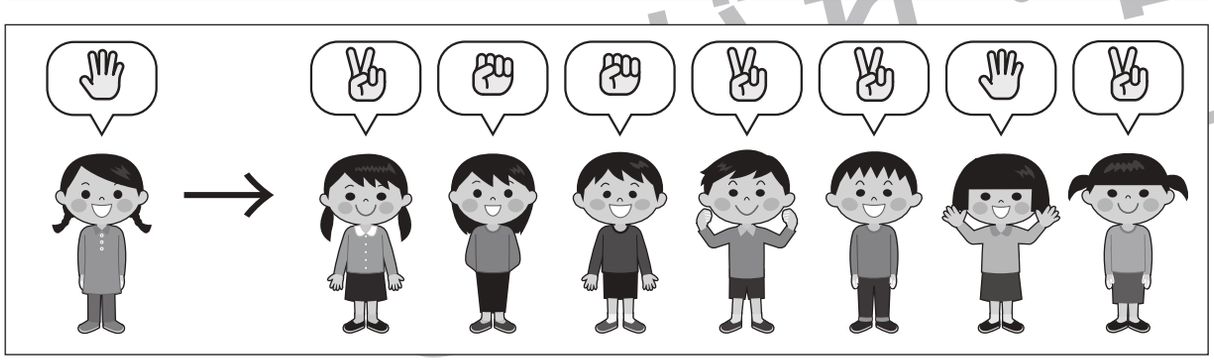

〇×5

※1. このプリントは、しながわ・目黒こどもスクールのウェブサイトでダウンロードができます。無断複写・引用はご遠慮ください。
※2. このプリントを活用したオンライン授業のスケジュールは、しながわ・目黒こどもスクールのウェブサイトでご確認ください。

ICT 教育の小学校受験
しながわ・目黒こどもスクール
© こどもスクール ltd.

おうちで、やろう。
Study at home. 小学校受験の家庭学習教材

数量：セットの数 1

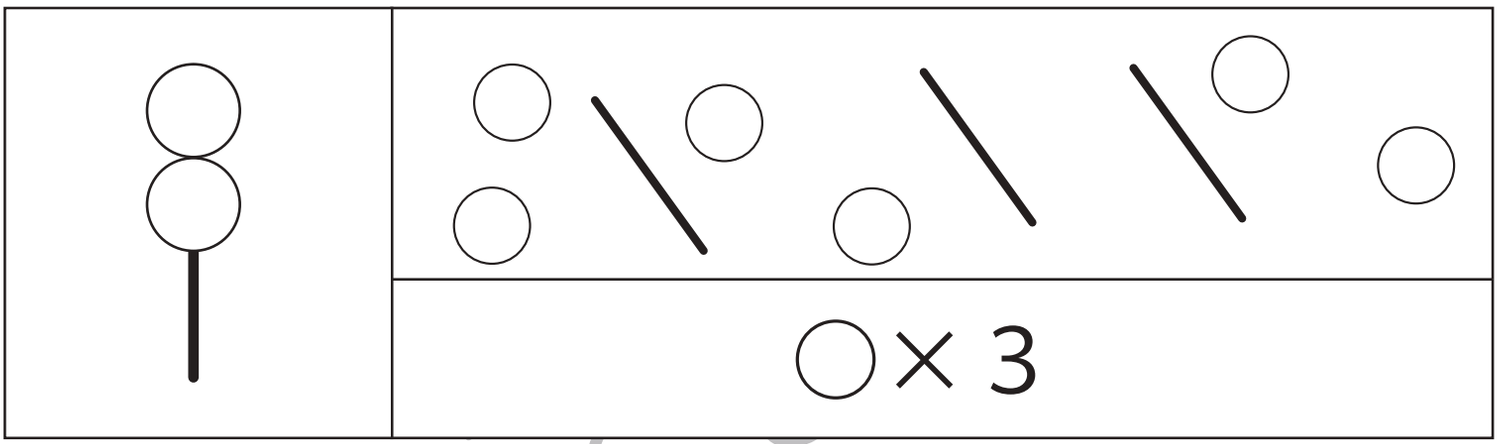

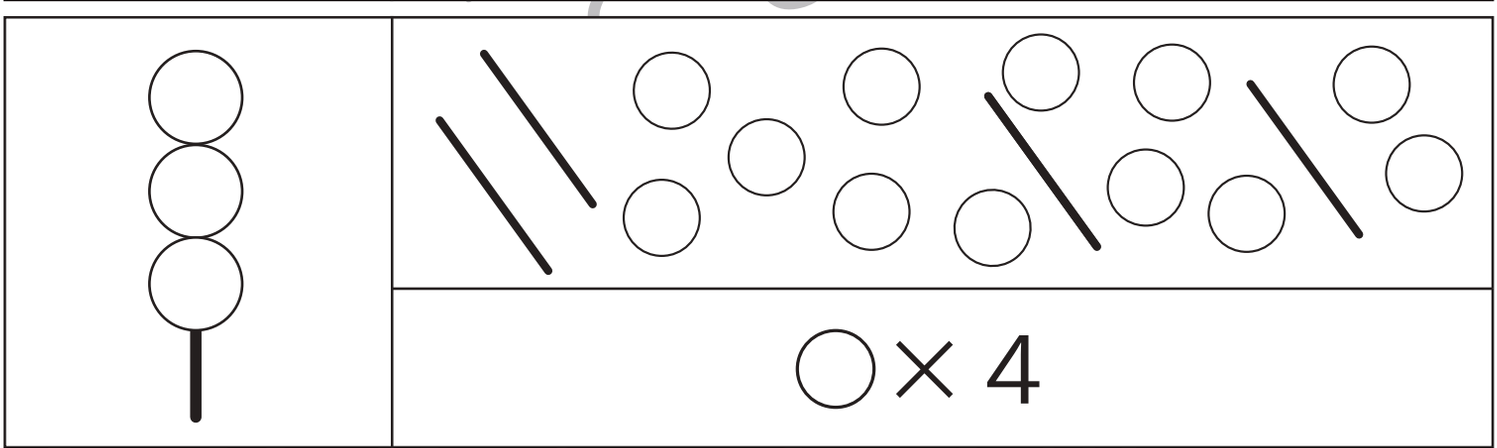

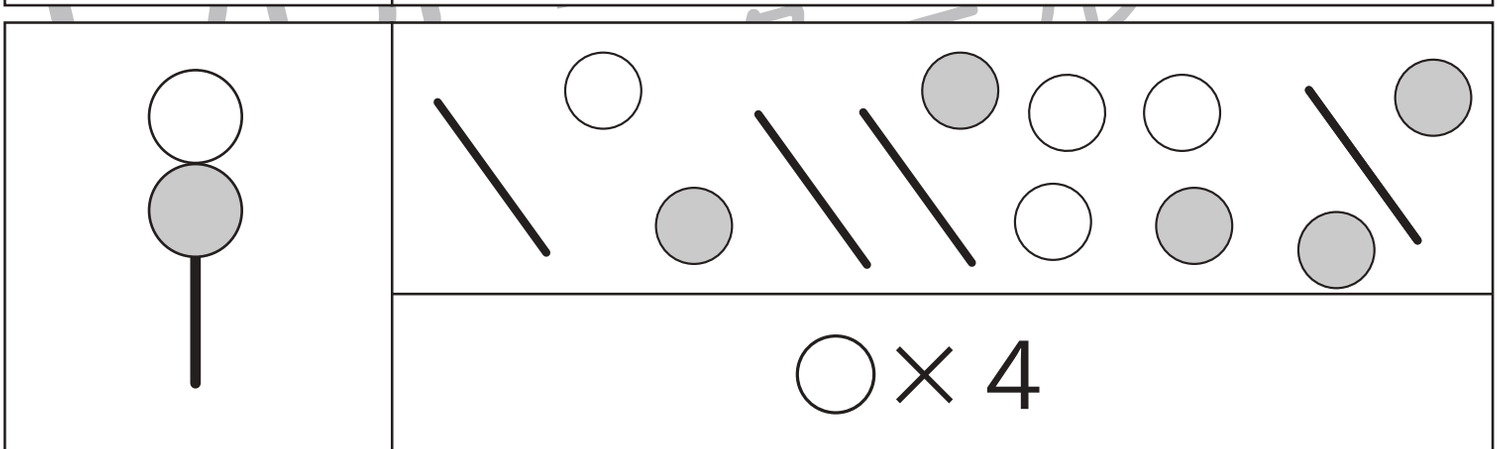

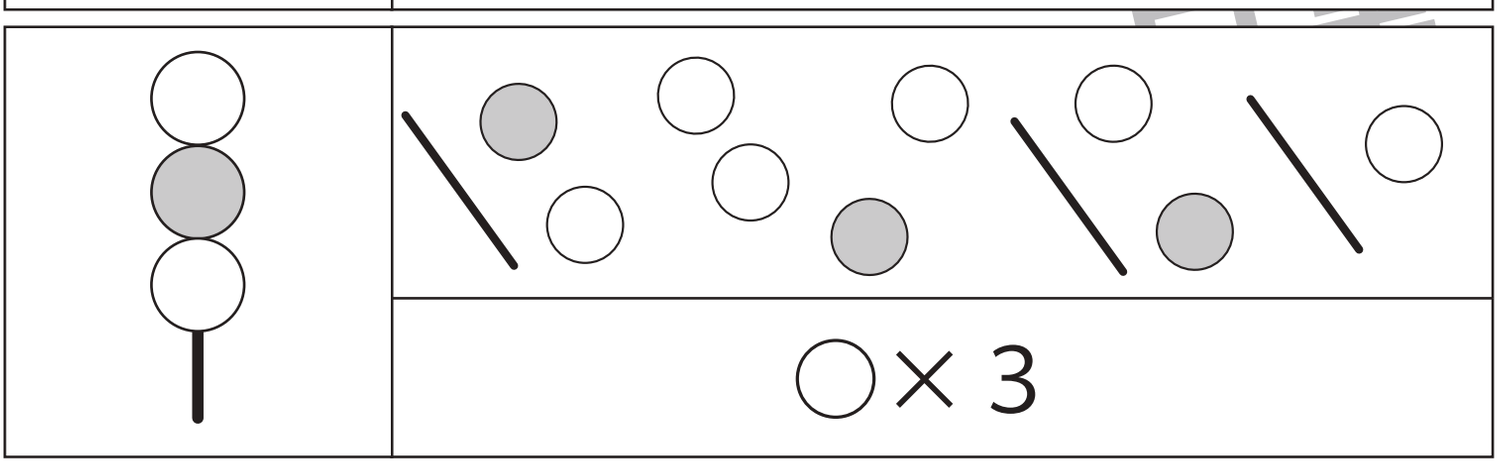

左の四角の中はお手本です。このお団子のセットはいくつできるかを考えて、下の四角に〇をつけますその数だけ〇をつけます。

※1. このプリントは、しながわ・目黒こどもスクールのウェブサイトでダウンロードができます。無断複写・引用はご遠慮ください。
※2. このプリントを活用したオンライン授業のスケジュールは、しながわ・目黒こどもスクールのウェブサイトでご確認ください。

ICT 教育の小学校受験
しながわ・目黒こどもスクール
© こどもスクール ltd.

おうちで、やろう。

Study at home. 小学校受験の家庭学習教材

数量：セットの数２

左の四角の中はお手本です。このお寿司のセットはいくつできるかを考えて、下の四角に〇をつけますその数だけ〇をつけます。

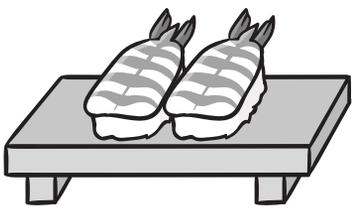

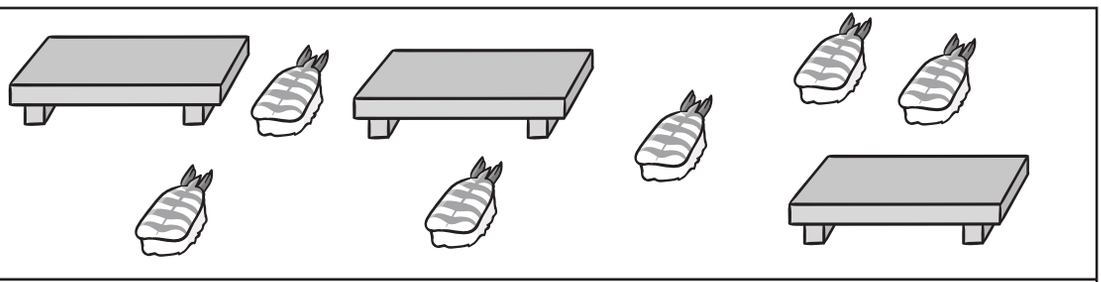

〇×３

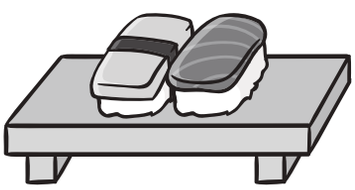

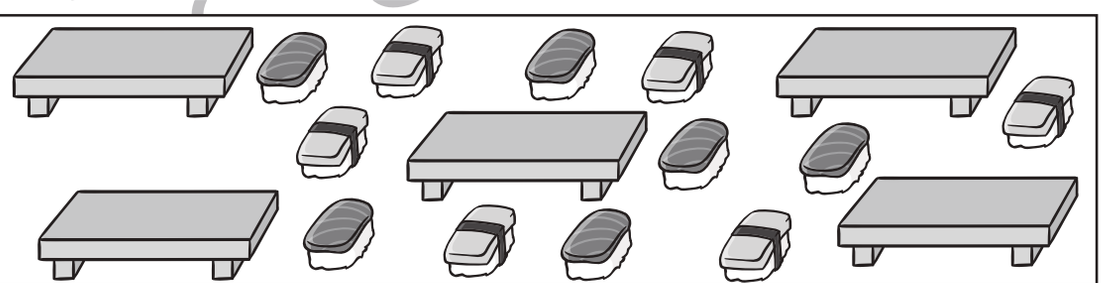

〇×5

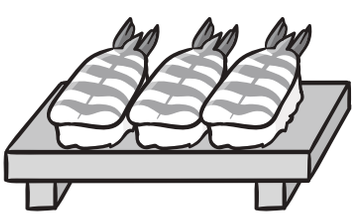

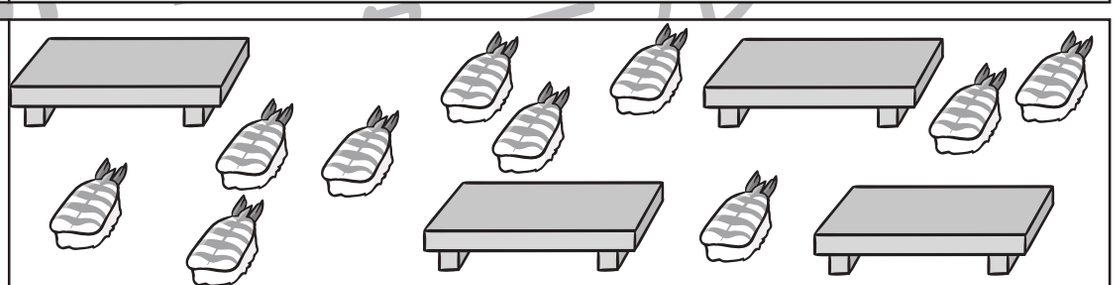

〇×3

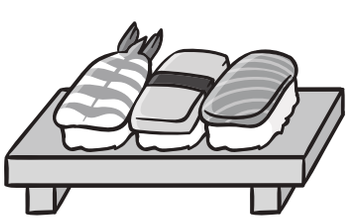

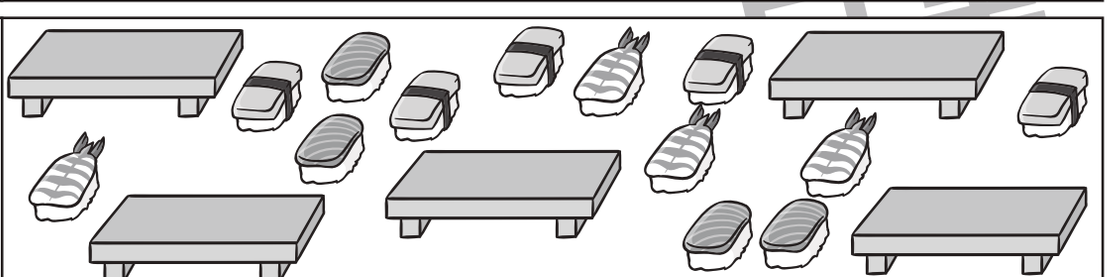

〇×4

※1. このプリントは、しながわ・目黒こどもスクールのウェブサイトでダウンロードができます。無断複写・引用はご遠慮ください。
※2. このプリントを活用したオンライン授業のスケジュールは、しながわ・目黒こどもスクールのウェブサイトでご確認ください。

ICT 教育の小学校受験
しながわ・目黒こどもスクール
© こどもスクール ltd.