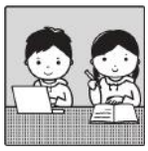

おうちで、やろう。

Study at home. 小学校受験の家庭学習教材

図形：移動 37

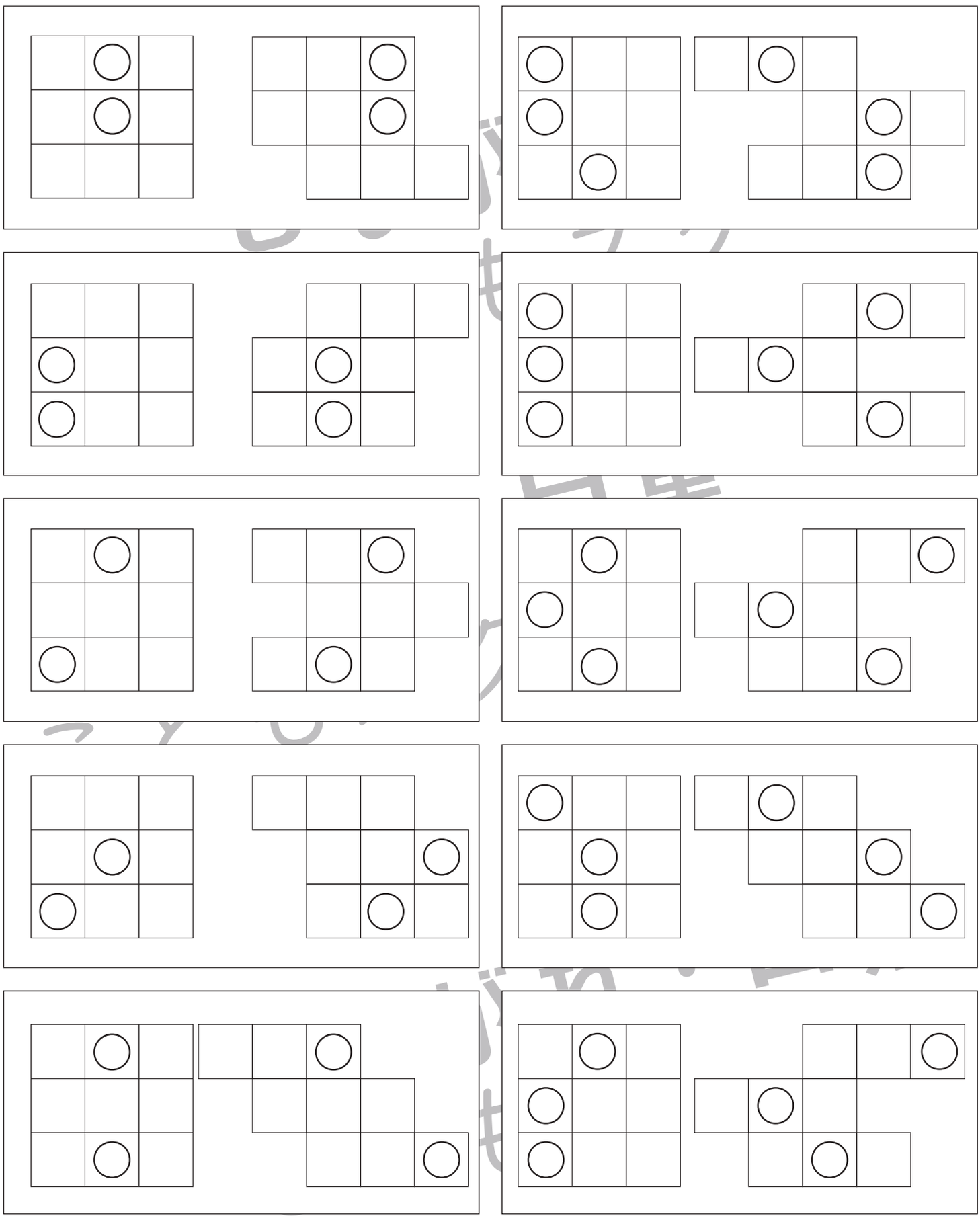

左の四角がお手本です。このお手本の○を右へ１マス動かして右の四角のマスにかきます。
ただし、右の四角はマスがずれています。どのマスにかけばよいのかを考えましょう。

※1. このプリントは、しながわ・目黒こどもスクールのウェブサイトでダウンロードができます。無断複写・引用はご遠慮ください。
※2. このプリントを活用したオンライン授業のスケジュールは、しながわ・目黒こどもスクールのウェブサイトでご確認ください。

ICT 教育の小学校受験
しながわ・目黒こどもスクール
© こどもスクール ltd.

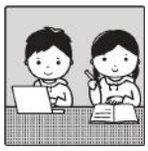

おうちで、やろう。

Study at home. 小学校受験の家庭学習教材

図形：移動 38

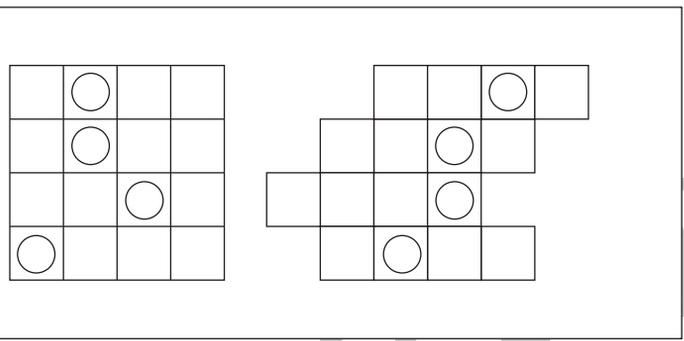

左の四角がお手本です。このお手本の○を右へ１マス動かして右の四角のマスにかきます。
ただし、右の四角はマスがずれています。どのマスにかけばよいのかを考えましょう。

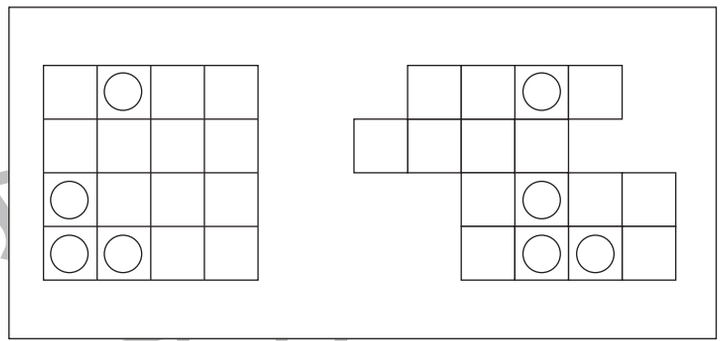

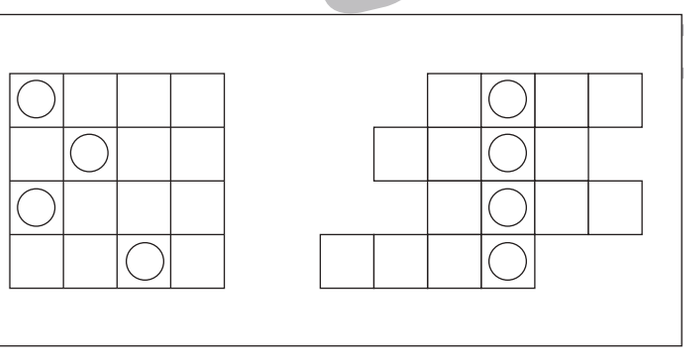

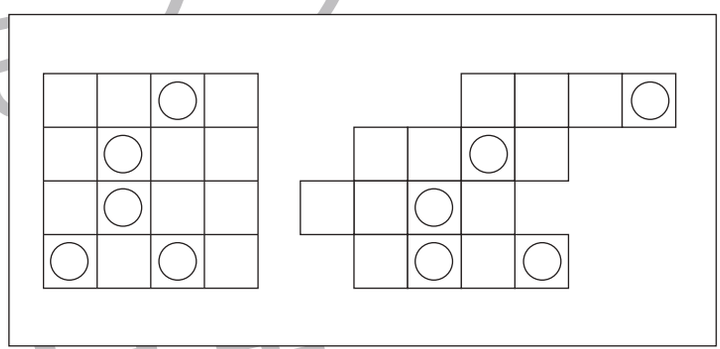

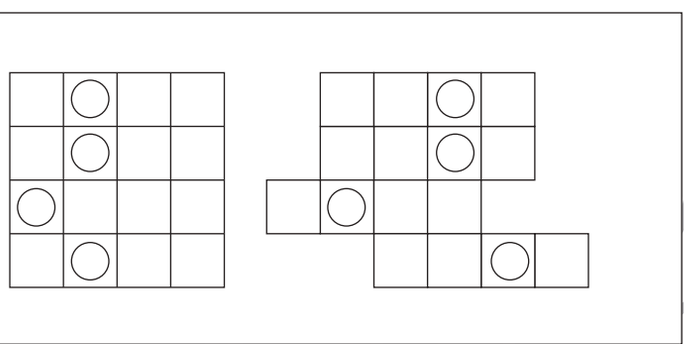

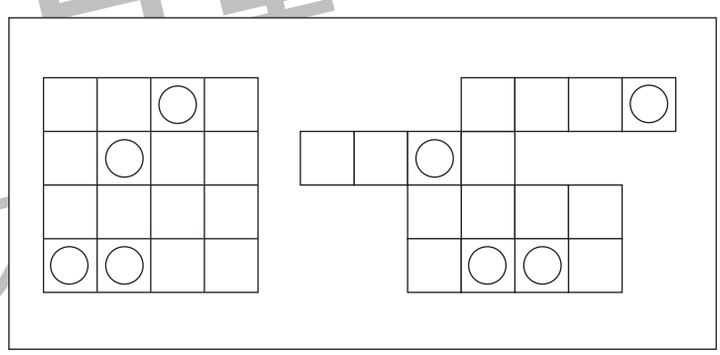

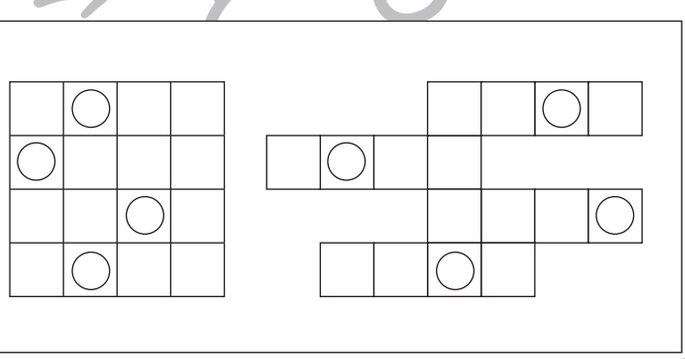

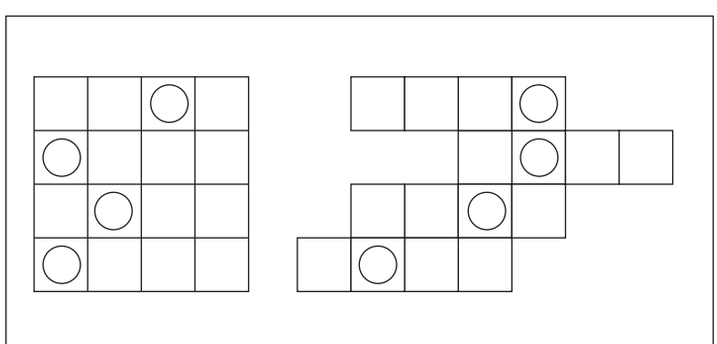

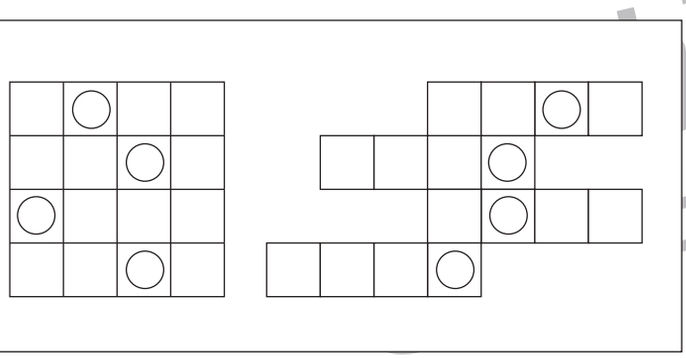

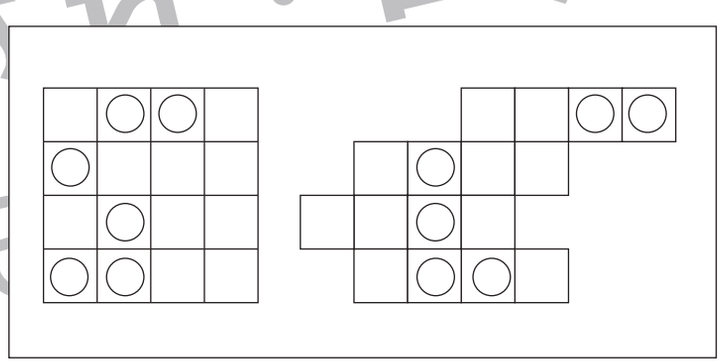

※1. このプリントは、しながわ・目黒こどもスクールのウェブサイトでダウンロードができます。無断複写・引用はご遠慮ください。
※2. このプリントを活用したオンライン授業のスケジュールは、しながわ・目黒こどもスクールのウェブサイトでご確認ください。

ICT 教育の小学校受験
しながわ・目黒こどもスクール
© こどもスクール ltd.

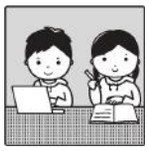

おうちで、やろう。

Study at home. 小学校受験の家庭学習教材

図形：移動 39

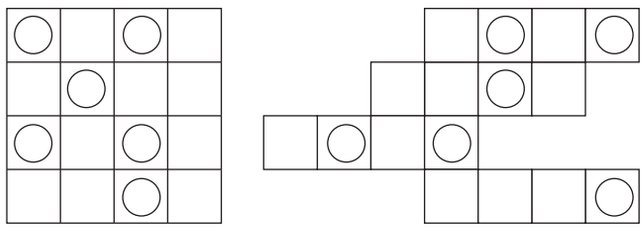

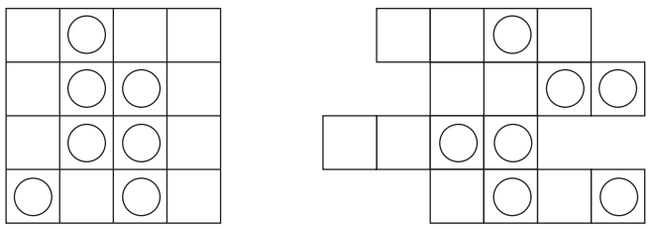

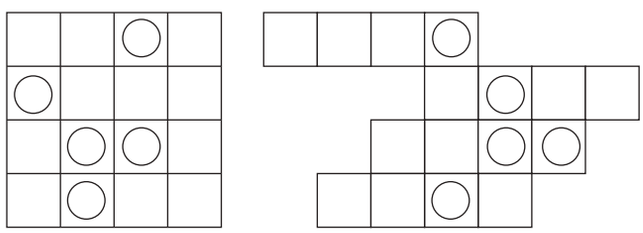

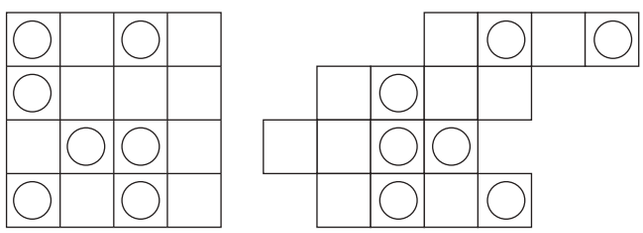

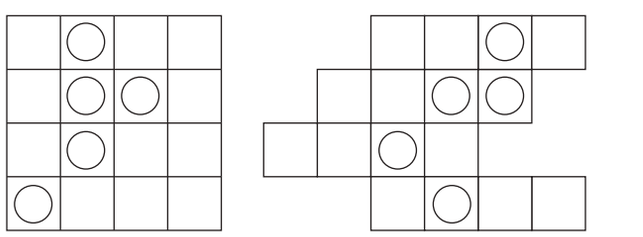

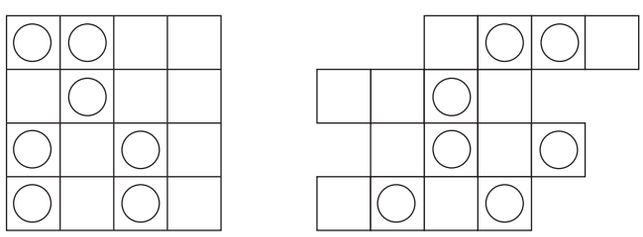

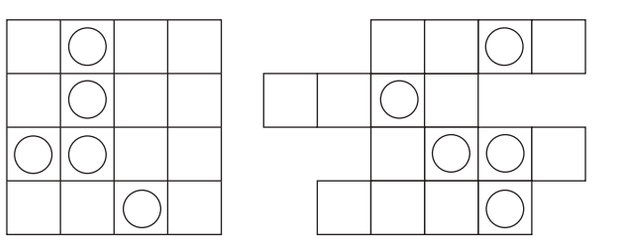

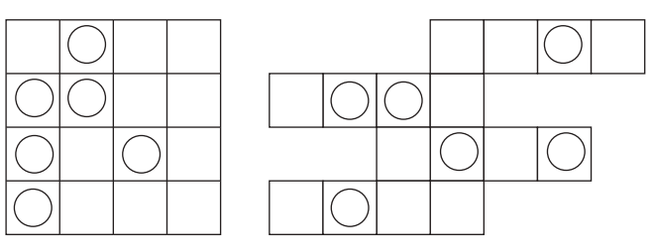

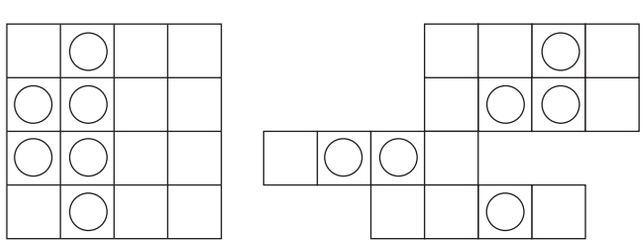

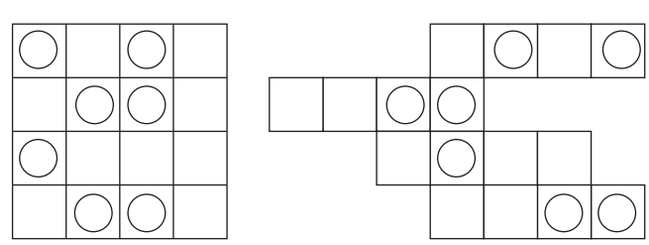

左の四角がお手本です。このお手本の○を右へ１マス動かして右の四角のマスにかきます。
ただし、右の四角はマスがずれています。どのマスにかけばよいのかを考えましょう。

※1. このプリントは、しながわ・目黒こどもスクールのウェブサイトでダウンロードができます。無断複写・引用はご遠慮ください。
※2. このプリントを活用したオンライン授業のスケジュールは、しながわ・目黒こどもスクールのウェブサイトでご確認ください。

ICT 教育の小学校受験
しながわ・目黒こどもスクール
© こどもスクール ltd.

おうちで、やろう。
Study at home. 小学校受験の家庭学習教材

図形：切り抜き８

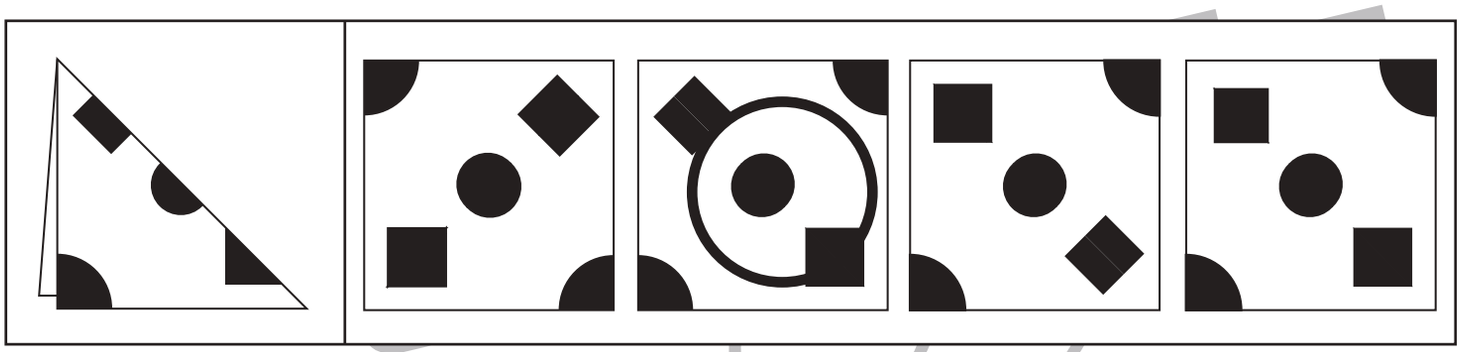

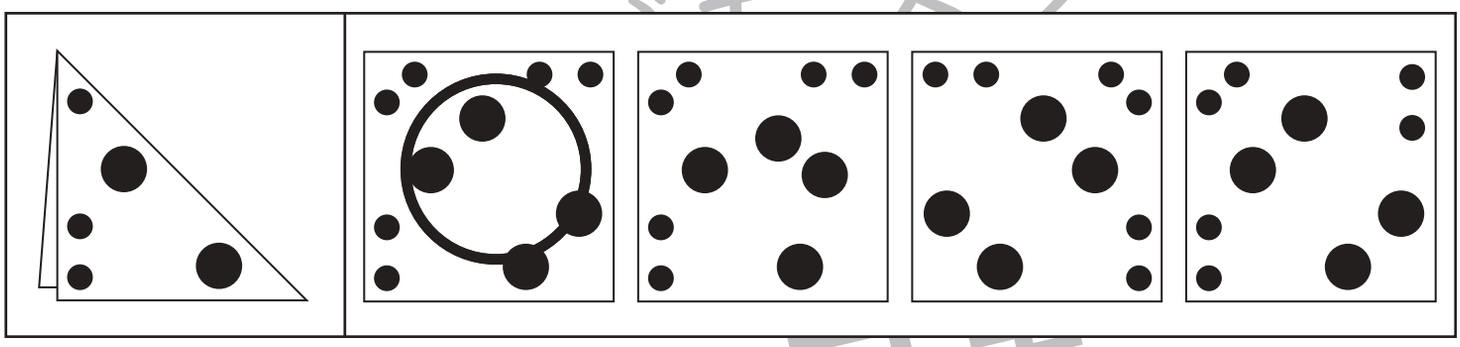

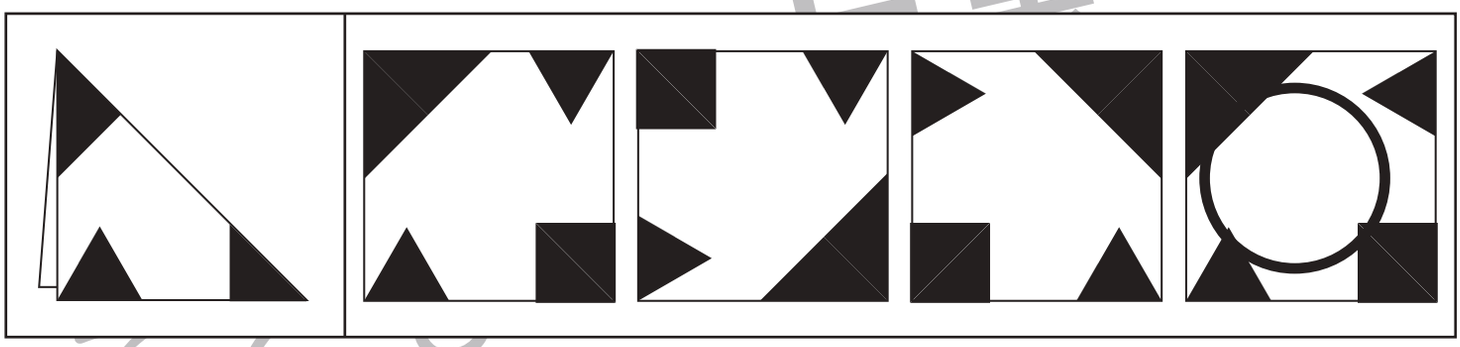

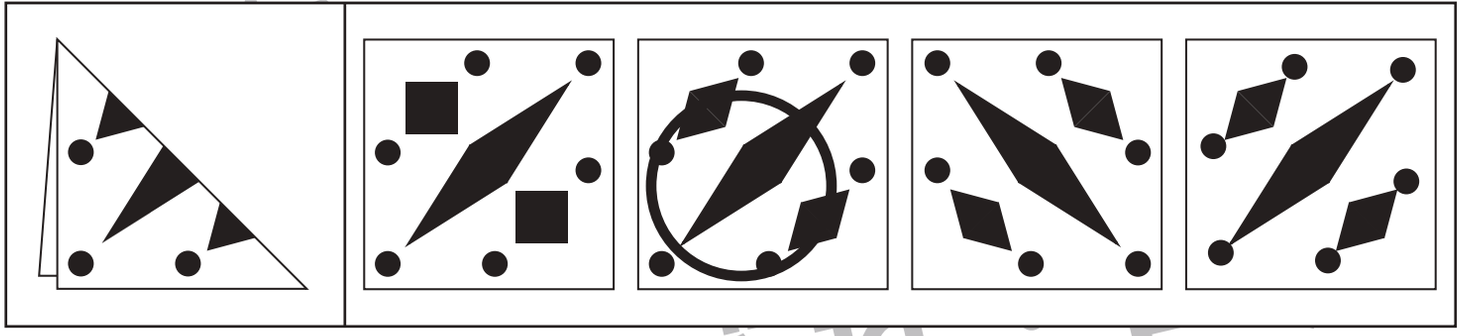

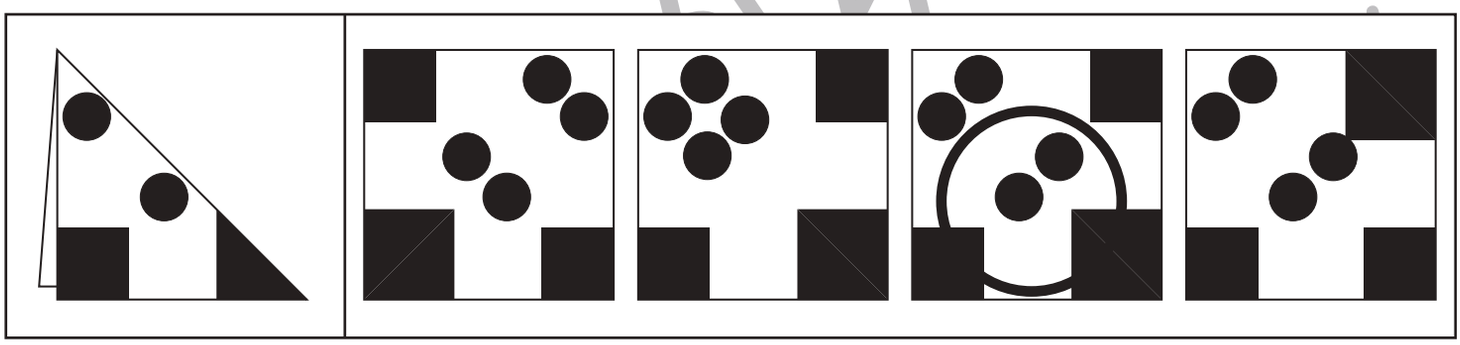

左の四角の中は折り紙を半分に折ったものです。
この折り紙の黒い部分を切り抜いて広げたときの見え方を考えて右の四角の中から選んで○をつけます。

※１. このプリントは、しながわ・目黒こどもスクールのウェブサイトでダウンロードができます。無断複写・引用はご遠慮ください。
※２. このプリントを活用したオンライン授業のスケジュールは、しながわ・目黒こどもスクールのウェブサイトでご確認ください。

ICT 教育の小学校受験
しながわ・目黒こどもスクール
© こどもスクール ltd.

おうちで、やろう。
Study at home. 小学校受験の家庭学習教材

図形：切り抜き９

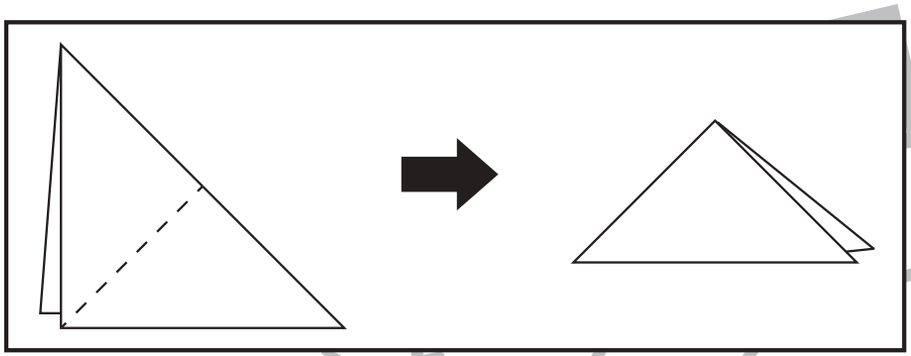

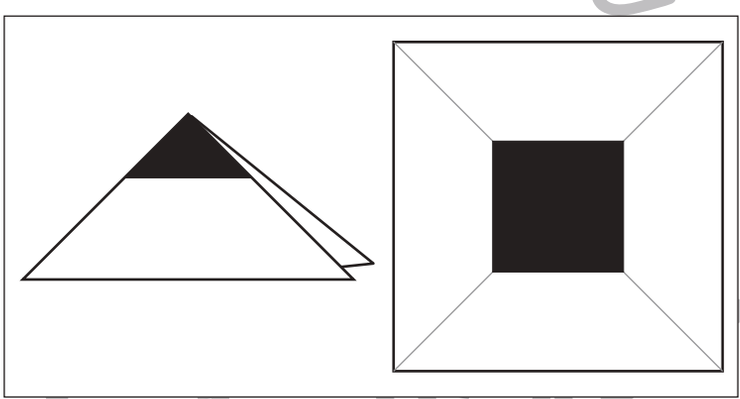

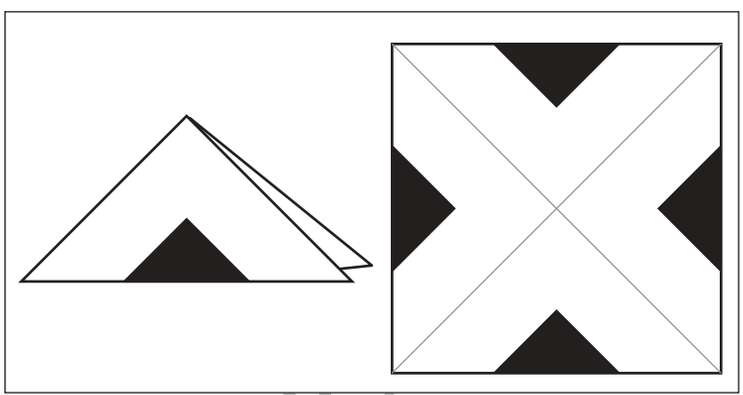

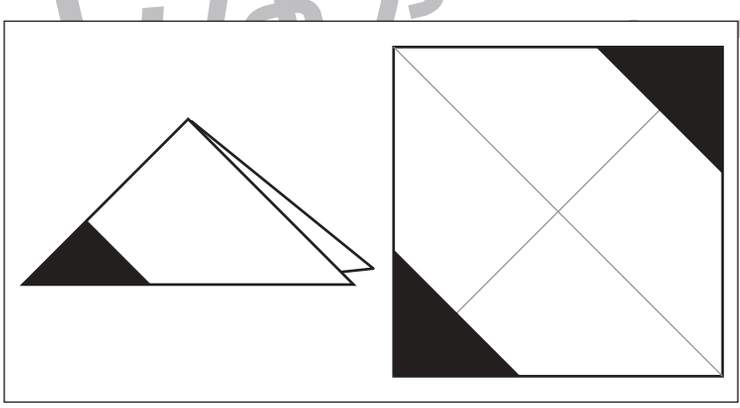

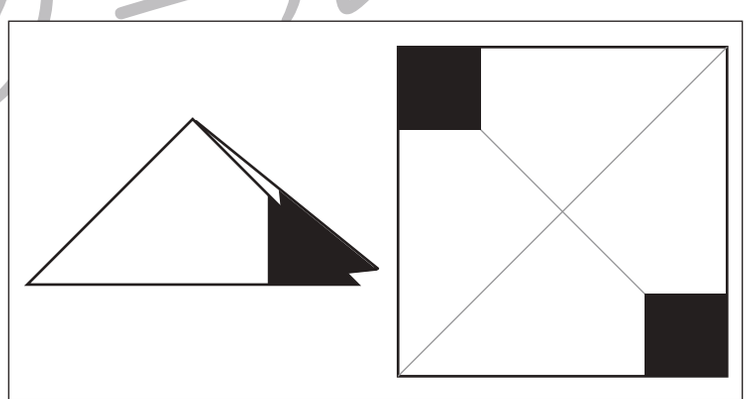

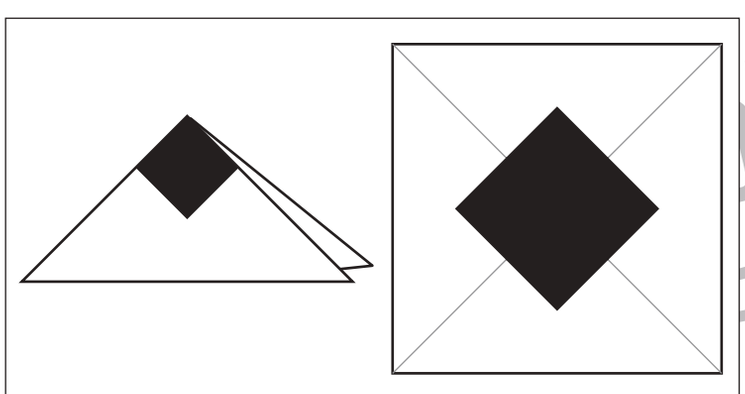

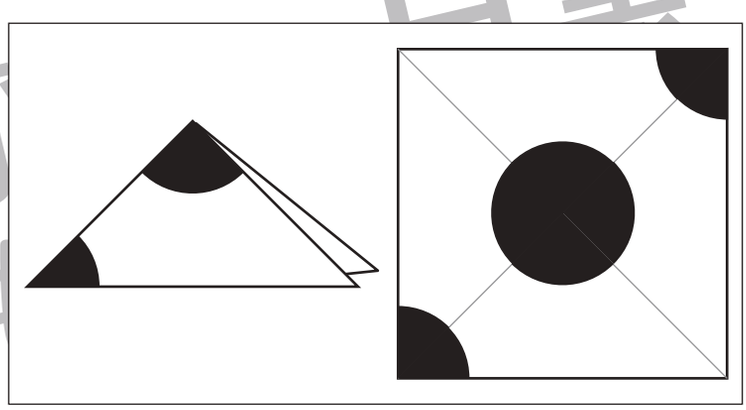

それぞれの四角の中の左の形は上の四角の中のように折り紙を２回折ったものです。
この折り紙の黒い部分を切り抜いて広げたときの見え方を考えて右の四角にかきます。

しながわ・目黒こどもスクール

※1. このプリントは、しながわ・目黒こどもスクールのウェブサイトでダウンロードができます。無断複写・引用はご遠慮ください。
※2. このプリントを活用したオンライン授業のスケジュールは、しながわ・目黒こどもスクールのウェブサイトでご確認ください。

ICT 教育の小学校受験
しながわ・目黒こどもスクール
© こどもスクール ltd.

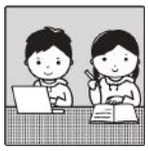

おうちで、やろう。

Study at home. 小学校受験の家庭学習教材

数量：条件推理５

うさぎが道を歩いています。歩いている途中に大きな木や、おうちが立っています。道の途中の大きな木は２個リンゴが採れます。途中のおうちにはうさぎのお友達が住んでいて１個リンゴをお友達にあげます。最後にうさぎが持っているリンゴの数を考えて下の四角に〇をつけます。

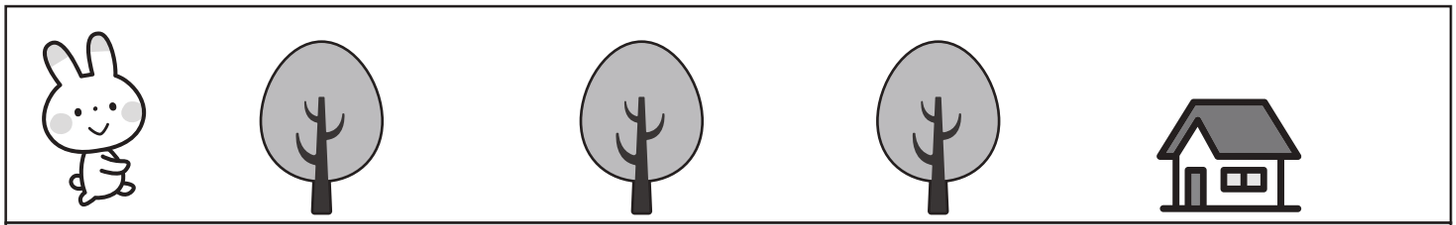

〇× 5

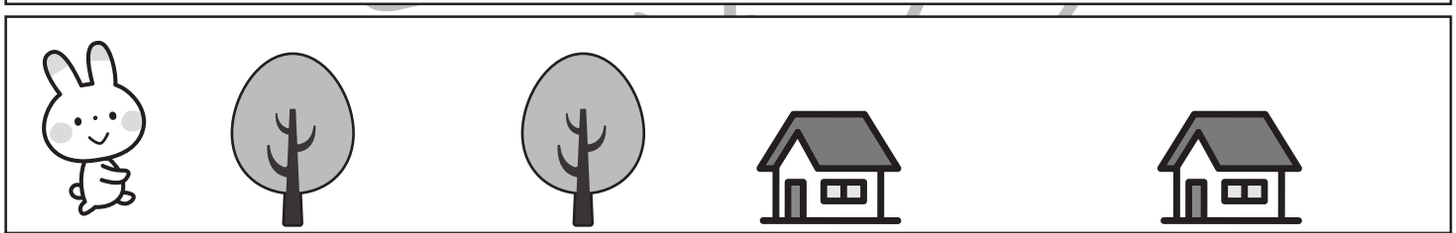

〇× 2

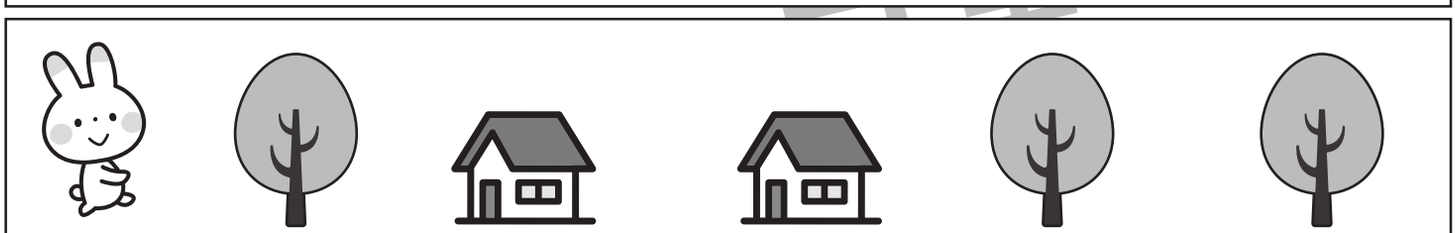

〇× 4

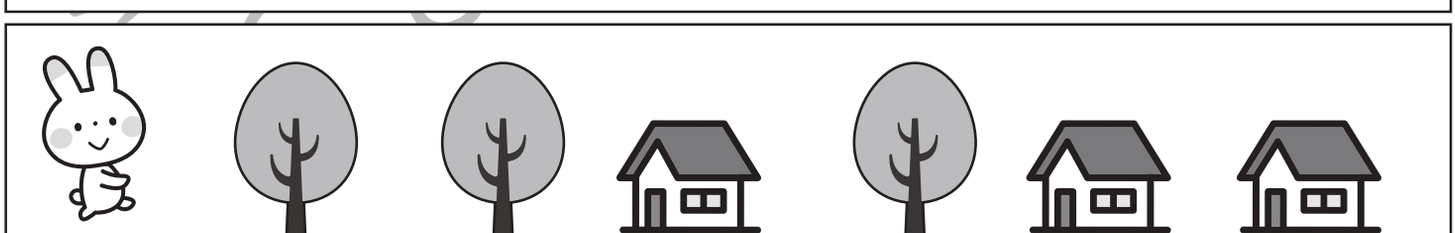

〇× 3

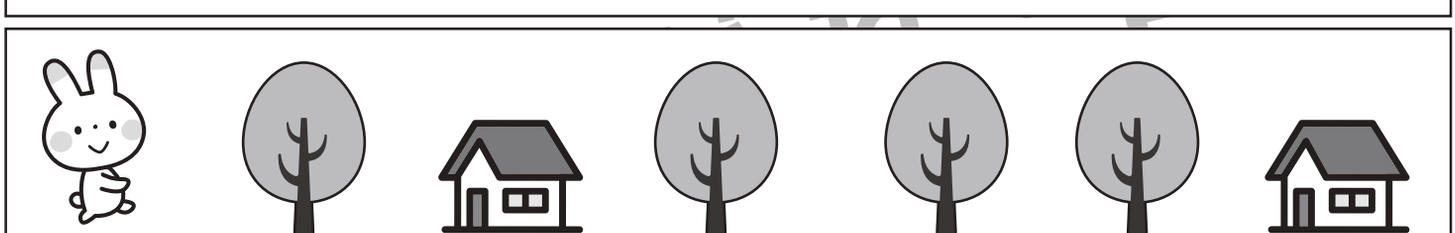

〇× 6

※1. このプリントは、しながわ・目黒こどもスクールのウェブサイトでダウンロードができます。無断複写・引用はご遠慮ください。
※2. このプリントを活用したオンライン授業のスケジュールは、しながわ・目黒こどもスクールのウェブサイトでご確認ください。

ICT 教育の小学校受験
しながわ・目黒こどもスクール
© こどもスクール ltd.

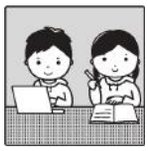

おうちで、やろう。

Study at home. 小学校受験の家庭学習教材

数量：条件推理６

うさぎが道を歩いています。歩いている途中に木や、おうちが立っています。道の途中の大きな木は２個リンゴが採れ、小さな木からは１個リンゴが採れます。途中のおうちにはうさぎのお友達が住んでいて２個リンゴをお友達にあげます。最後にうさぎが持っているリンゴの数を考えて下の四角に〇をつけます。

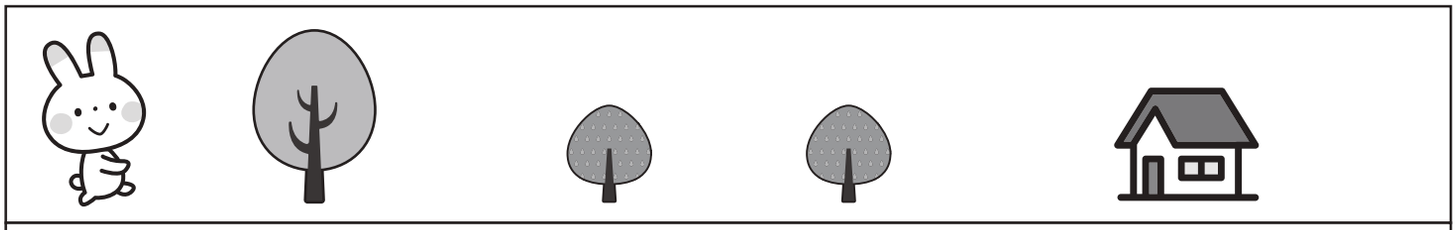

〇×２

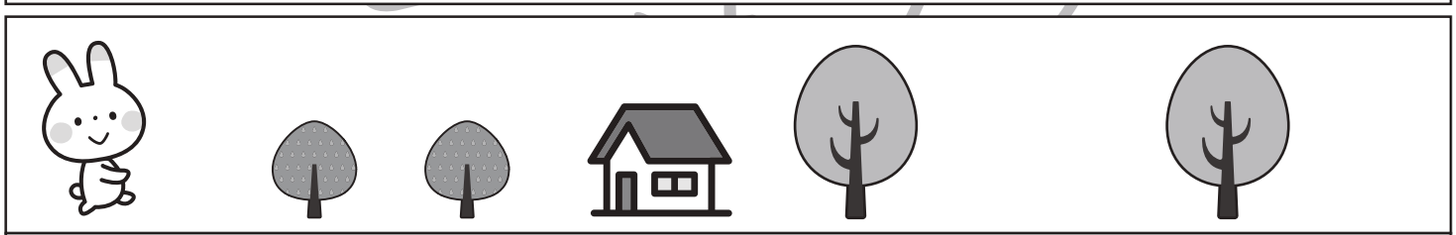

〇×４

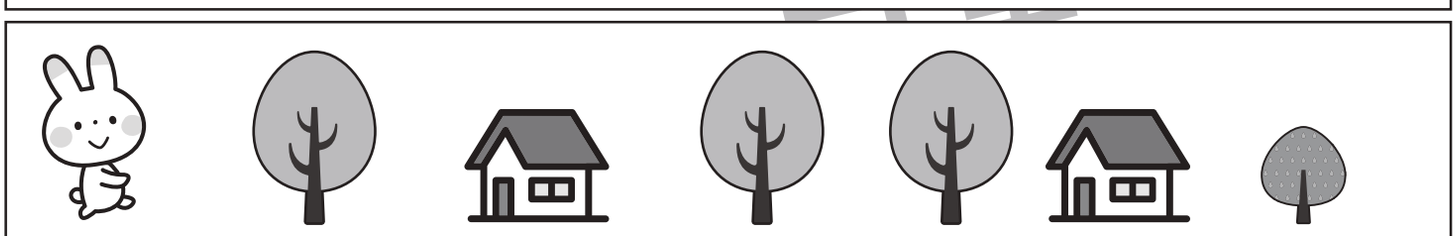

〇×３

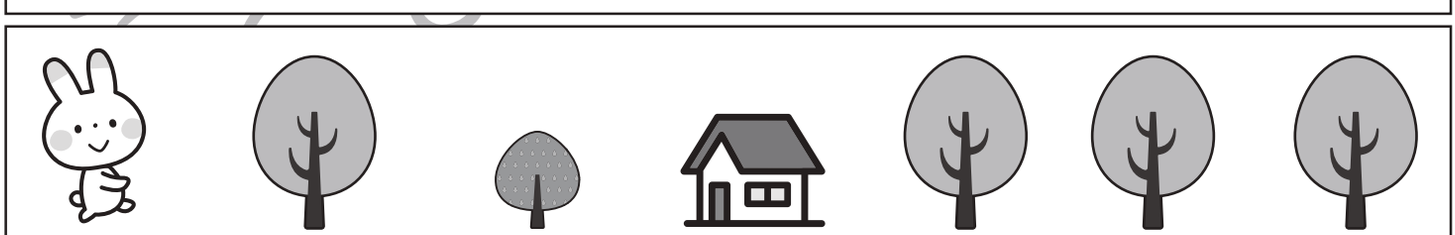

〇×７

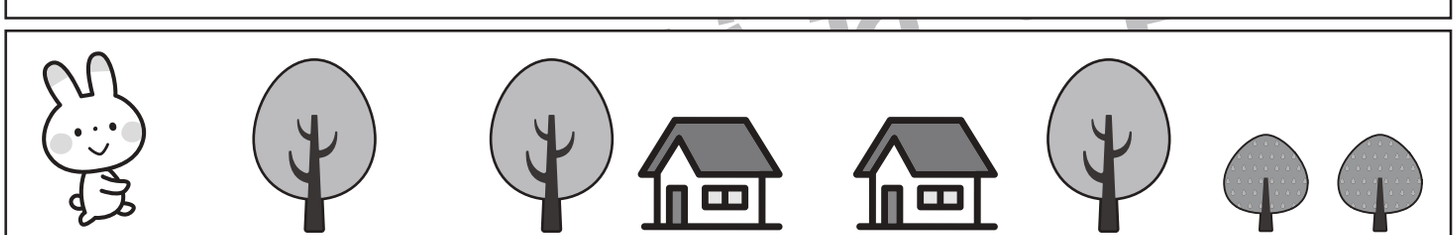

〇×４

※１. このプリントは、しながわ・目黒こどもスクールのウェブサイトでダウンロードができます。無断複写・引用はご遠慮ください。
※２. このプリントを活用したオンライン授業のスケジュールは、しながわ・目黒こどもスクールのウェブサイトでご確認ください。

ICT 教育の小学校受験
しながわ・目黒こどもスクール
© こどもスクール ltd.

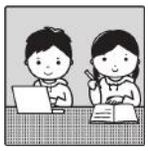

おうちで、やろう。

Study at home. 小学校受験の家庭学習教材

数量：条件推理７

うさぎが５個のリンゴをもって道を歩いています。歩いている途中に木や、おうちが立っています。道の途中の大きな木は３個リンゴが採れます。途中のおうちにはうさぎのお友達が住んでいて２個リンゴをお友達にあげます。最後にうさぎが持っているリンゴの数を考えて下の四角に〇をつけます。

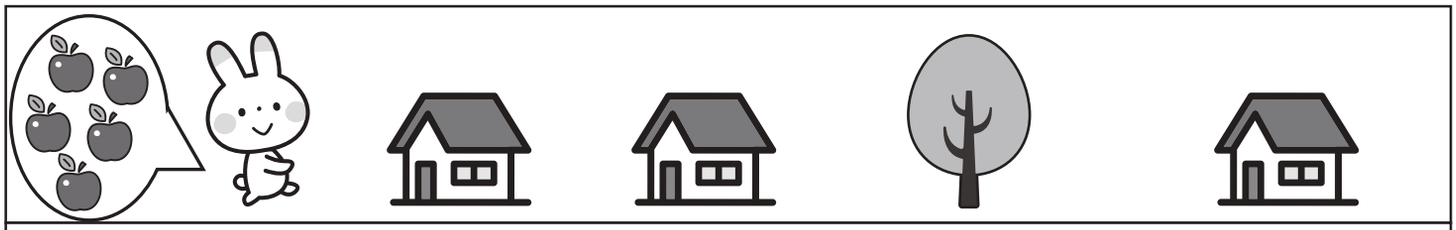

〇×２

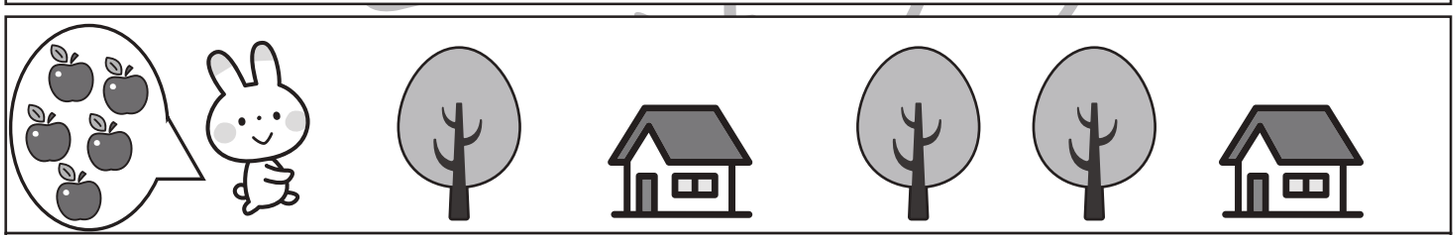

〇×１０

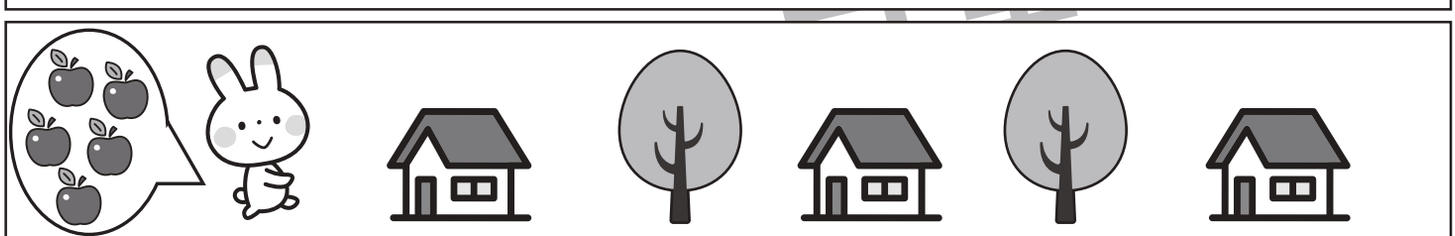

〇×５

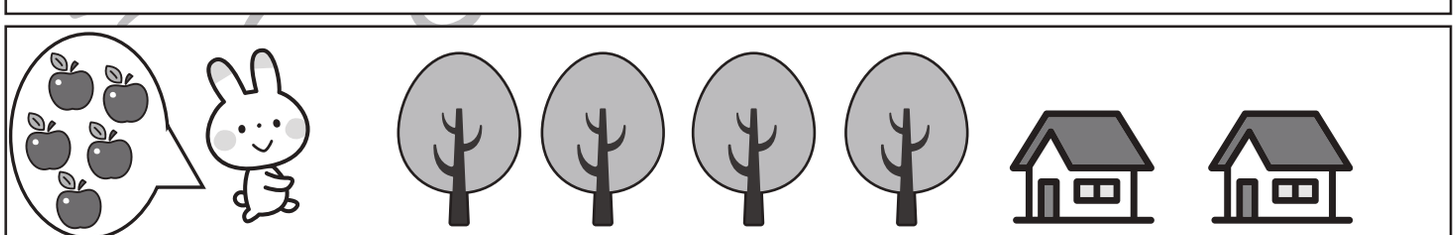

〇×１３

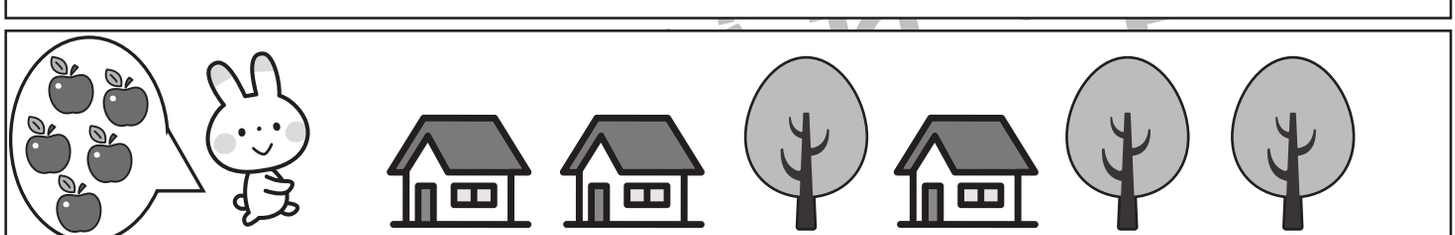

〇×８

※１. このプリントは、しながわ・目黒こどもスクールのウェブサイトでダウンロードができます。無断複写・引用はご遠慮ください。
※２. このプリントを活用したオンライン授業のスケジュールは、しながわ・目黒こどもスクールのウェブサイトでご確認ください。

ICT 教育の小学校受験
しながわ・目黒こどもスクール
© こどもスクール ltd.