おうちで、やろう。年中児版

Study at home. 小学校受験の家庭学習教材

推理：なぞなぞ３

①～④のなぞなぞをといて、答えに○をつけましょう。
①なつになると　みんなが　たべている　つめたくて　おいしい　いすは　なんでしょう。
②くりーむぱん　しょくぱん　めろんぱん　のなかで　ひとのはなしを　きくことができるのは　どれでしょう。
③「かきくけこ」　のなかにある　くだものは　なんでしょう。
④おみそしる　のなかにある　かめは　なんでしょう。

①

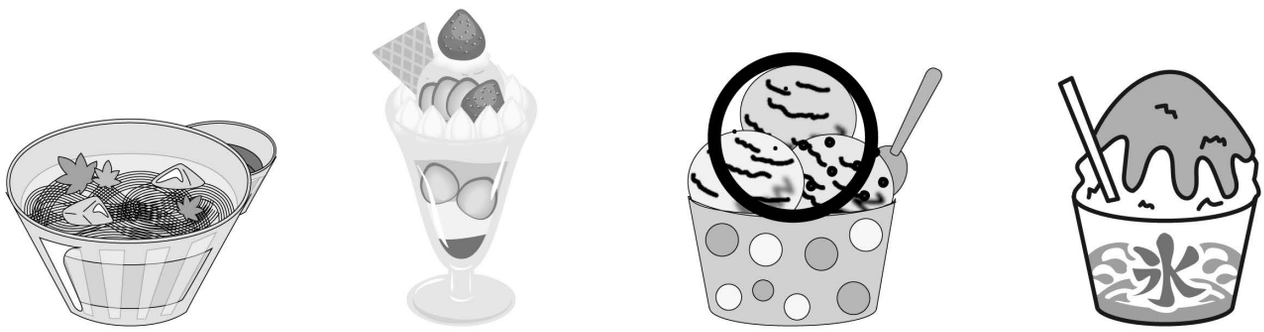

②

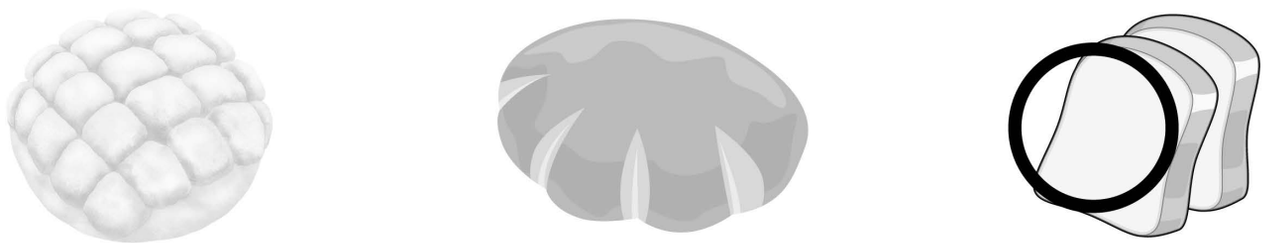

③

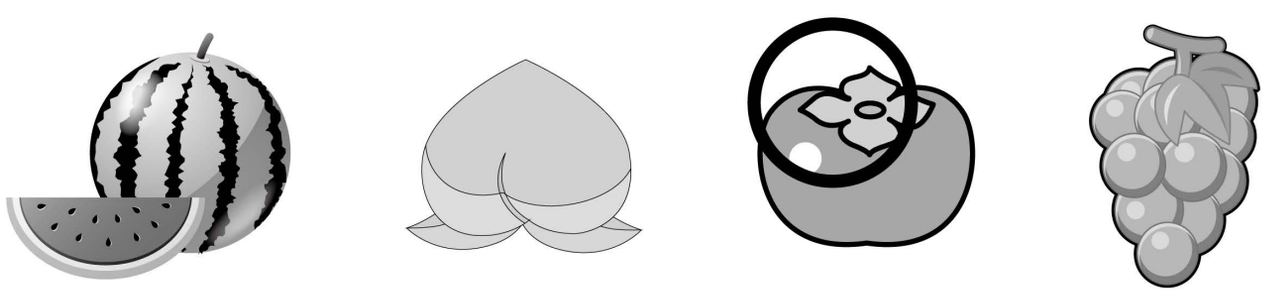

④

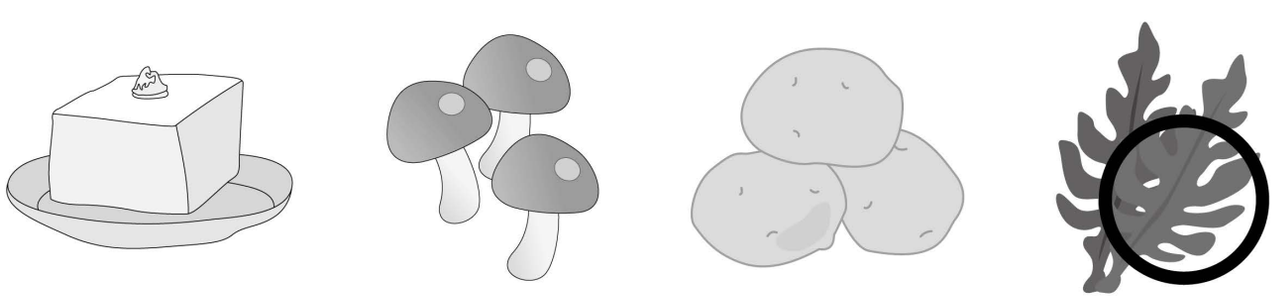

※1. このプリントは、しながわ・目黒こどもスクールのウェブサイトでダウンロードができます。無断複写・引用はご遠慮ください。
※2. このプリントを活用したオンライン授業のスケジュールは、しながわ・目黒こどもスクールのウェブサイトでご確認ください。

ICT 教育の小学校受験
しながわ・目黒こどもスクール
© こどもスクール Ltd.

推理：順位付け１

①4 つの星の中で三番目に小さい星を青色のクーピーで塗ります。
②6 人の家族の中で三番目に背の小さい人に〇をつけます。
③6 人の家族の中で二番目に歳の低い人に△をつけます。

①

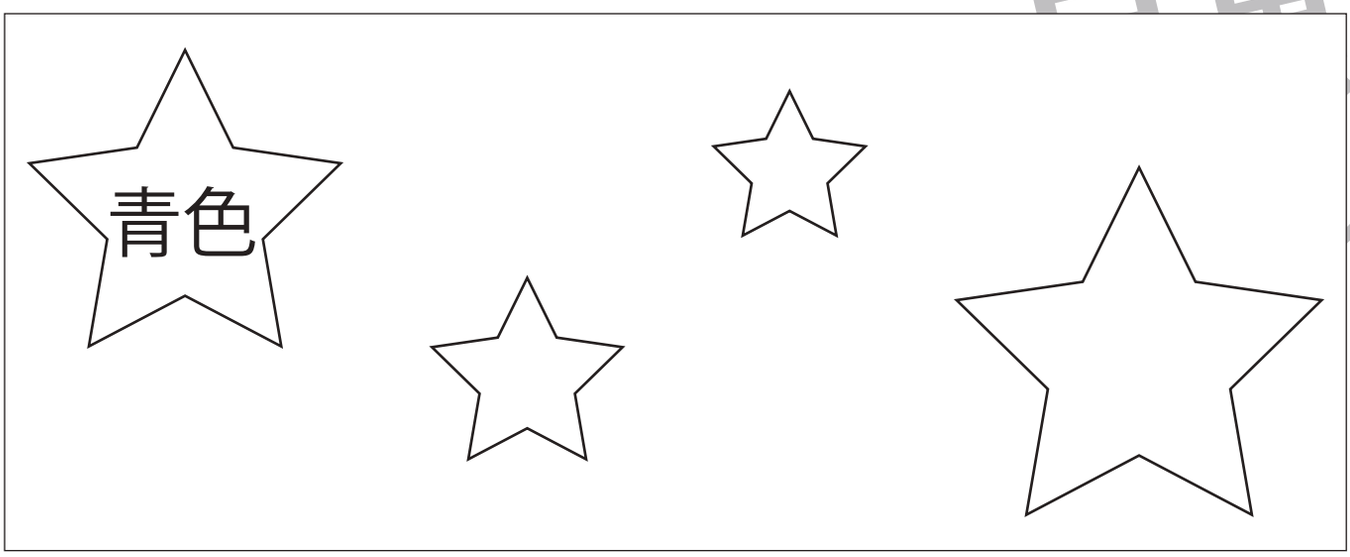

②

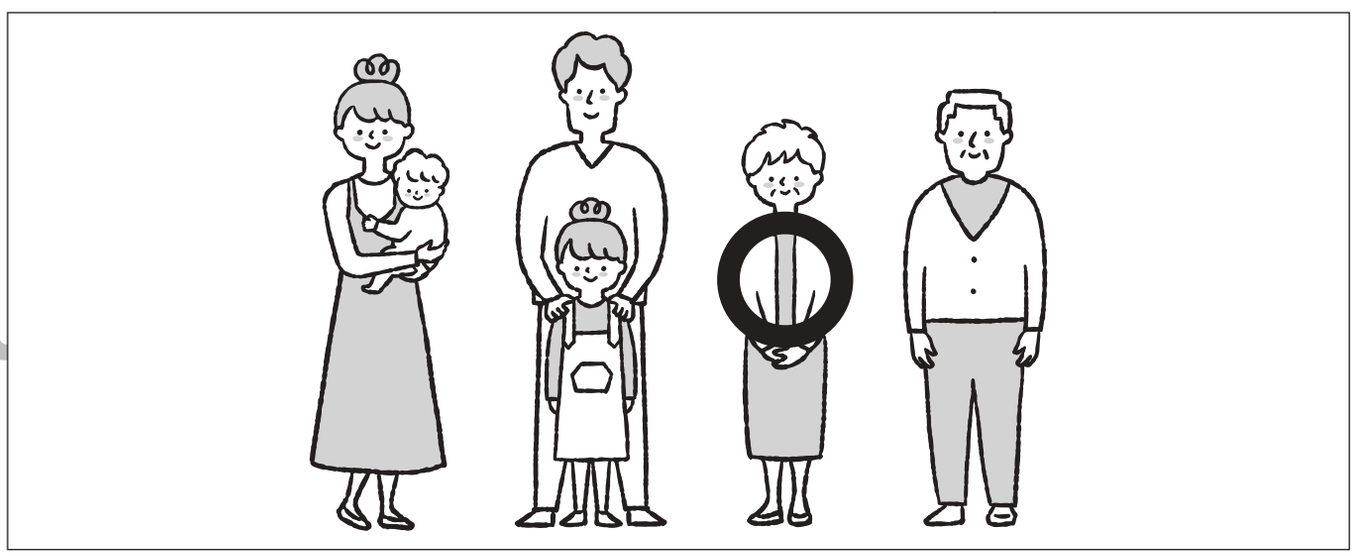

③

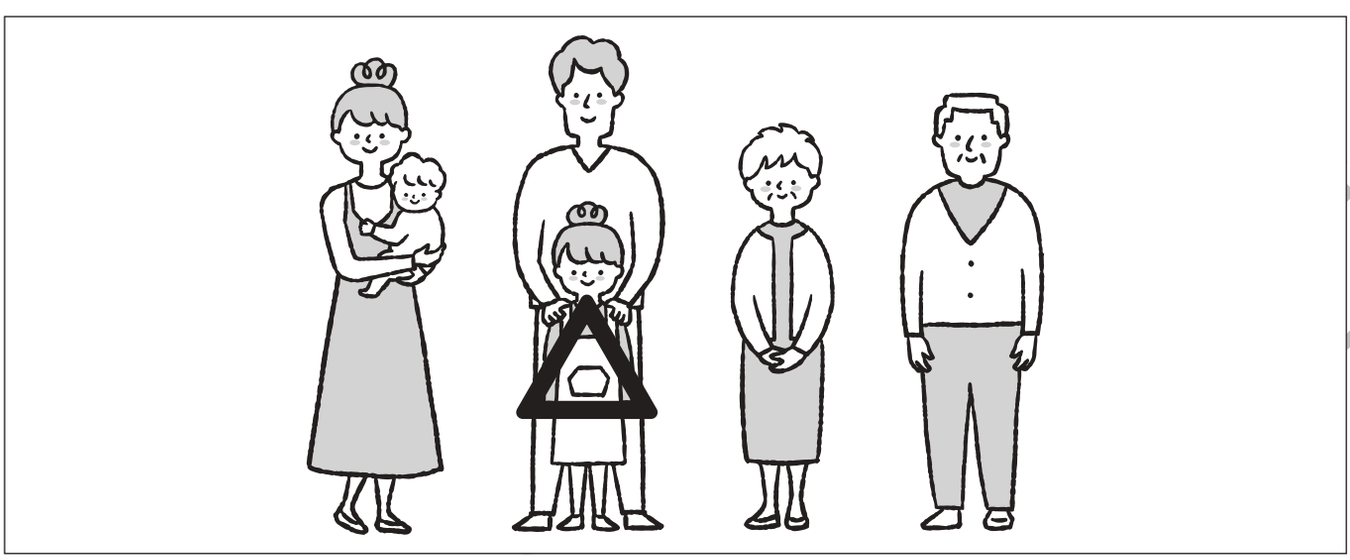

※1. このプリントは、しながわ・目黒こどもスクールのウェブサイトでダウンロードができます。無断複写・引用はご遠慮ください。
※2. このプリントを活用したオンライン授業のスケジュールは、しながわ・目黒こどもスクールのウェブサイトでご確認ください。
ICT 教育の小学校受験
しながわ・目黒こどもスクール
© こどもスクール ltd.

数量：積み木１

左の四角の中の積み木の数を数えて、その数だけ右の四角に○をかきます。

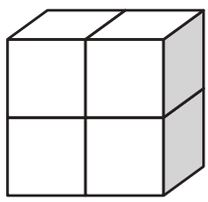

○×4

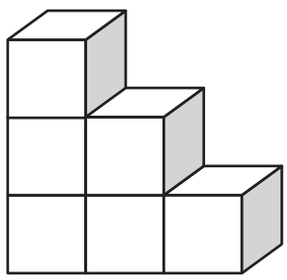

○×6

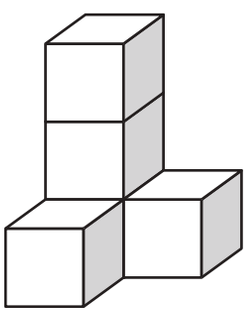

○×5

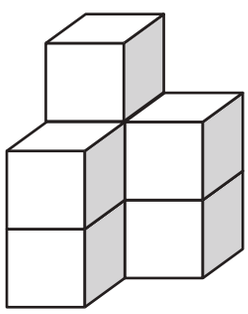

○×7

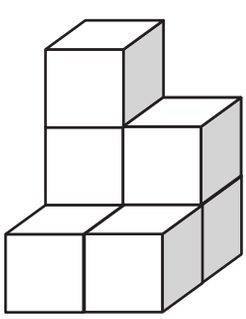

○×7

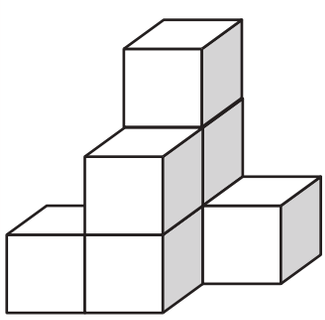

○×7

※1. このプリントは、しながわ・目黒こどもスクールのウェブサイトでダウンロードができます。無断複写・引用はご遠慮ください。
※2. このプリントを活用したオンライン授業のスケジュールは、しながわ・目黒こどもスクールのウェブサイトでご確認ください。
ICT 教育の小学校受験
しながわ・目黒こどもスクール
© こどもスクール ltd.

おうちで、やろう。 年中児版 推理：まちがいさがし３

Study at home. 小学校受験の家庭学習教材

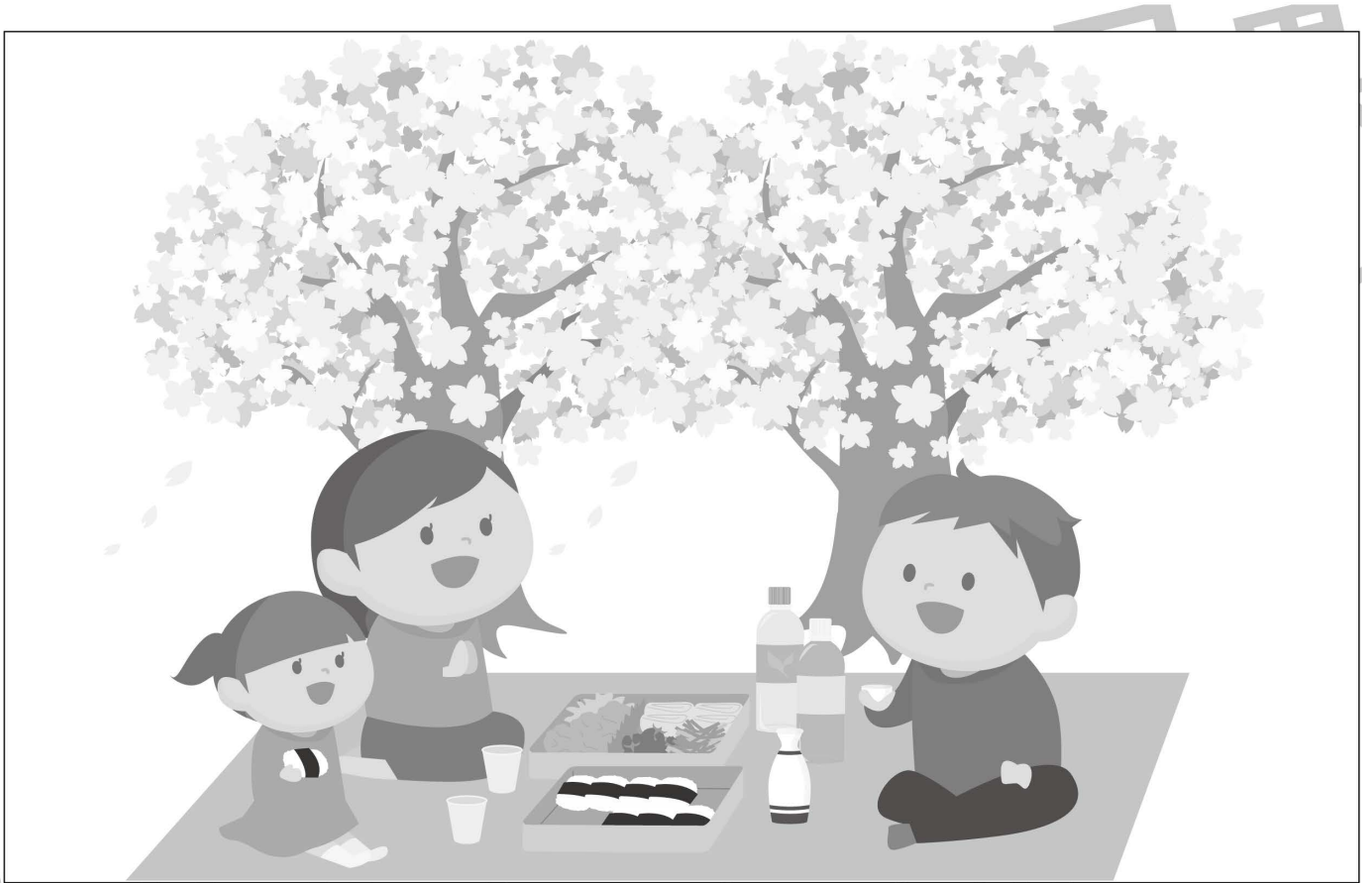

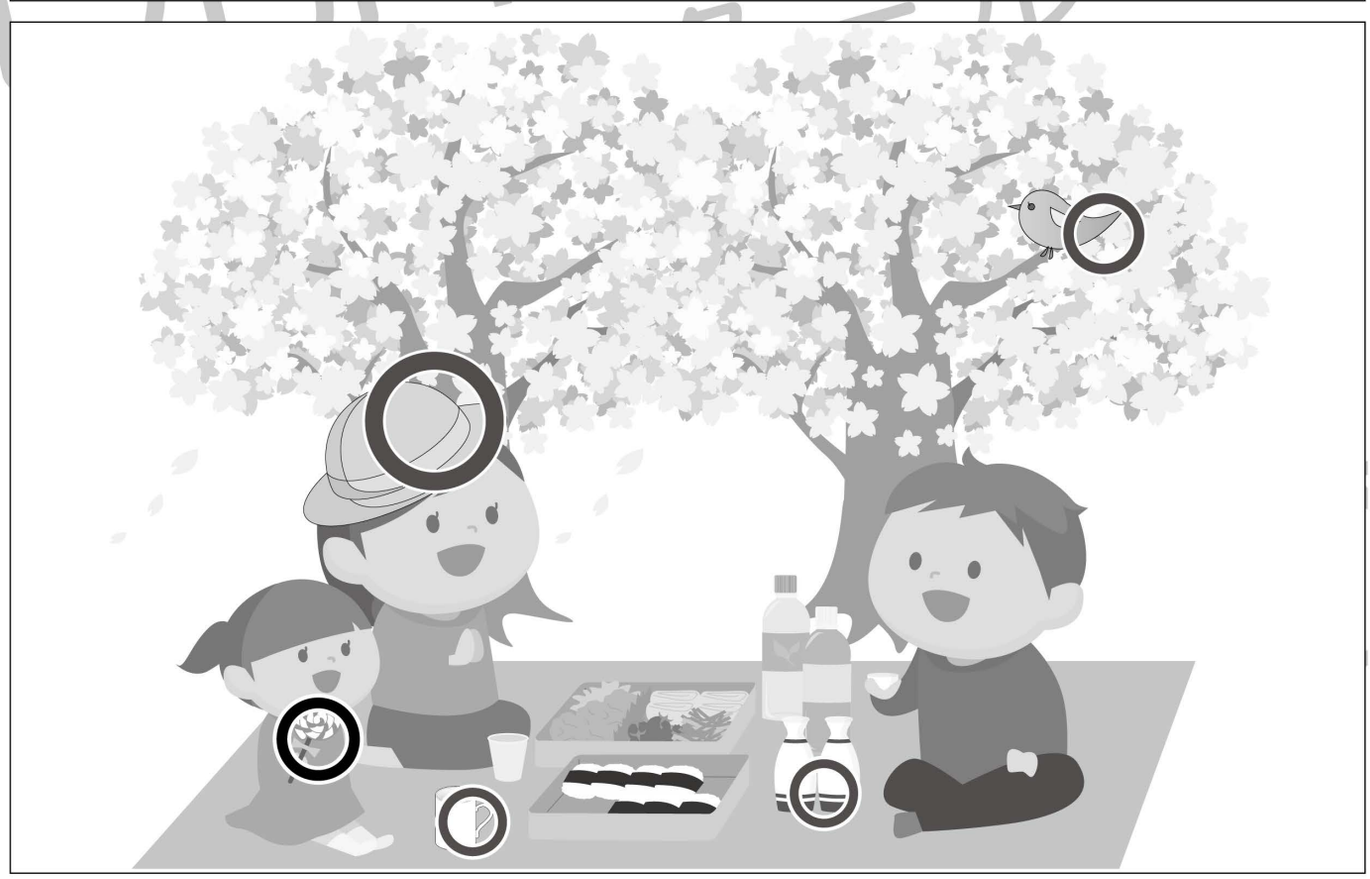

上下の絵を見比べて、変わっているところを５つ探します。見つけたら、下の絵の変わっている部分に丸をつけます。

※1. このプリントは、しながわ・目黒こどもスクールのウェブサイトでダウンロードができます。無断複写・引用はご遠慮ください。
※2. このプリントを活用したオンライン授業のスケジュールは、しながわ・目黒こどもスクールのウェブサイトでご確認ください。

しながわ・目黒こどもスクール
© こどもスクール Ltd.

おうちで、やろう。年中児版

Study at home. 小学校受験の家庭学習教材

図形：切り抜き１

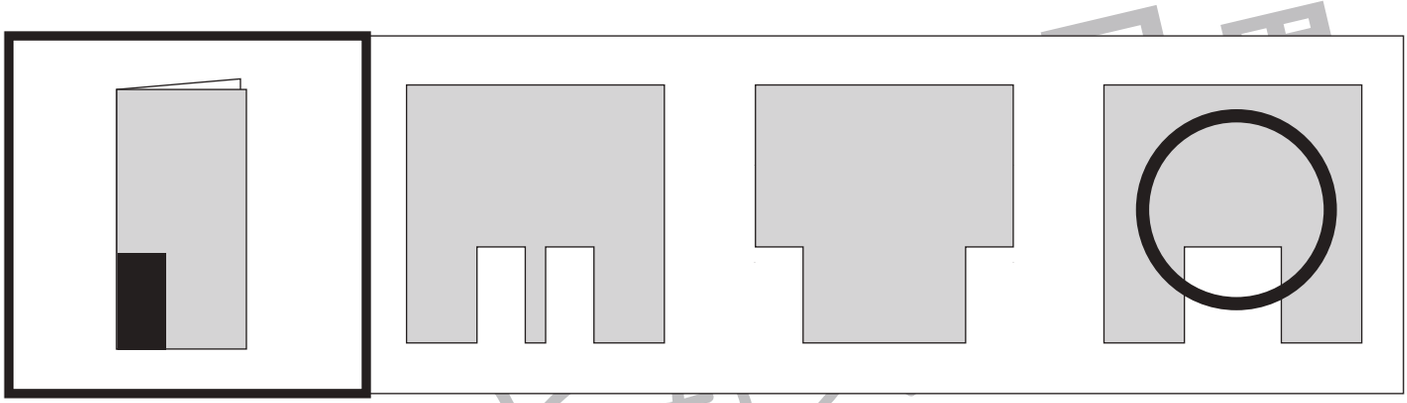

左の四角のように紙を折り、黒い部分を切り抜いたときの様子を右の四角の中から選び、○をつけます。

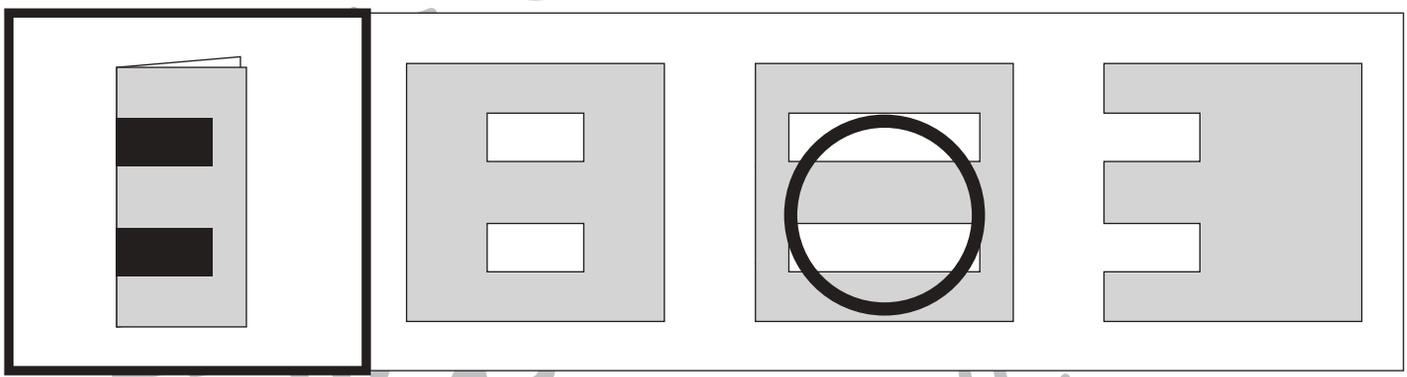

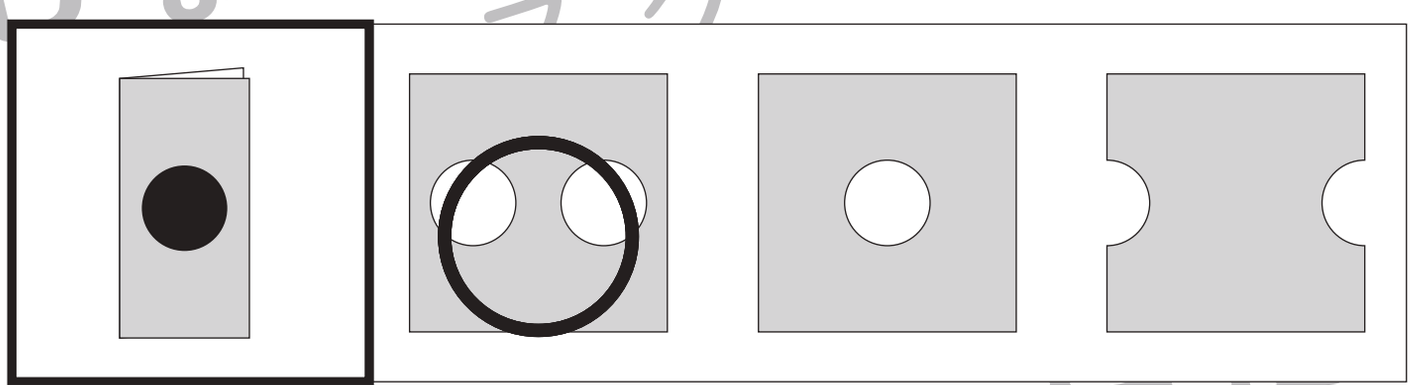

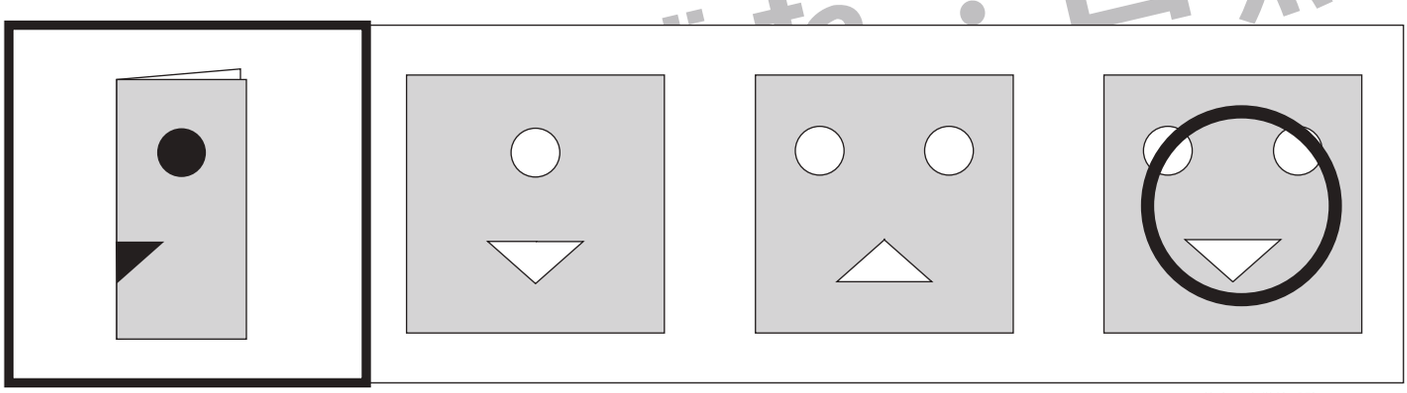

※１. このプリントは、しながわ・目黒こどもスクールのウェブサイトでダウンロードができます。無断複写・引用はご遠慮ください。
※２. このプリントを活用したオンライン授業のスケジュールは、しながわ・目黒こどもスクールのウェブサイトでご確認ください。

ICT 教育の小学校受験
しながわ・目黒こどもスクール
© こどもスクール ltd.

おうちで、やろう。年中児版

Study at home. 小学校受験の家庭学習教材

常識：季節１

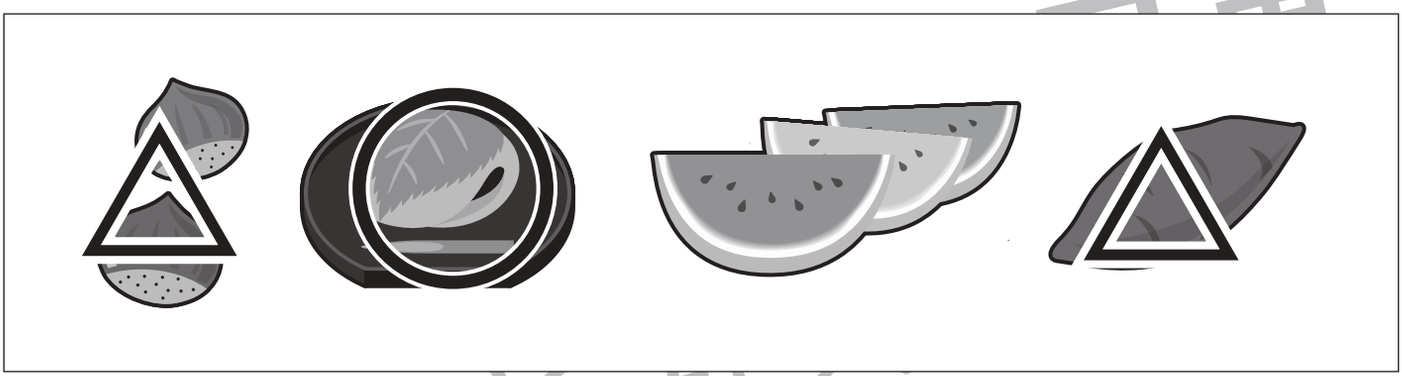

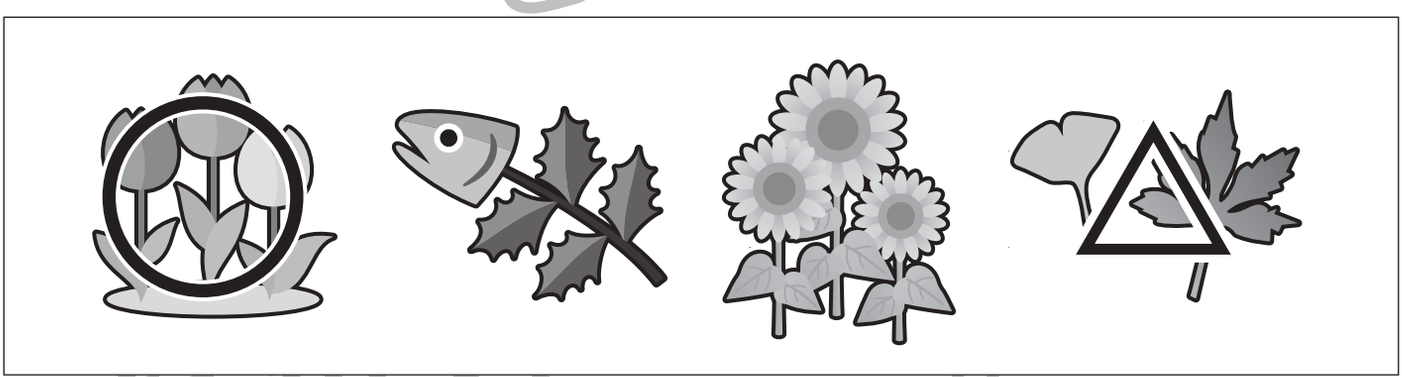

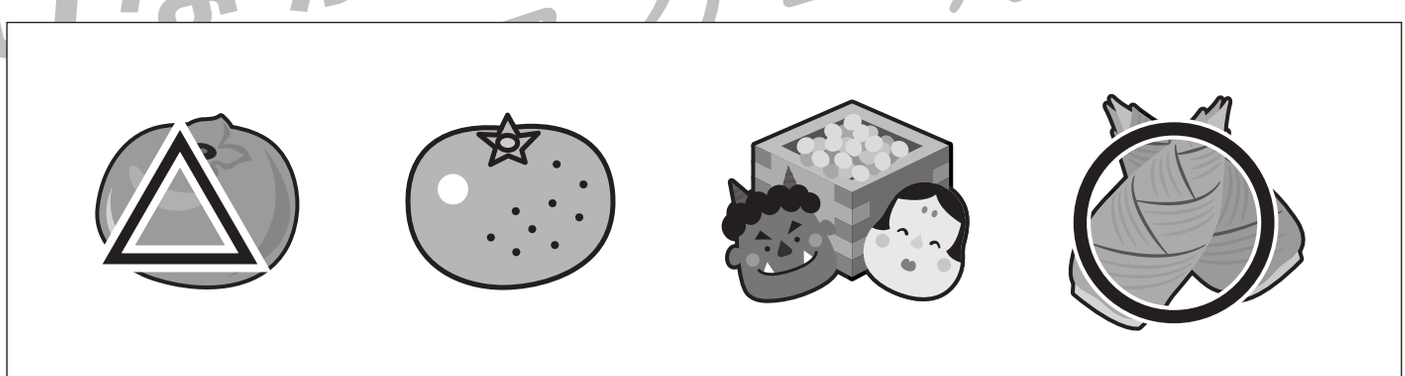

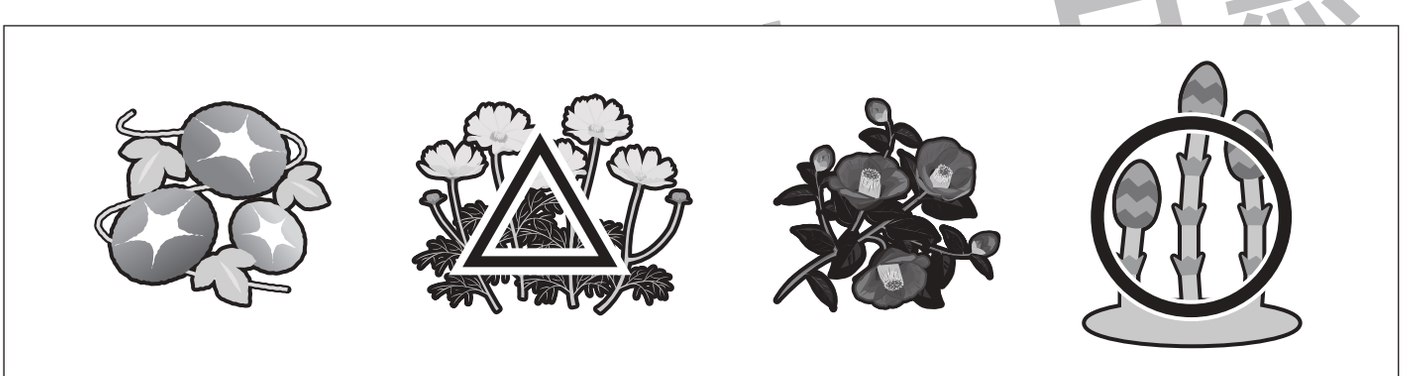

四角の中の絵で、春のものに〇、秋のものに△をつけます。

※１. このプリントは、しながわ・目黒こどもスクールのウェブサイトでダウンロードができます。無断複写・引用はご遠慮ください。
※２. このプリントを活用したオンライン授業のスケジュールは、しながわ・目黒こどもスクールのウェブサイトでご確認ください。

ICT 教育の小学校受験
しながわ・目黒こどもスクール
© こどもスクール ltd.