推理：なぞなぞ 12

①〜④のなぞなぞをといて、答えに○をつけましょう。
①のぞいてみると　じぶんが　うつるものは　なんでしょう。
②りょうてに　かまを　もっている　こんちゅうは　なんでしょう。
③おこると　おしりから　はりをだす　こんちゅうは　なんでしょう。
④いすはいすでも　からくて　おいしい　いすは　なんでしょう。

①

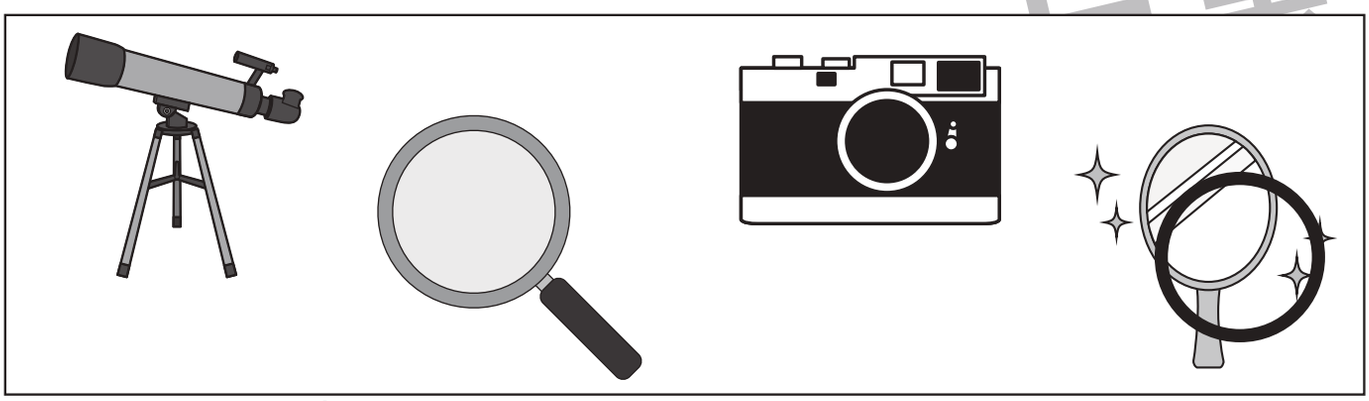

②

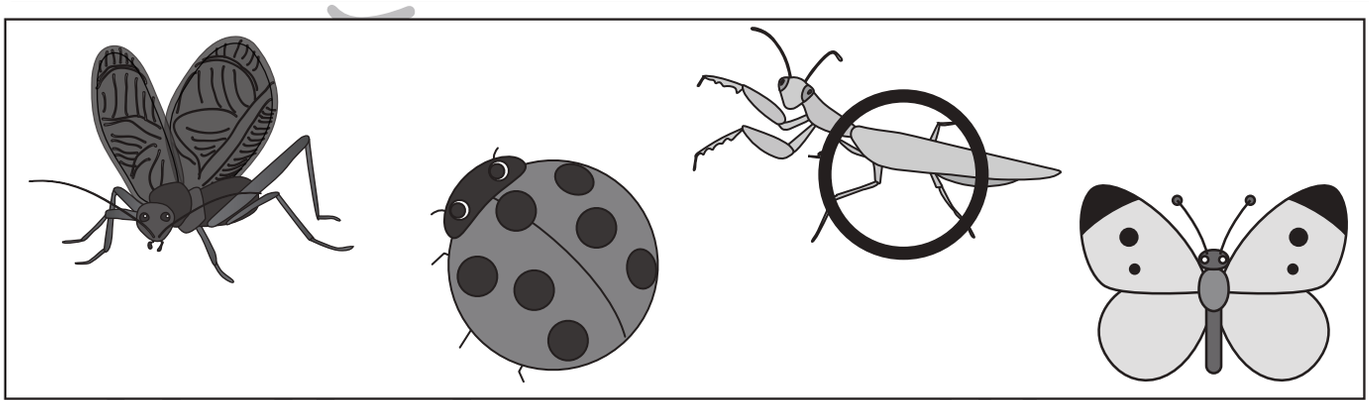

③

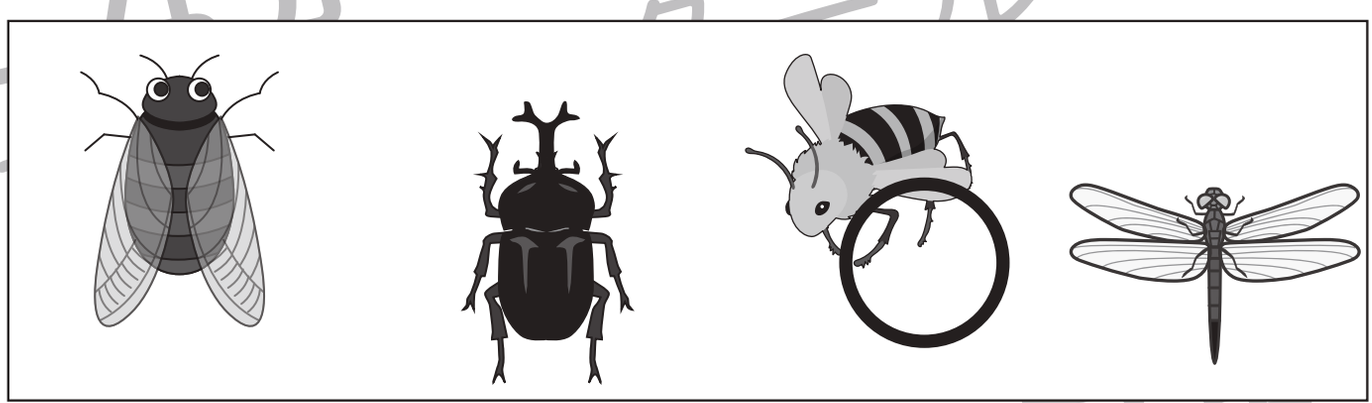

④

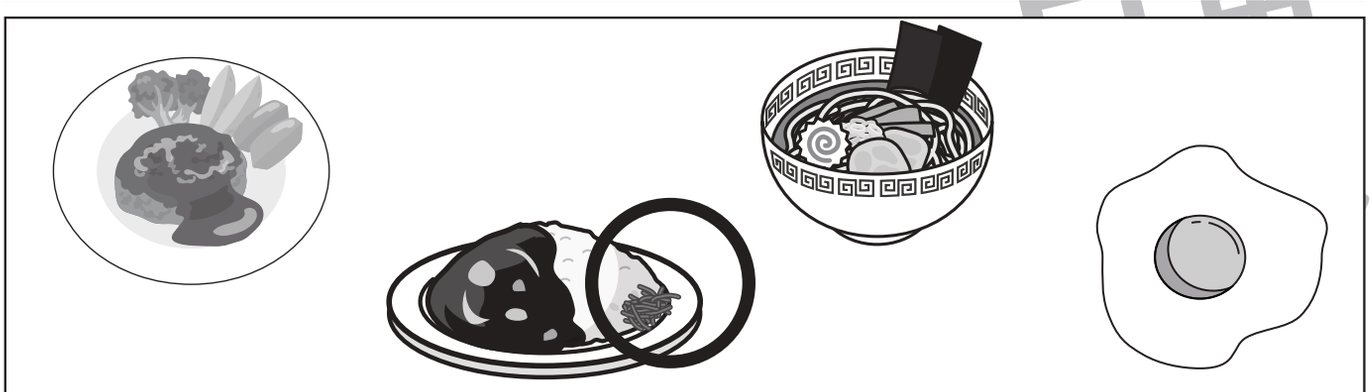

※1. このプリントは、しながわ・目黒こどもスクールのウェブサイトでダウンロードができます。無断複写・引用はご遠慮ください。
※2. このプリントを活用したオンライン授業のスケジュールは、しながわ・目黒こどもスクールのウェブサイトでご確認ください。
ICT 教育の小学校受験
しながわ・目黒こどもスクール
© こどもスクール ltd.

おうちで、やろう。年中児版

Study at home. 小学校受験の家庭学習教材

数量：分割４

左の四角の中のお寿司が一人分のお寿司です。真ん中の四角の中には何人分のお寿司がありますか。その数だけ、右の四角の中に〇をかきます。

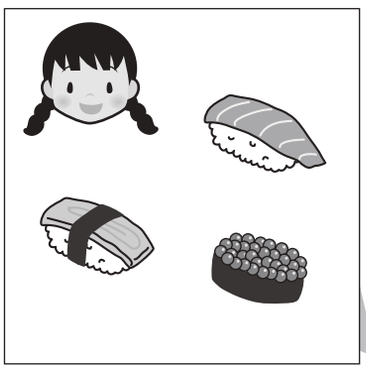

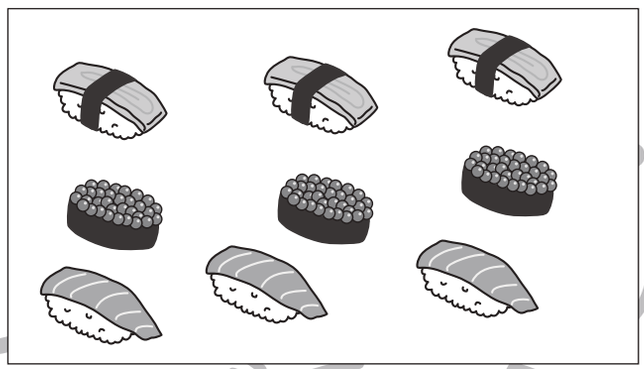

〇×3

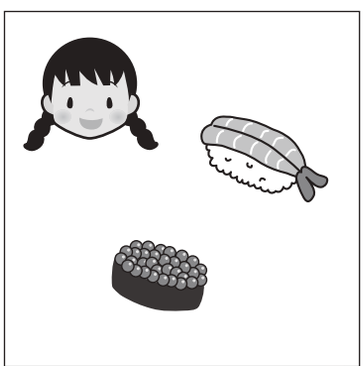

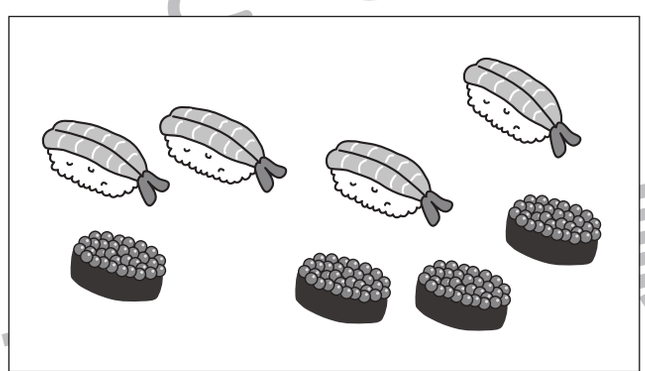

〇×４

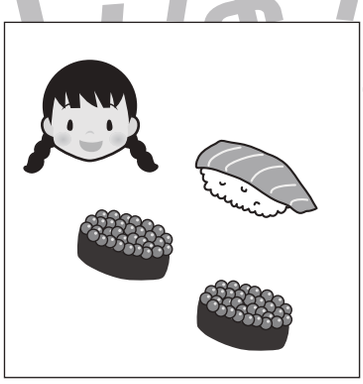

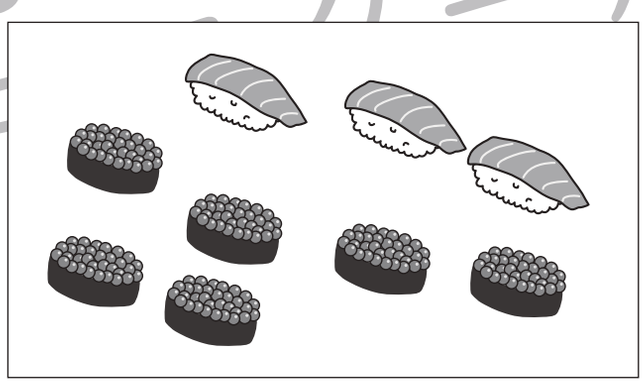

〇×3

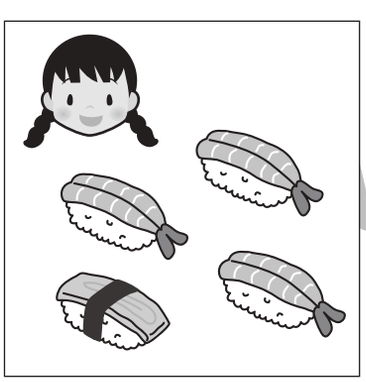

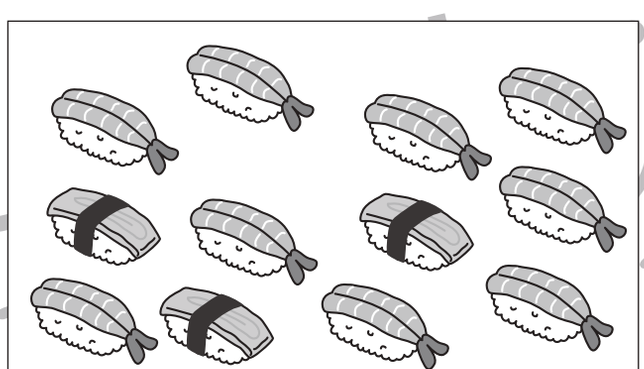

〇×3

※1. このプリントは、しながわ・目黒こどもスクールのウェブサイトでダウンロードができます。無断複写・引用はご遠慮ください。
※2. このプリントを活用したオンライン授業のスケジュールは、しながわ・目黒こどもスクールのウェブサイトでご確認ください。

ICT 教育の小学校受験
しながわ・目黒こどもスクール
© こどもスクール Ltd.

おうちで、やろう。年中児版

Study at home. 小学校受験の家庭学習教材

数量：同数 1

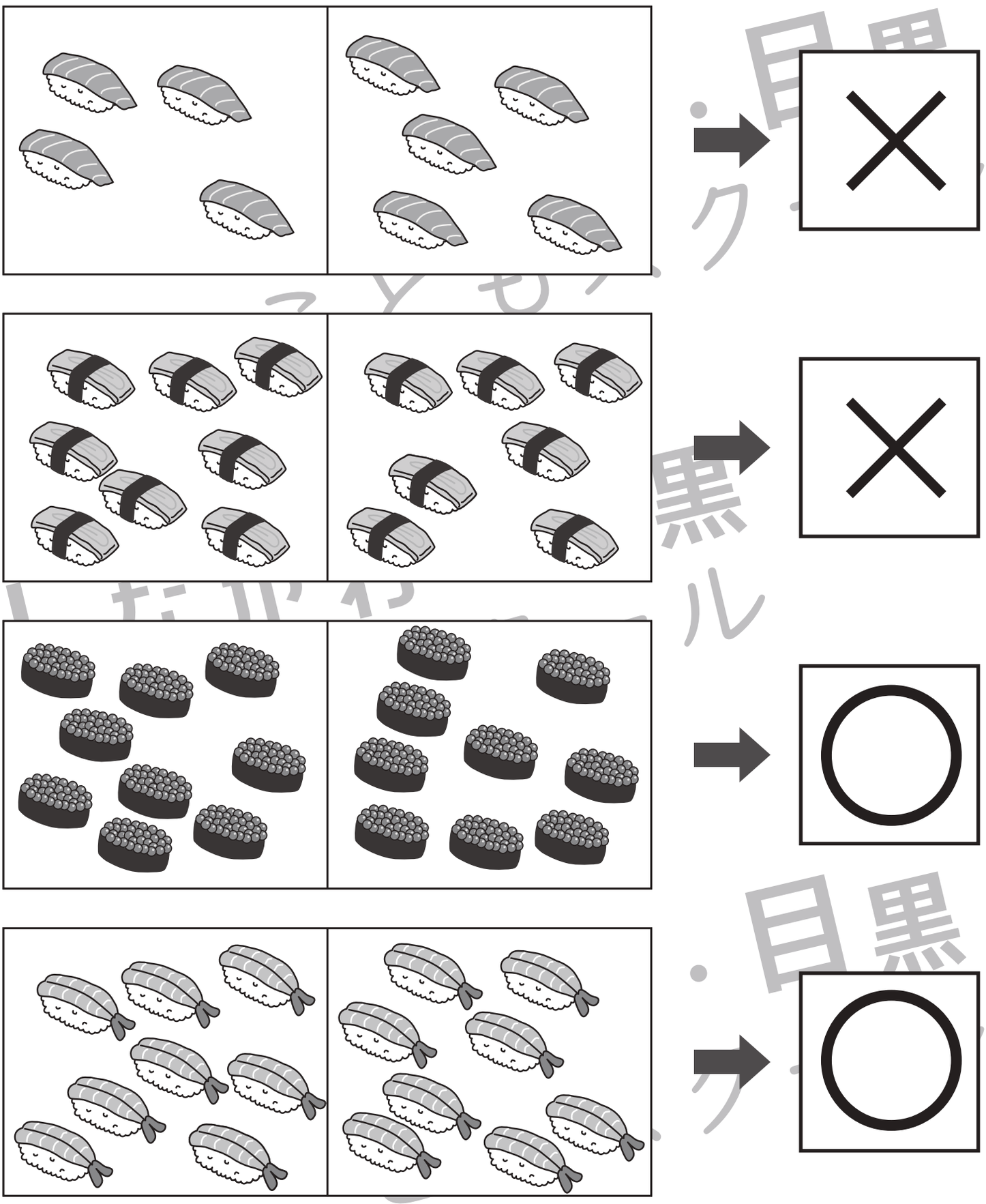

四角の中の絵が同じ数のときは○を、違う数のときは×を、一番右の四角にかきます。

※1. このプリントは、しながわ・目黒こどもスクールのウェブサイトでダウンロードができます。無断複写・引用はご遠慮ください。
※2. このプリントを活用したオンライン授業のスケジュールは、しながわ・目黒こどもスクールのウェブサイトでご確認ください。

ICT 教育の小学校受験
しながわ・目黒こどもスクール
© こどもスクール ltd.

おうちで、やろう。年中児版
Study at home. 小学校受験の家庭学習教材

推理：条件迷路４

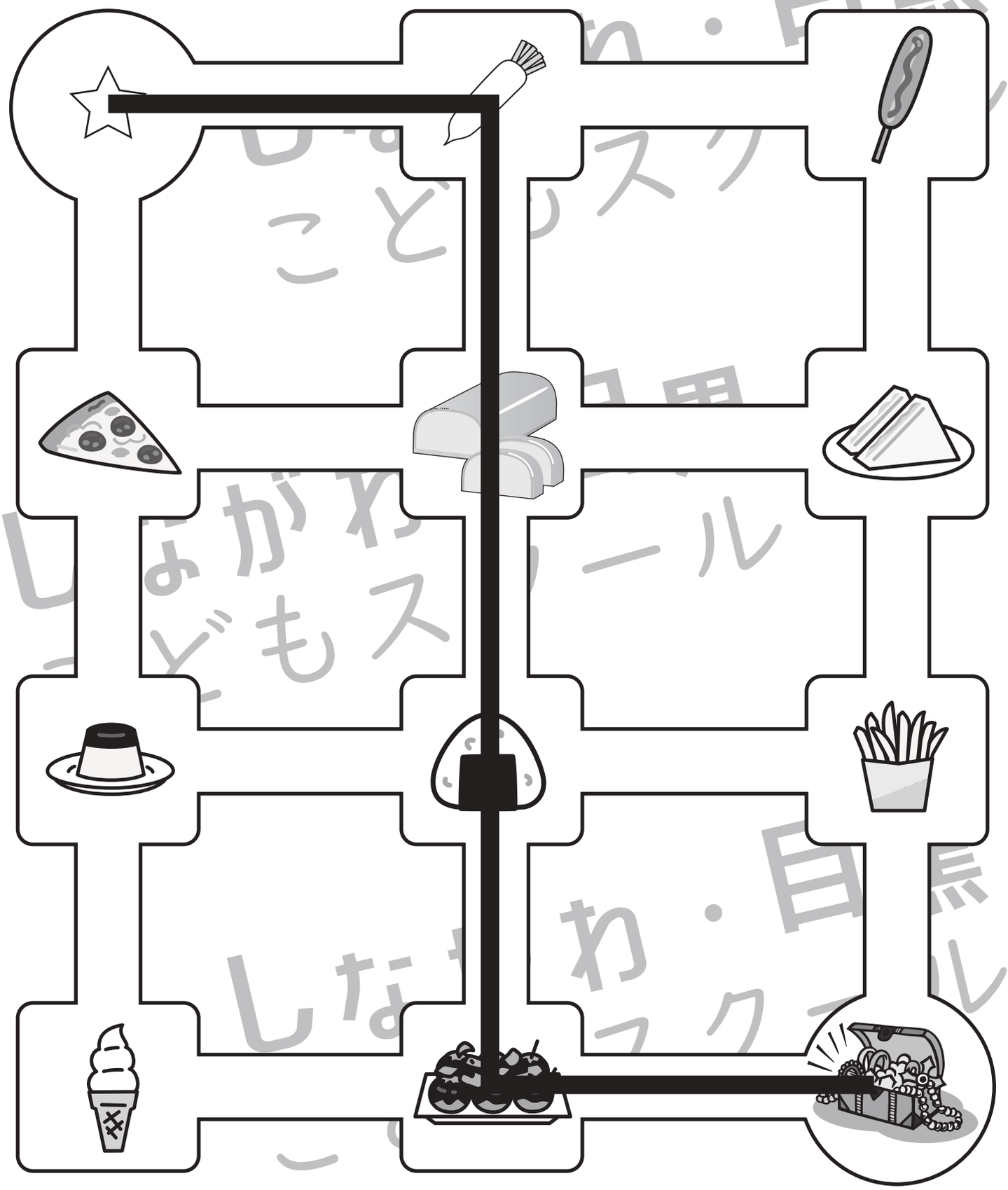

左上の☆から右下の宝箱まで4つの音のものを全て通って進みます。まずは指で進む道をなぞってから、線をひきましょう。

※1. このプリントは、しながわ・目黒こどもスクールのウェブサイトでダウンロードができます。無断複写・引用はご遠慮ください。
※2. このプリントを活用したオンライン授業のスケジュールは、しながわ・目黒こどもスクールのウェブサイトでご確認ください。

ICT 教育の小学校受験
しながわ・目黒こどもスクール
© こどもスクール Ltd.

おうちで、やろう。 年中児版 推理：まちがいさがし 12

Study at home. 小学校受験の家庭学習教材

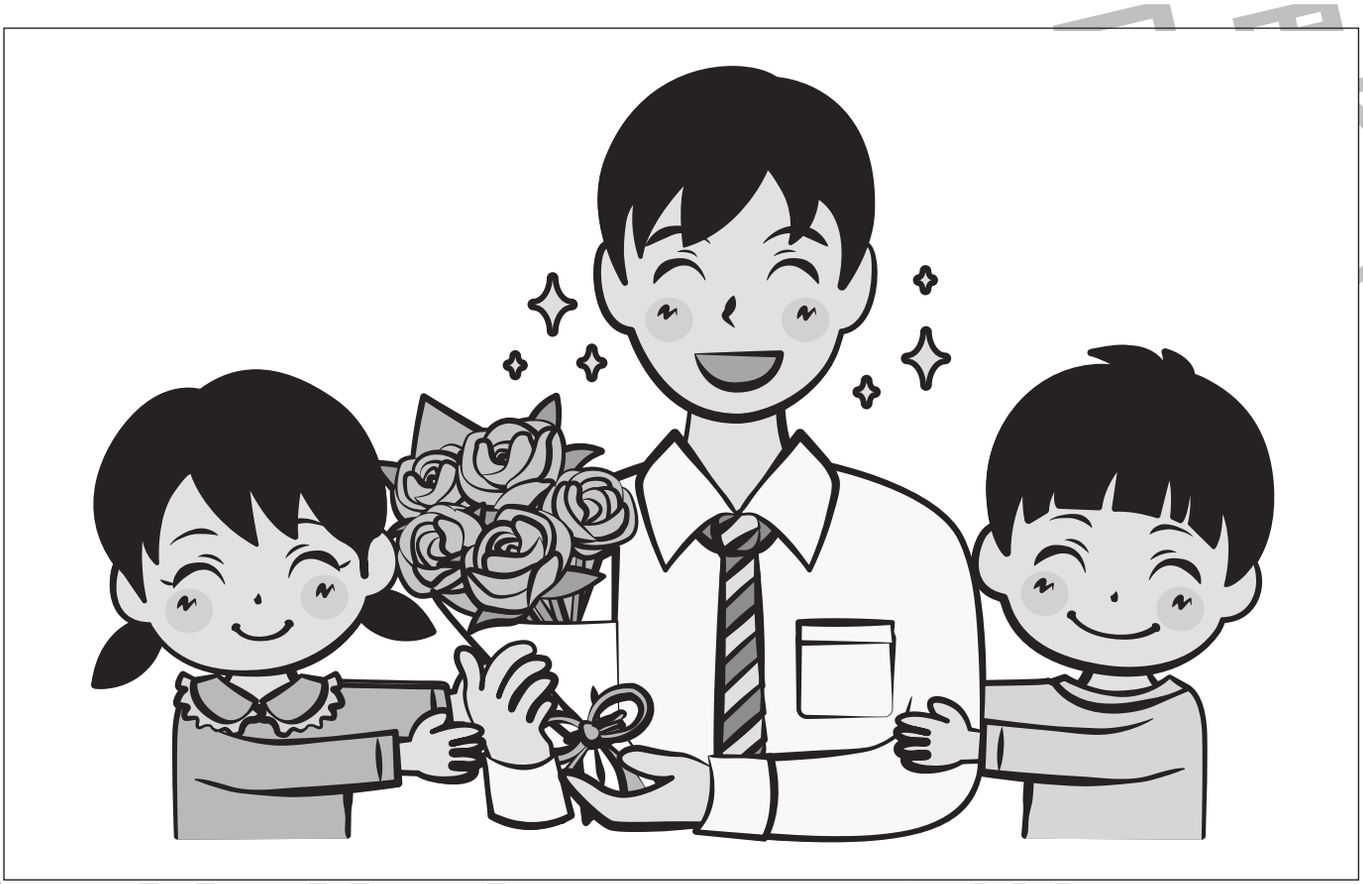

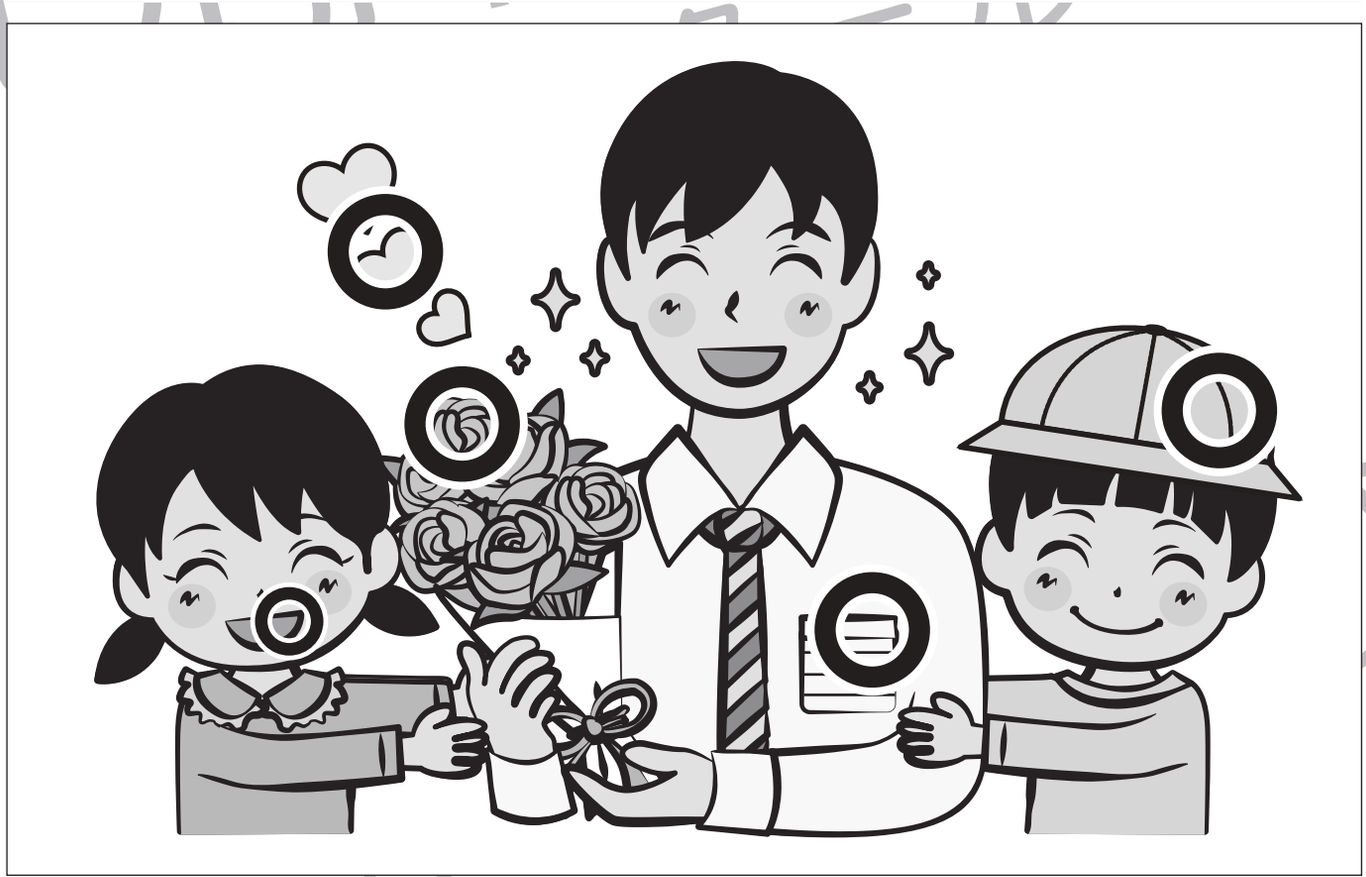

上下の絵を見比べて、変わっているところを５つ探します。見つけたら、下の絵の変わっている部分に丸をつけます。

ICT 教育の小学校受験
しながわ・目黒こどもスクール
© こどもスクール Ltd.

※1. このプリントは、しながわ・目黒こどもスクールのウェブサイトでダウンロードができます。無断複写・引用はご遠慮ください。
※2. このプリントを活用したオンライン授業のスケジュールは、しながわ・目黒こどもスクールのウェブサイトでご確認ください。