おうちで、やろう。
Study at home. 小学校受験の家庭学習教材

図形：同図形５

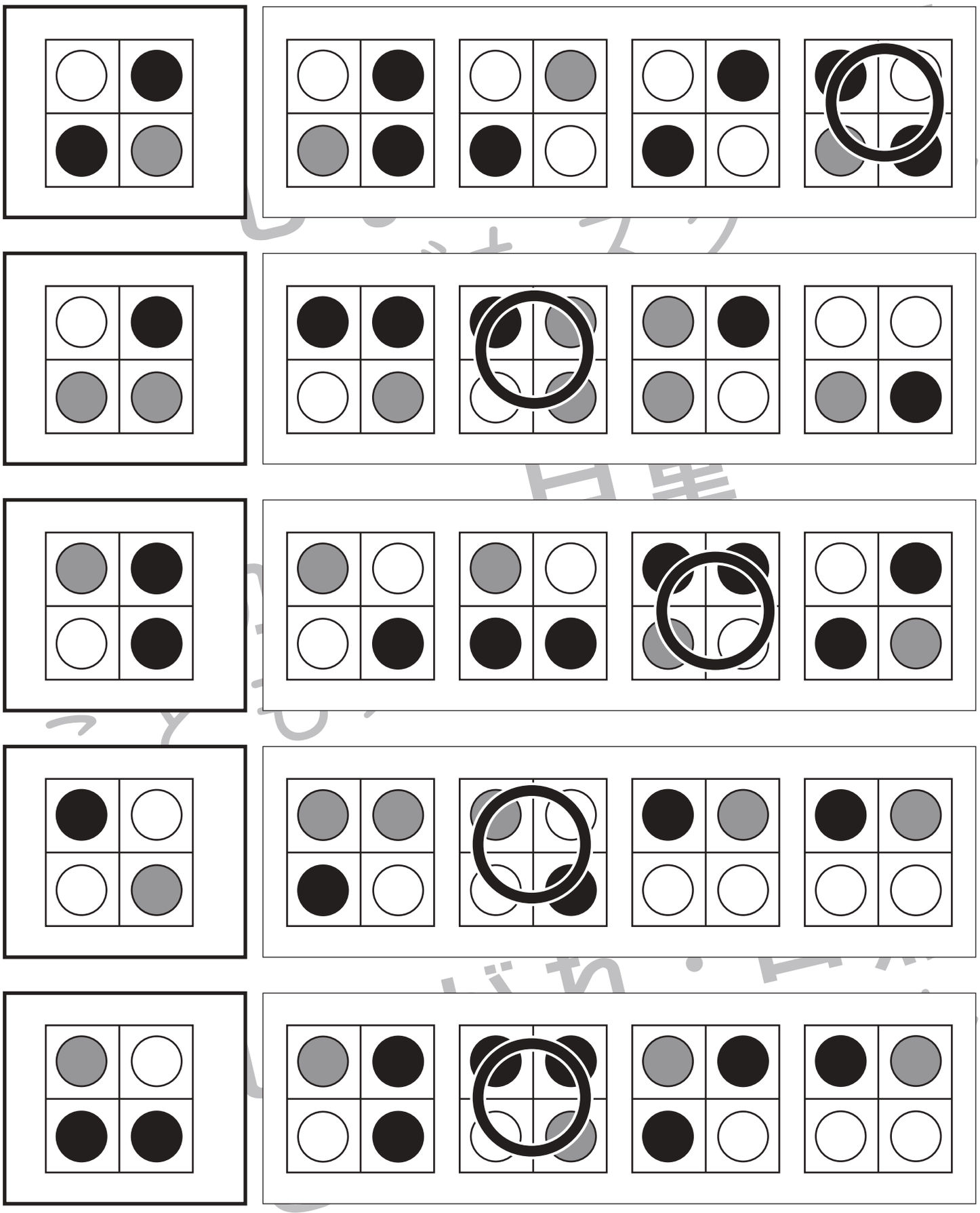

左の太い四角の中がお手本です。このお手本と同じ形を右の４つの中から見つけて〇をつけます。右の形は回っているものもあります。

※１. このプリントは、しながわ・目黒こどもスクールのウェブサイトでダウンロードができます。無断複写・引用はご遠慮ください。
※２. このプリントを活用したオンライン授業のスケジュールは、しながわ・目黒こどもスクールのウェブサイトでご確認ください。

ICT 教育の小学校受験
しながわ・目黒こどもスクール
© こどもスクール ltd.

図形：同図形６

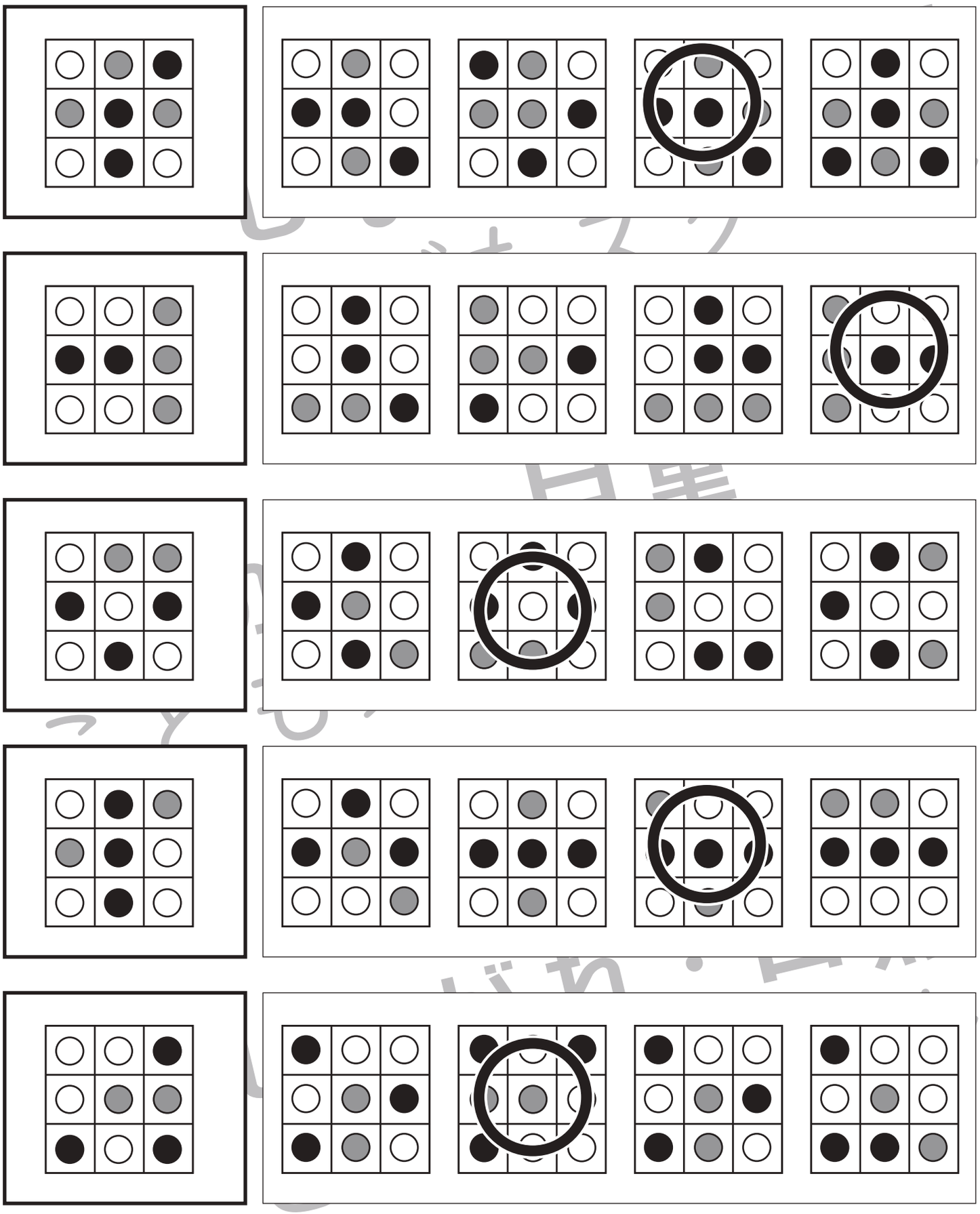

左の太い四角の中がお手本です。このお手本とそっくり同じ形を右の４つの中から見つけて〇をつけます。

※１. このプリントは、しながわ・目黒こどもスクールのウェブサイトでダウンロードができます。無断複写・引用はご遠慮ください。
※２. このプリントを活用したオンライン授業のスケジュールは、しながわ・目黒こどもスクールのウェブサイトでご確認ください。
ICT 教育の小学校受験
しながわ・目黒こどもスクール
© こどもスクール Ltd.

おうちで、やろう。
Study at home.

推理：ブラックボックス 12

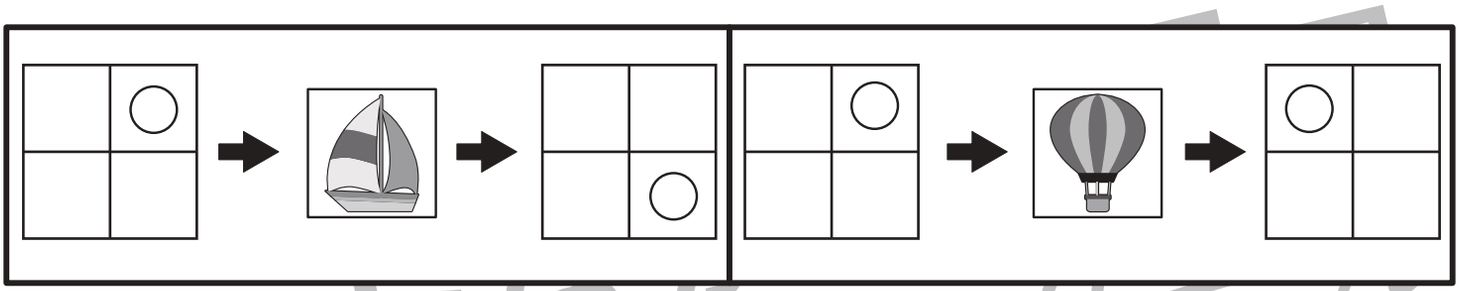

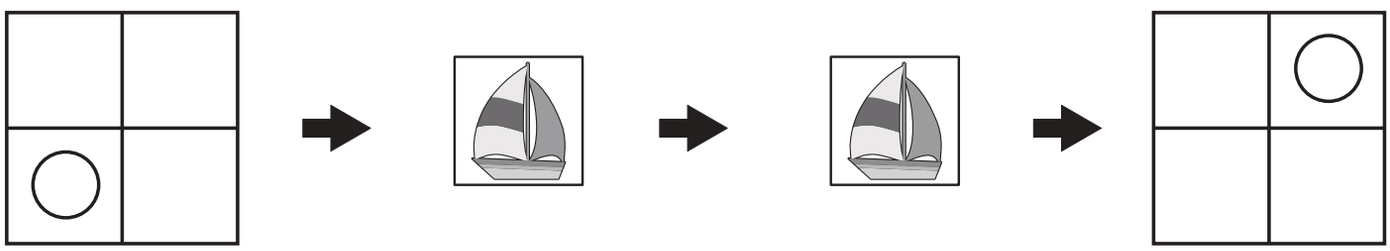

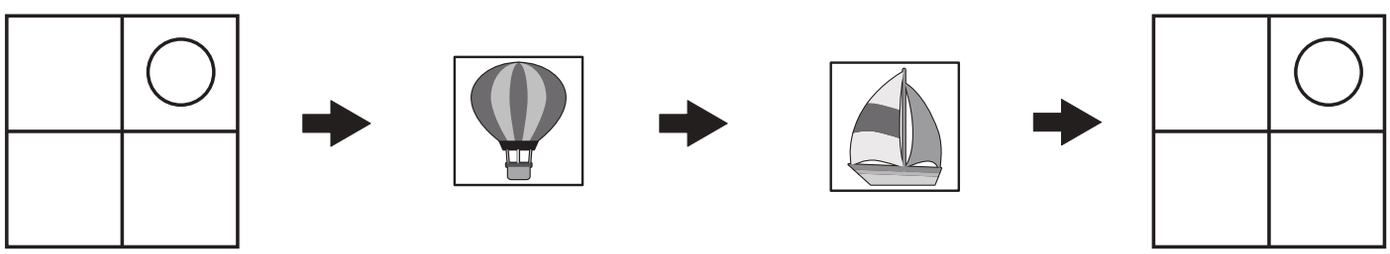

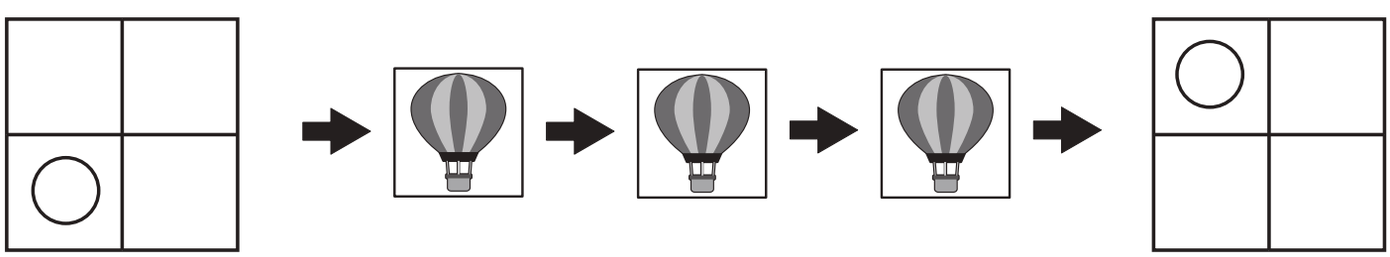

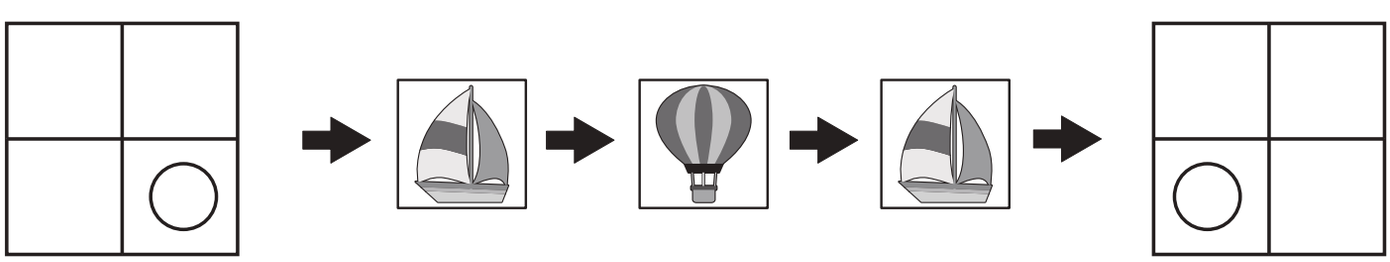

上の太い四角の中が約束です。乗り物の箱の中に左の四角を入れると〇がマスの中を回って移動し右の四角のようになって出てきます。
このお約束で左にある四角を矢印の順番に箱の中に入れいき、最後に出てきた四角の〇の位置を考えて、右の四角に〇をかきます。

※1. このプリントは、しながわ・目黒こどもスクールのウェブサイトでダウンロードができます。無断複写・引用はご遠慮ください。
※2. このプリントを活用したオンライン授業のスケジュールは、しながわ・目黒こどもスクールのウェブサイトでご確認ください。

ICT 教育の小学校受験
しながわ・目黒こどもスクール
© こどもスクール ltd.

おうちで、やろう。
Study at home.

推理：ブラックボックス 13

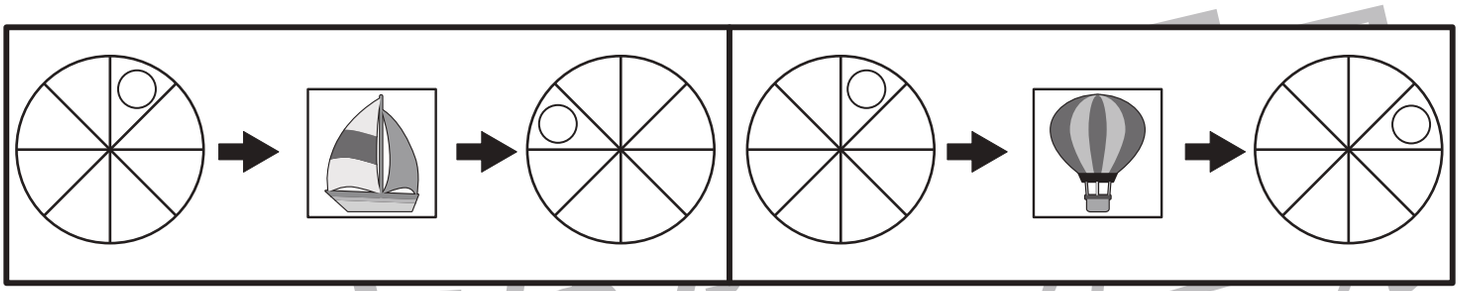

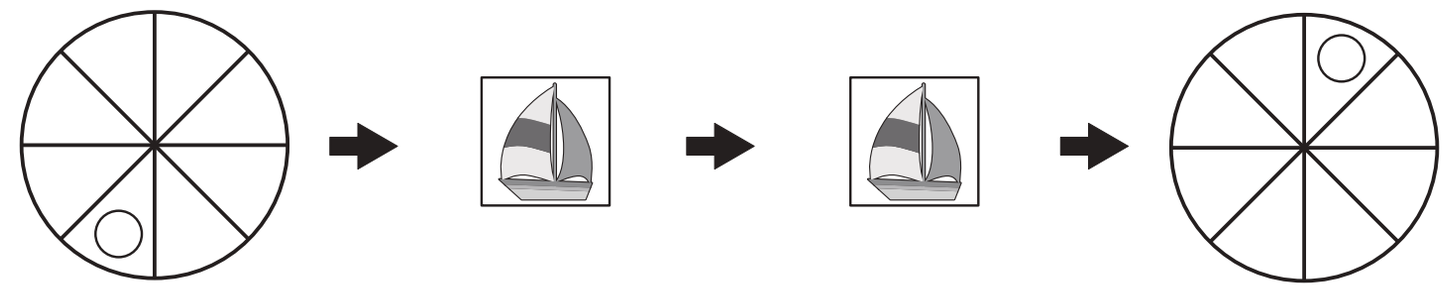

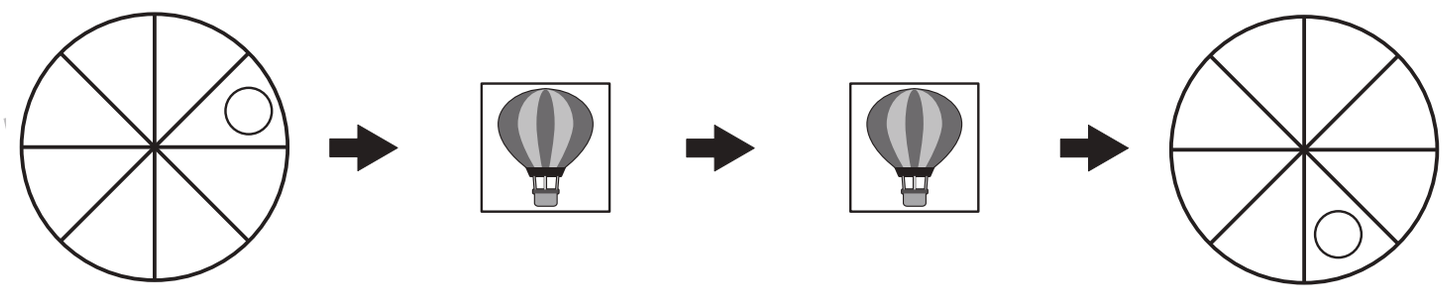

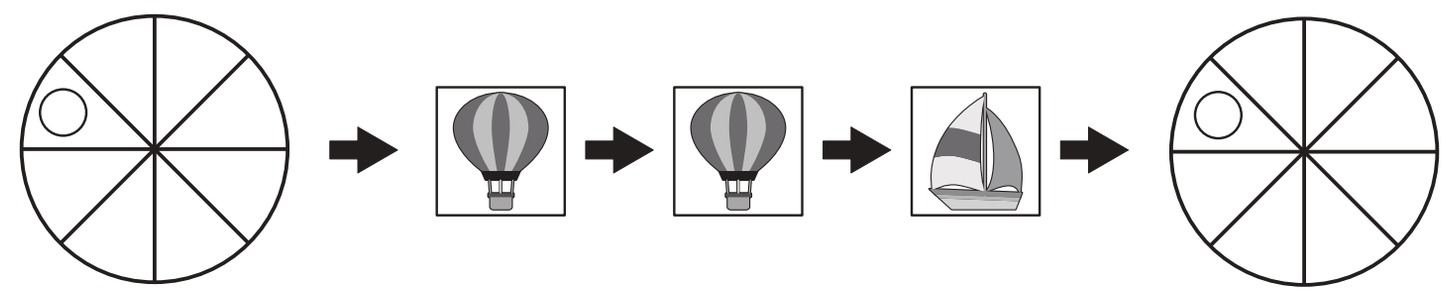

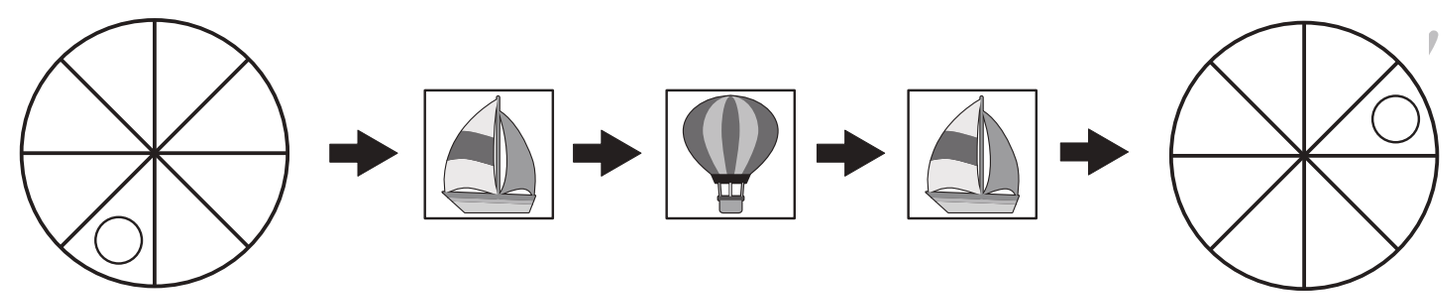

上の太い四角の中が約束です。乗り物の箱の中に左の丸を入れると○がマスの中を回って移動し右のようになって出てきます。このお約束で左にある丸を矢印の順番に箱の中に入れいき、最後に出てきた○の位置を考えて、右の場所に○をかきます。

※1. このプリントは、しながわ・目黒こどもスクールのウェブサイトでダウンロードができます。無断複写・引用はご遠慮ください。
※2. このプリントを活用したオンライン授業のスケジュールは、しながわ・目黒こどもスクールのウェブサイトでご確認ください。

ICT 教育の小学校受験
しながわ・目黒こどもスクール
© こどもスクール ltd.

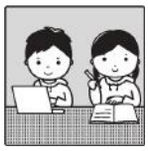

おうちで、やろう。

Study at home.

推理：ブラックボックス 14

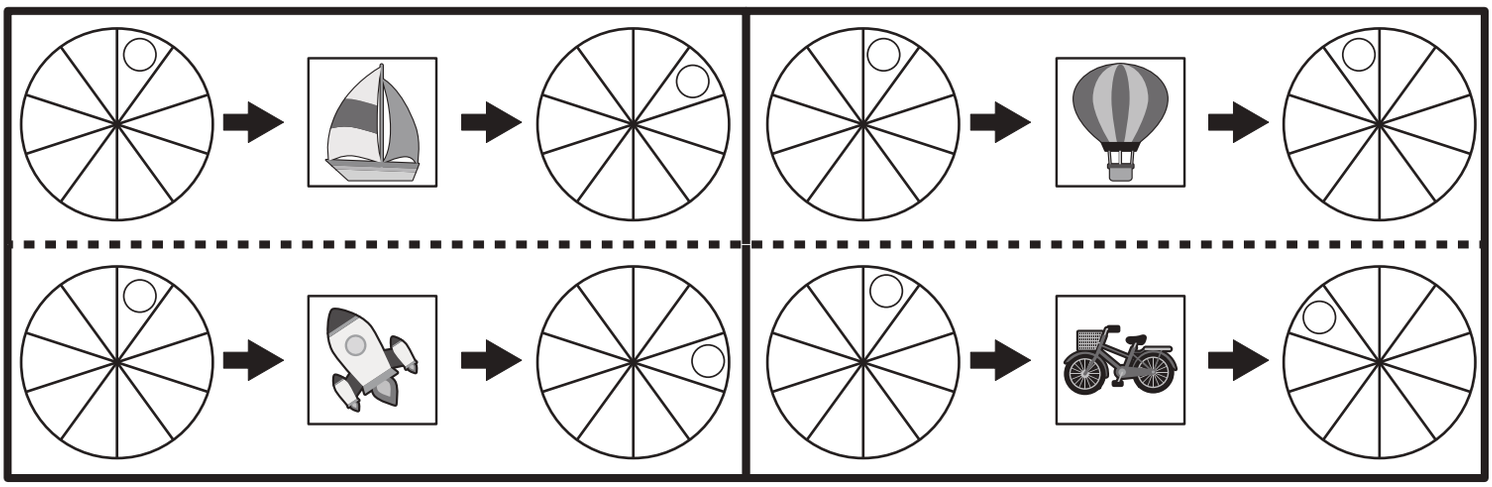

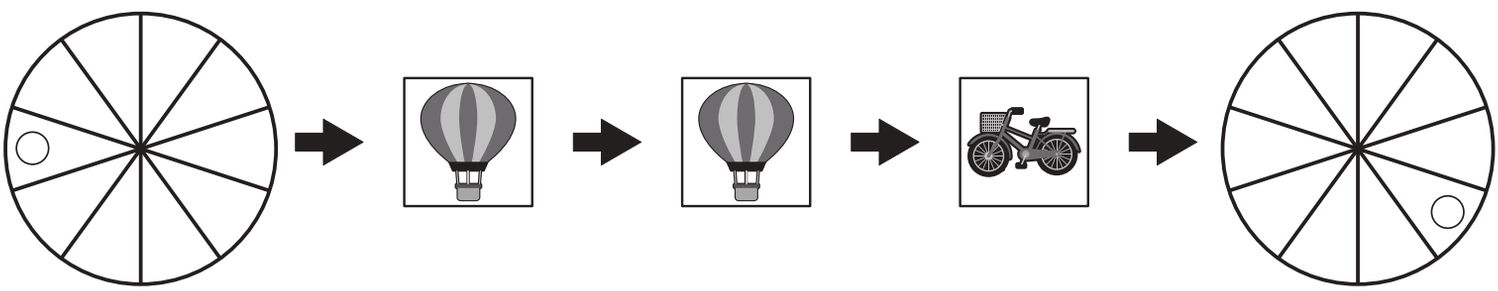

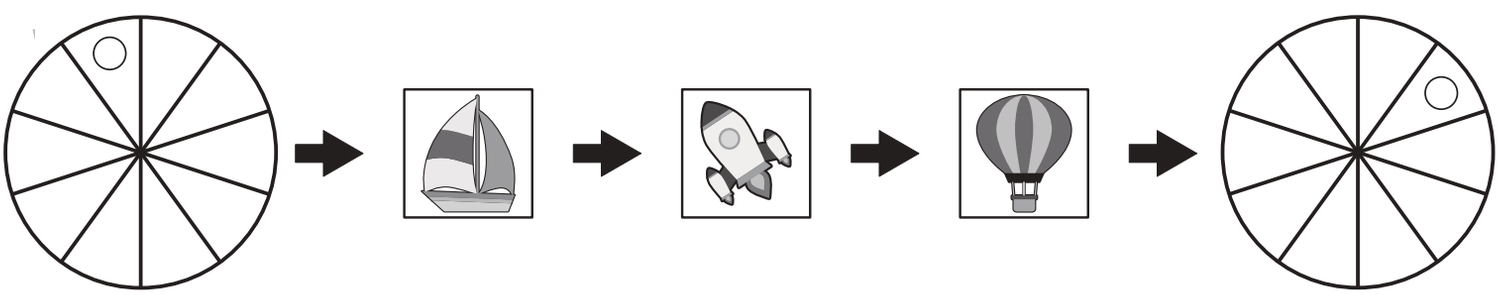

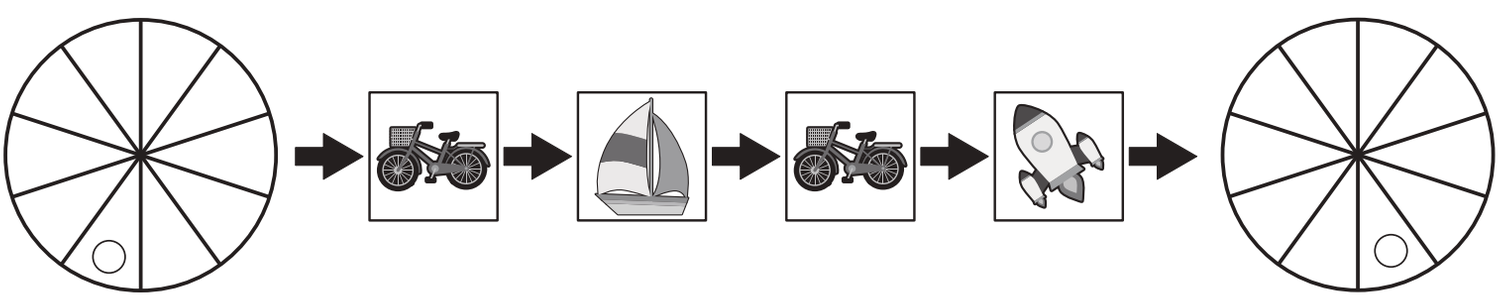

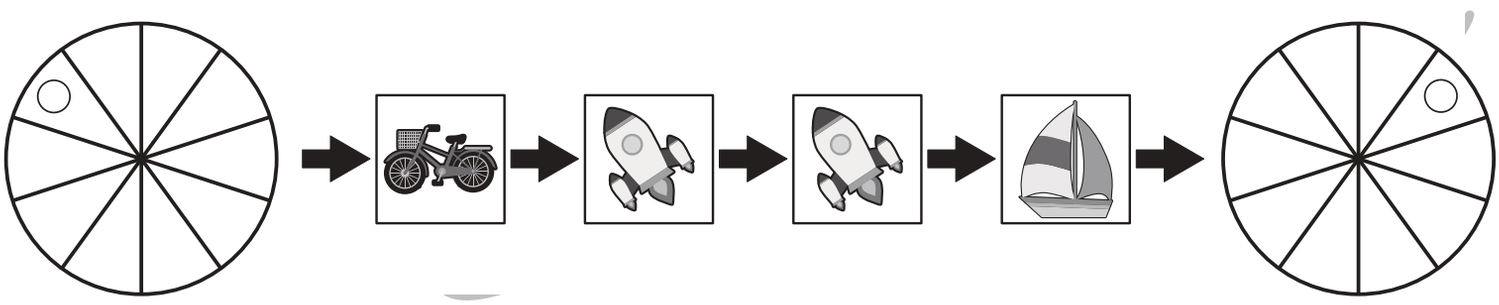

上の太い四角の中が約束です。乗り物の箱の中に左の丸を入れると〇がマスの中を回って移動し右のようになって出てきます。このお約束で左にある丸を矢印の順番に箱の中に入れいき、最後に出てきた〇の位置を考えて、右の場所に〇をかきます。

※1. このプリントは、しながわ・目黒こどもスクールのウェブサイトでダウンロードができます。無断複写・引用はご遠慮ください。
※2. このプリントを活用したオンライン授業のスケジュールは、しながわ・目黒こどもスクールのウェブサイトでご確認ください。

ICT 教育の小学校受験
しながわ・目黒こどもスクール
© こどもスクール ltd.

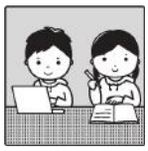

おうちで、やろう。

Study at home. 小学校受験の家庭学習教材

数量：ならびかた１

四角の中の絵の並び方を考えます。黒い矢印のついている方が前、白い矢印は後ろです。それぞれお話のとおりに答えをつけましょう。

①. 前から４番目の絵に〇をつけましょう。
②. 前から３番目の絵に〇をつけましょう。
③. 前から４番目と５番目の絵を〇で囲みましょう。
④. 後ろから３番目から５番目までの絵を〇で囲みましょう。
⑤. いちばん前から５番目までの絵を〇で囲みましょう。

①

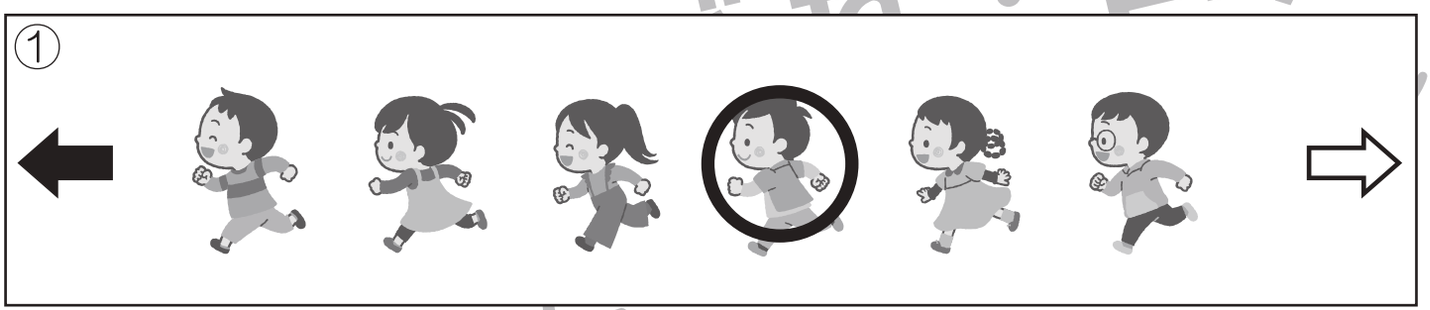

②

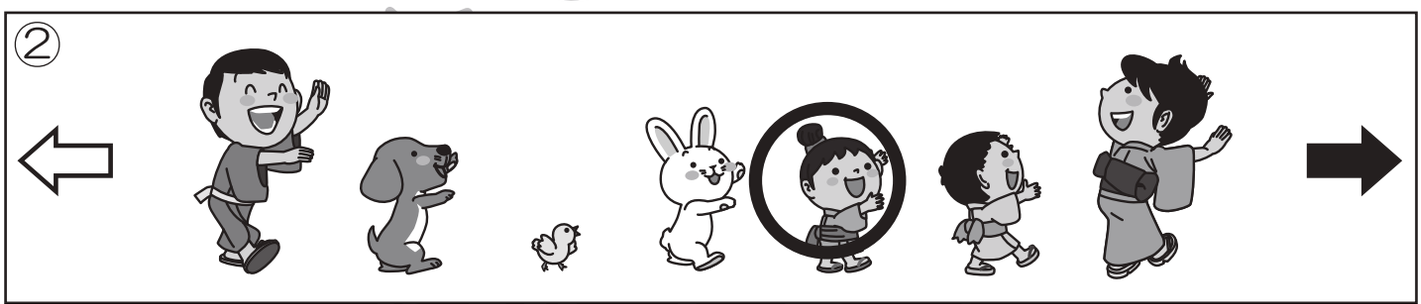

③

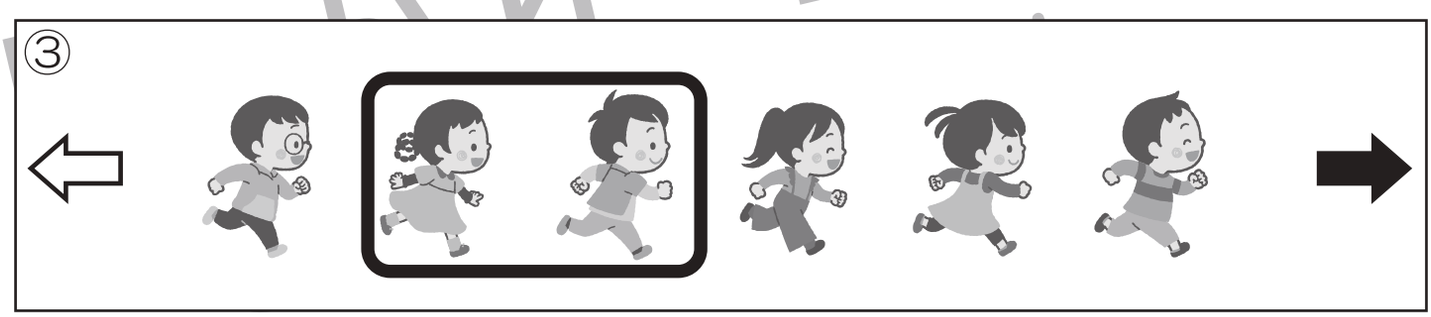

④

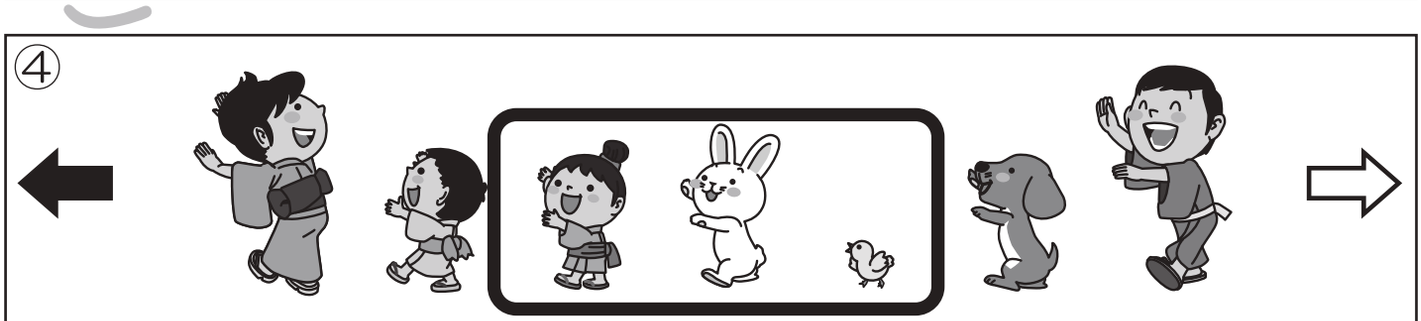

⑤

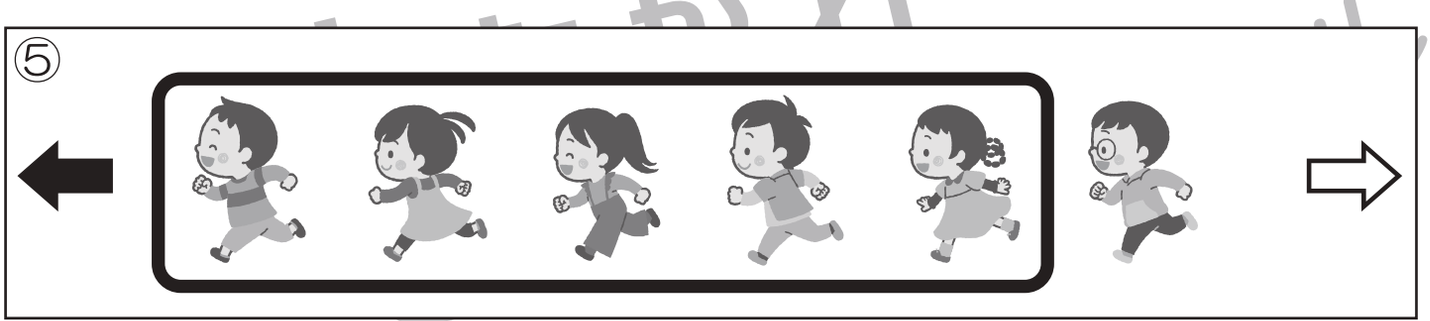

※1. このプリントは、しながわ・目黒こどもスクールのウェブサイトでダウンロードができます。無断複写・引用はご遠慮ください。
※2. このプリントを活用したオンライン授業のスケジュールは、しながわ・目黒こどもスクールのウェブサイトでご確認ください。

ICT 教育の小学校受験
しながわ・目黒こどもスクール
© こどもスクール ltd.

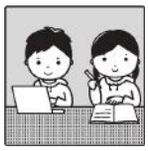

おうちで、やろう。

Study at home. 小学校受験の家庭学習教材

数量：ならびかた２

四角の中の絵の並び方を考えます。黒い矢印のついている方が前、白い矢印は後ろです。それぞれお話のとおりに答えをつけましょう。

①. 先頭の絵に〇を、一番後ろの絵に△つけましょう。
②. 後ろから４番目の絵に〇を、前から４番目の絵に△をつけましょう。
③. 上の段の前から３番目の絵に〇を、下の段の後ろから３番目の絵に△をつけましょう。
④. 上の段の真ん中の絵に〇を、下の段の前からも後ろからも同じ数の絵に△をつけましょう。
⑤. 前から 10 番目の絵に〇を、後ろから９番目の絵に△をつけましょう。

①

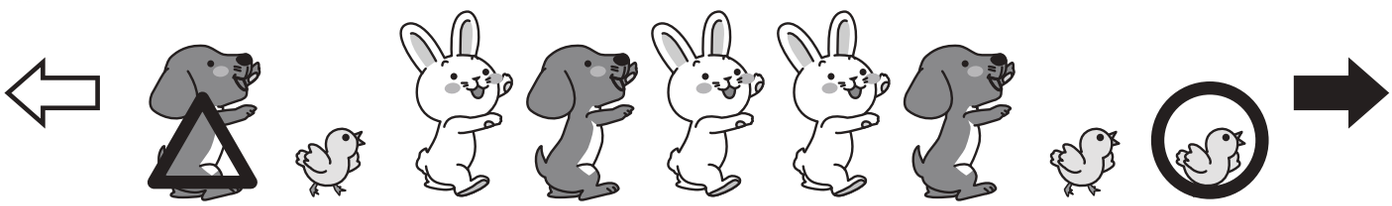

②

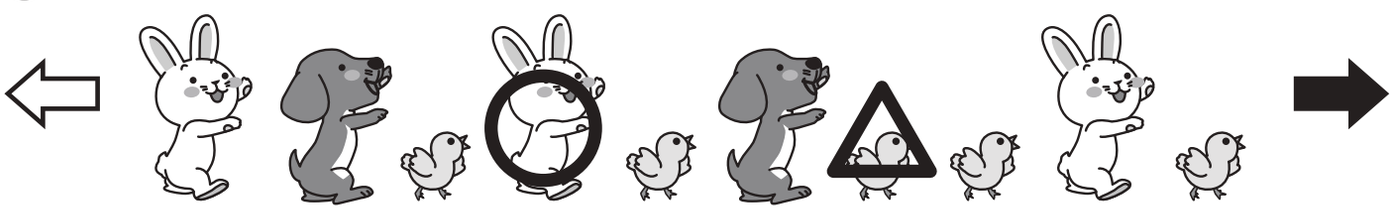

③

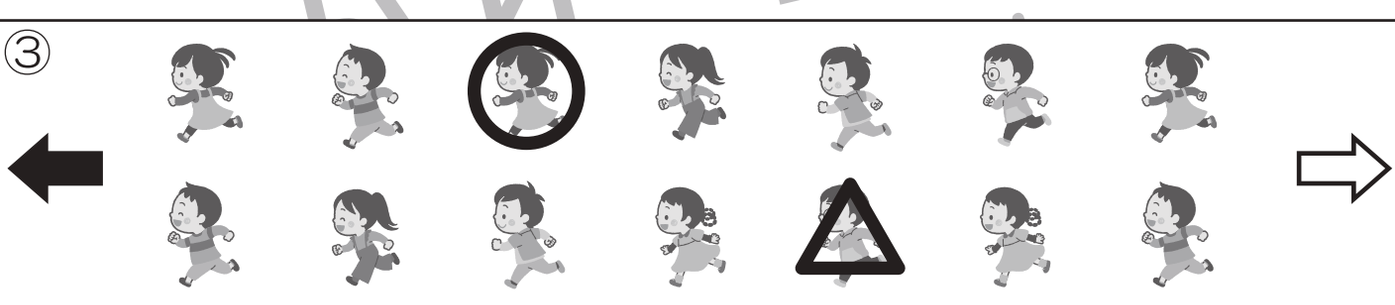

④

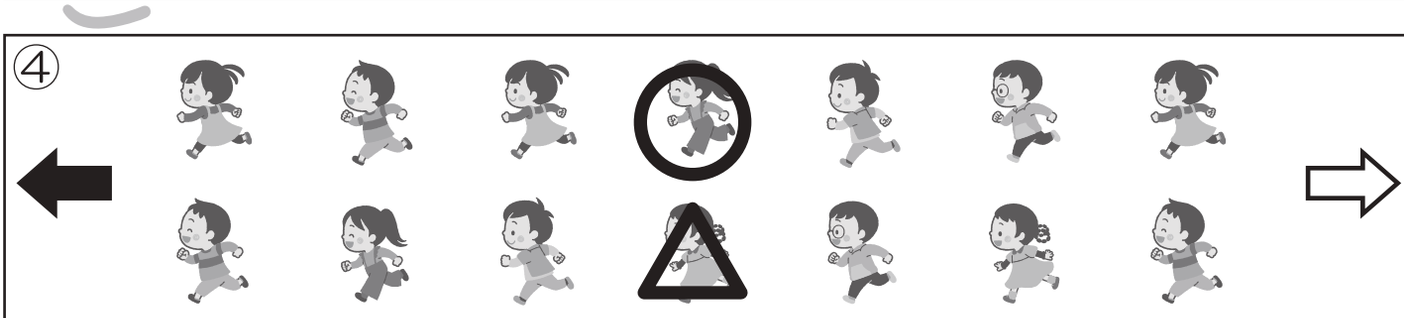

⑤

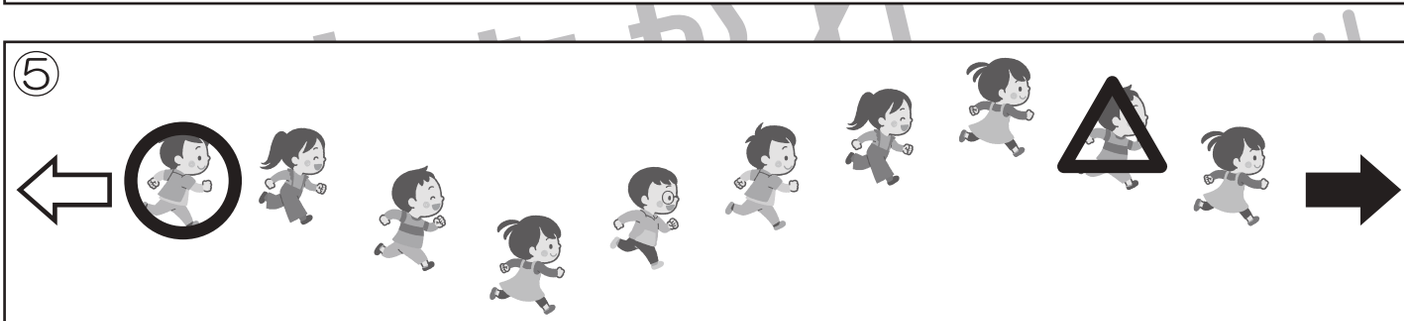

※1. このプリントは、しながわ・目黒こどもスクールのウェブサイトでダウンロードができます。無断複写・引用はご遠慮ください。
※2. このプリントを活用したオンライン授業のスケジュールは、しながわ・目黒こどもスクールのウェブサイトでご確認ください。

ICT 教育の小学校受験
しながわ・目黒こどもスクール
© こどもスクール ltd.

おうちで、やろう。

Study at home. 小学校受験の家庭学習教材

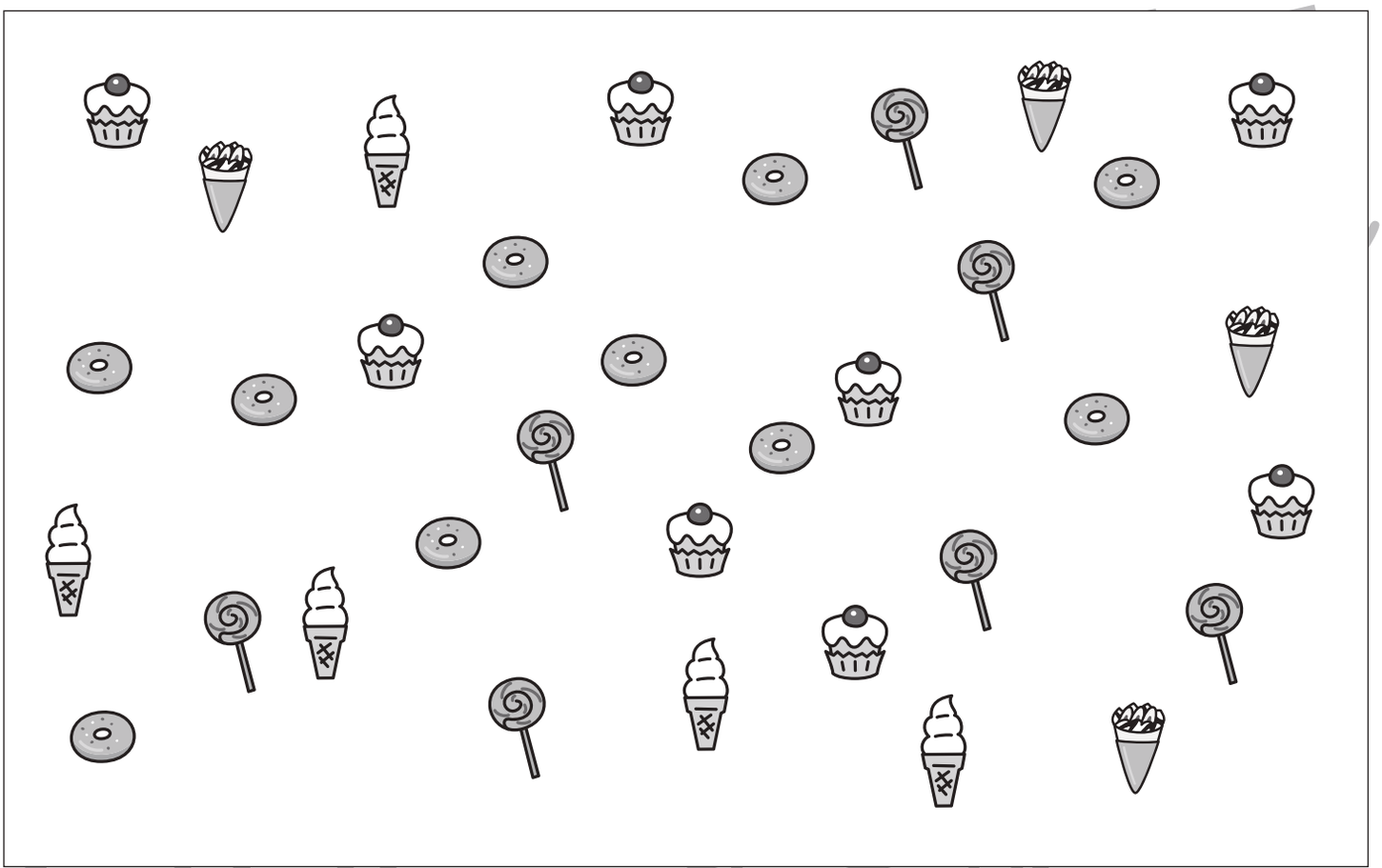

数量：加減 17

上の四角の中の絵の数をかぞえて、その数より２つ多い数だけ下の四角の同じ絵の右に〇をかきます。

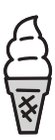	〇× 7
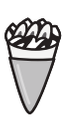	〇× 6
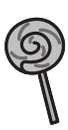	〇× 9
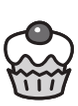	〇×10
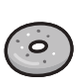	〇×12

※1. このプリントは、しながわ・目黒こどもスクールのウェブサイトでダウンロードができます。無断複写・引用はご遠慮ください。
※2. このプリントを活用したオンライン授業のスケジュールは、しながわ・目黒こどもスクールのウェブサイトでご確認ください。

ICT 教育の小学校受験
しながわ・目黒こどもスクール
© こどもスクール ltd.

数量：加減 18

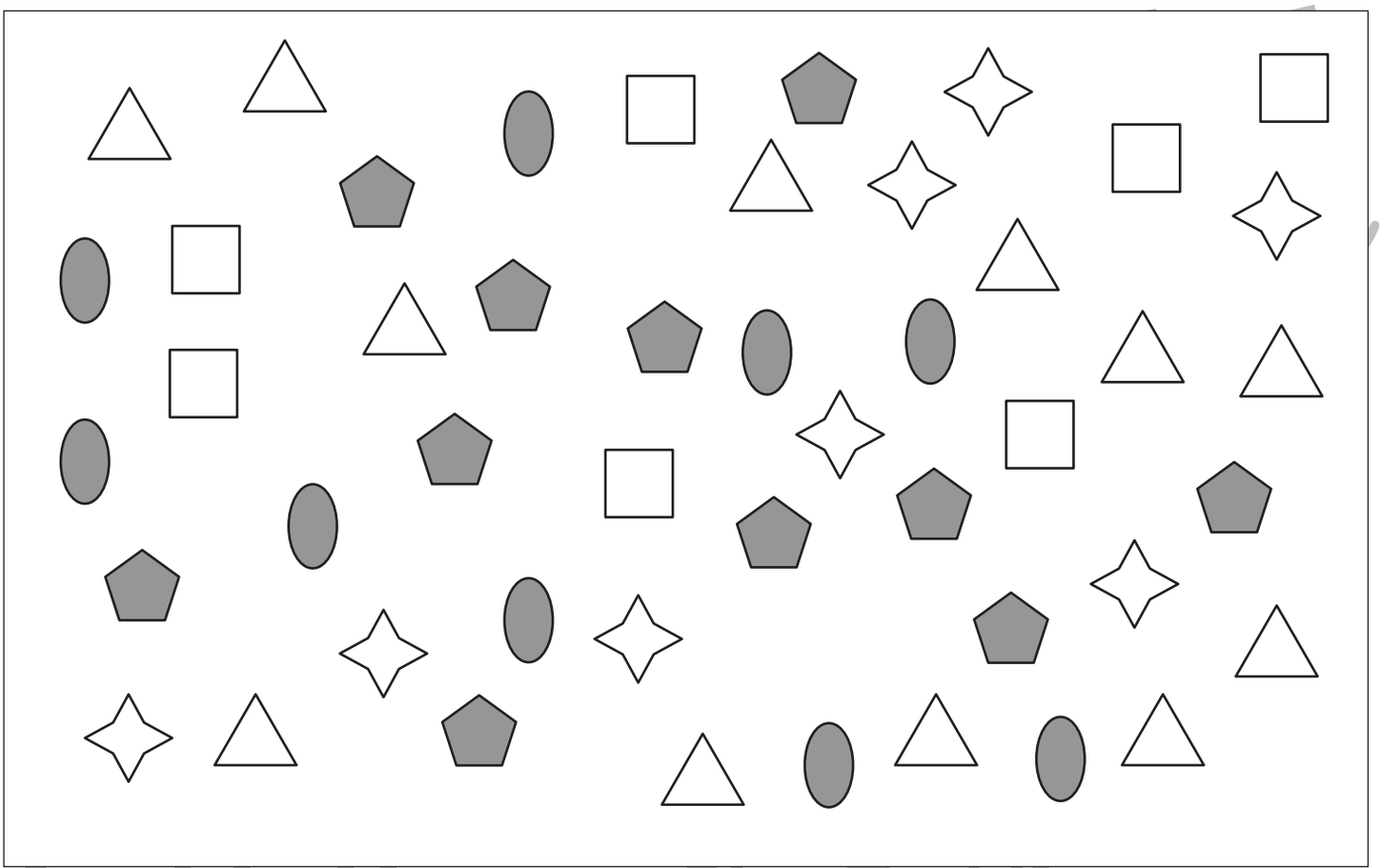

上の四角の中の絵の数をかぞえて、その数より２つ少ない数だけ下の四角の同じ絵の右に〇をかきます。

□	〇× 5
●	〇× 7
✧	〇× 6
⬟	〇× 9
△	〇×10

※1. このプリントは、しながわ・目黒こどもスクールのウェブサイトでダウンロードができます。無断複写・引用はご遠慮ください。
※2. このプリントを活用したオンライン授業のスケジュールは、しながわ・目黒こどもスクールのウェブサイトでご確認ください。
ICT 教育の小学校受験
しながわ・目黒こどもスクール
© こどもスクール ltd.