おうちで、やろう。新年長児版

Study at home. 小学校受験の家庭学習教材

処理能力：置き換え４

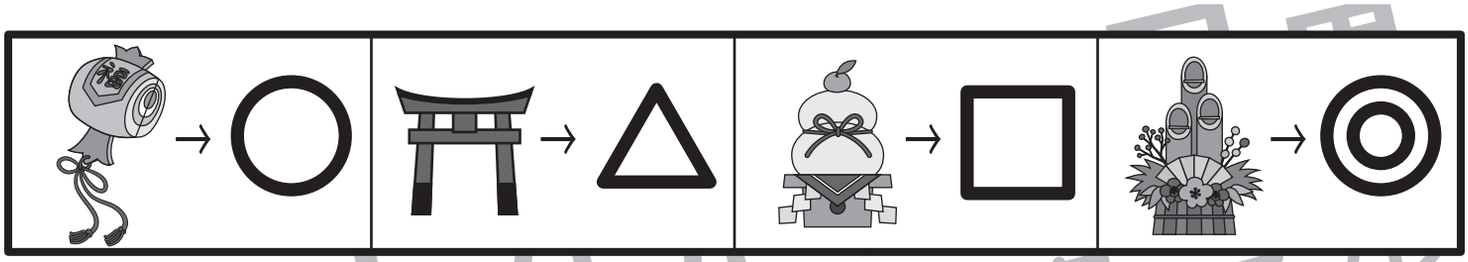

上の太枠の約束のとおり、絵を矢印の先の記号に変身させます。上のマスにある絵の場所をよく考えて、下のマスに変身させた記号を書きましょう。

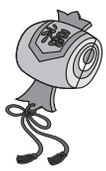	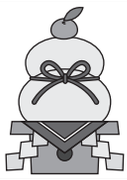	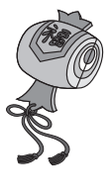	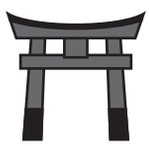	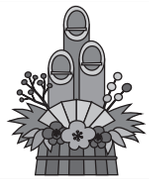
	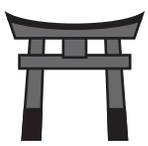		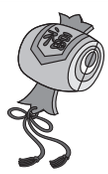	
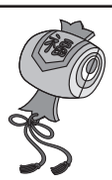	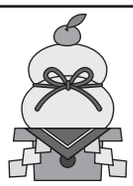	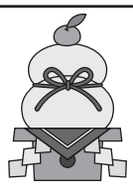		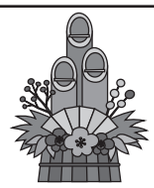
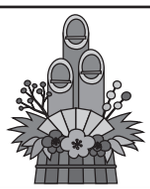	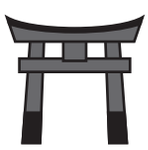		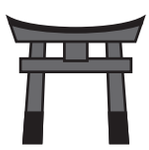	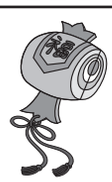

※1. このプリントは、しながわ・目黒こどもスクールのウェブサイトでダウンロードができます。無断複写・引用はご遠慮ください。
※2. このプリントを活用したオンライン授業のスケジュールは、しながわ・目黒こどもスクールのウェブサイトでご確認ください。

ICT 教育の小学校受験
しながわ・目黒こどもスクール
© こどもスクール Ltd.

おうちで、やろう。新年長児版

Study at home. 小学校受験の家庭学習教材

処理能力：抹消２

上の太い四角の中がお手本です。下のマスに絵がたくさん並んでいます。この中でお手本の絵と同じ絵に〇をつけます。ただし、進む方向は左上のベルからはじめて右へ進み、右端まできたら２段目の左から右へと順番に進みます。
※お手本の点線をなぞってから先に進みましょう。

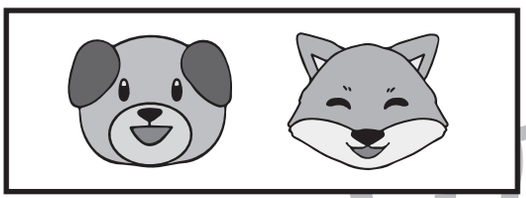

しながわ・目黒こどもスクール

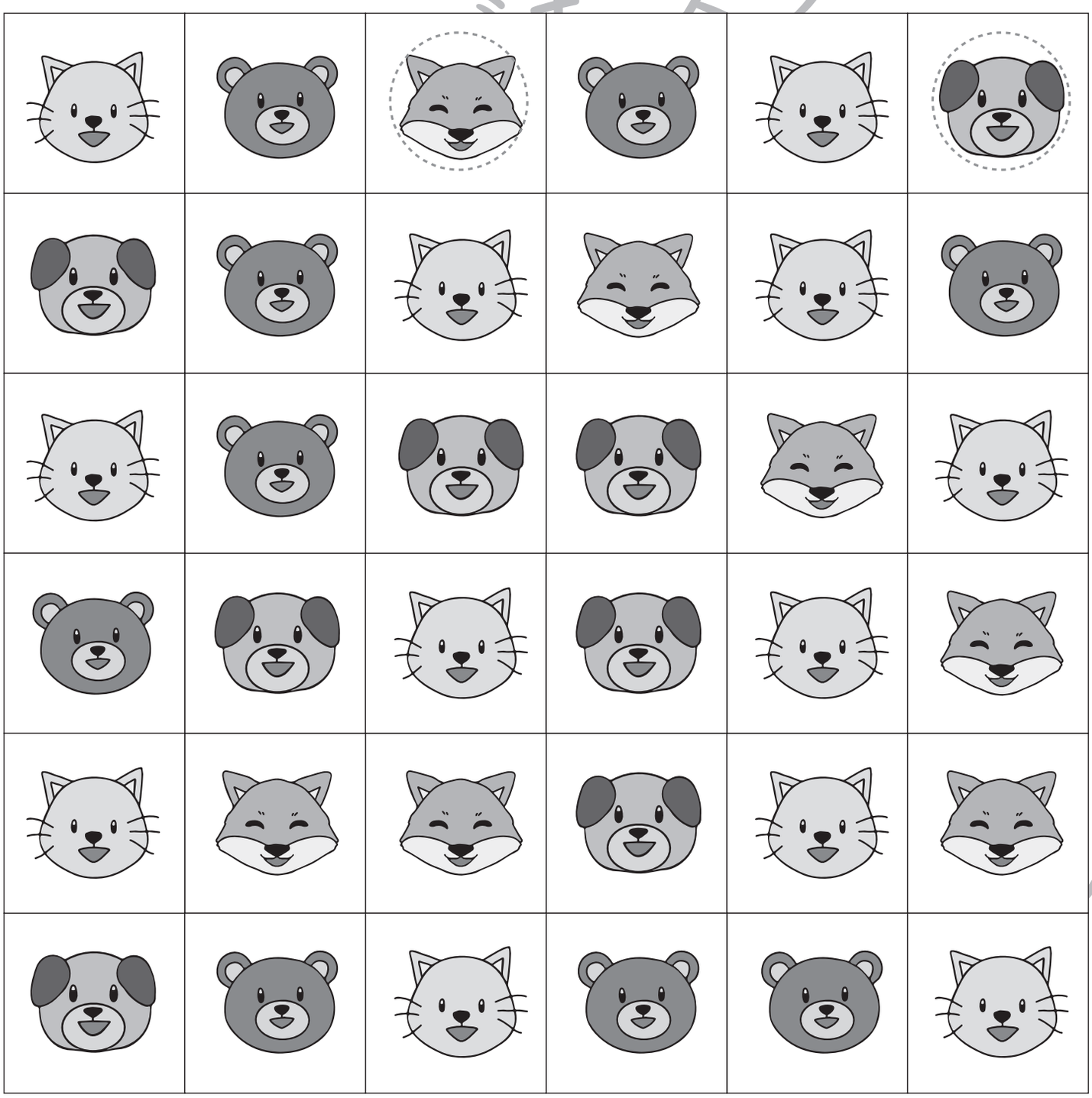

ICT 教育の小学校受験

※1. このプリントは、しながわ・目黒こどもスクールのウェブサイトでダウンロードができます。無断複写・引用はご遠慮ください。
※2. このプリントを活用したオンライン授業のスケジュールは、しながわ・目黒こどもスクールのウェブサイトでご確認ください。

しながわ・目黒こどもスクール
© こどもスクール Ltd.

おうちで、やろう。
Study at home. 小学校受験の家庭学習教材

常識：仲間分け２

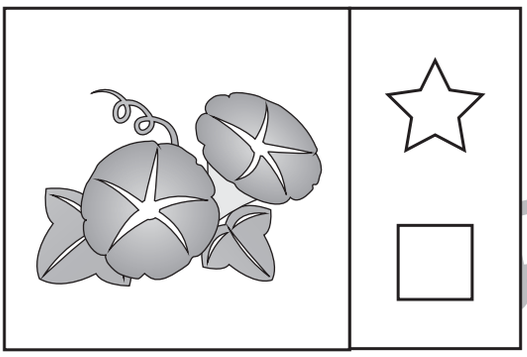

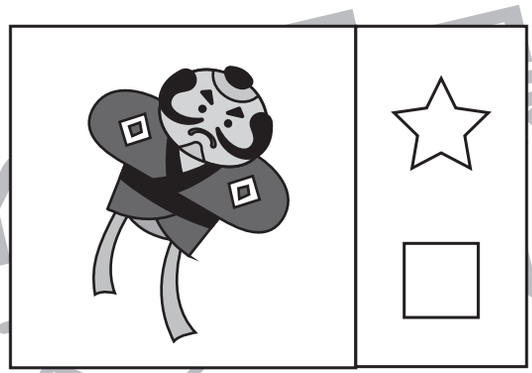

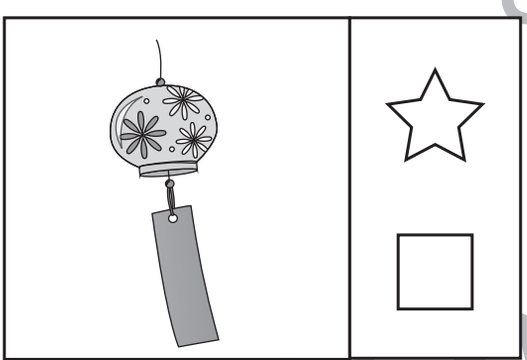

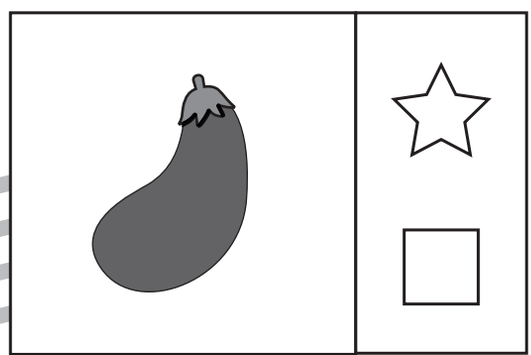

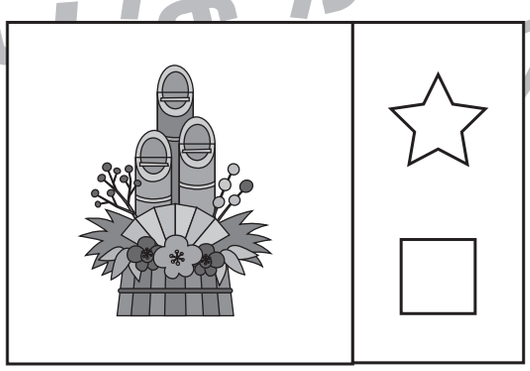

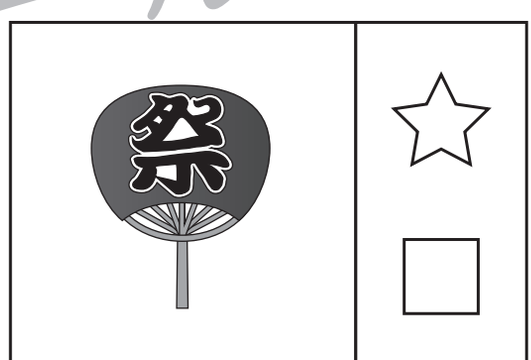

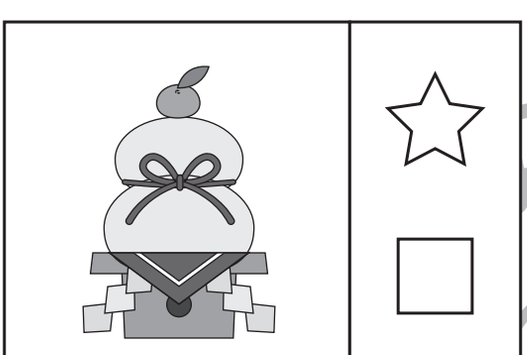

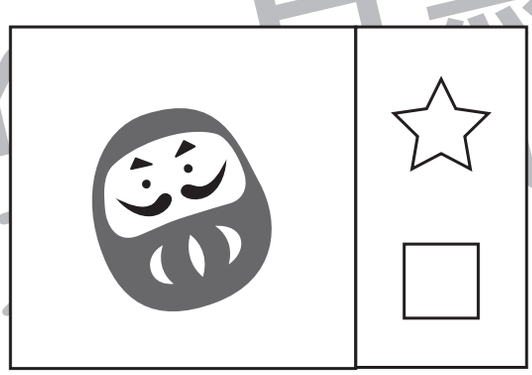

四角の中の絵が夏のものには☆を、冬のものには□を○で囲みます。

しながわ・目黒こどもスクール

※1. このプリントは、しながわ・目黒こどもスクールのウェブサイトでダウンロードができます。無断複写・引用はご遠慮ください。
※2. このプリントを活用したオンライン授業のスケジュールは、しながわ・目黒こどもスクールのウェブサイトでご確認ください。
ICT 教育の小学校受験 しながわ・目黒こどもスクール
© こどもスクール ltd.

おうちで、やろう。
Study at home. 小学校受験の家庭学習教材

図形：重ね点図形８

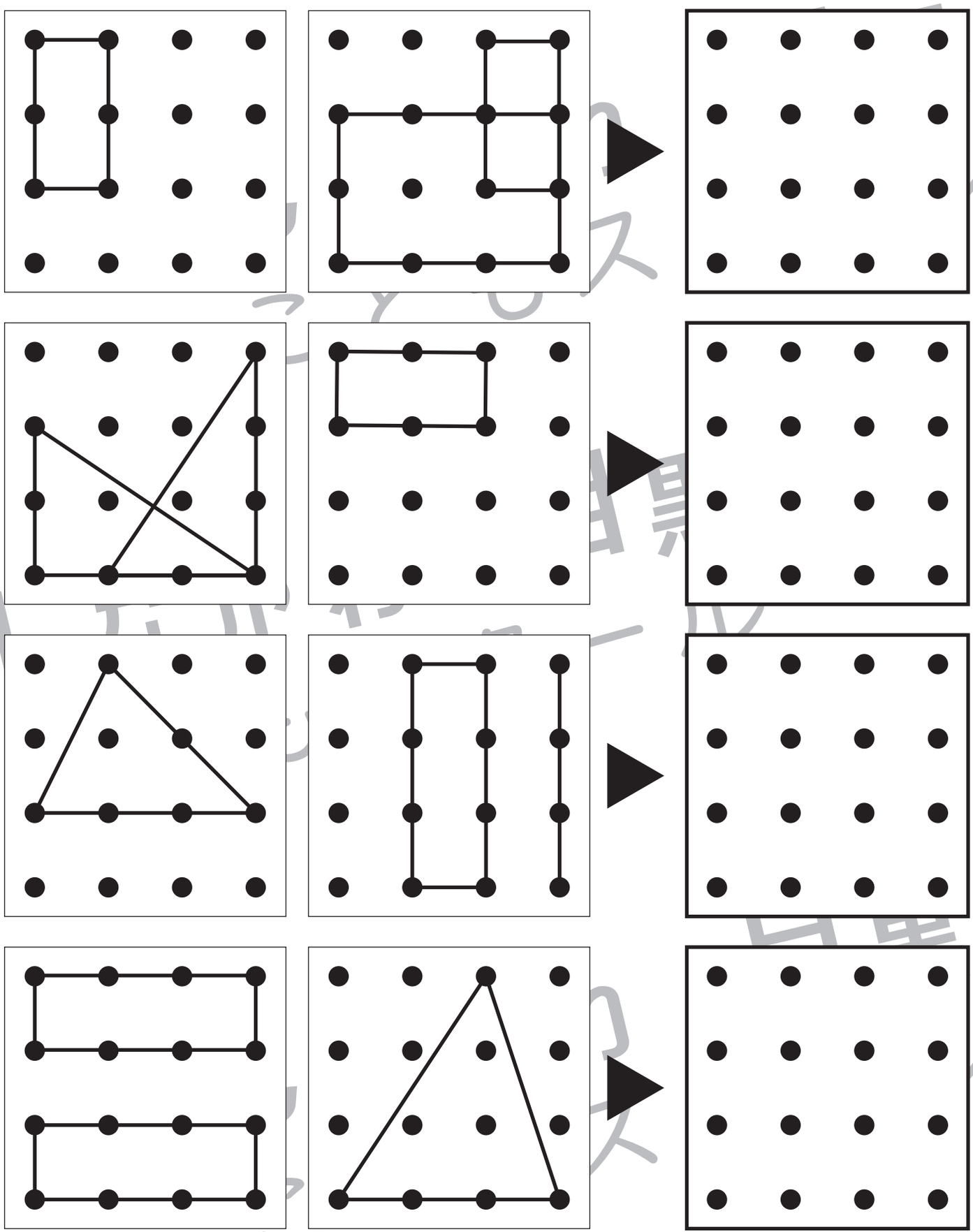

左の２枚の点図形を重ねた形を考えて、矢印の右の四角にかきます。

※１. このプリントは、しながわ・目黒こどもスクールのウェブサイトでダウンロードができます。無断複写・引用はご遠慮ください。
※２. このプリントを活用したオンライン授業のスケジュールは、しながわ・目黒こどもスクールのウェブサイトでご確認ください。
ICT 教育の小学校受験
しながわ・目黒こどもスクール
© こどもスクール ltd.

おうちで、やろう。新年長版

Study at home. 小学校受験の家庭学習教材

図形：同図形２

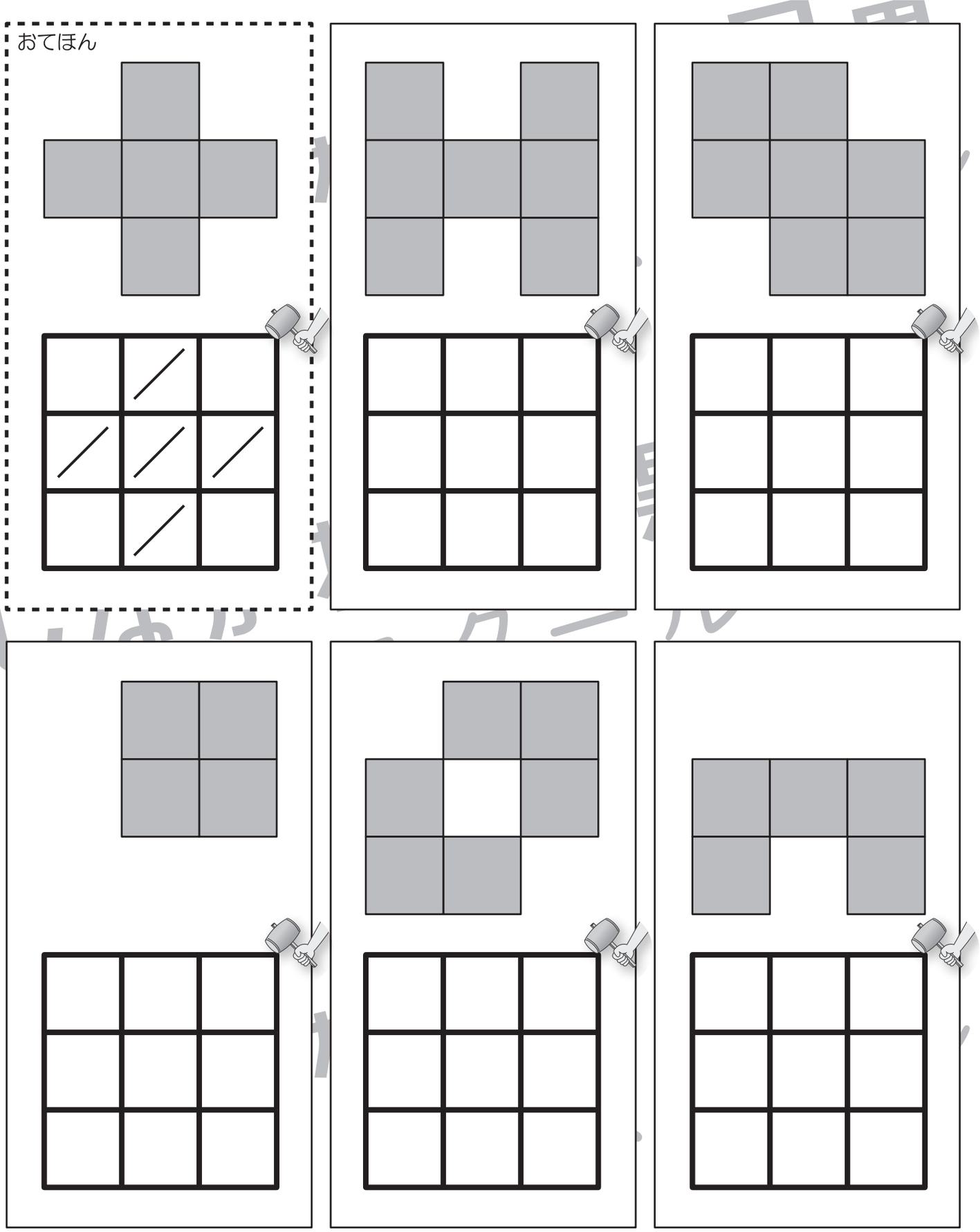

上のお手本と下のマスを同じ形にします。下のマスのどこかをハンマーで叩いて壊して上のお手本と同じにするには、どのマスがいらない部分になりますか。その場所をすべて選んで、斜め線（／）をつけましょう。　※色は塗らなくてもよいです

おてほん

ICT 教育の小学校受験

※1. このプリントは、しながわ・目黒こどもスクールのウェブサイトでダウンロードができます。無断複写・引用はご遠慮ください。
※2. このプリントを活用したオンライン授業のスケジュールは、しながわ・目黒こどもスクールのウェブサイトでご確認ください。

しながわ・目黒こどもスクール
© こどもスクール Ltd.

図形：同図形３

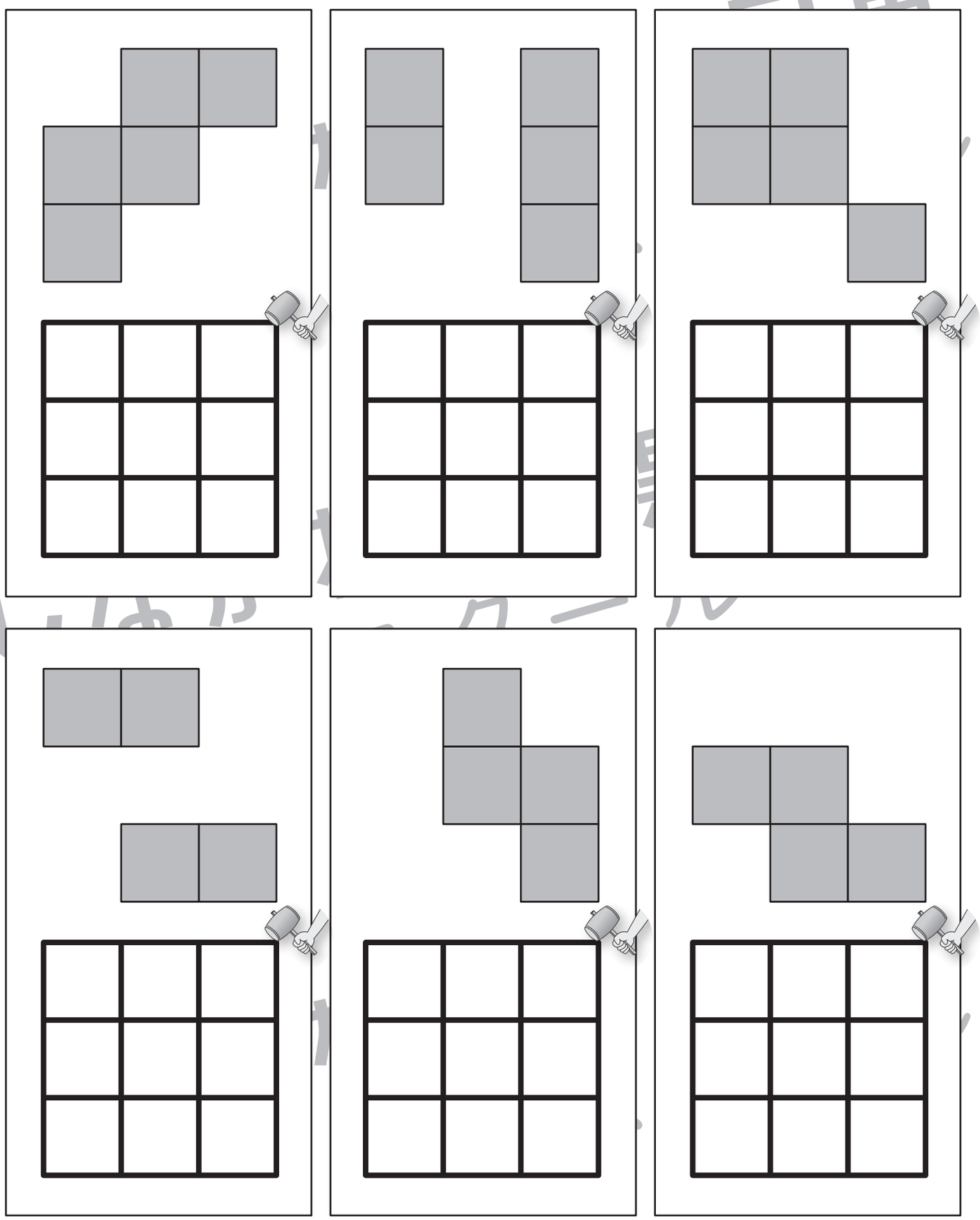

上のお手本と下のマスを同じ形にします。下のマスのどこかをハンマーで叩いて壊して上のお手本と同じにするには、どのマスがいらない部分になりますか。その場所をすべて選んで、斜め線（／）をつけましょう。　※色は塗らなくてもよいです

ICT 教育の小学校受験
しながわ・目黒こどもスクール
© こどもスクール Ltd.
※1. このプリントは、しながわ・目黒こどもスクールのウェブサイトでダウンロードができます。無断複写・引用はご遠慮ください。
※2. このプリントを活用したオンライン授業のスケジュールは、しながわ・目黒こどもスクールのウェブサイトでご確認ください。

図形：同図形４

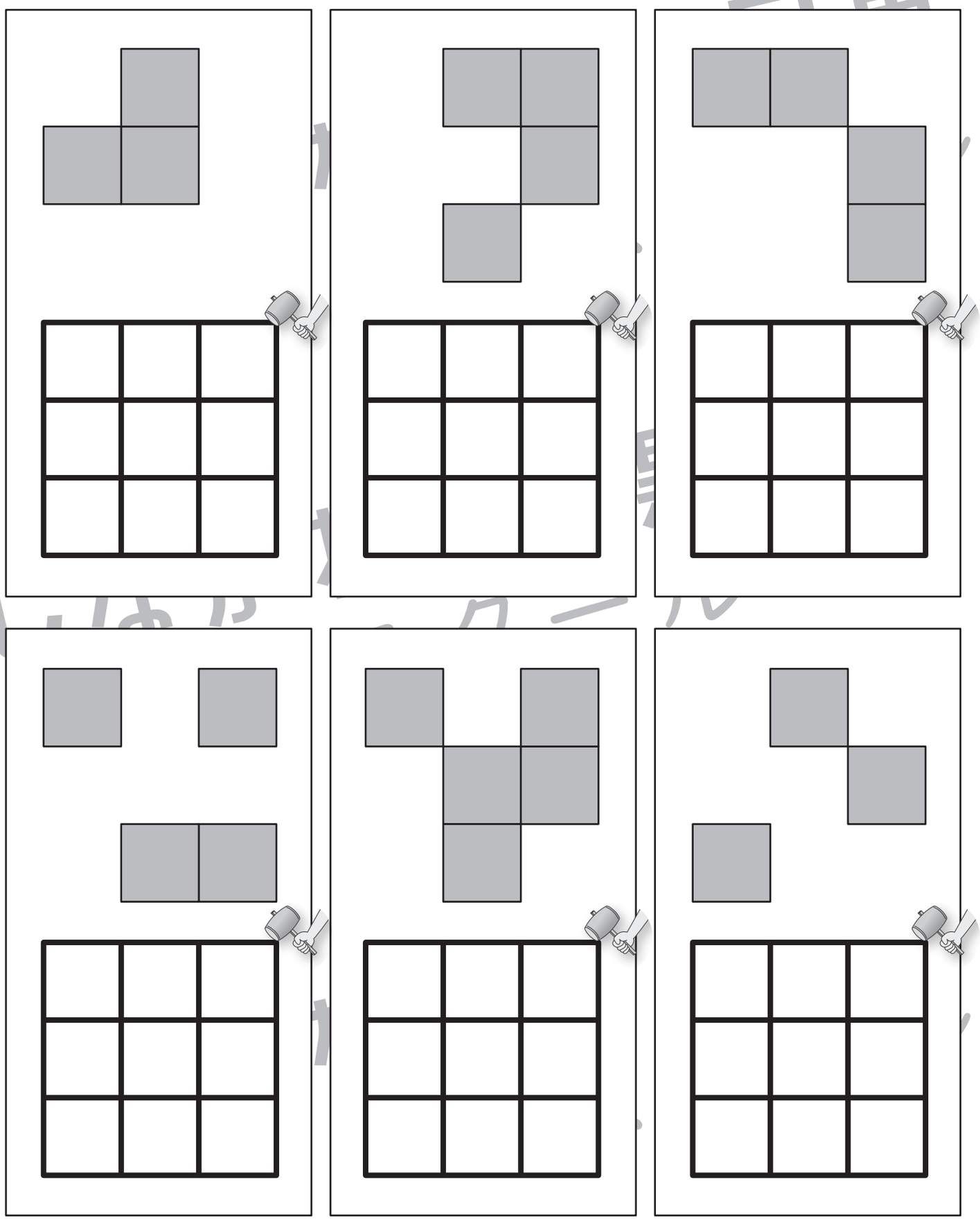

上のお手本と下のマスを同じ形にします。下のマスのどこかをハンマーで叩いて壊して上のお手本と同じにするには、どのマスがいらない部分になりますか。その場所をすべて選んで、斜め線（／）をつけましょう。　※色は塗らなくてもよいです

ICT 教育の小学校受験
しながわ・目黒こどもスクール
© こどもスクール Ltd.

※1. このプリントは、しながわ・目黒こどもスクールのウェブサイトでダウンロードができます。無断複写・引用はご遠慮ください。
※2. このプリントを活用したオンライン授業のスケジュールは、しながわ・目黒こどもスクールのウェブサイトでご確認ください。

おうちで、やろう。
Study at home. 小学校受験の家庭学習教材

推理：水量２

水の量が一番少ないものに〇を、四番目に少ないものに×をつけます。

①

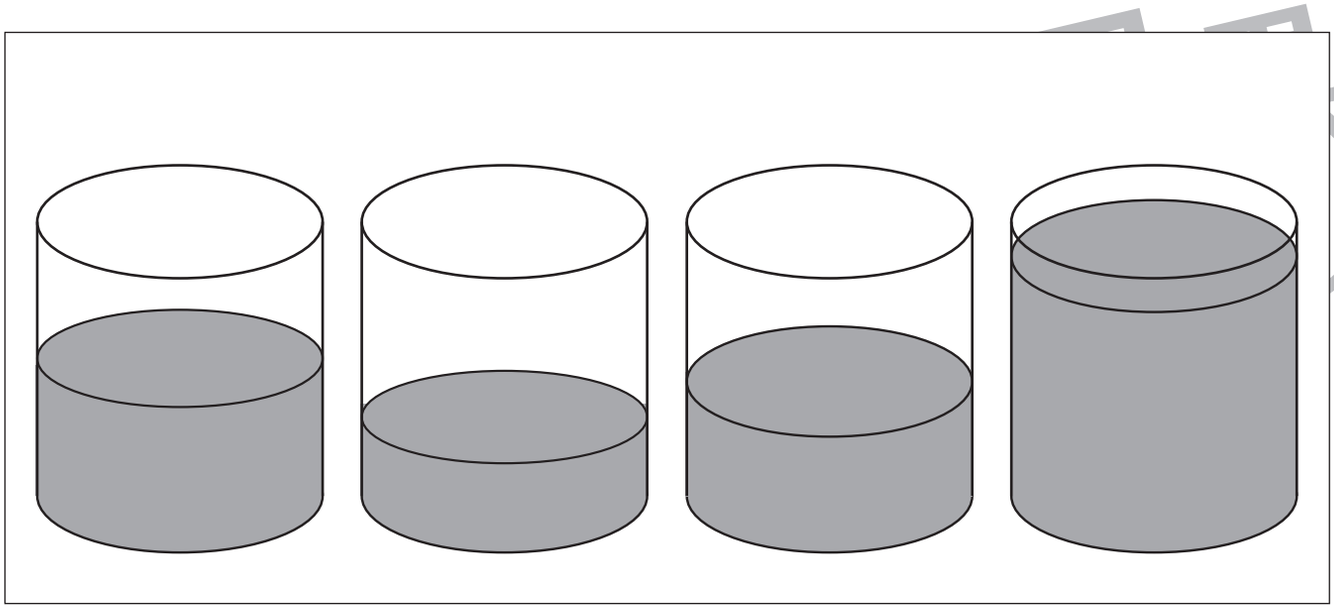

②

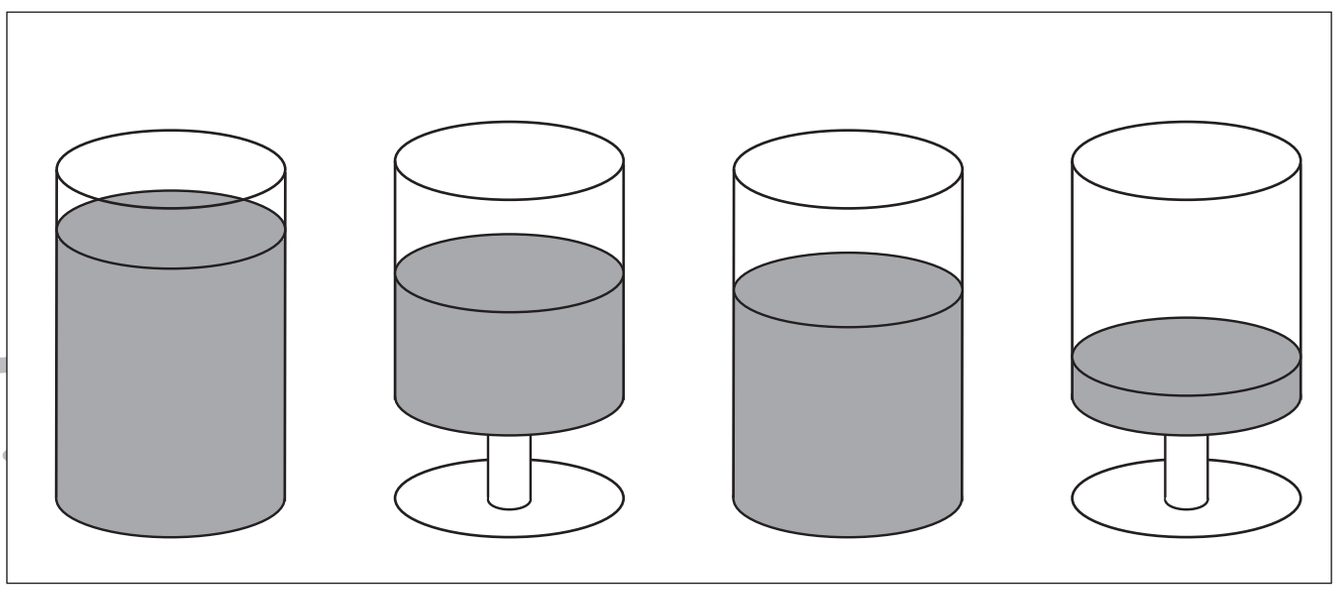

③

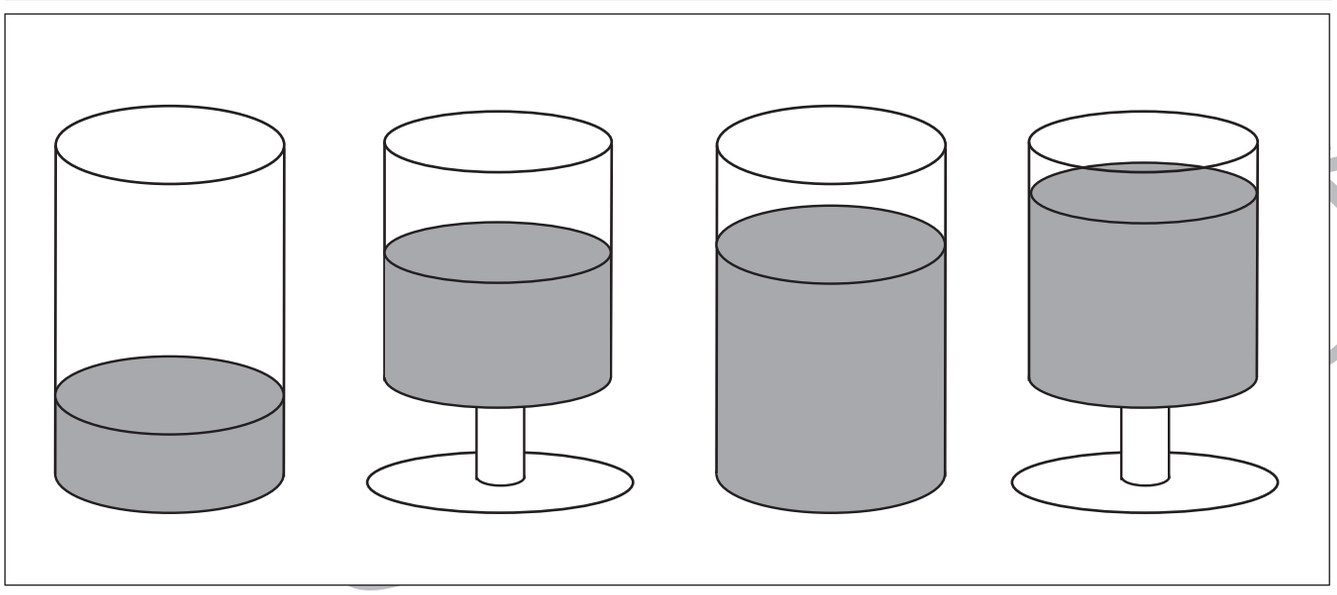

※1. このプリントは、しながわ・目黒こどもスクールのウェブサイトでダウンロードができます。無断複写・引用はご遠慮ください。
※2. このプリントを活用したオンライン授業のスケジュールは、しながわ・目黒こどもスクールのウェブサイトでご確認ください。
ICT 教育の小学校受験
しながわ・目黒こどもスクール
© こどもスクール ltd.