年中児版　指示の聞き取り１

①丸を青のクーピー、四角を緑のクーピーで塗ります。
②真ん中の丸を黄色のクーピー、一番右の丸を黒のクーピーで塗ります。
③左と右の丸同士を青のクーピーで、三角同士を黒のクーピーで結びます。

①

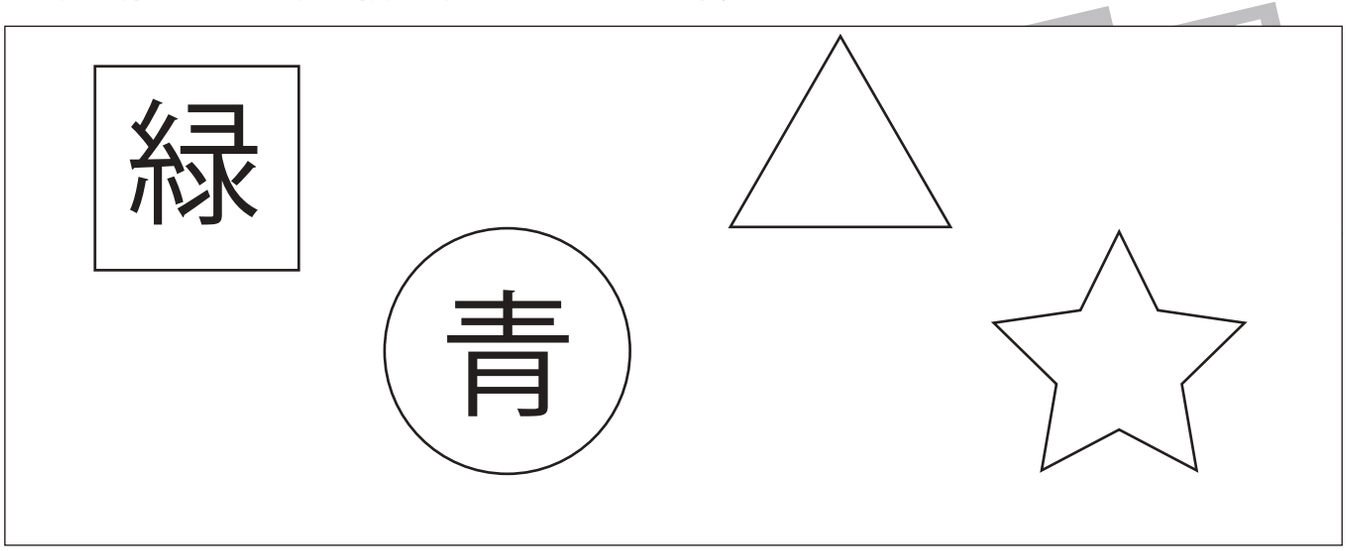

②

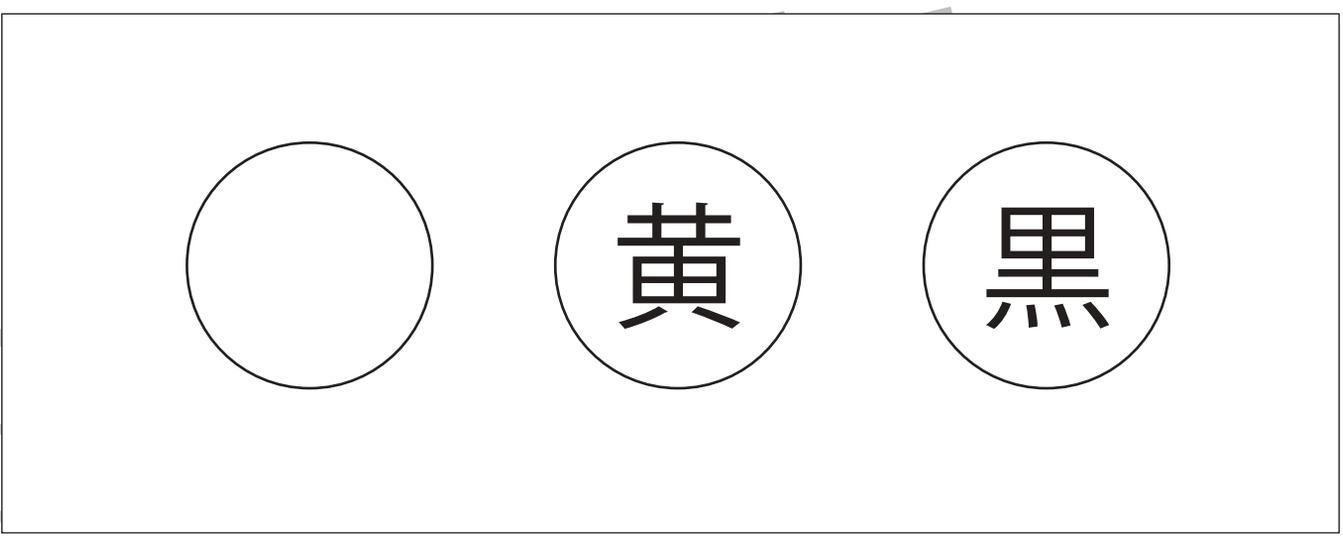

③

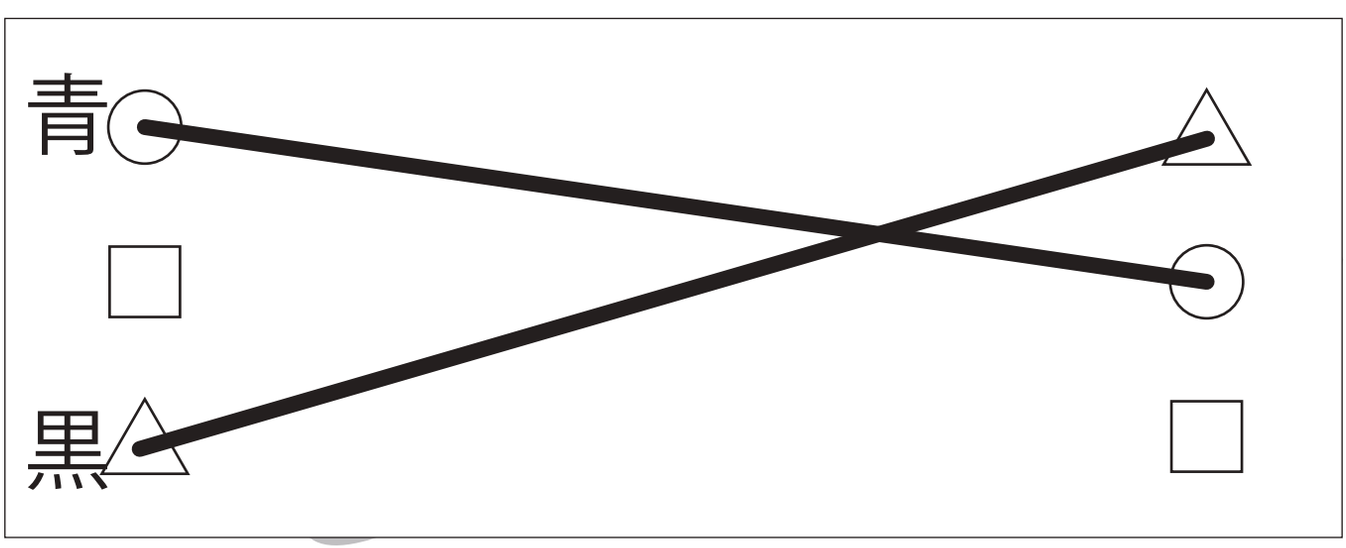

※1. このプリントは、しながわ・目黒こどもスクールのウェブサイトでダウンロードができます。無断複写・引用はご遠慮ください。
※2. このプリントを活用したオンライン授業のスケジュールは、しながわ・目黒こどもスクールのウェブサイトでご確認ください。

ICT 教育の小学校受験
しながわ・目黒こどもスクール
© こどもスクール ltd.

おうちで、やろう。 年中児版　言語：はじめの音１

Study at home. 小学校受験の家庭学習教材

①はじめの音が「う」の動物に〇をつけましょう。　②はじめの音が「ぱ」の動物に〇をつけましょう
③はじめの音が「に」の動物に〇をつけましょう。　④はじめの音が「ふ」の動物に〇をつけましょう。

①

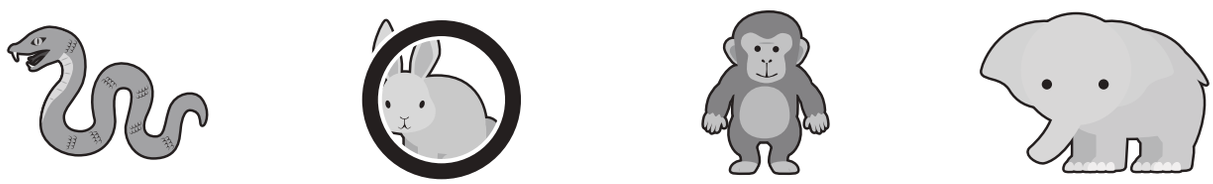

②

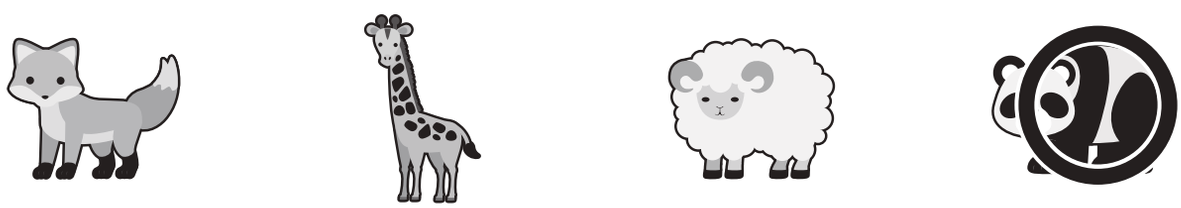

③

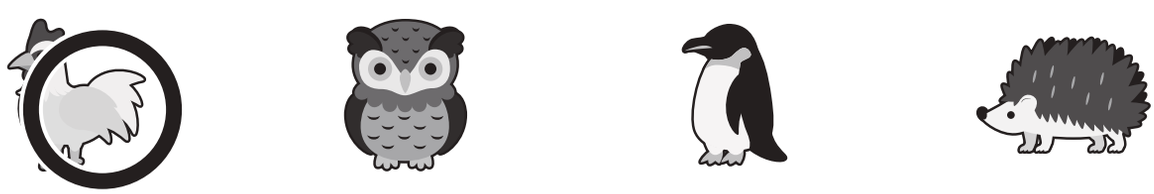

①

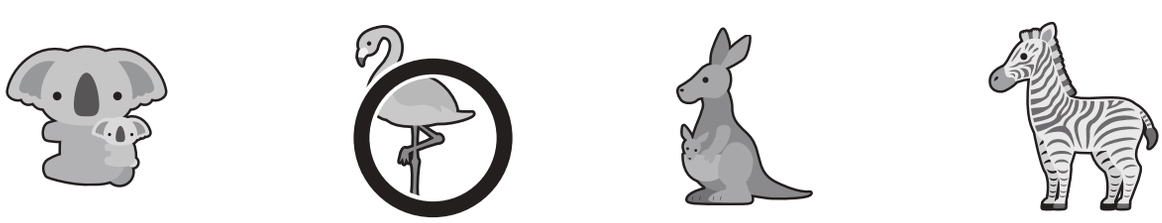

※1. このプリントは、しながわ・目黒こどもスクールのウェブサイトでダウンロードができます。無断複写・引用はご遠慮ください。
※2. このプリントを活用したオンライン授業のスケジュールは、しながわ・目黒こどもスクールのウェブサイトでご確認ください。

ICT 教育の小学校受験
しながわ・目黒こどもスクール
© こどもスクール ltd.

おうちで、やろう。 年中児版　言語：はじめの音２

Study at home. 小学校受験の家庭学習教材

①はじめの音が「な」の野菜に〇をつけましょう。　②はじめの音が「は」の野菜に〇をつけましょう
③はじめの音が「さ」の果物に〇をつけましょう。　④はじめの音が「か」の果物に〇をつけましょう。

①

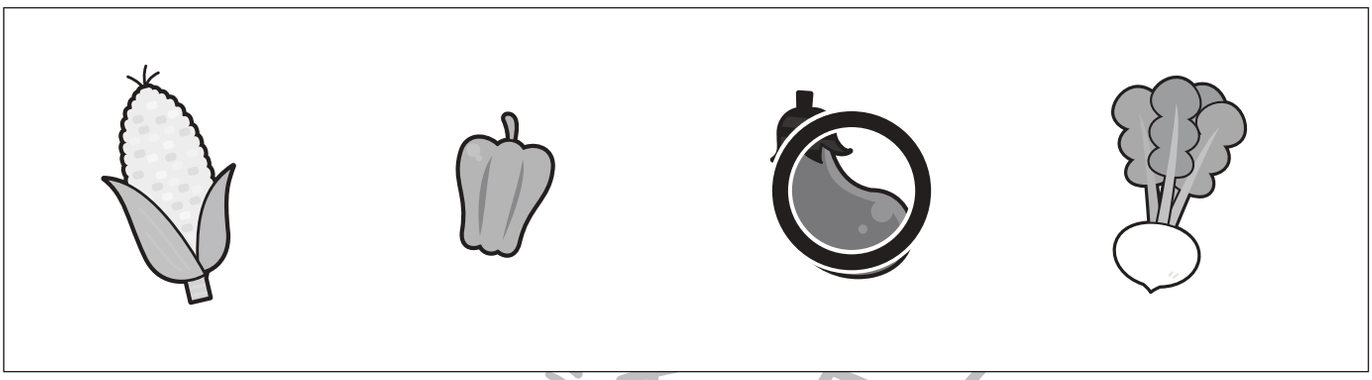

②

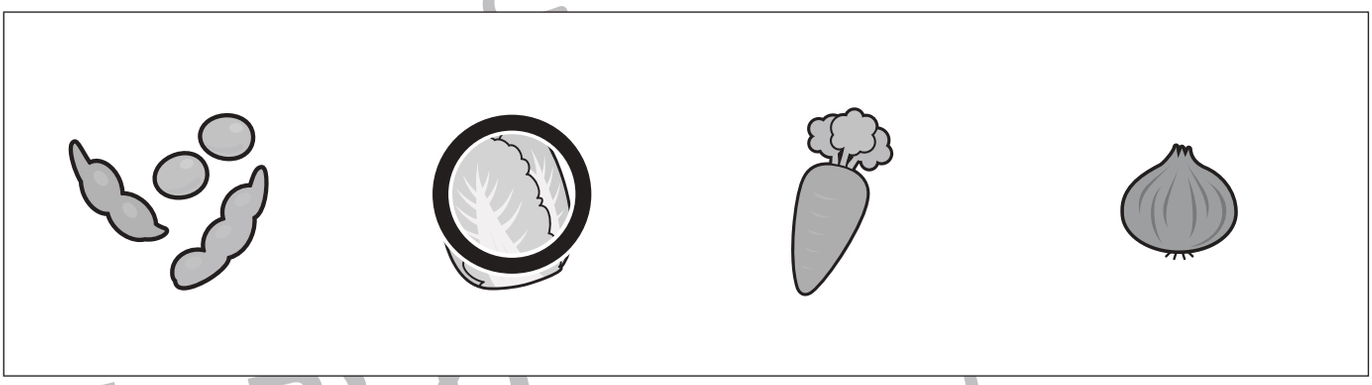

③

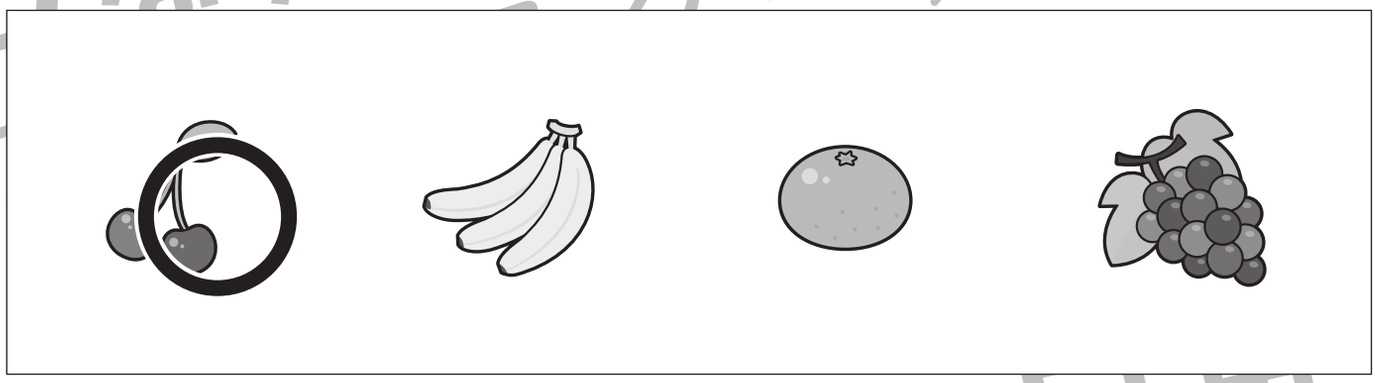

①

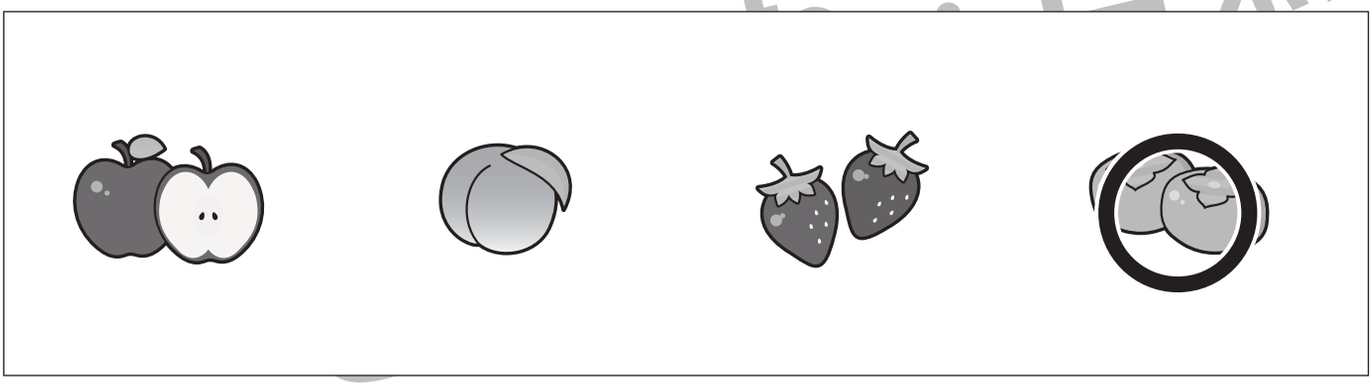

こどもスクール
しながわ・目黒

※1. このプリントは、しながわ・目黒こどもスクールのウェブサイトでダウンロードができます。無断複写・引用はご遠慮ください。
※2. このプリントを活用したオンライン授業のスケジュールは、しながわ・目黒こどもスクールのウェブサイトでご確認ください。

ICT 教育の小学校受験
しながわ・目黒こどもスクール
© こどもスクール ltd.

おうちで、やろう。
Study at home. 小学校受験の家庭学習教材

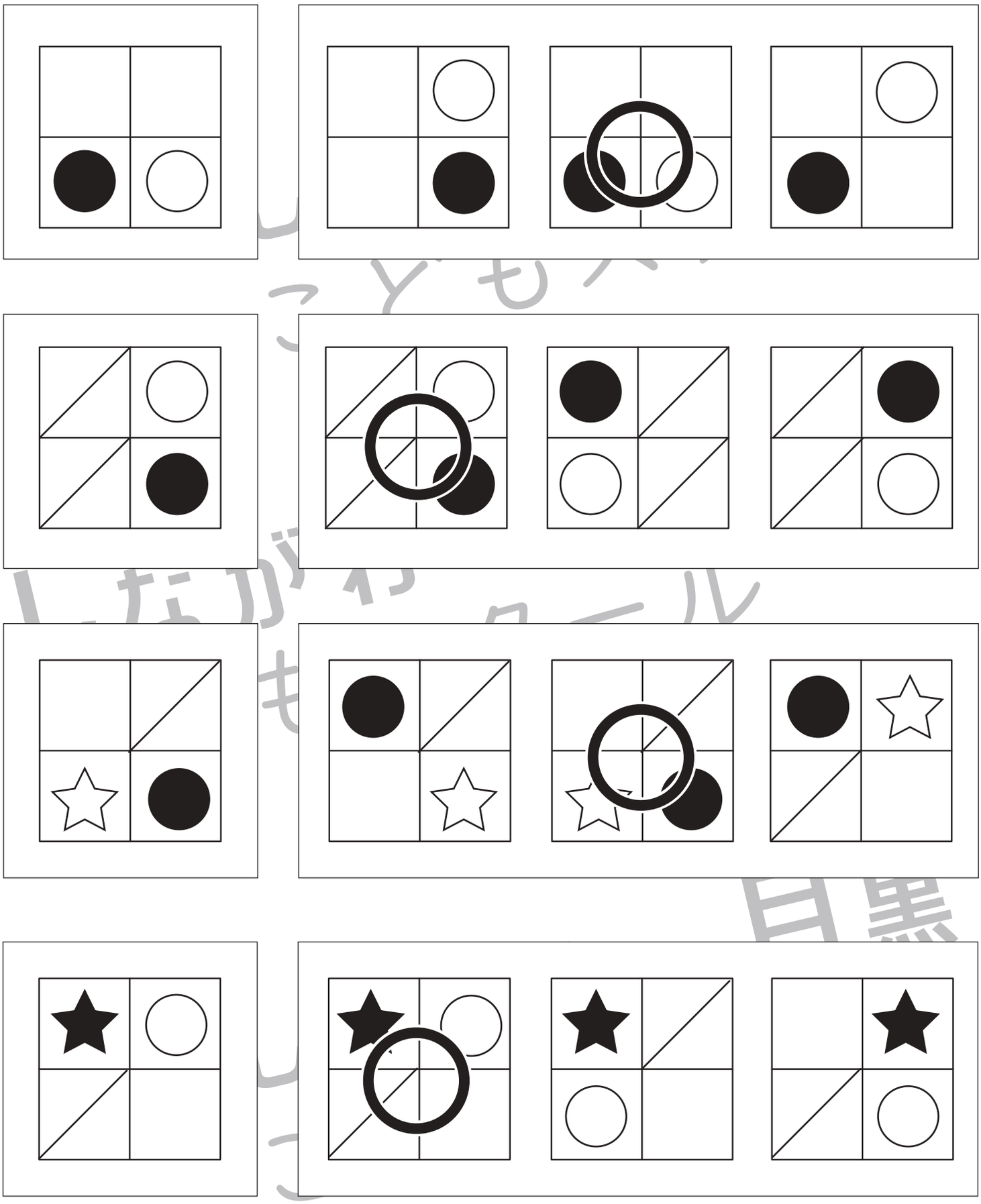

年中児版　　図形：同図形１

左の形がお手本です。お手本と同じものを右の中から選んで〇をつけます。

※１. このプリントは、しながわ・目黒こどもスクールのウェブサイトでダウンロードができます。無断複写・引用はご遠慮ください。
※２. このプリントを活用したオンライン授業のスケジュールは、しながわ・目黒こどもスクールのウェブサイトでご確認ください。

ICT 教育の小学校受験
しながわ・目黒こどもスクール
© こどもスクール ltd.

おうちで、やろう。 年中児版

Study at home. 小学校受験の家庭学習教材

図形：同図形２

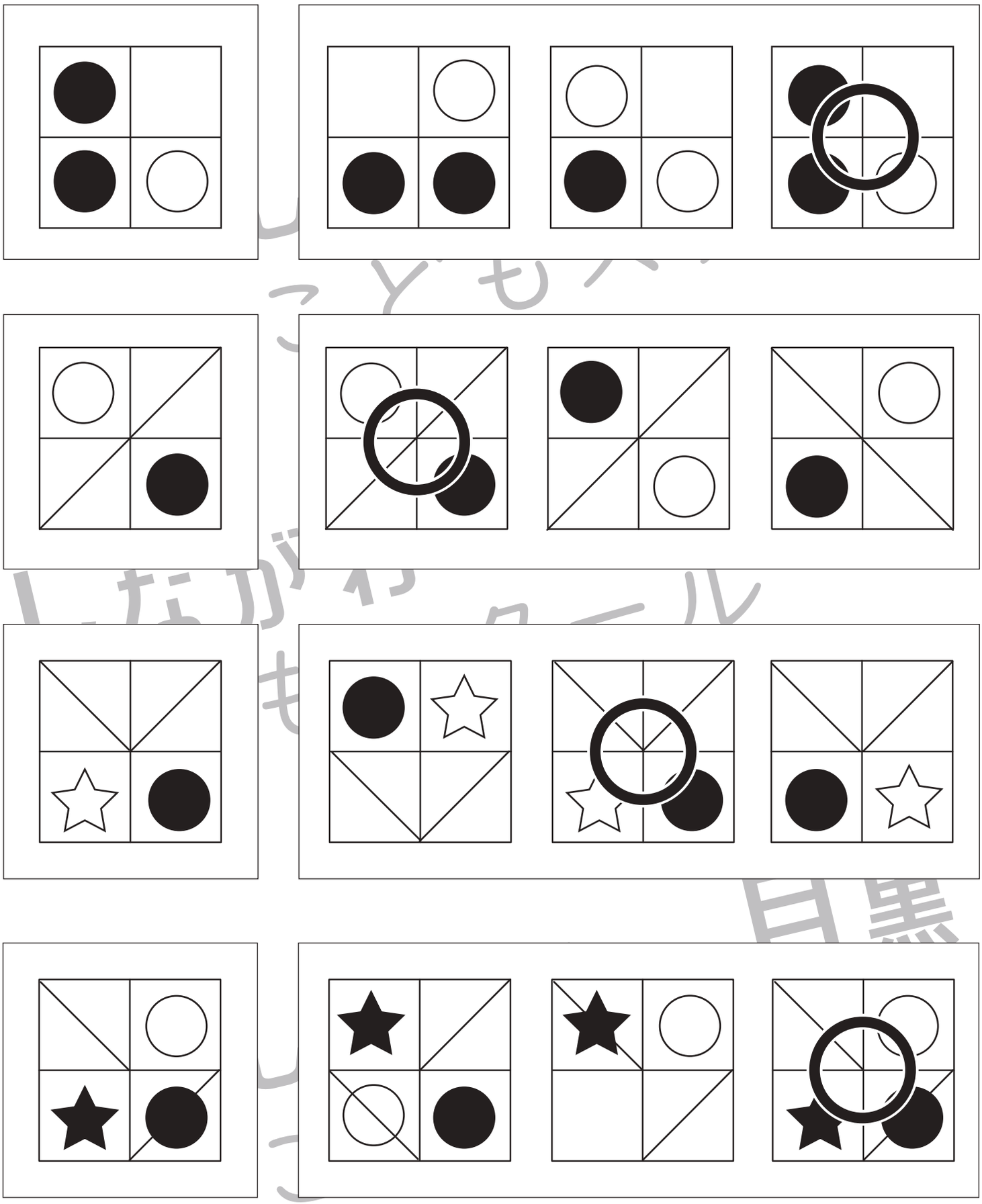

左の形がお手本です。お手本と同じものを右の中から選んで〇をつけます。

※１. このプリントは、しながわ・目黒こどもスクールのウェブサイトでダウンロードができます。無断複写・引用はご遠慮ください。
※２. このプリントを活用したオンライン授業のスケジュールは、しながわ・目黒こどもスクールのウェブサイトでご確認ください。

ICT 教育の小学校受験
しながわ・目黒こどもスクール
© こどもスクール ltd.

おうちで、やろう。 年中児版

Study at home. 小学校受験の家庭学習教材

数量：計数１

それぞれの四角の中の白い形がいくつあるのかをかぞえて、その数だけ下の四角に○をかきます。

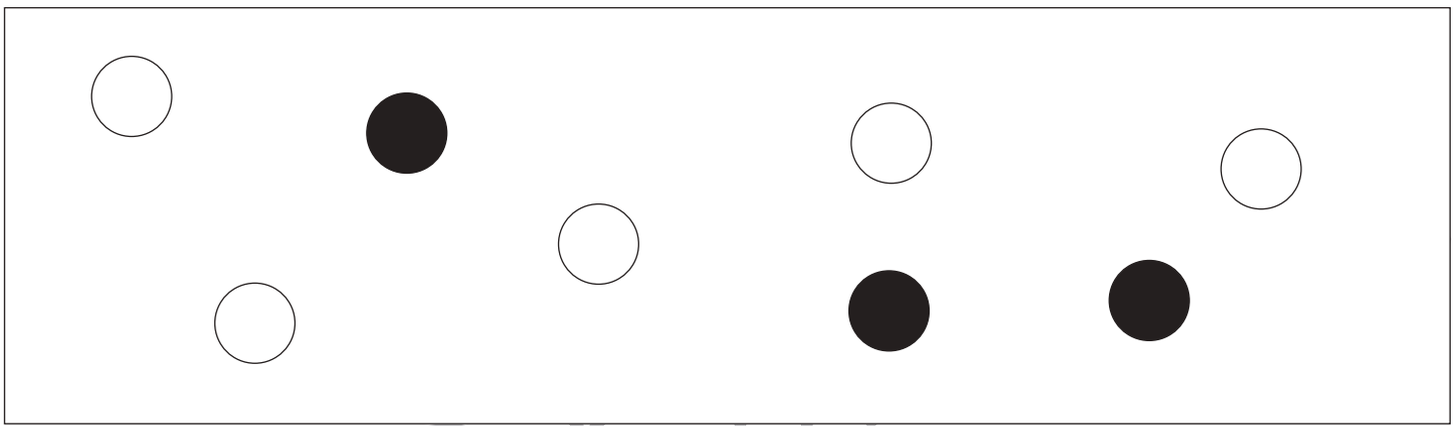

○×４

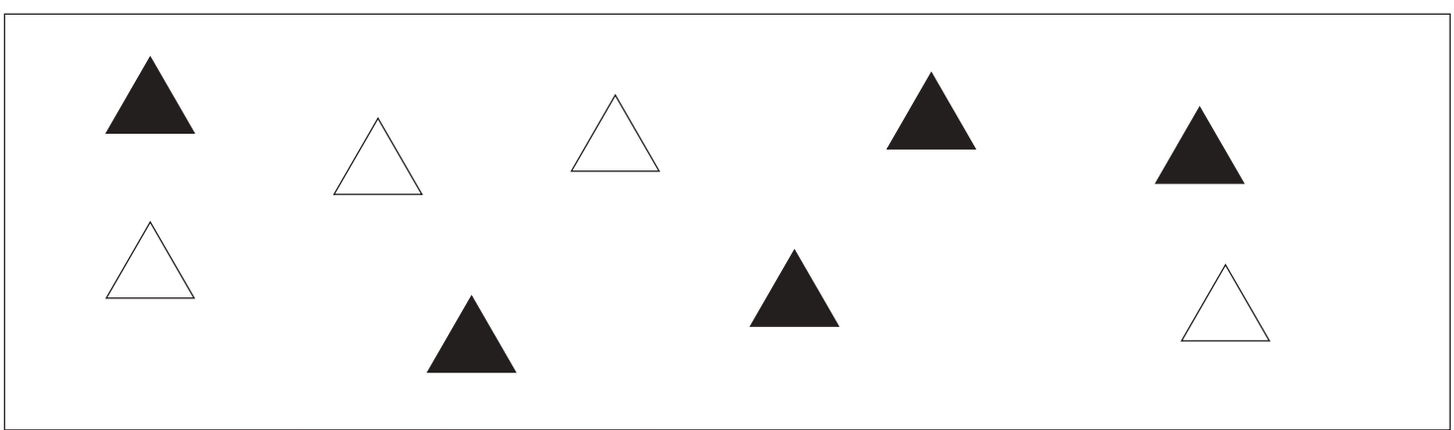

○×４

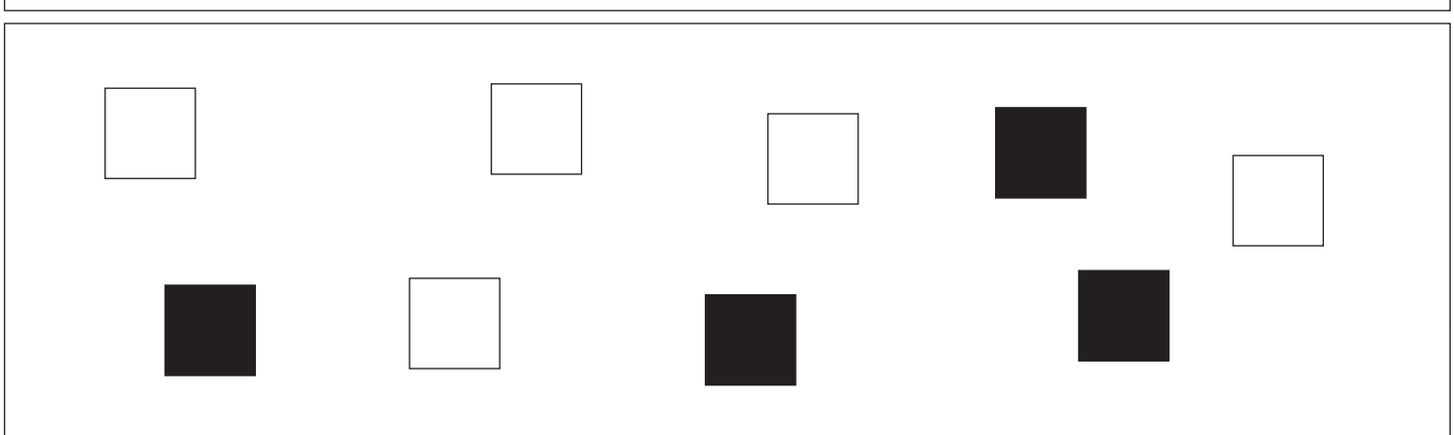

○×５

※１. このプリントは、しながわ・目黒こどもスクールのウェブサイトでダウンロードができます。無断複写・引用はご遠慮ください。
※２. このプリントを活用したオンライン授業のスケジュールは、しながわ・目黒こどもスクールのウェブサイトでご確認ください。

ICT 教育の小学校受験
しながわ・目黒こどもスクール
© こどもスクール ltd.

おうちで、やろう。 年中児版

Study at home. 小学校受験の家庭学習教材

数量：計数２

それぞれの四角の中の白い形がいくつあるのかをかぞえて、その数だけ下の四角に〇をかきます。

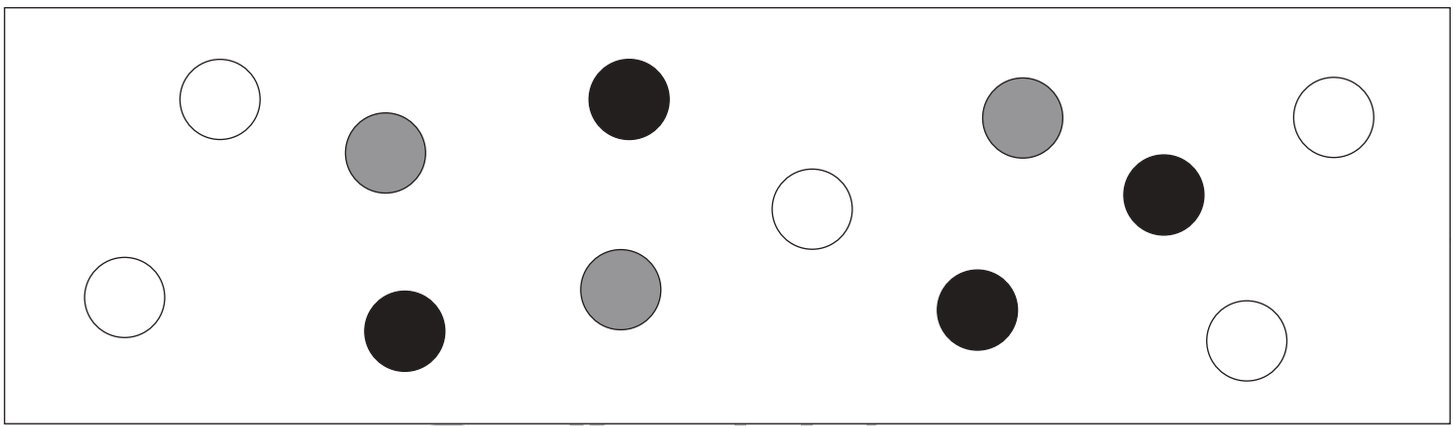

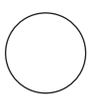

〇×５

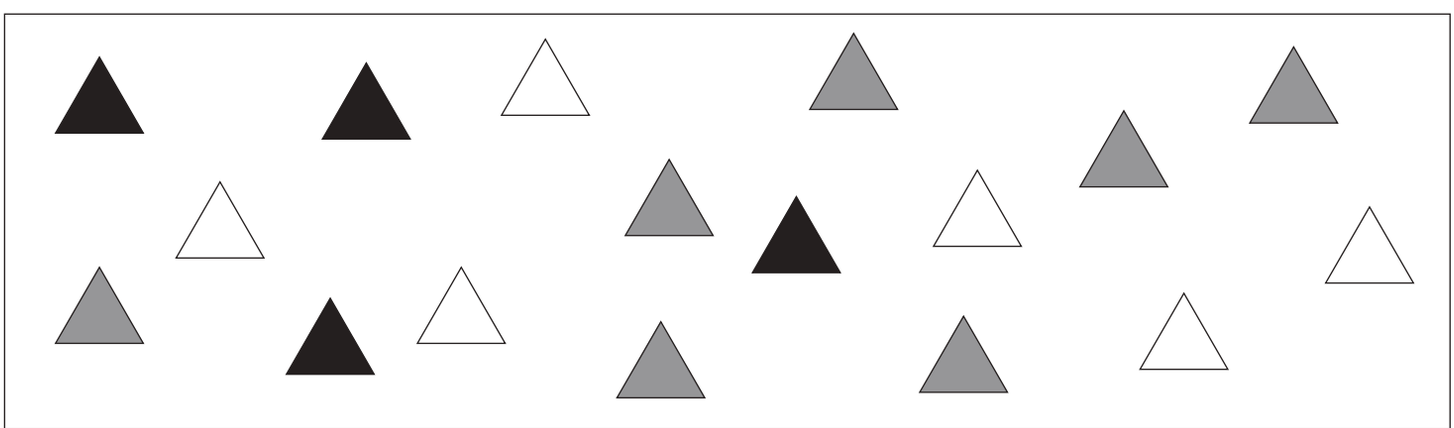

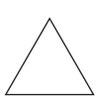

〇×６

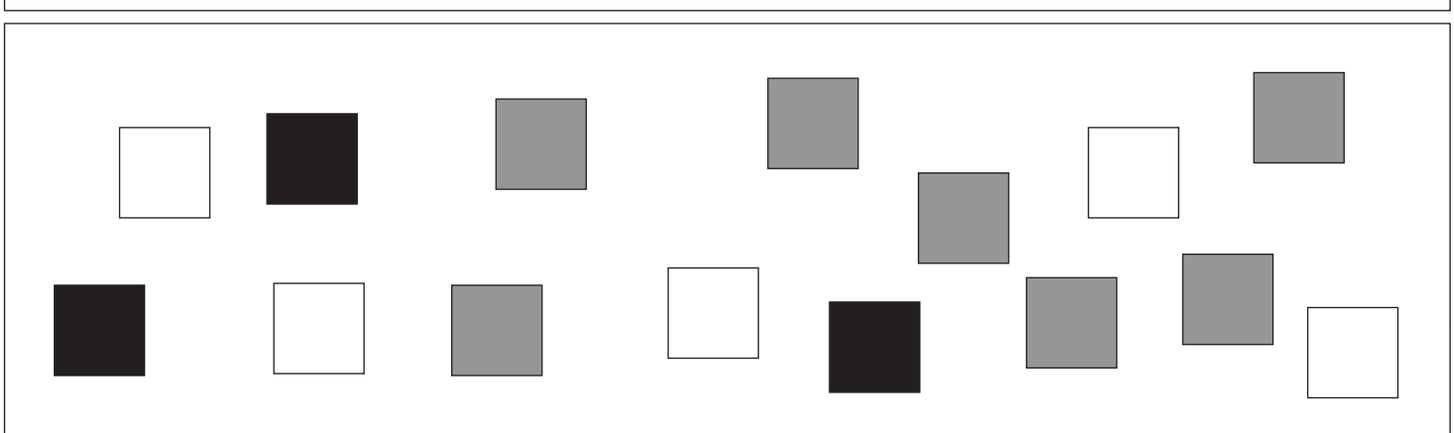

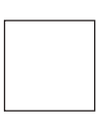

〇×５

※１. このプリントは、しながわ・目黒こどもスクールのウェブサイトでダウンロードができます。無断複写・引用はご遠慮ください。
※２. このプリントを活用したオンライン授業のスケジュールは、しながわ・目黒こどもスクールのウェブサイトでご確認ください。

ICT 教育の小学校受験
しながわ・目黒こどもスクール
© こどもスクール ltd.