おうちで、やろう。
Study at home. 小学校受験の家庭学習教材

図形：構成２

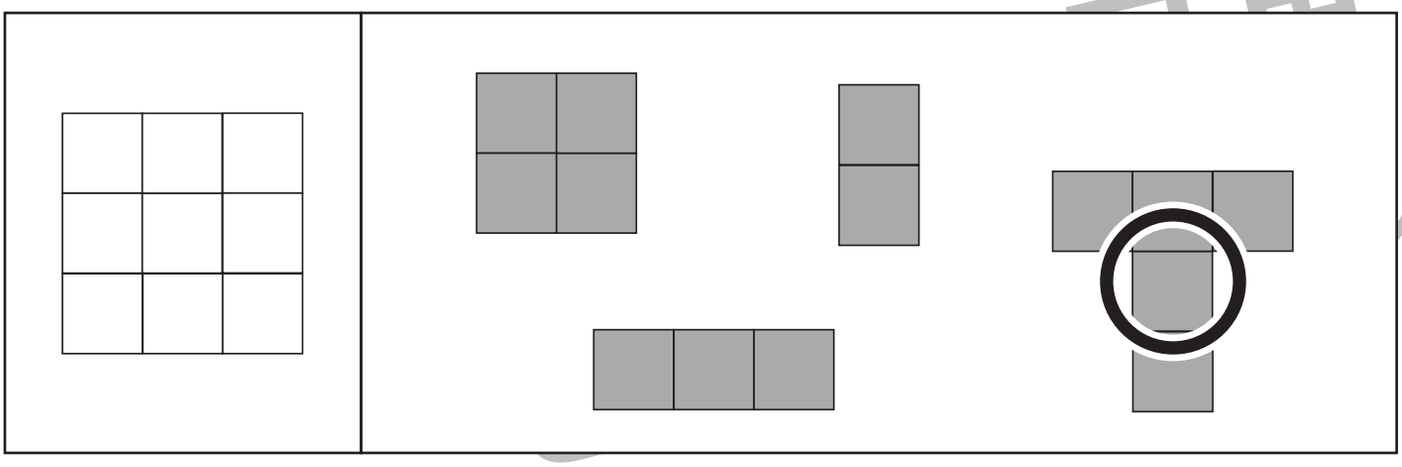

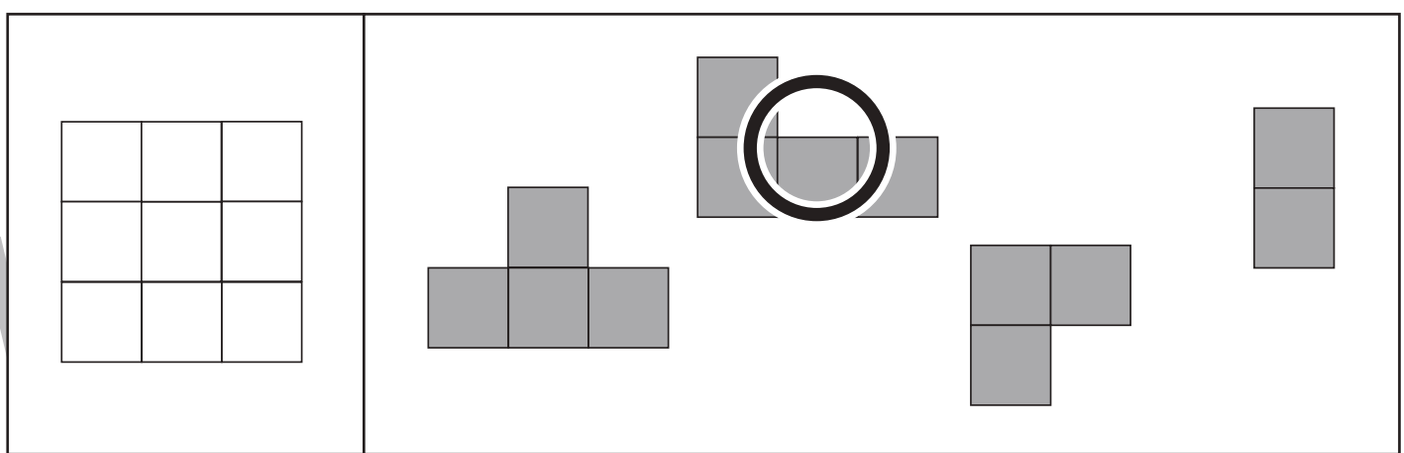

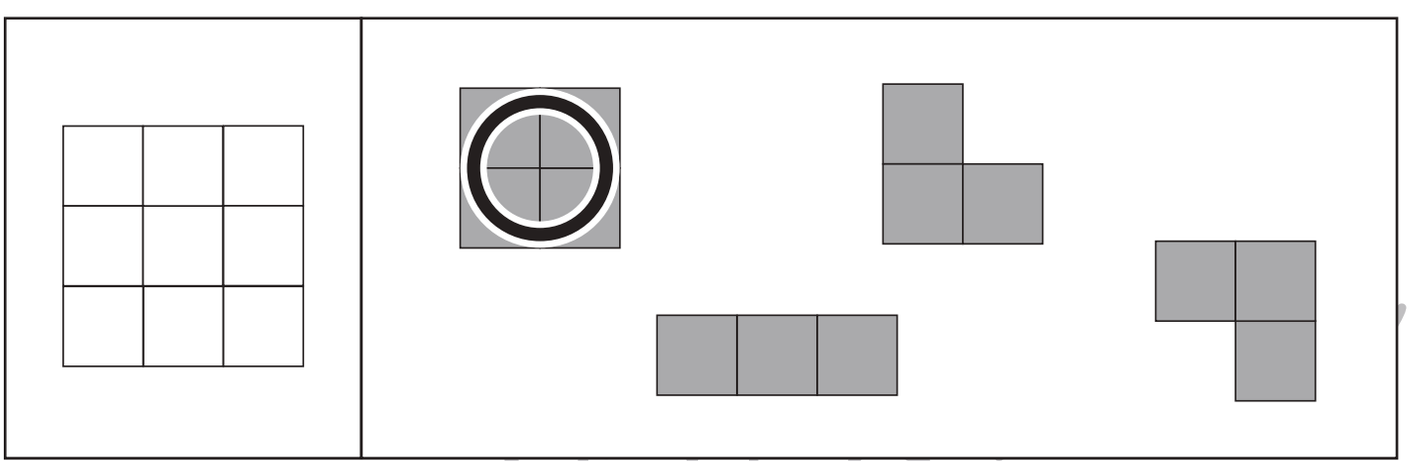

右の図形を使って左の四角を作ります。使っていない図形に〇をつけましょう。

※１. このプリントは、しながわ・目黒こどもスクールのウェブサイトでダウンロードができます。無断複写・引用はご遠慮ください。
※２. このプリントを活用したオンライン授業のスケジュールは、しながわ・目黒こどもスクールのウェブサイトでご確認ください。
ICT 教育の小学校受験
しながわ・目黒こどもスクール
© こどもスクール ltd.

おうちで、やろう。
Study at home. 小学校受験の家庭学習教材

図形：構成３

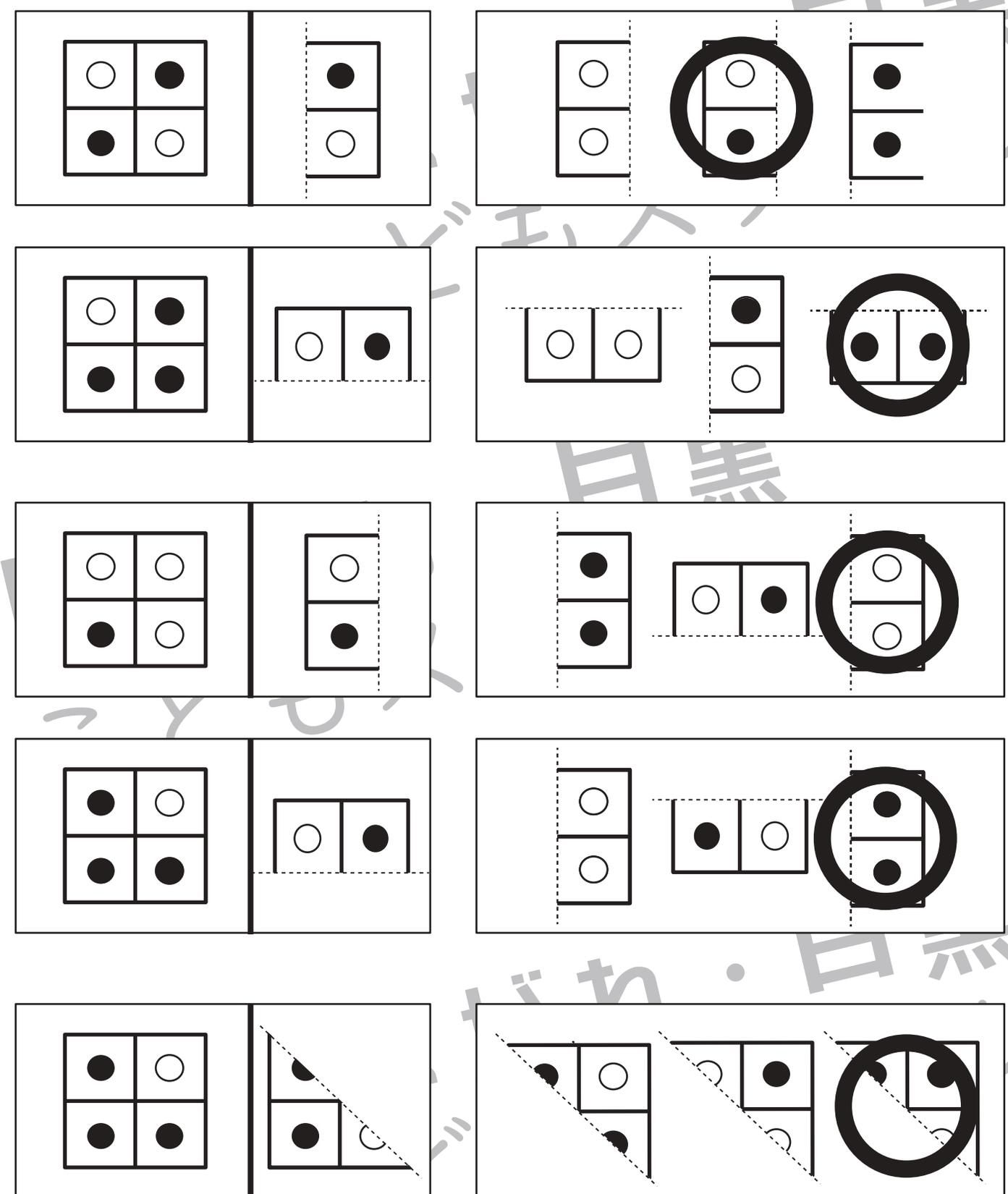

左の四角のお手本を点線で切って、２つに分けました。
１つ目がすぐ右の形のとき、もう１つの形を長四角の中から選んで〇をつけます。

※1. このプリントは、しながわ・目黒こどもスクールのウェブサイトでダウンロードができます。無断複写・引用はご遠慮ください。
※2. このプリントを活用したオンライン授業のスケジュールは、しながわ・目黒こどもスクールのウェブサイトでご確認ください。
ICT 教育の小学校受験
しながわ・目黒こどもスクール
© こどもスクール ltd.

おうちで、やろう。
Study at home. 小学校受験の家庭学習教材

図形：構成４

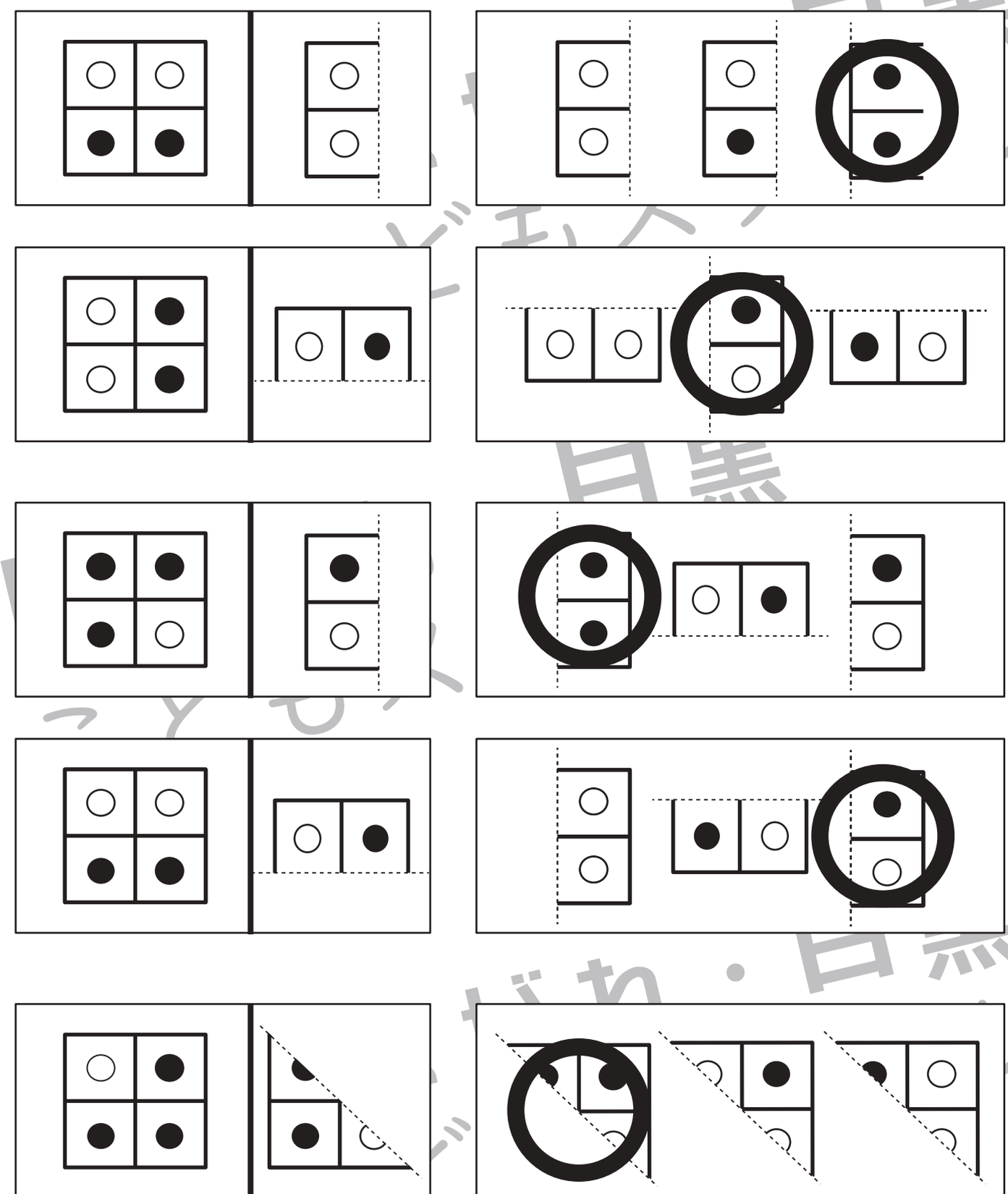

左の四角のお手本を点線で切って、２つに分けました。
１つ目がすぐ右の形のとき、もう１つの形を長四角の中から選んで〇をつけます。

※1. このプリントは、しながわ・目黒こどもスクールのウェブサイトでダウンロードができます。無断複写・引用はご遠慮ください。
※2. このプリントを活用したオンライン授業のスケジュールは、しながわ・目黒こどもスクールのウェブサイトでご確認ください。
ICT 教育の小学校受験
しながわ・目黒こどもスクール
© こどもスクール ltd.

おうちで、やろう。
Study at home. 小学校受験の家庭学習教材

数量：足りない数１

太い四角の中が１人分のセットです。右の四角の中のものをセットにしたとき、下の絵のものが足りません。
それぞれいくつ足りないのかを考えてその数だけ○をかきます。

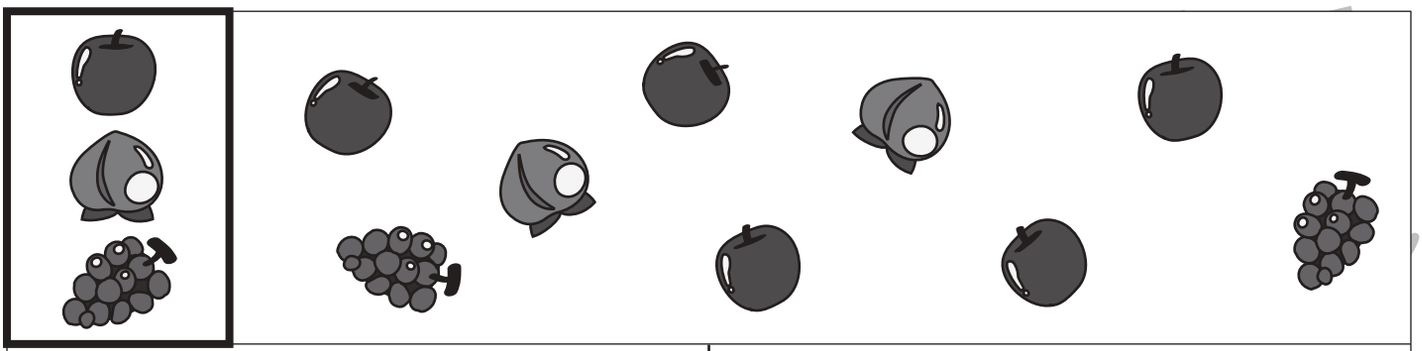

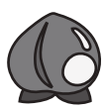
○×３

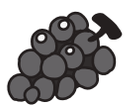
○×３

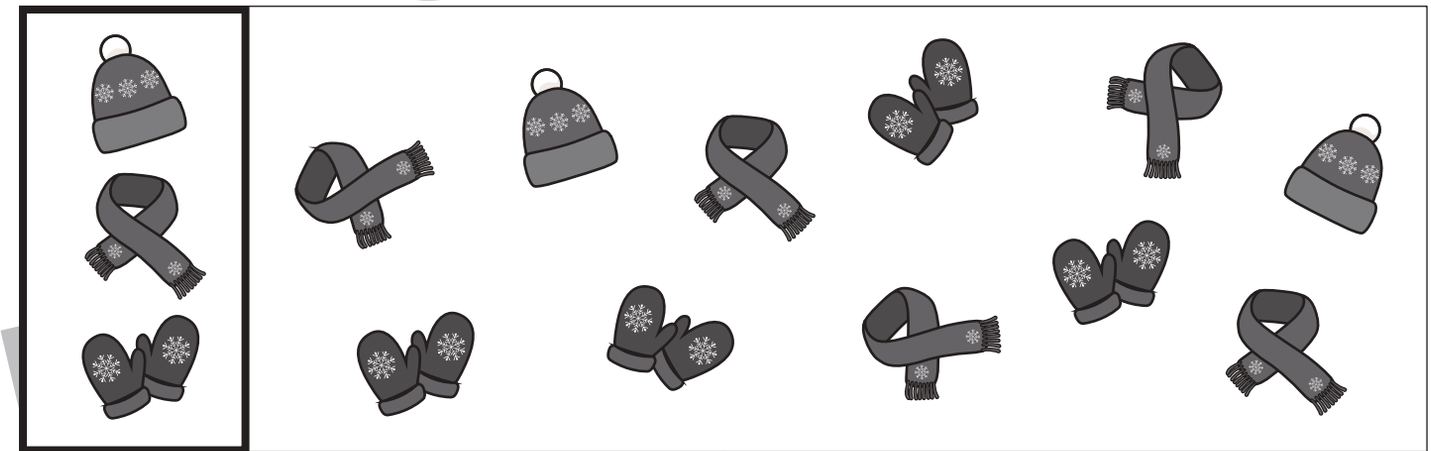

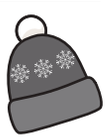
○×３

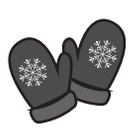
○×１

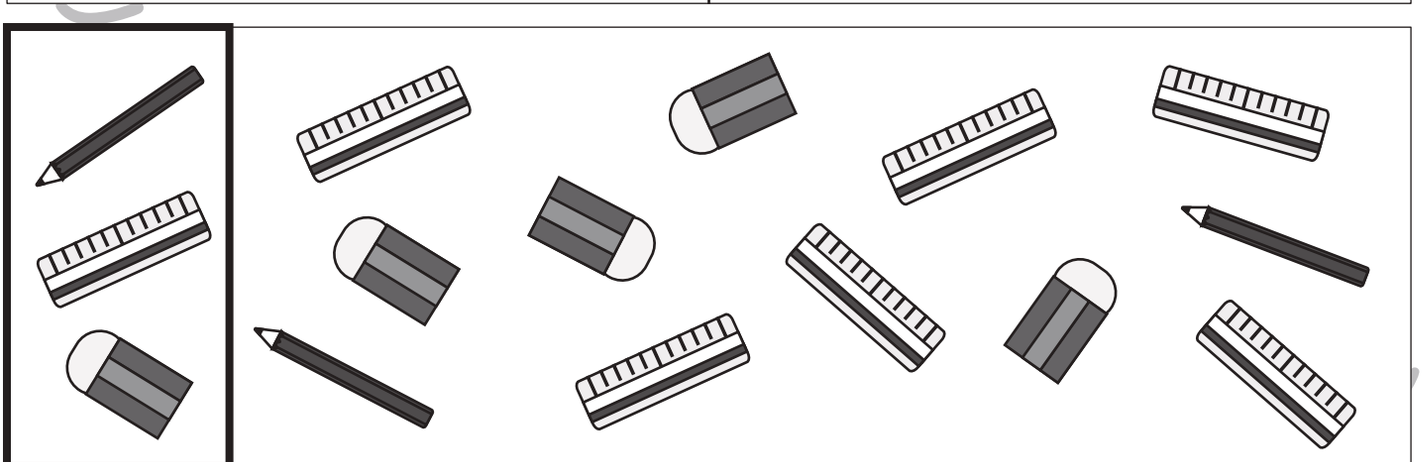

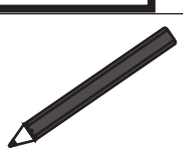
○×４

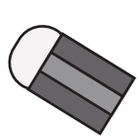
○×２

※１. このプリントは、しながわ・目黒こどもスクールのウェブサイトでダウンロードができます。無断複写・引用はご遠慮ください。
※２. このプリントを活用したオンライン授業のスケジュールは、しながわ・目黒こどもスクールのウェブサイトでご確認ください。

ICT 教育の小学校受験
しながわ・目黒こどもスクール
© こどもスクール ltd.

おうちで、やろう。新年長児版

Study at home. 小学校受験の家庭学習教材

数量：多少２

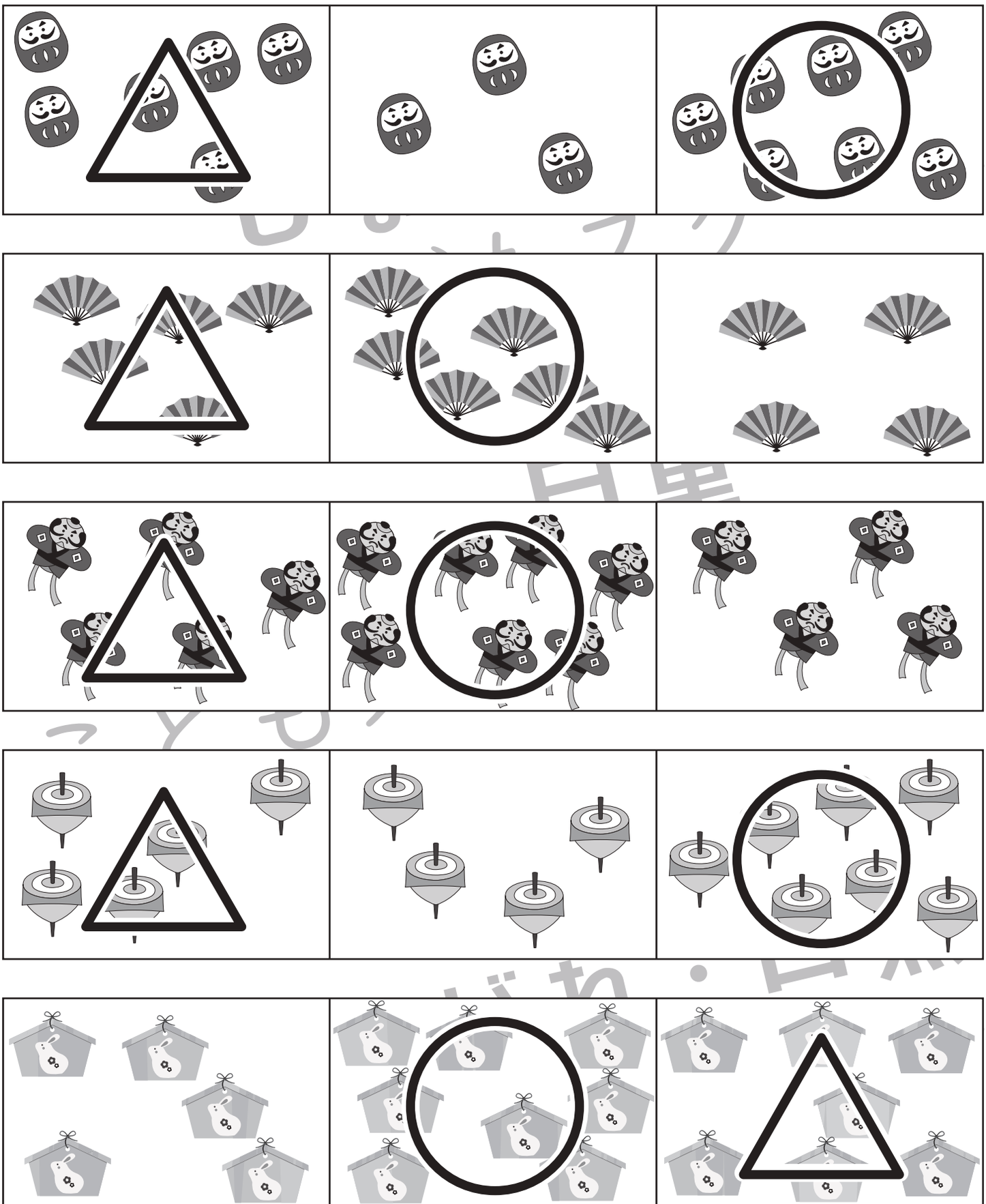

横に並んだ三つの四角の中で、絵の数が一番目に多いものに〇、二番目に多いものに△をつけます。

※１. このプリントは、しながわ・目黒こどもスクールのウェブサイトでダウンロードができます。無断複写・引用はご遠慮ください。
※２. このプリントを活用したオンライン授業のスケジュールは、しながわ・目黒こどもスクールのウェブサイトでご確認ください。

ICT 教育の小学校受験
しながわ・目黒こどもスクール
© こどもスクール ltd.

数量：対応１

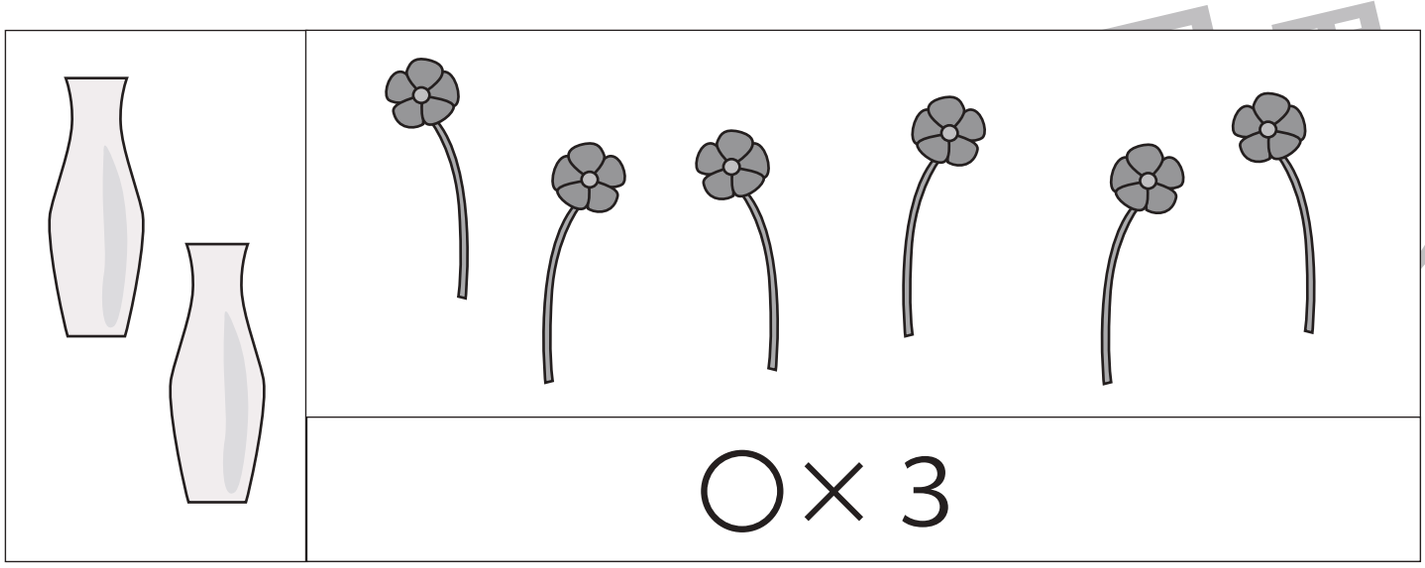

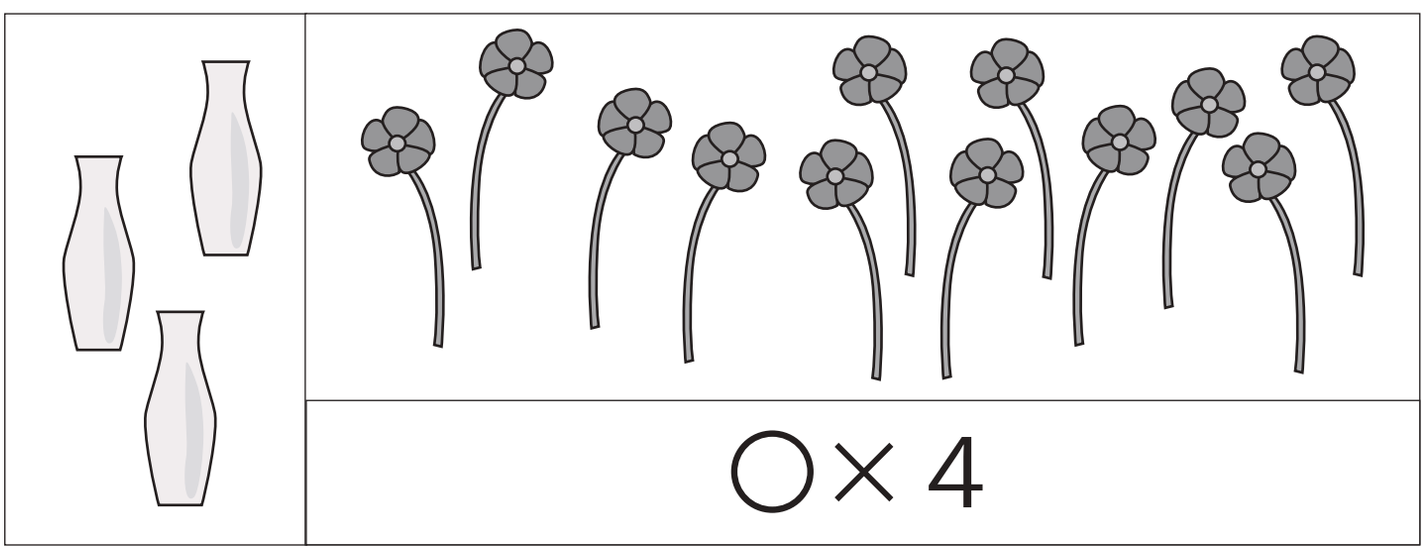

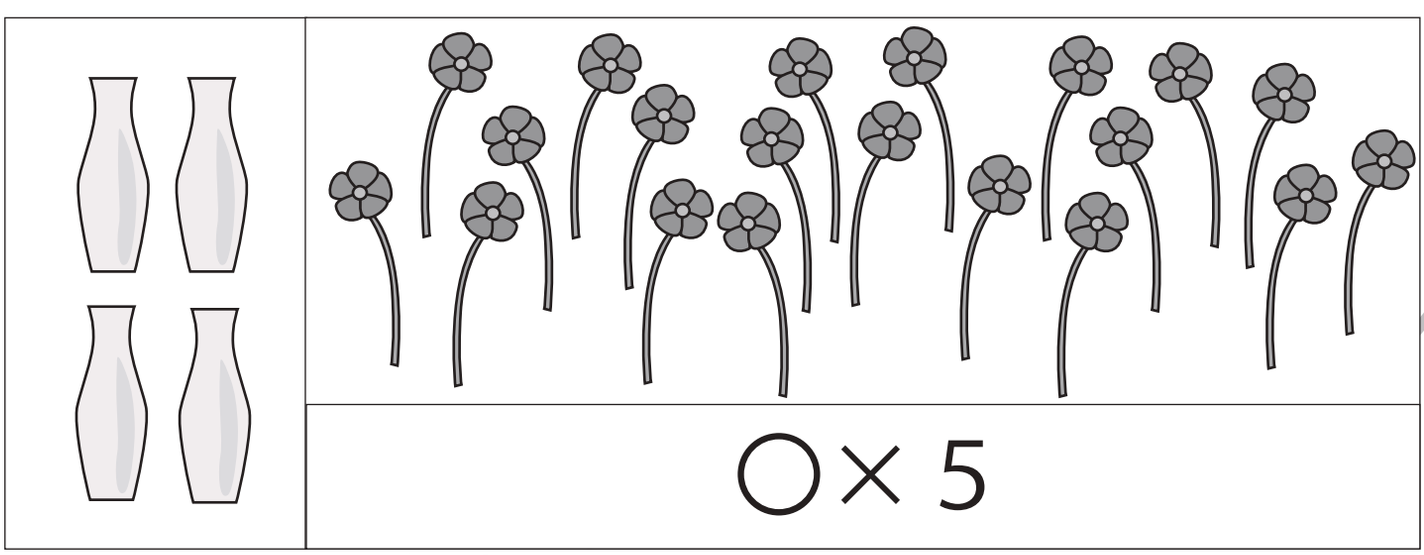

左の花瓶に右の四角の中の花を同じ数になるように分けると１つの花瓶に入れる花は何本になりますか。
その数だけ〇を下の四角に書きましょう。

※１. このプリントは、しながわ・目黒こどもスクールのウェブサイトでダウンロードができます。無断複写・引用はご遠慮ください。
※２. このプリントを活用したオンライン授業のスケジュールは、しながわ・目黒こどもスクールのウェブサイトでご確認ください。
ICT 教育の小学校受験
しながわ・目黒こどもスクール
© こどもスクール ltd.

おうちで、やろう。

Study at home. 小学校受験の家庭学習教材

数量：複合１

一番上の太い四角の中に色々な形があります。
（クマ）それぞれの四角の中にある形の数をかぞえて、その数だけ〇をかきます。
（ヒツジ）それぞれの形の中で数が一番多いものに〇、一番少ないものに△をつけます。

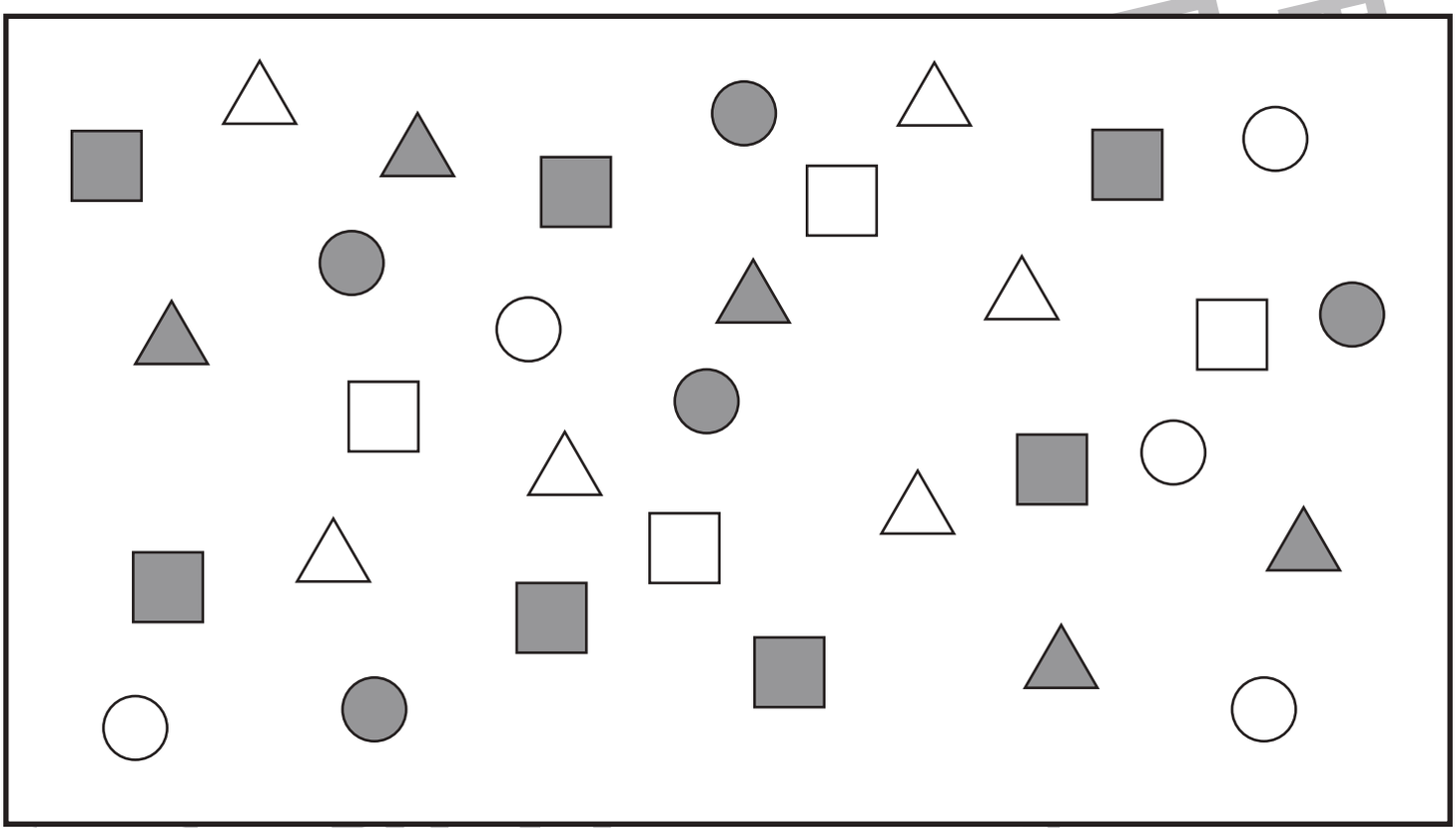

●	△	■
〇× 5	〇× 6	〇× 7

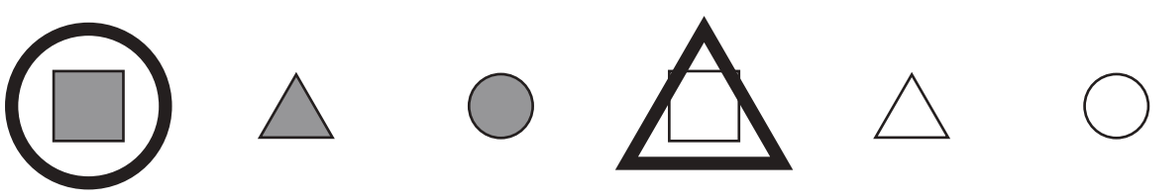

※１. このプリントは、しながわ・目黒こどもスクールのウェブサイトでダウンロードができます。無断複写・引用はご遠慮ください。
※２. このプリントを活用したオンライン授業のスケジュールは、しながわ・目黒こどもスクールのウェブサイトでご確認ください。

ICT 教育の小学校受験
しながわ・目黒こどもスクール
© こどもスクール ltd.