おうちで、やろう。

Study at home. 小学校受験の家庭学習教材

常識：季節２

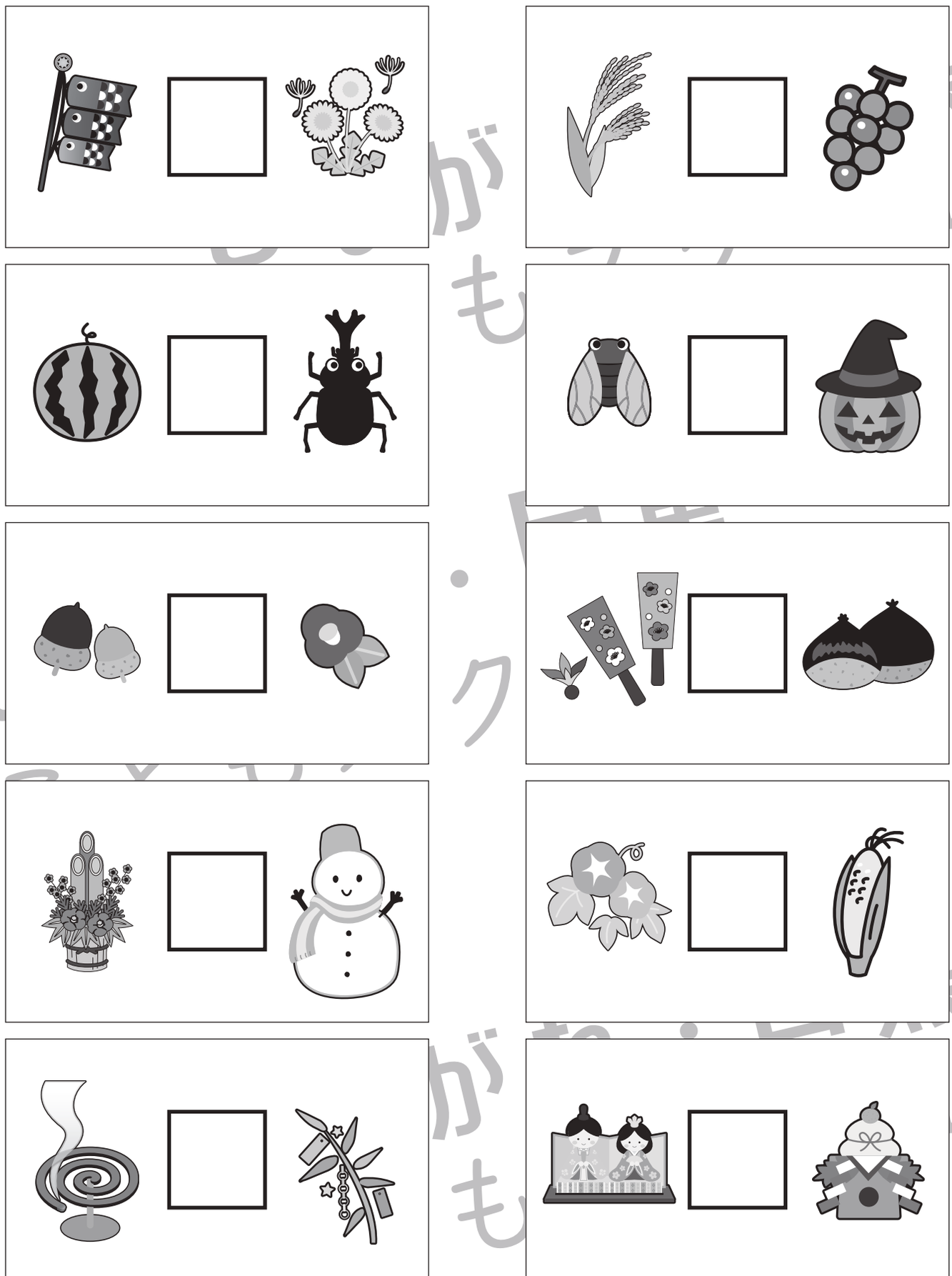

四角の中の２つの絵の季節が同じときは○を、違うときは × を真ん中の太い四角の中にかきます。

※１. このプリントは、しながわ・目黒こどもスクールのウェブサイトでダウンロードができます。無断複写・引用はご遠慮ください。
※２. このプリントを活用したオンライン授業のスケジュールは、しながわ・目黒こどもスクールのウェブサイトでご確認ください。

ICT 教育の小学校受験
しながわ・目黒こどもスクール
© こどもスクール ltd.

常識：季節３

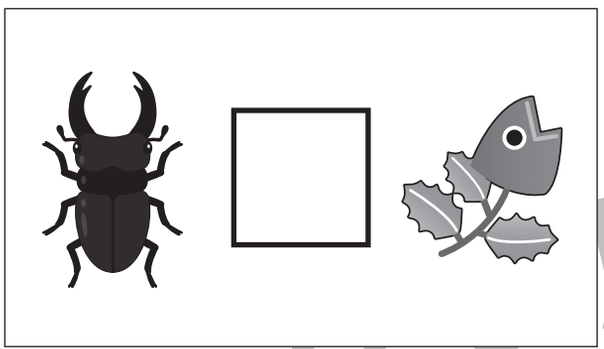

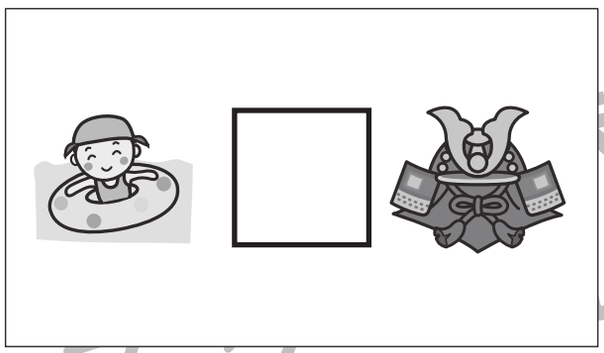

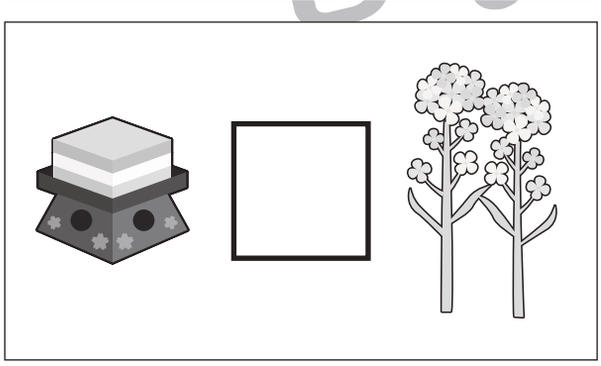

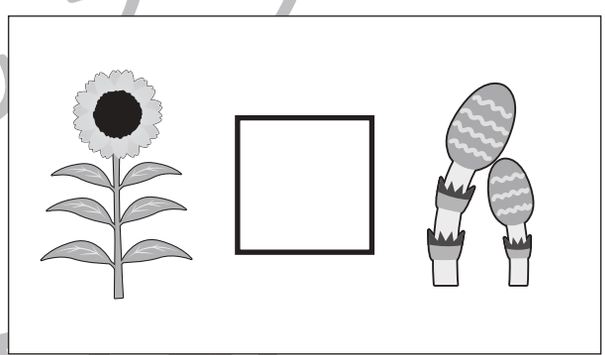

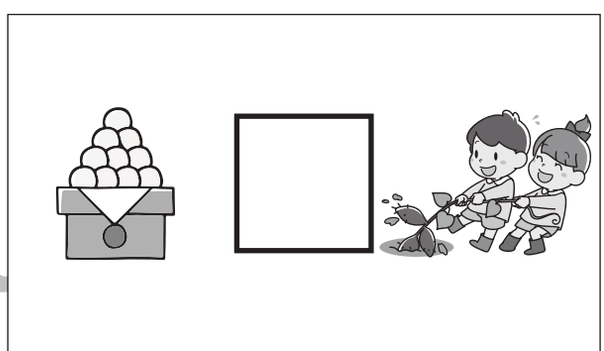

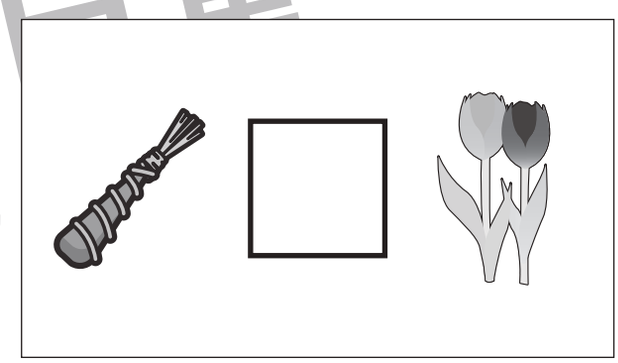

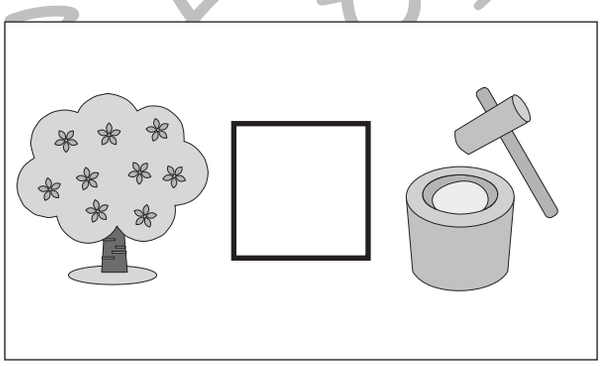

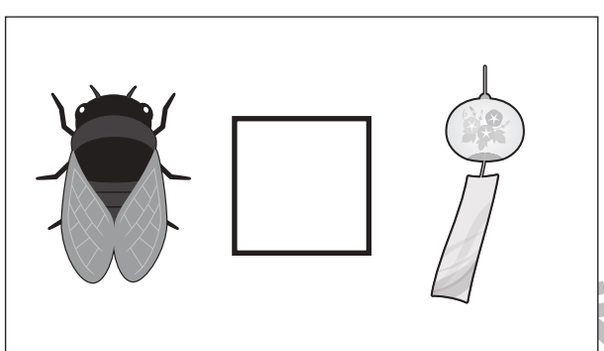

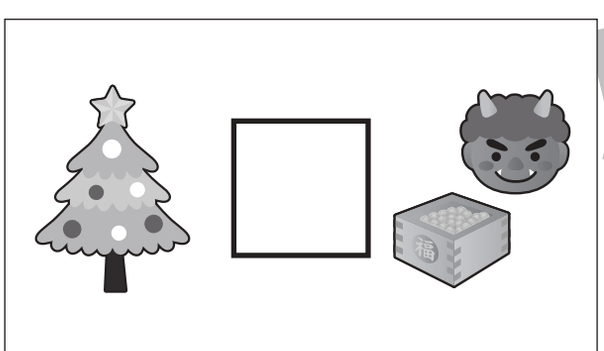

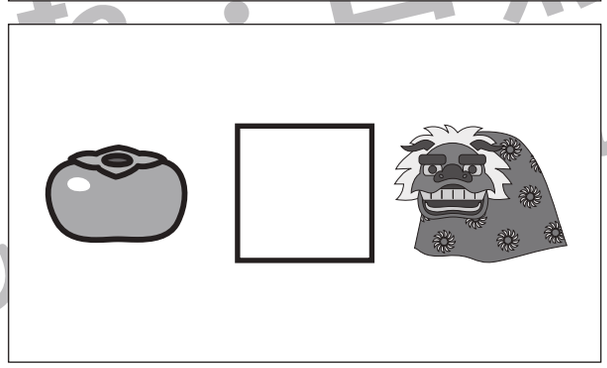

四角の中の２つの絵の季節が同じときは○を、違うときは × を真ん中の太い四角の中にかきます。

※1. このプリントは、しながわ・目黒こどもスクールのウェブサイトでダウンロードができます。無断複写・引用はご遠慮ください。
※2. このプリントを活用したオンライン授業のスケジュールは、しながわ・目黒こどもスクールのウェブサイトでご確認ください。

ICT 教育の小学校受験
しながわ・目黒こどもスクール
© こどもスクール ltd.

おうちで、やろう。
Study at home. 小学校受験の家庭学習教材

図形：折り重ね４

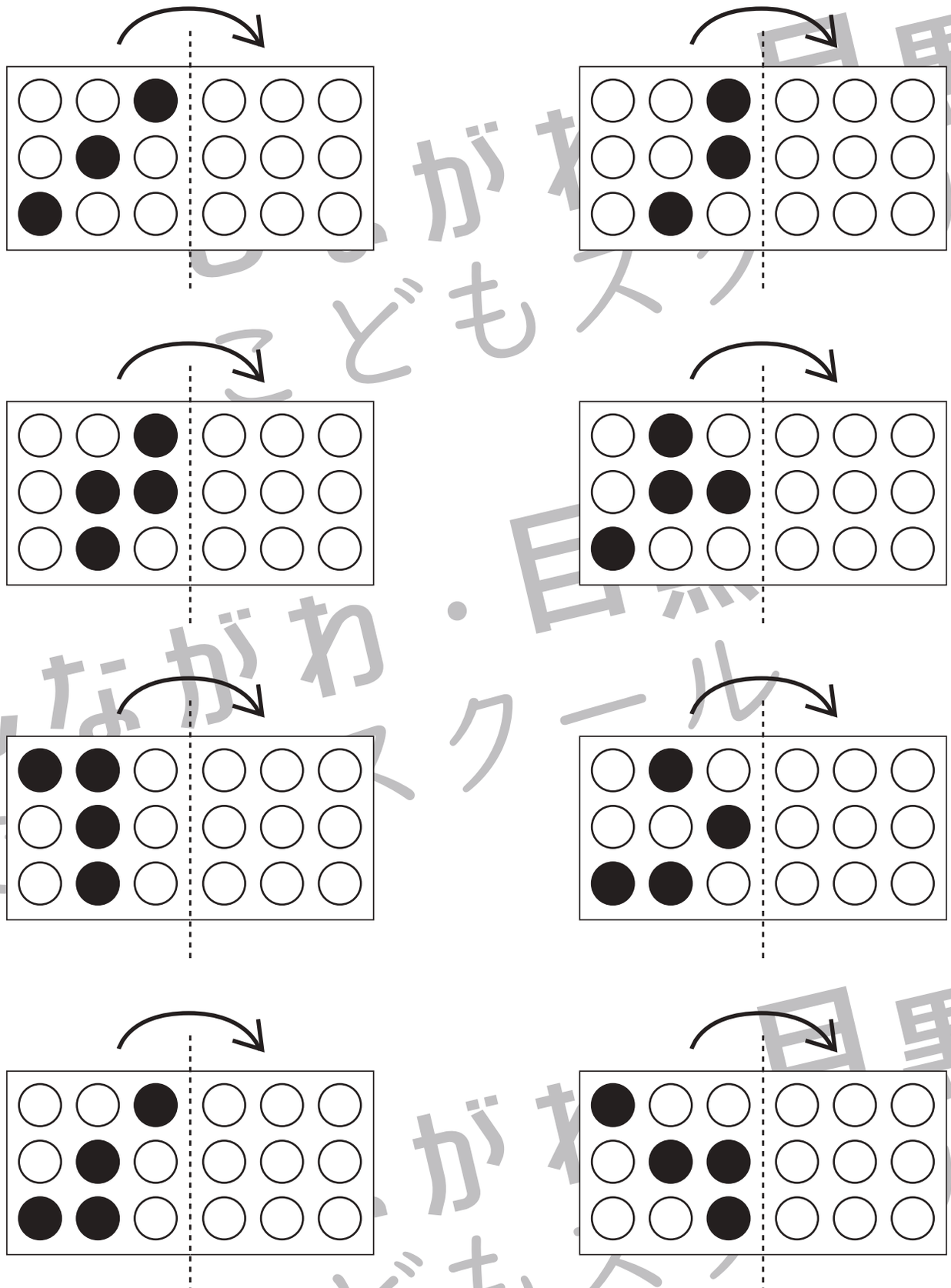

真ん中の太い線で矢印の方向へ折り重ねたときの見え方を考えて右の○を塗ります。

しながわ・目黒こどもスクール

※1. このプリントは、しながわ・目黒こどもスクールのウェブサイトでダウンロードができます。無断複写・引用はご遠慮ください。
※2. このプリントを活用したオンライン授業のスケジュールは、しながわ・目黒こどもスクールのウェブサイトでご確認ください。
ICT 教育の小学校受験 しながわ・目黒こどもスクール
© こどもスクール Ltd.

おうちで、やろう。
Study at home. 小学校受験の家庭学習教材

図形：折り重ね５

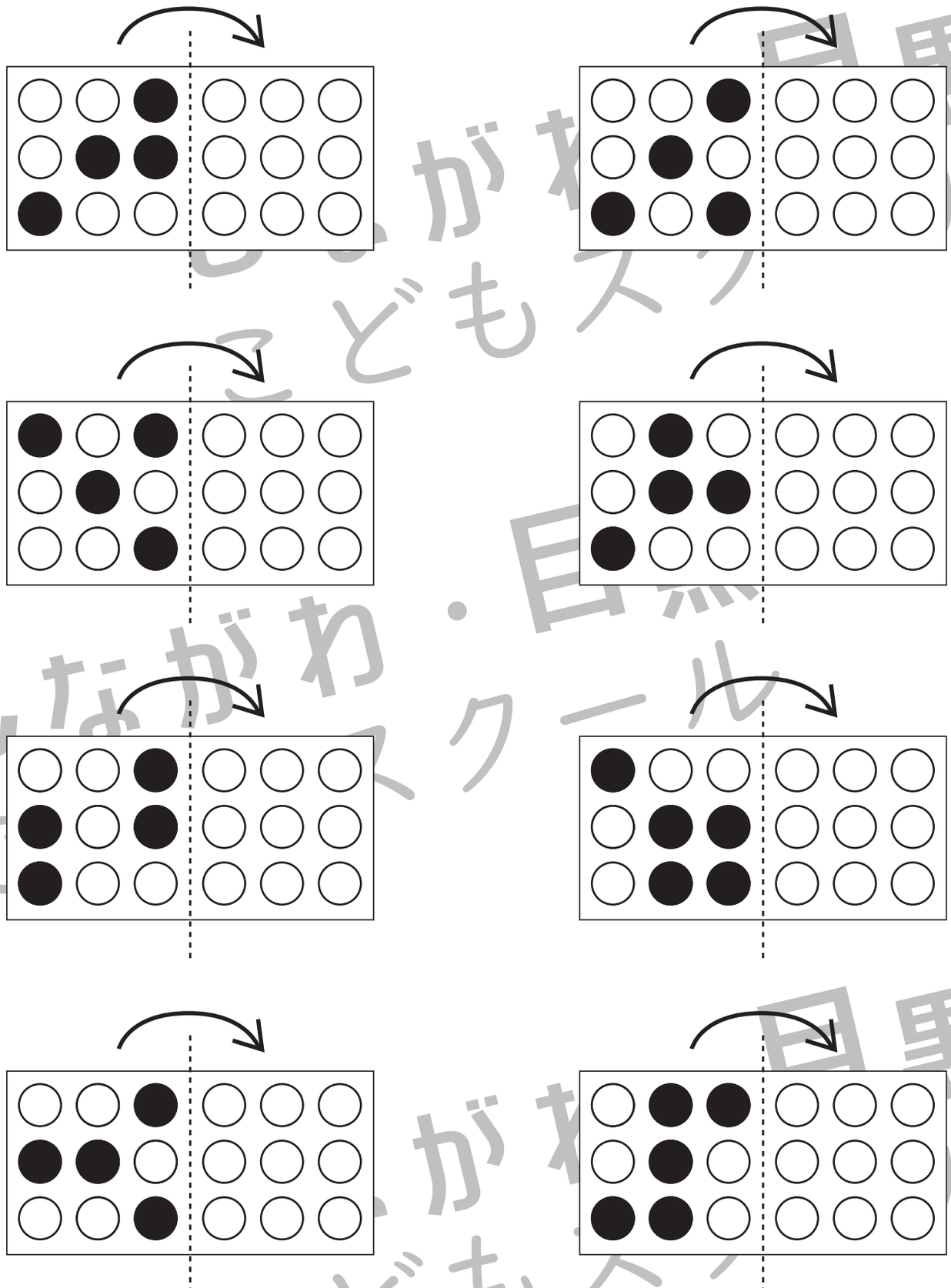

真ん中の太い線で矢印の方向へ折り重ねたときの見え方を考えて右の○を塗ります。

しながわ・目黒こどもスクール

※1. このプリントは、しながわ・目黒こどもスクールのウェブサイトでダウンロードができます。無断複写・引用はご遠慮ください。
※2. このプリントを活用したオンライン授業のスケジュールは、しながわ・目黒こどもスクールのウェブサイトでご確認ください。
ICT 教育の小学校受験 しながわ・目黒こどもスクール
© こどもスクール ltd.

おうちで、やろう。
Study at home. 小学校受験の家庭学習教材

図形：折り重ね6

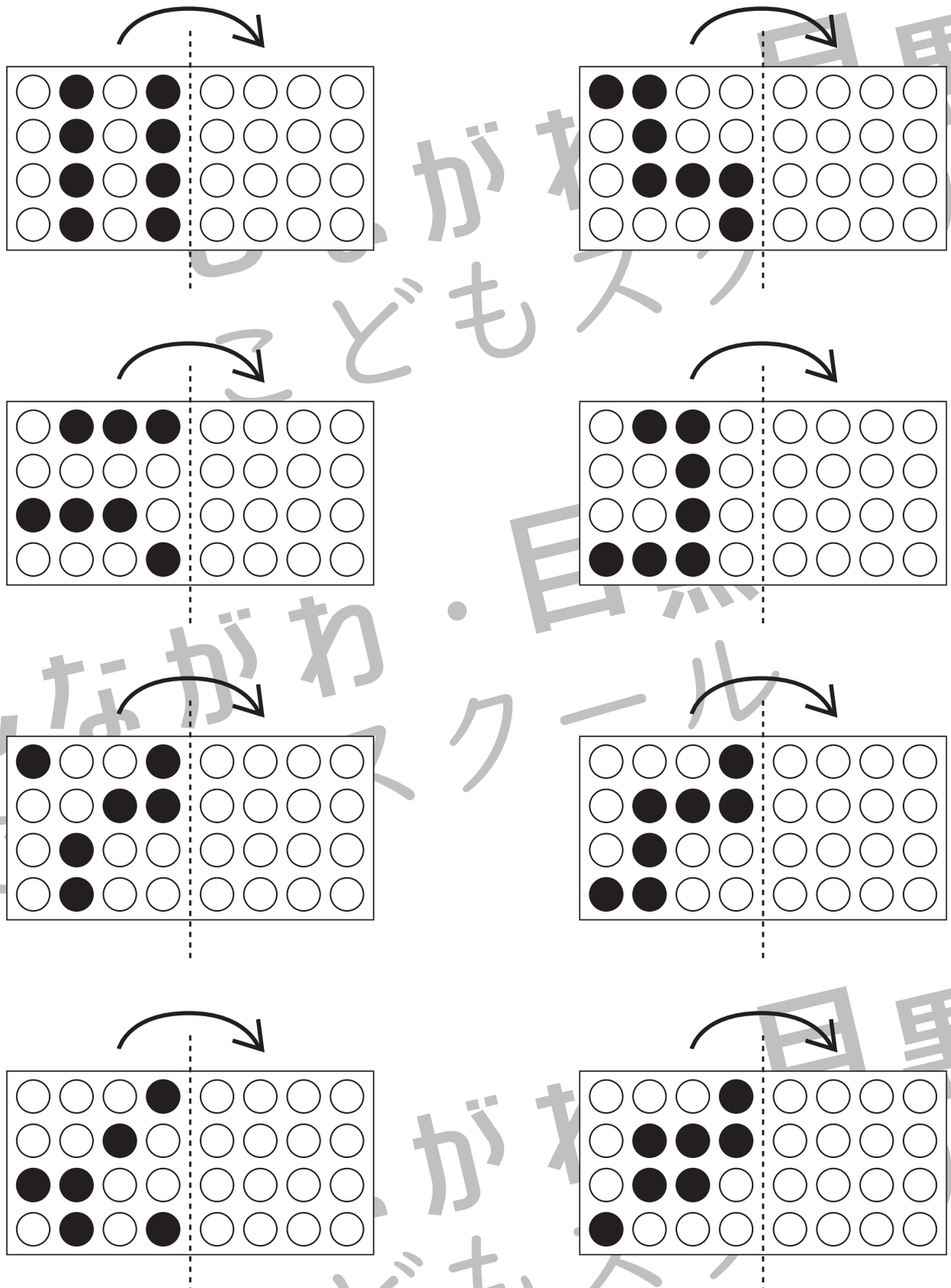

真ん中の太い線で矢印の方向へ折り重ねたときの見え方を考えて右の○を塗ります。

しながわ・目黒こどもスクール

※1. このプリントは、しながわ・目黒こどもスクールのウェブサイトでダウンロードができます。無断複写・引用はご遠慮ください。
※2. このプリントを活用したオンライン授業のスケジュールは、しながわ・目黒こどもスクールのウェブサイトでご確認ください。
ICT 教育の小学校受験 しながわ・目黒こどもスクール
© こどもスクール Ltd.

おうちで、やろう。

Study at home. 小学校受験の家庭学習教材

図形：点図形１

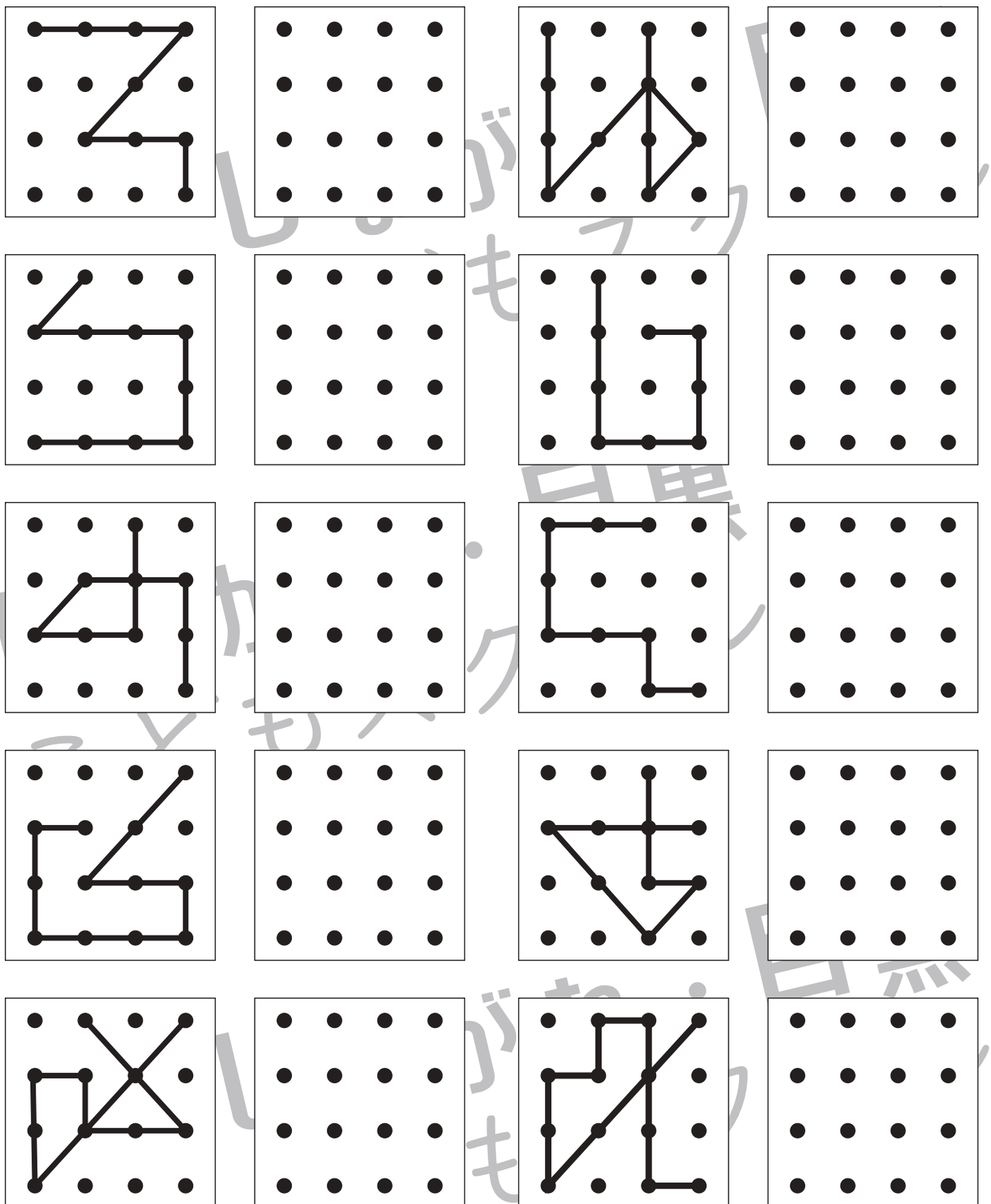

左のお手本と同じになるように右の四角に線をかきます。　※このプリントに解答はありません。

しながわ・目黒こどもスクール

※１. このプリントは、しながわ・目黒こどもスクールのウェブサイトでダウンロードができます。無断複写・引用はご遠慮ください。
※２. このプリントを活用したオンライン授業のスケジュールは、しながわ・目黒こどもスクールのウェブサイトでご確認ください。

ICT 教育の小学校受験
しながわ・目黒こどもスクール
© こどもスクール ltd.

おうちで、やろう。
Study at home. 小学校受験の家庭学習教材

推理：四方観察１

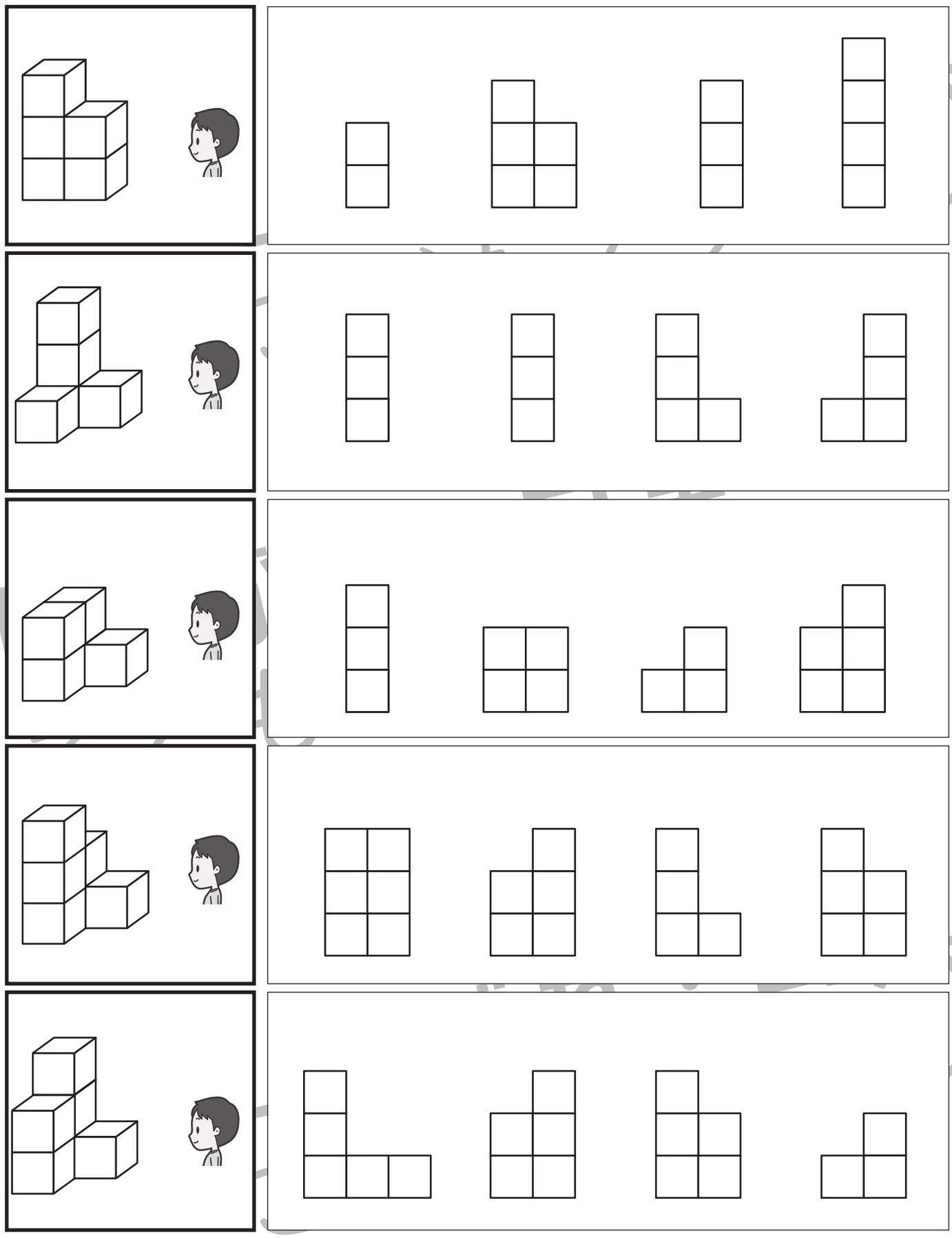

左の太い四角の中の積み木がお手本です。このお手本を男の子の方（右側）から見たときの見え方を考えます。
ただしいものを右の４つの中から選んで〇をつけます。

※１. このプリントは、しながわ・目黒こどもスクールのウェブサイトでダウンロードができます。無断複写・引用はご遠慮ください。
※２. このプリントを活用したオンライン授業のスケジュールは、しながわ・目黒こどもスクールのウェブサイトでご確認ください。
ICT 教育の小学校受験
しながわ・目黒こどもスクール
© こどもスクール ltd.

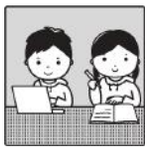

おうちで、やろう。

Study at home. 小学校受験の家庭学習教材

推理：四方観察２

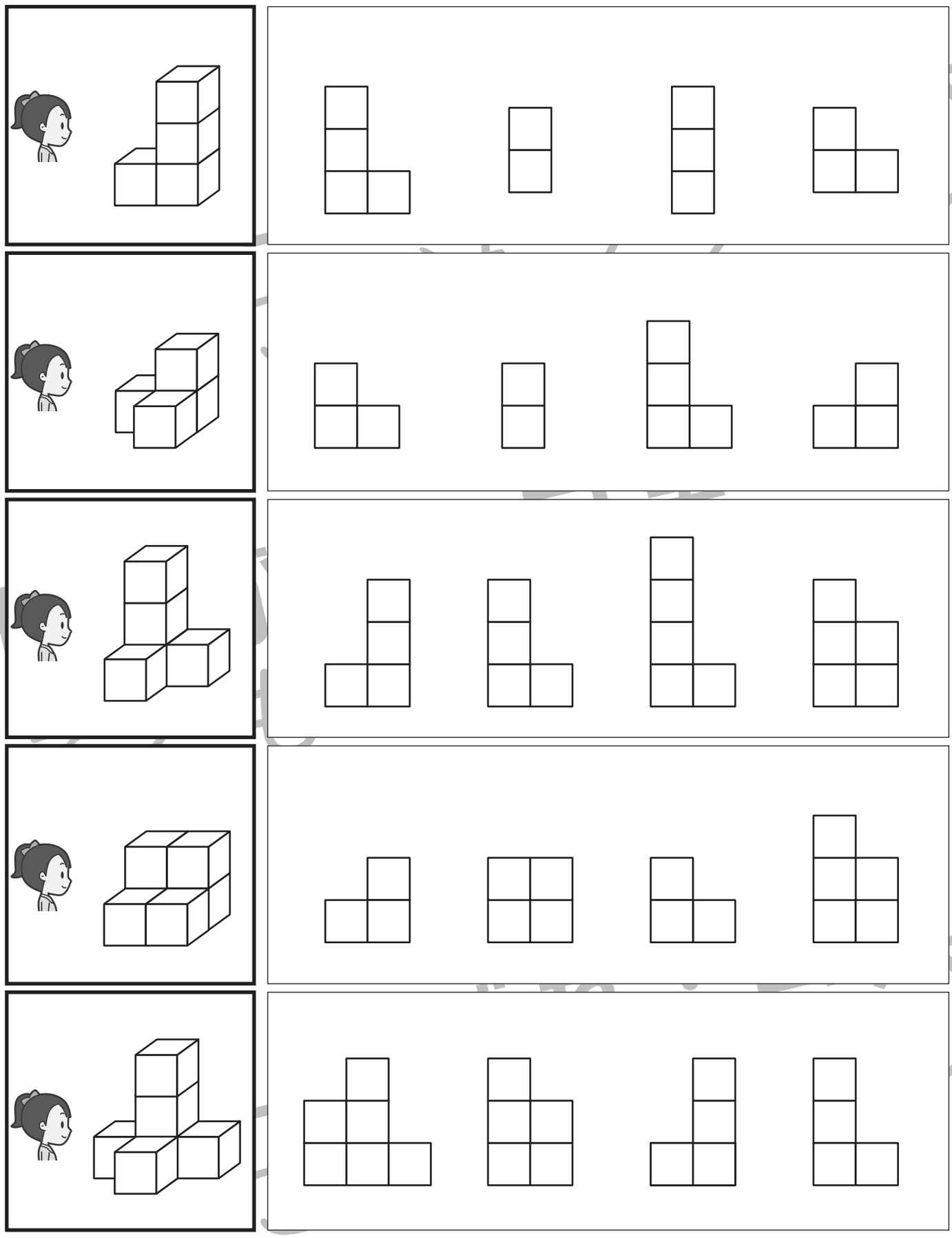

左の太い四角の中の積み木がお手本です。このお手本を女の子の方（左側）から見たときの見え方を考えます。
ただしいものを右の４つの中から選んで〇をつけます。

※１. このプリントは、しながわ・目黒こどもスクールのウェブサイトでダウンロードができます。無断複写・引用はご遠慮ください。
※２. このプリントを活用したオンライン授業のスケジュールは、しながわ・目黒こどもスクールのウェブサイトでご確認ください。

ICT 教育の小学校受験
しながわ・目黒こどもスクール
© こどもスクール ltd.

おうちで、やろう。
Study at home. 小学校受験の家庭学習教材

推理：四方観察３

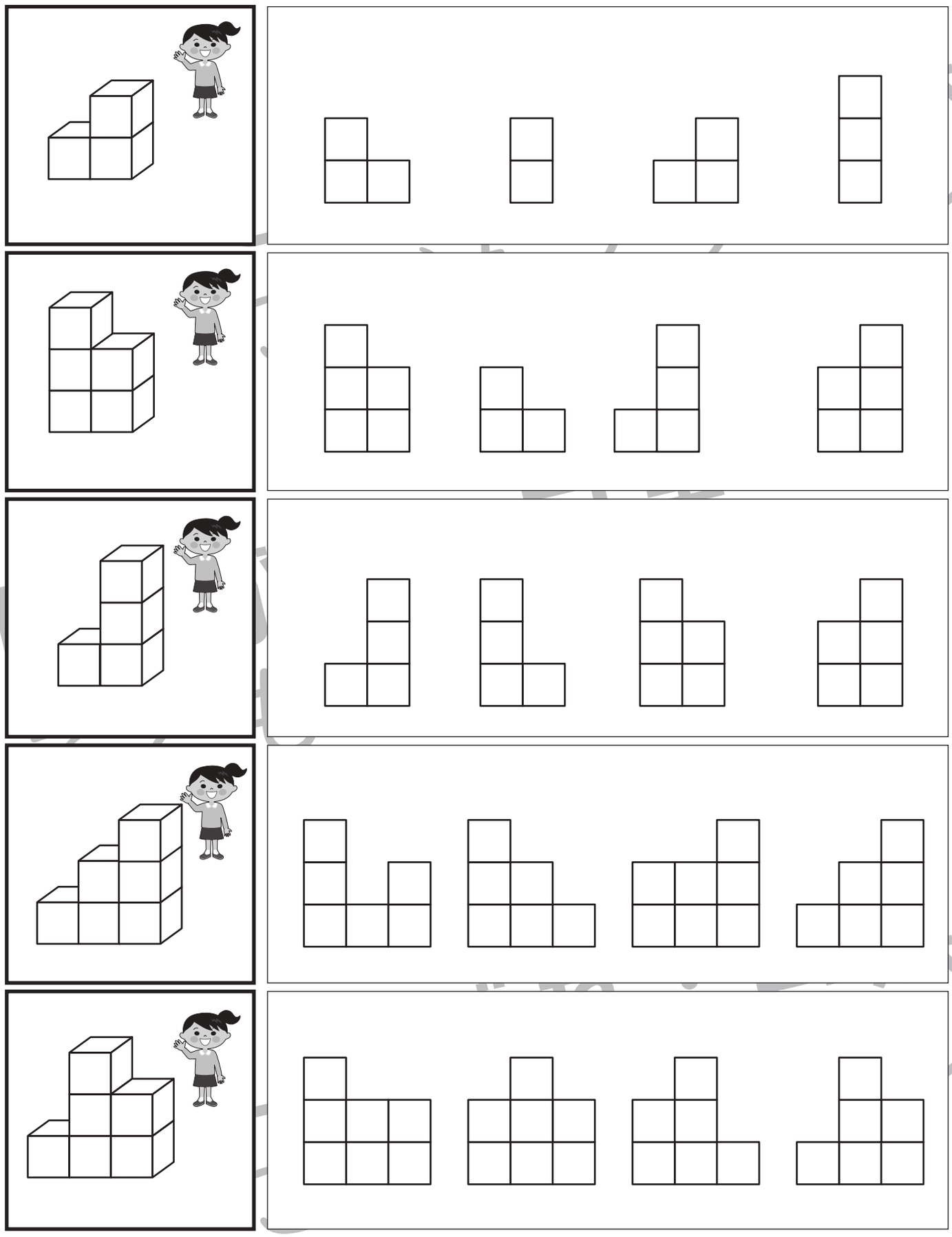

左の太い四角の中の積み木がお手本です。このお手本を女の子の方（後ろ）から見たときの見え方を考えます。
ただしいものを右の４つの中から選んで〇をつけます。

※１. このプリントは、しながわ・目黒こどもスクールのウェブサイトでダウンロードができます。無断複写・引用はご遠慮ください。
※２. このプリントを活用したオンライン授業のスケジュールは、しながわ・目黒こどもスクールのウェブサイトでご確認ください。
ICT 教育の小学校受験
しながわ・目黒こどもスクール
© こどもスクール ltd.

おうちで、やろう。
Study at home. 小学校受験の家庭学習教材

推理：四方観察４

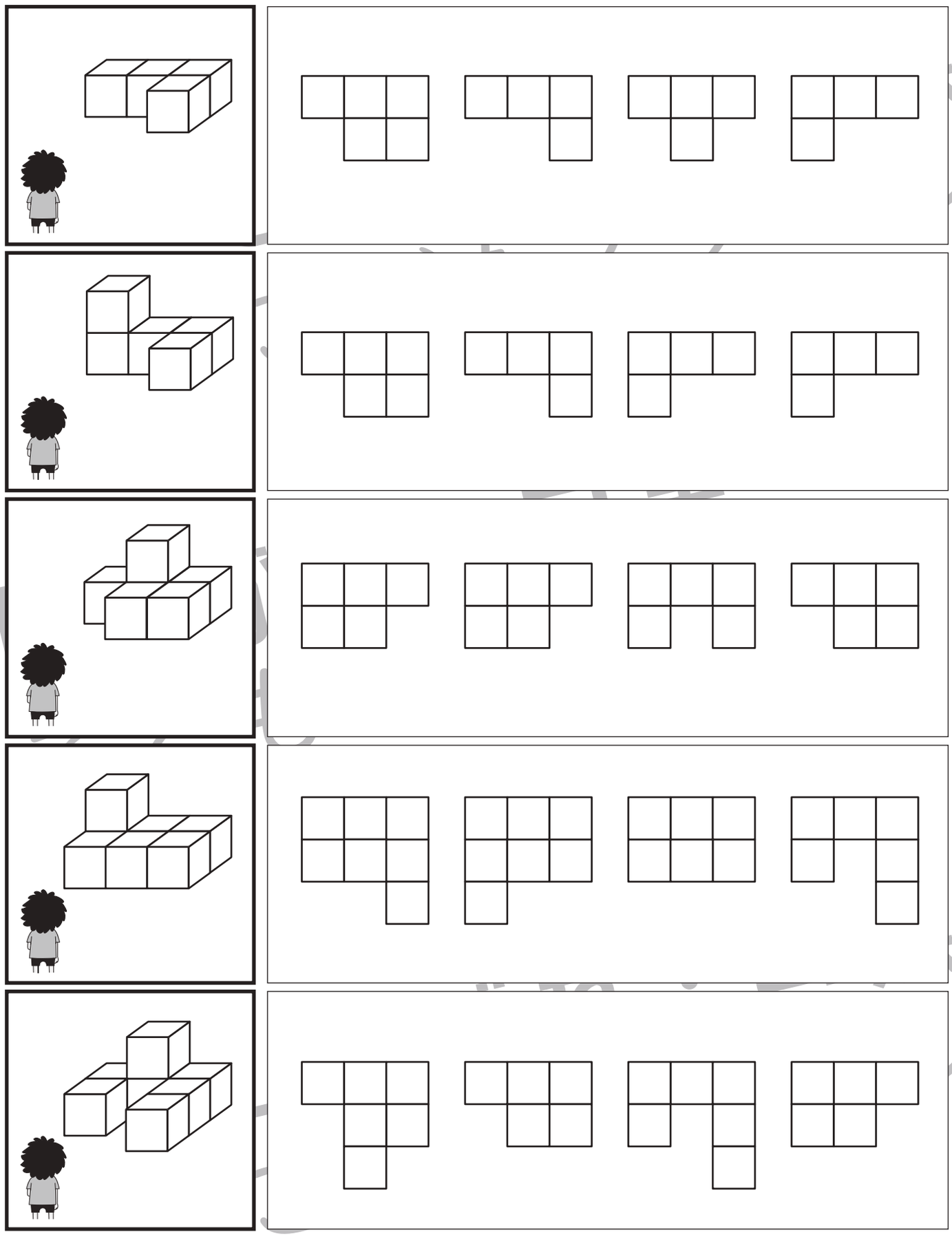

左の太い四角の中の積み木がお手本です。このお手本を男の子が上からのぞいて（上から）見たときの見え方を考えます。
正しいものを右の４つの中から選んで〇をつけます。

※１. このプリントは、しながわ・目黒こどもスクールのウェブサイトでダウンロードができます。無断複写・引用はご遠慮ください。
※２. このプリントを活用したオンライン授業のスケジュールは、しながわ・目黒こどもスクールのウェブサイトでご確認ください。
ICT 教育の小学校受験
しながわ・目黒こどもスクール
© こどもスクール ltd.