指示の聞き取り３

①三角を橙色のクーピー、四角を青色のクーピーで塗ります。
②三つ並んだ形のうち、丸と四角を黄色のクーピーで、三角を赤色のクーピーで塗ります。
③丸が５つ並んでいます。左から４番目と５番目の丸を緑色のクーピーで塗ります。

①

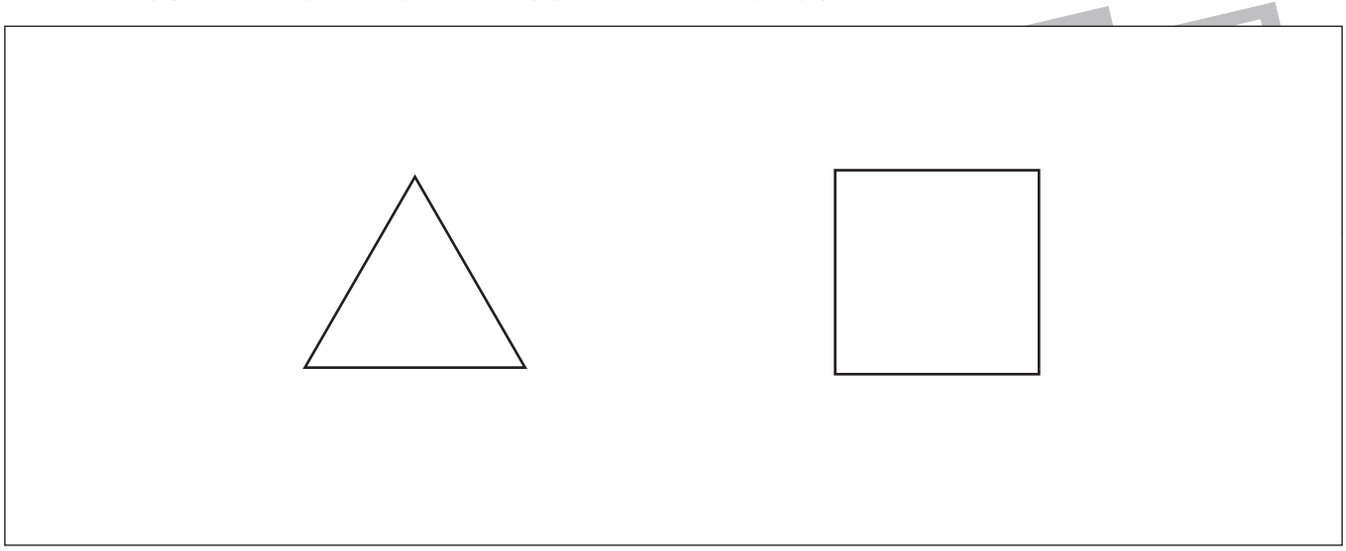

②

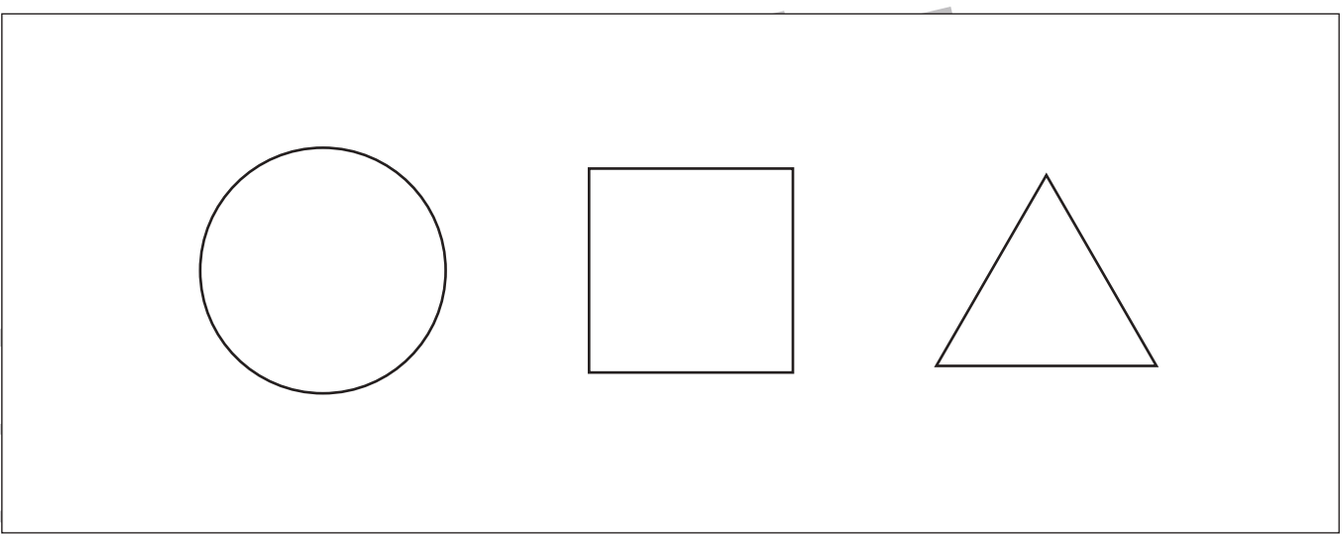

③

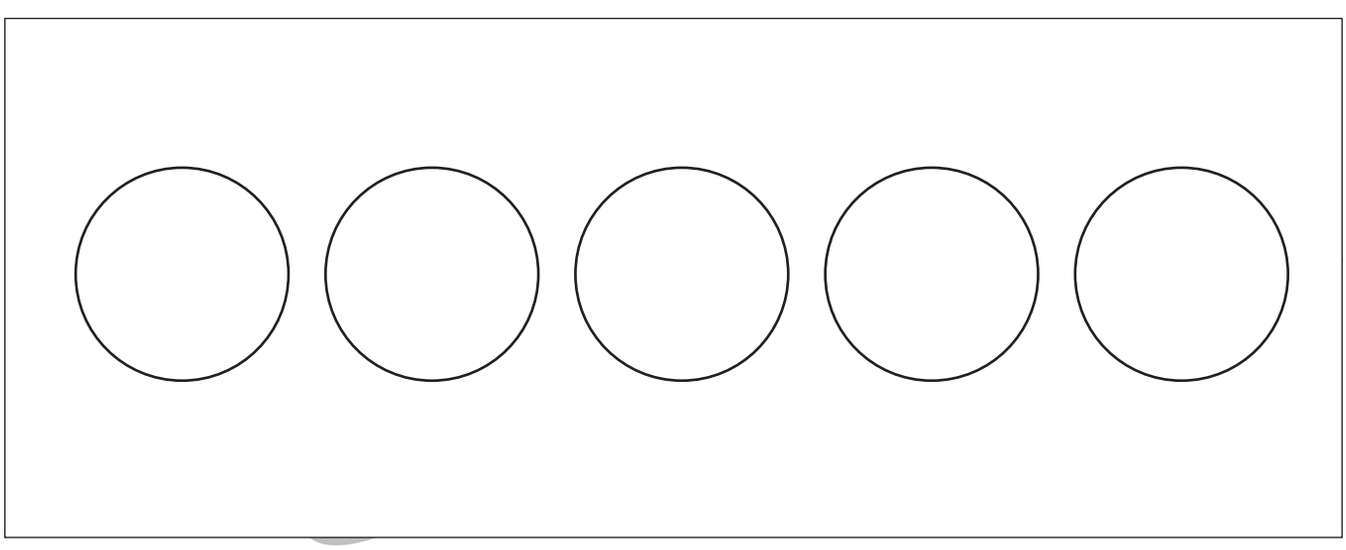

※1. このプリントは、しながわ・目黒こどもスクールのウェブサイトでダウンロードができます。無断複写・引用はご遠慮ください。
※2. このプリントを活用したオンライン授業のスケジュールは、しながわ・目黒こどもスクールのウェブサイトでご確認ください。
ICT 教育の小学校受験
しながわ・目黒こどもスクール
© こどもスクール Ltd.

おうちで、やろう。年中児版
Study at home. 小学校受験の家庭学習教材

言語：音の数２

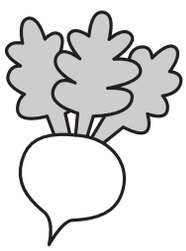

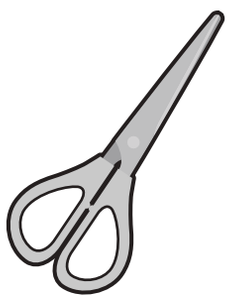

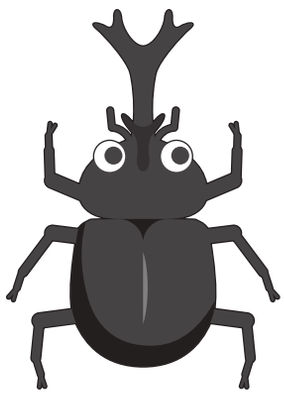

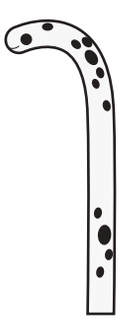

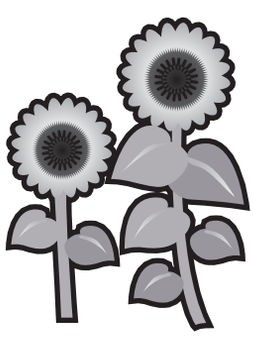

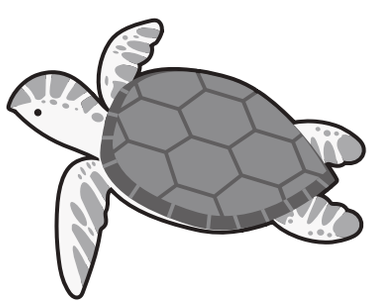

それぞれの名前の音の数だけ下の〇をなぞります。

※1. このプリントは、しながわ・目黒こどもスクールのウェブサイトでダウンロードができます。無断複写・引用はご遠慮ください。
※2. このプリントを活用したオンライン授業のスケジュールは、しながわ・目黒こどもスクールのウェブサイトでご確認ください。
しながわ・目黒こどもスクール
©こどもスクール

おうちで、やろう。年中児版

Study at home. 小学校受験の家庭学習教材

図形：回転１

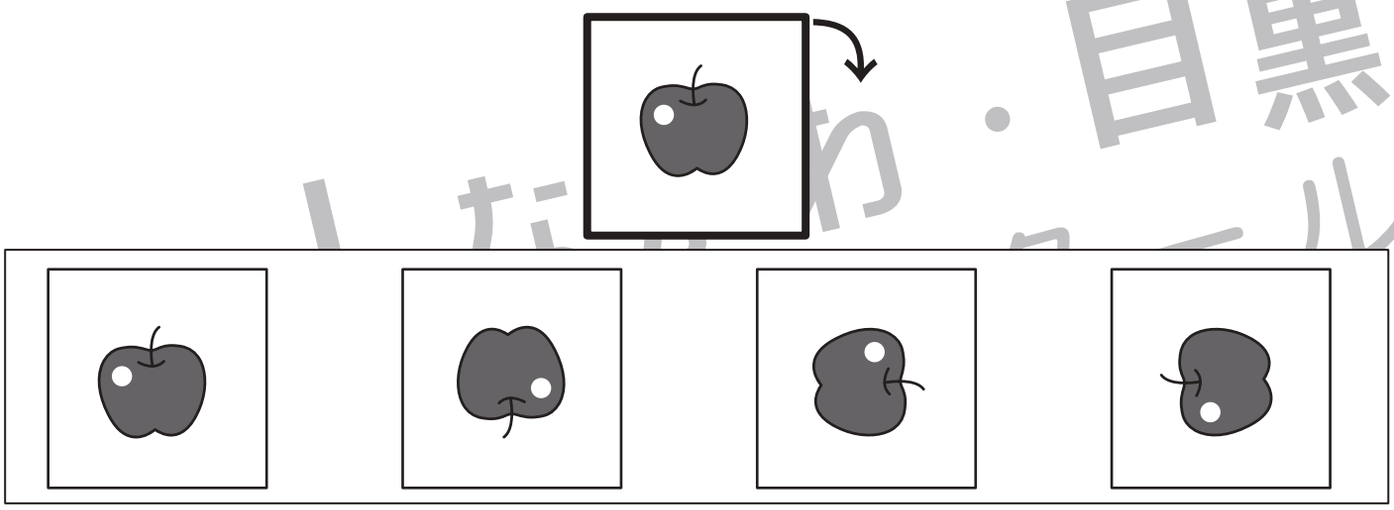

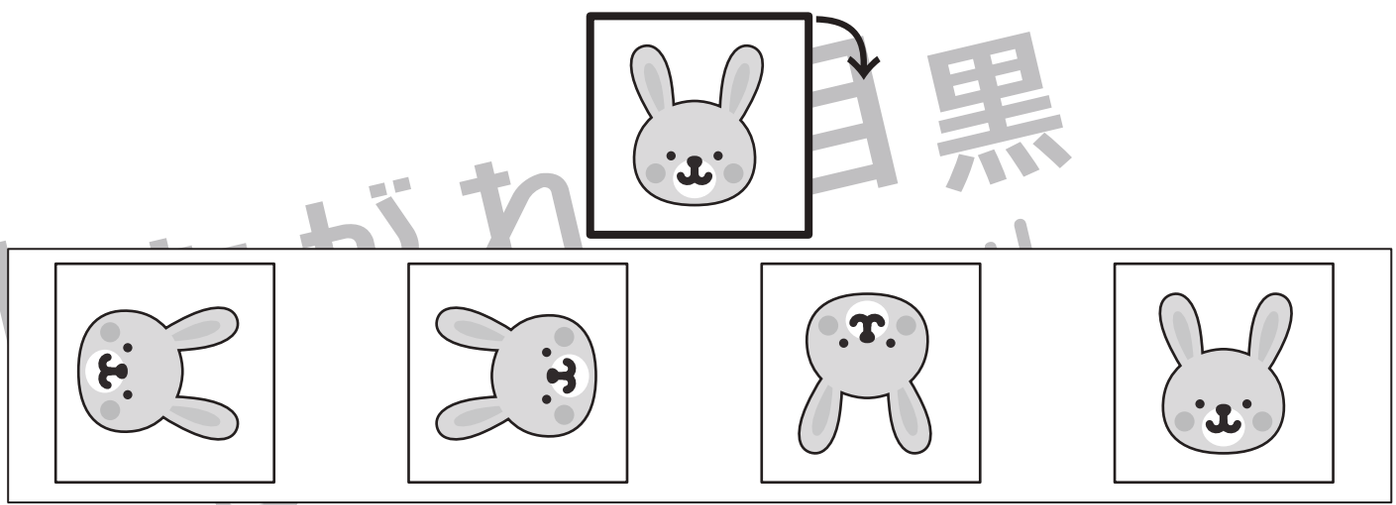

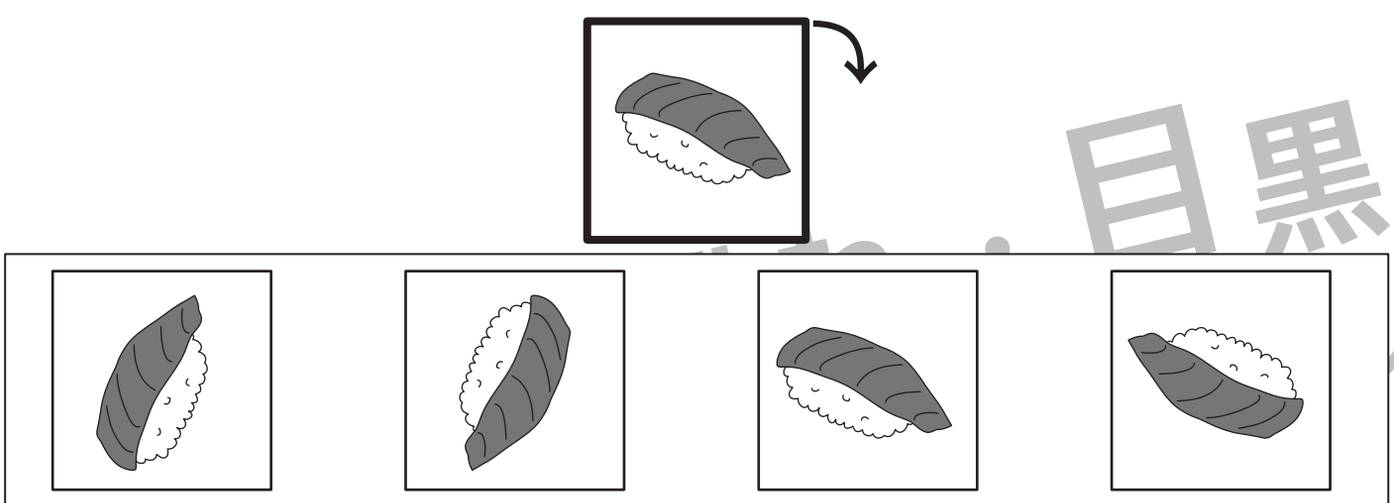

太い四角の中の絵を矢印の方向に１回倒すと、下の４つのどの絵になりますか。その絵に〇をつけましょう。

しながわ・目黒こどもスクール

※１. このプリントは、しながわ・目黒こどもスクールのウェブサイトでダウンロードができます。無断複写・引用はご遠慮ください。
※２. このプリントを活用したオンライン授業のスケジュールは、しながわ・目黒こどもスクールのウェブサイトでご確認ください。

ICT 教育の小学校受験
しながわ・目黒こどもスクール
© こどもスクール ltd.

図形：回転２

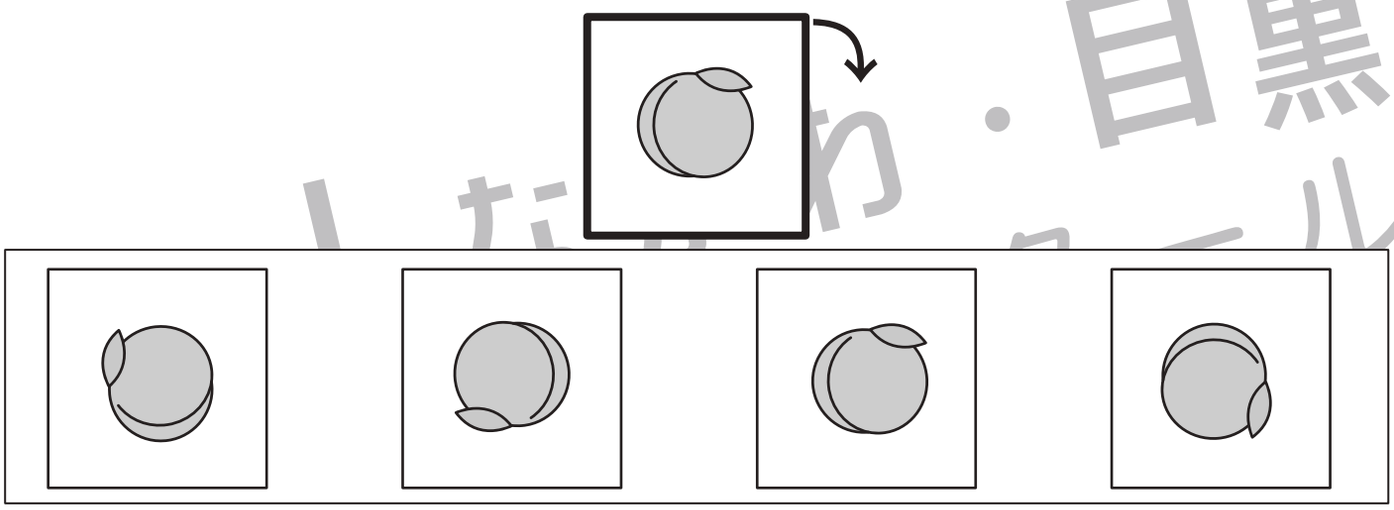

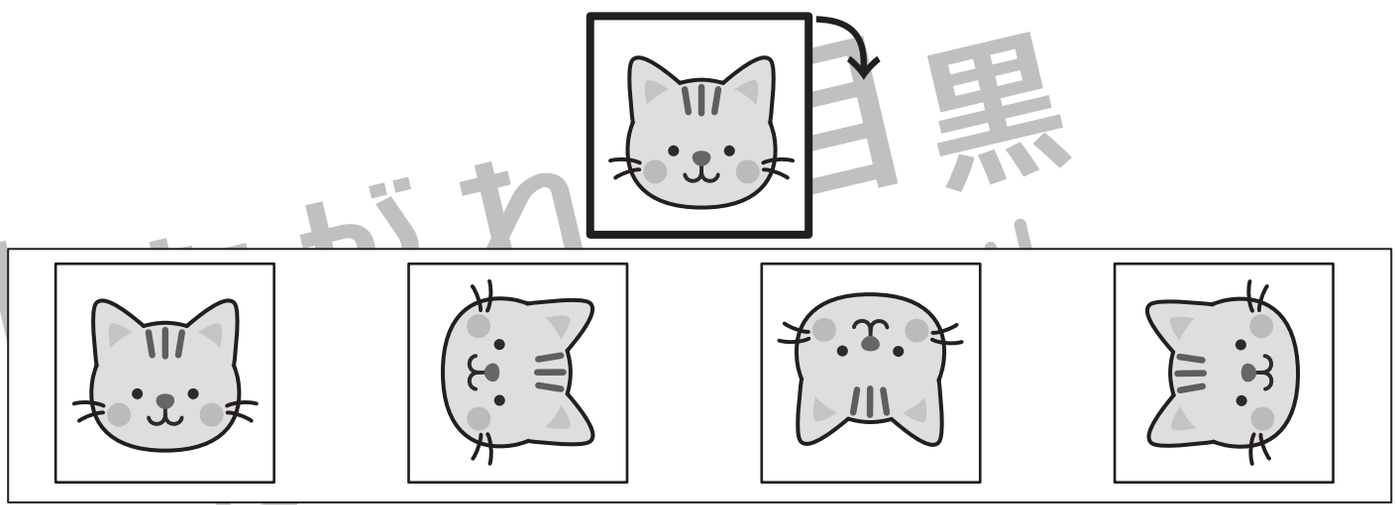

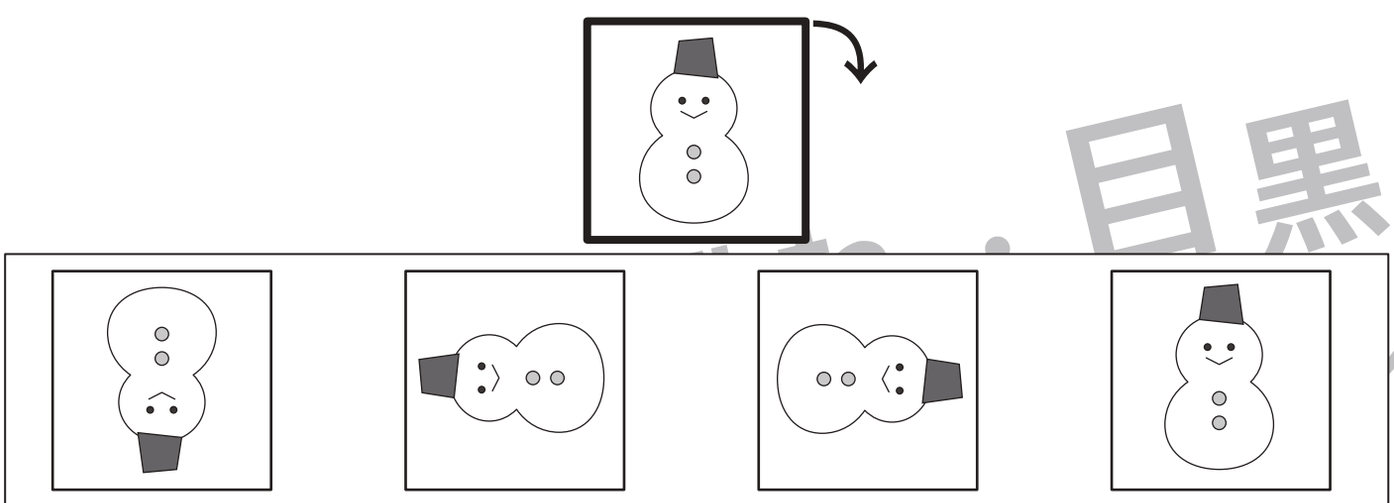

太い四角の中の絵を矢印の方向に１回倒すと、下の４つのどの絵になりますか。その絵に〇をつけましょう。

※１. このプリントは、しながわ・目黒こどもスクールのウェブサイトでダウンロードができます。無断複写・引用はご遠慮ください。
※２. このプリントを活用したオンライン授業のスケジュールは、しながわ・目黒こどもスクールのウェブサイトでご確認ください。
ICT 教育の小学校受験
しながわ・目黒こどもスクール
© こどもスクール ltd.

数量：計数７

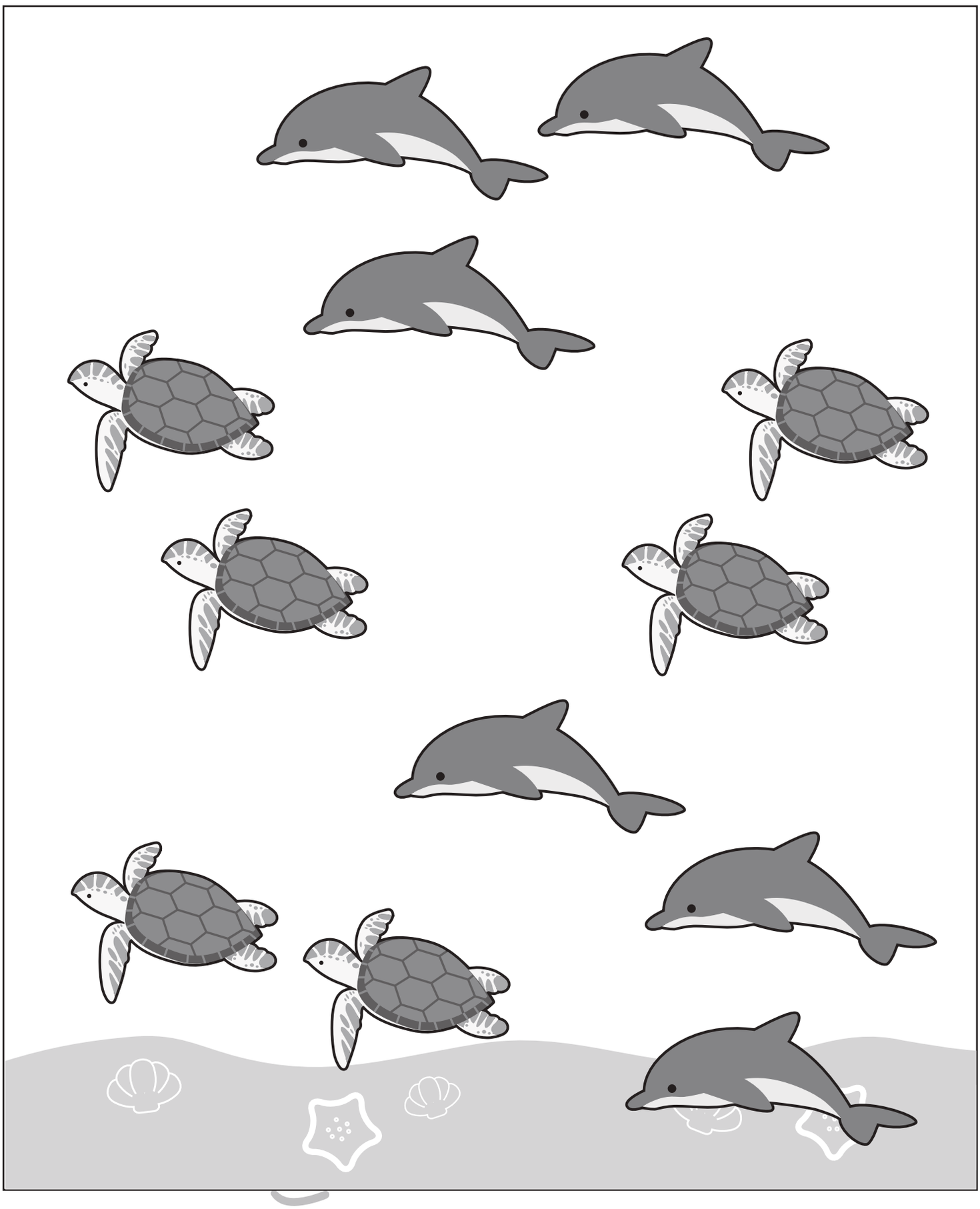

カメを２匹ずつ、イルカを３頭ずつ囲みましょう。

※1. このプリントは、しながわ・目黒こどもスクールのウェブサイトでダウンロードができます。無断複写・引用はご遠慮ください。
※2. このプリントを活用したオンライン授業のスケジュールは、しながわ・目黒こどもスクールのウェブサイトでご確認ください。
ICT 教育の小学校受験
しながわ・目黒こどもスクール
© こどもスクール Ltd.

推理：影３

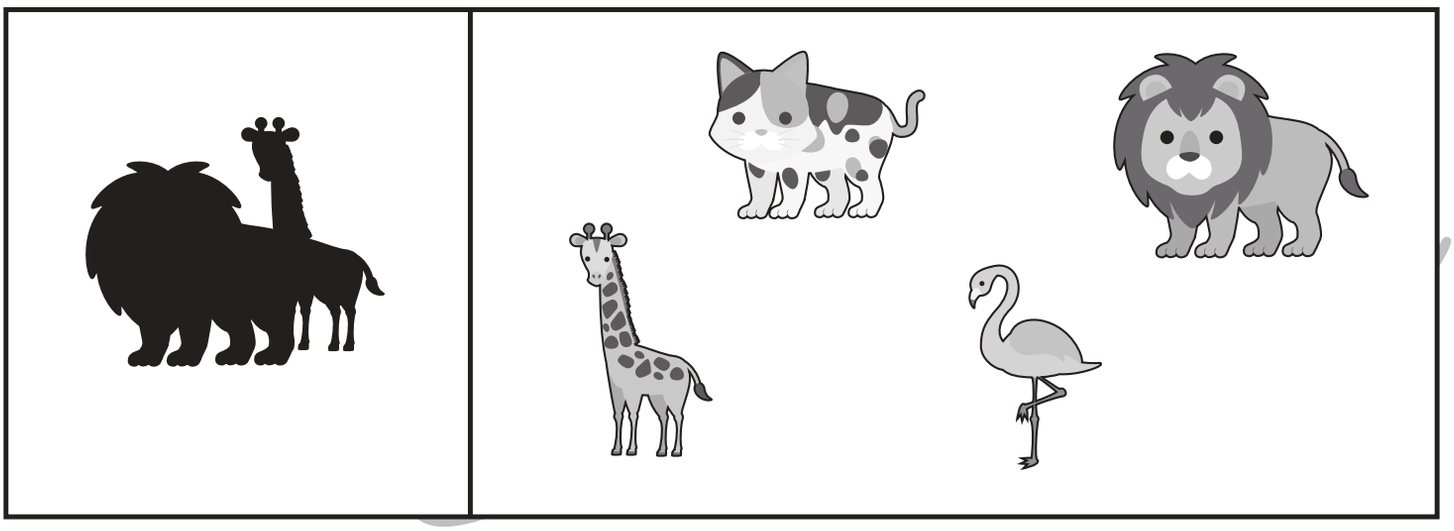

左の四角の中は動物が影になって重なっています。影になっている動物を右の四角の中から見つけて〇をつけます。

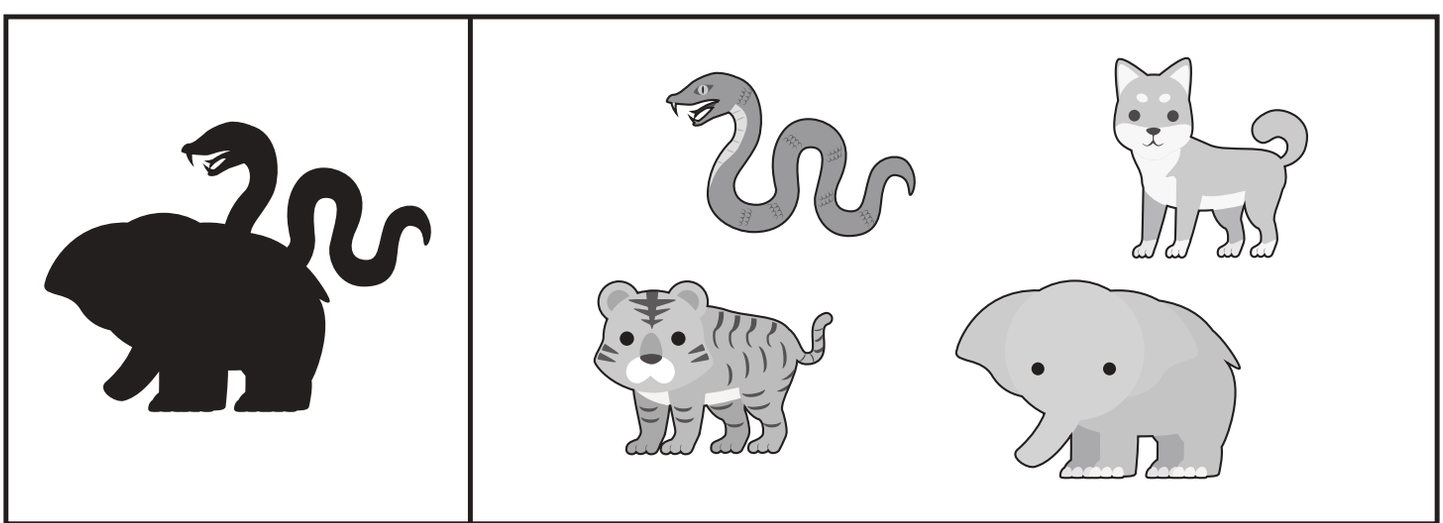

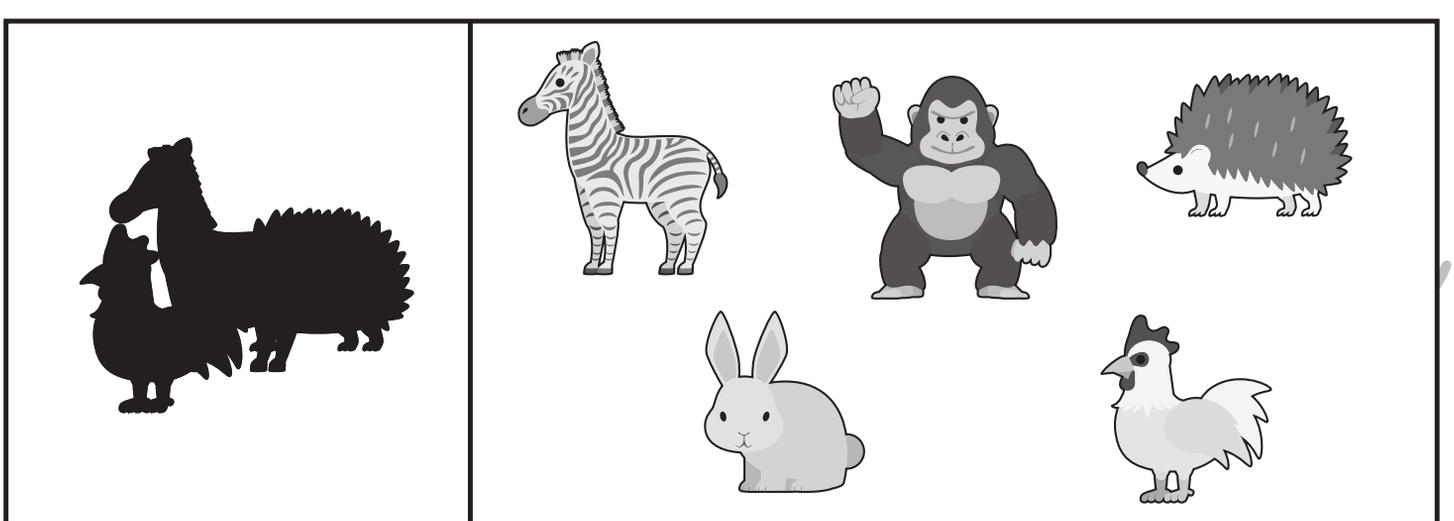

※1. このプリントは、しながわ・目黒こどもスクールのウェブサイトでダウンロードができます。無断複写・引用はご遠慮ください。
※2. このプリントを活用したオンライン授業のスケジュールは、しながわ・目黒こどもスクールのウェブサイトでご確認ください。
ICT 教育の小学校受験 しながわ・目黒こどもスクール
© こどもスクール Ltd.

おうちで、やろう。年中児版

Study at home. 小学校受験の家庭学習教材

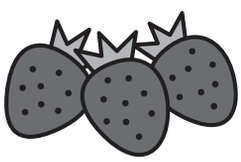

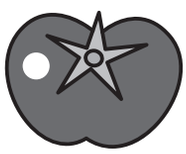

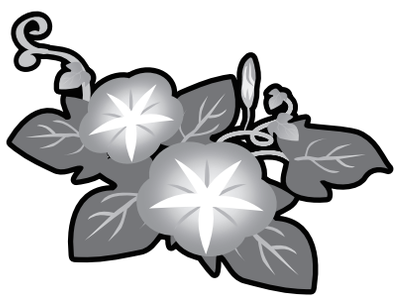

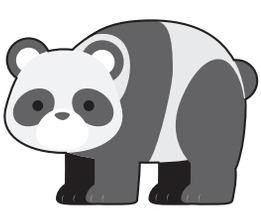

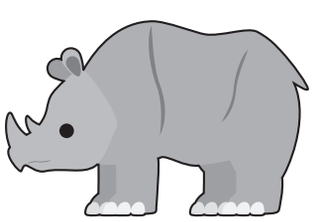

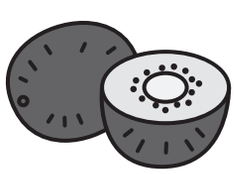

言語：音の数１

それぞれの名前の音の数だけ下の〇をなぞります。

※１. このプリントは、しながわ・目黒こどもスクールのウェブサイトでダウンロードができます。無断複写・引用はご遠慮ください。
※２. このプリントを活用したオンライン授業のスケジュールは、しながわ・目黒こどもスクールのウェブサイトでご確認ください。
しながわ・目黒こどもスクール
©こどもスクール

推理：影４

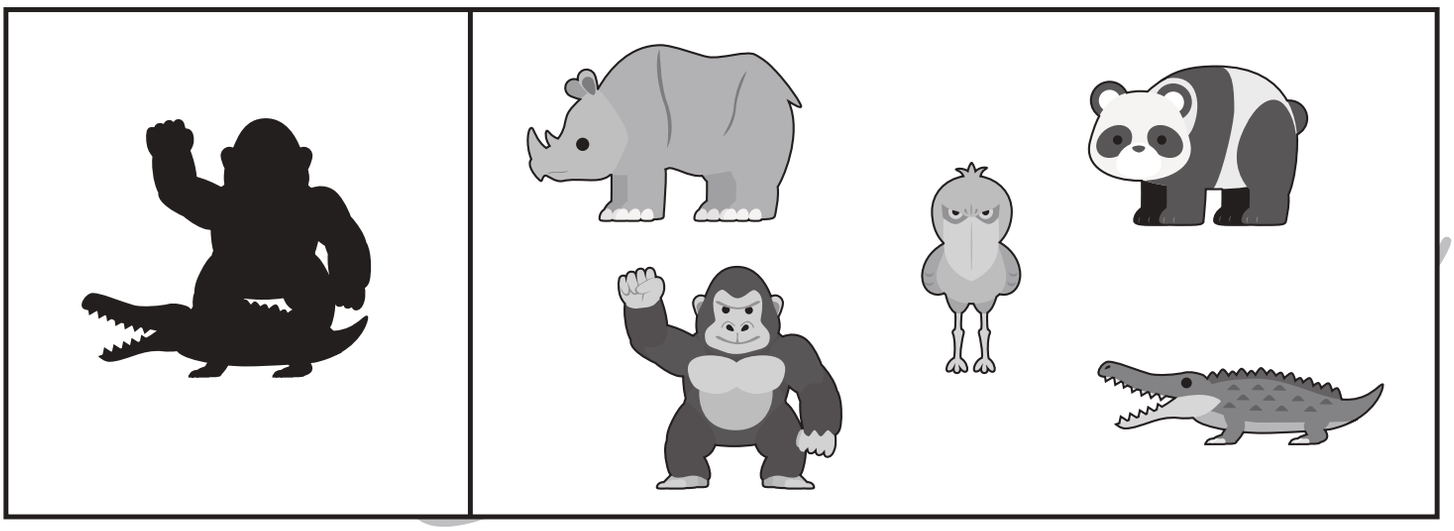

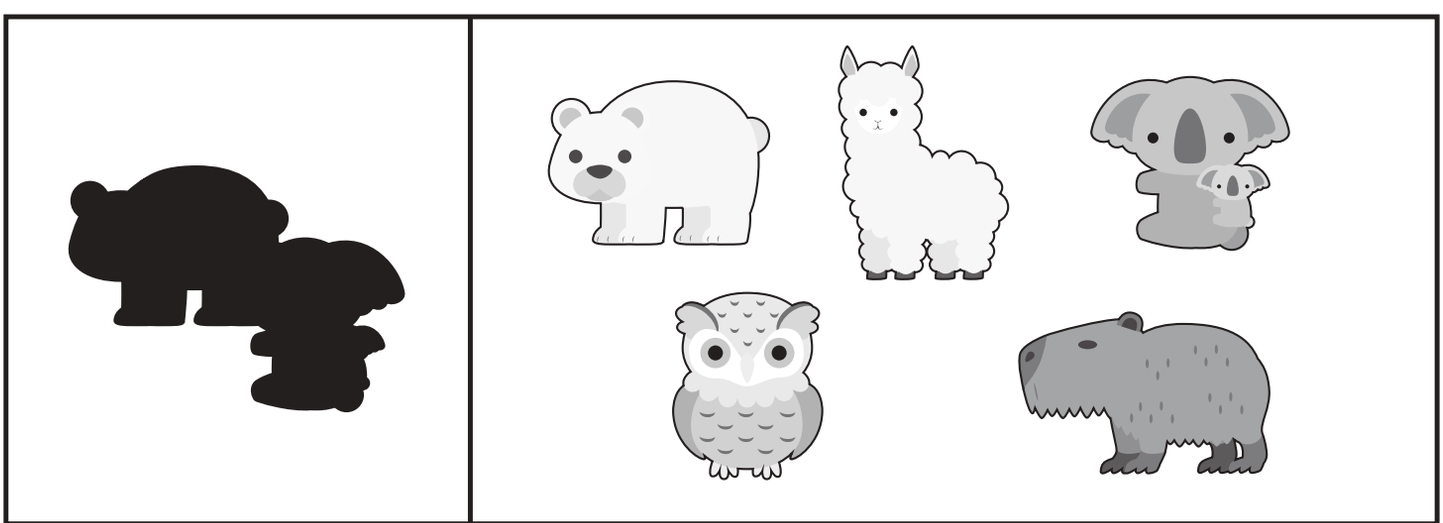

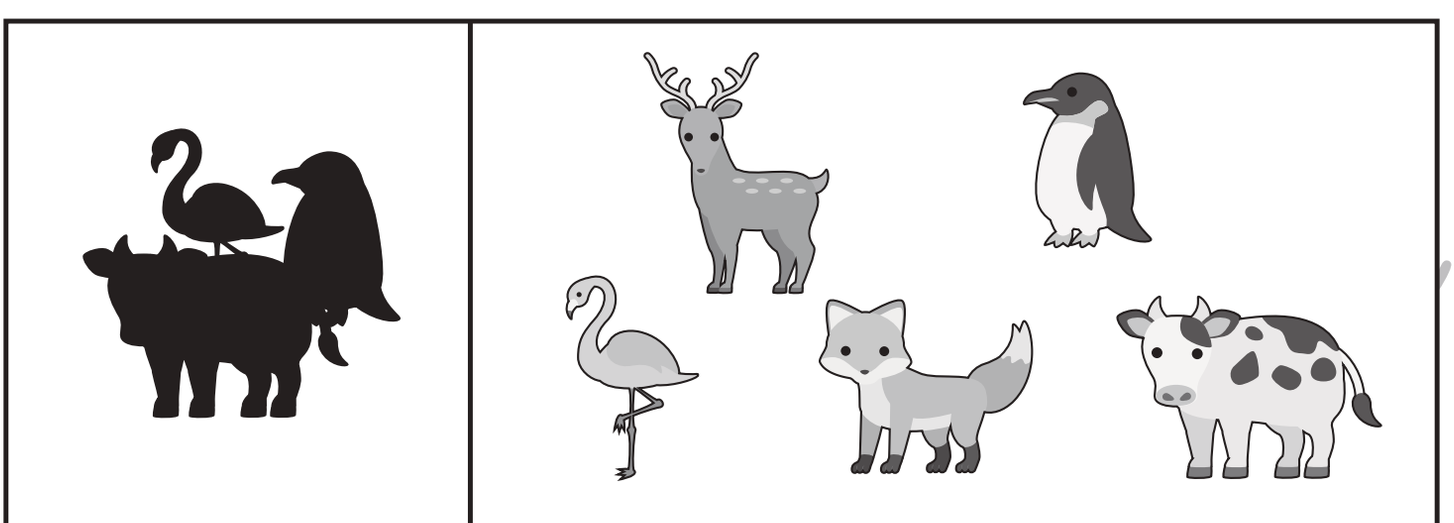

左の四角の中は動物が影になって重なっています。影になっている動物を右の四角の中から見つけて〇をつけます。

※1. このプリントは、しながわ・目黒こどもスクールのウェブサイトでダウンロードができます。無断複写・引用はご遠慮ください。
※2. このプリントを活用したオンライン授業のスケジュールは、しながわ・目黒こどもスクールのウェブサイトでご確認ください。
ICT 教育の小学校受験 しながわ・目黒こどもスクール
© こどもスクール Ltd.