指示の聞き取り６

①

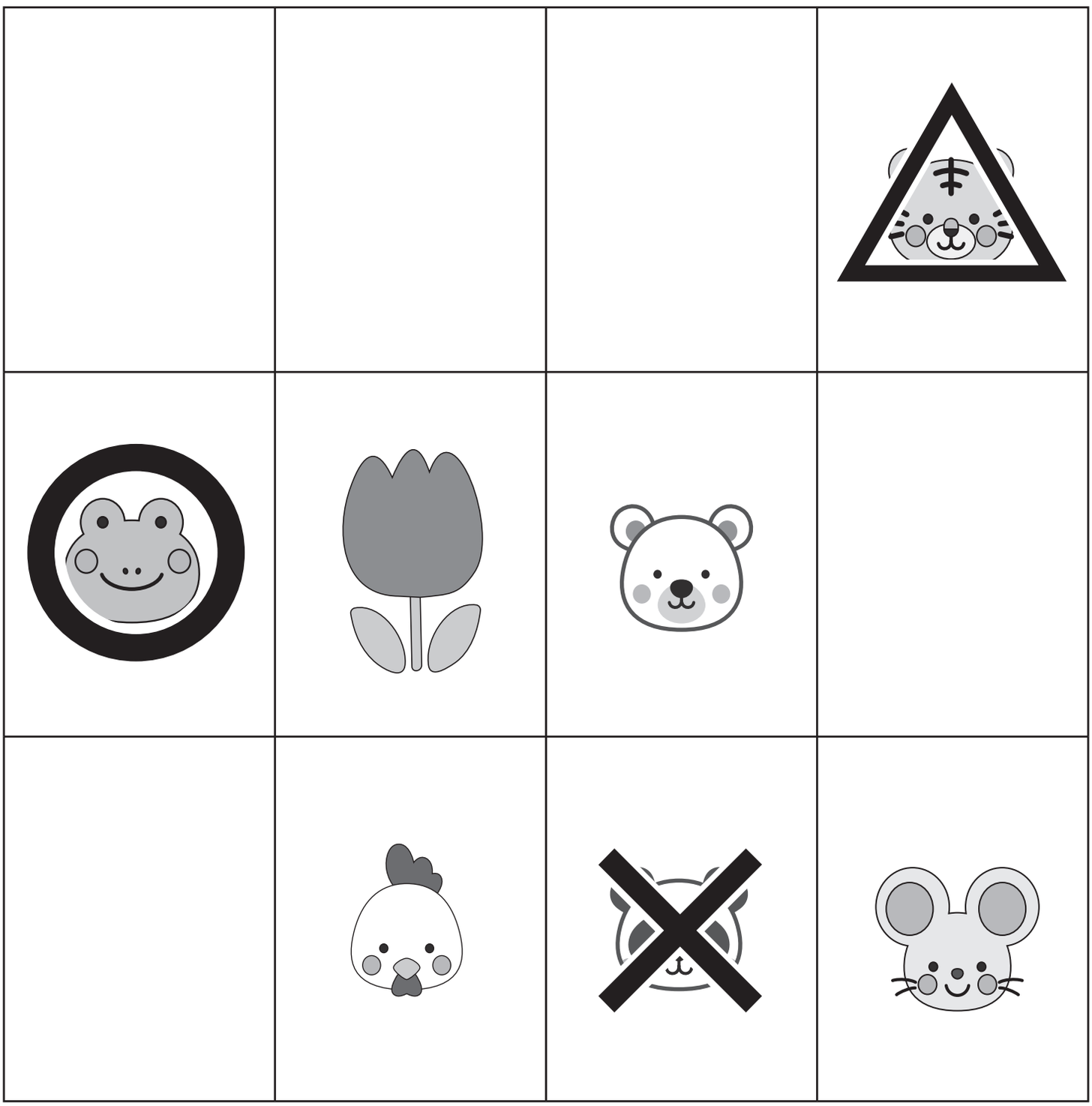

～③の話を聞き、どの動物の話をしているのか考えましょう。
①チューリップの左隣にいる動物に〇をつけましょう。
②チューリップの一つ上段の一番右にいる動物に△をつけましょう。
③チューリップの一つ下の段の右から二番目の動物に × をつけましょう。

※1. このプリントは、しながわ・目黒こどもスクールのウェブサイトでダウンロードができます。無断複写・引用はご遠慮ください。
※2. このプリントを活用したオンライン授業のスケジュールは、しながわ・目黒こどもスクールのウェブサイトでご確認ください。
ICT 教育の小学校受験
しながわ・目黒こどもスクール
© こどもスクール Ltd.

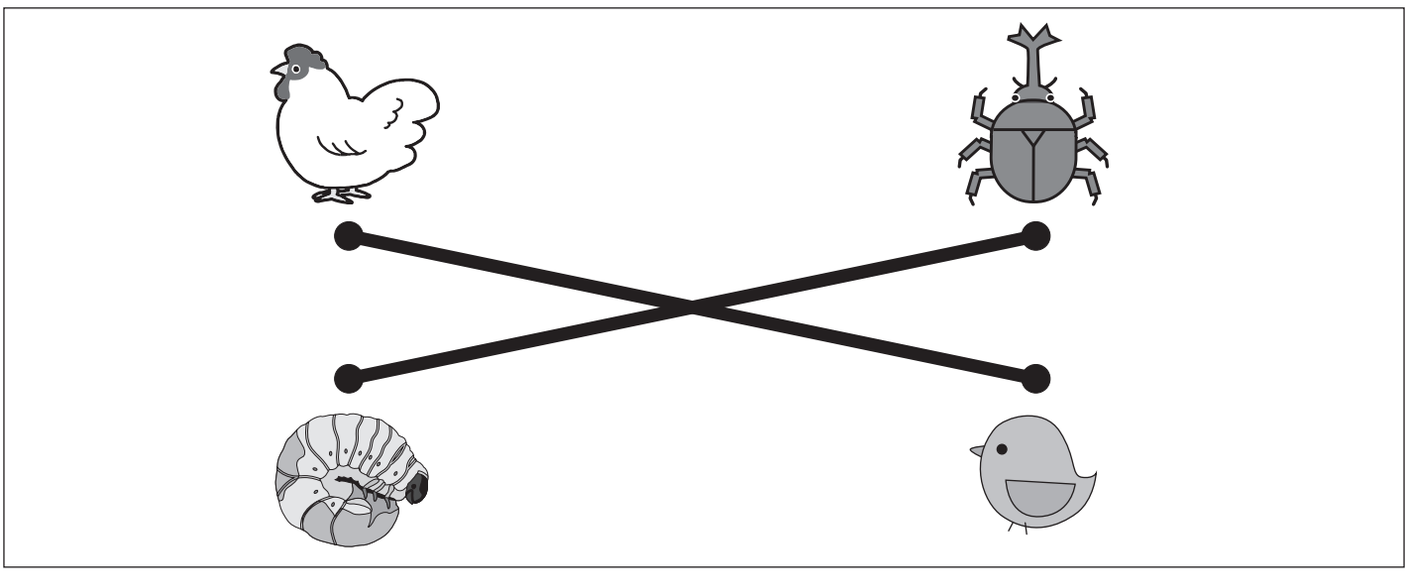

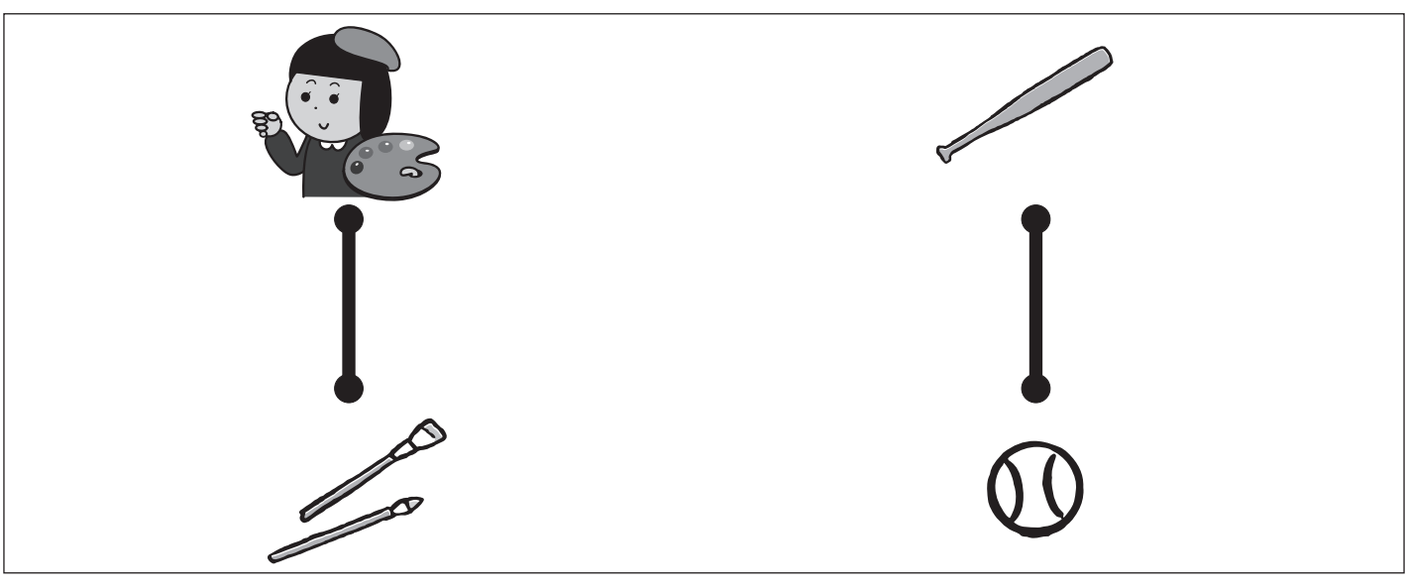

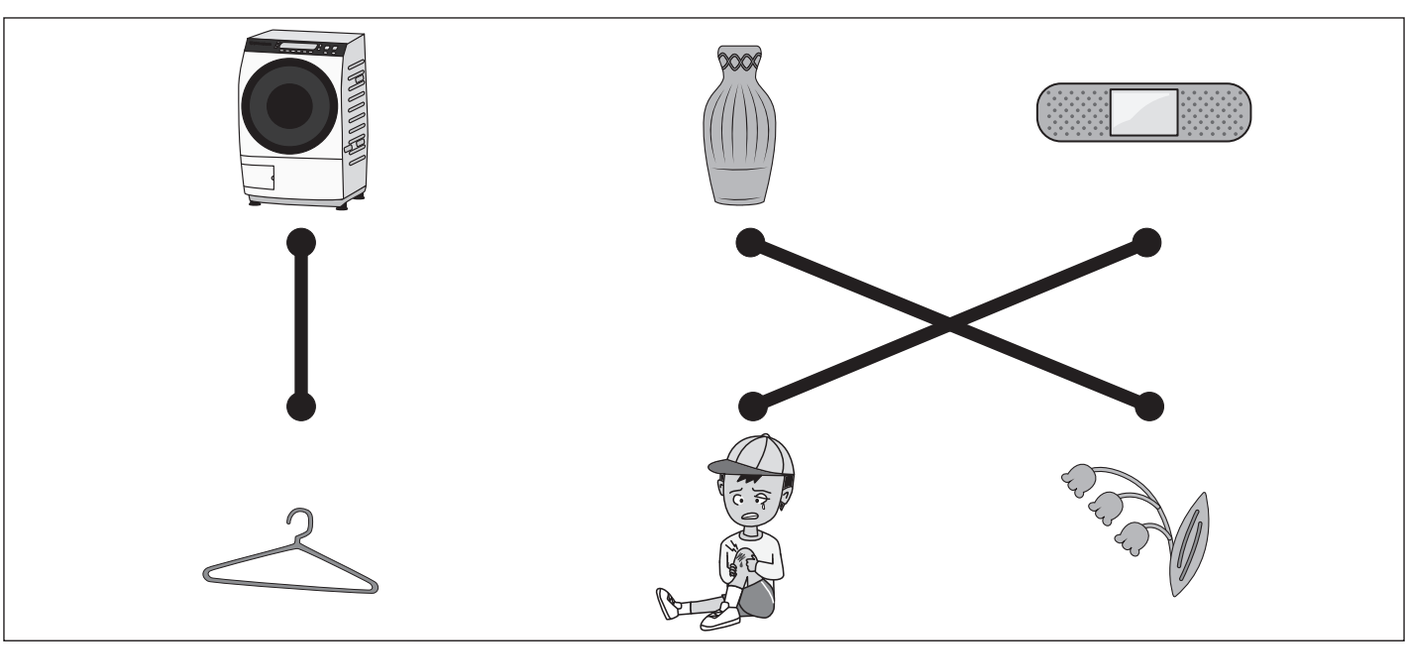

下の四角の中の絵を見て、関係のあるもの同士を点と点でつなぎましょう。

※1. このプリントは、しながわ・目黒こどもスクールのウェブサイトでダウンロードができます。無断複写・引用はご遠慮ください。
※2. このプリントを活用したオンライン授業のスケジュールは、しながわ・目黒こどもスクールのウェブサイトでご確認ください。
ICT 教育の小学校受験 しながわ・目黒こどもスクール
© こどもスクール Ltd.

図形：構成３

一番上の太い四角の中の三角がお手本です。下の絵はお手本の三角を何枚使うとできますか。その数だけ下の四角に〇をかきましょう。

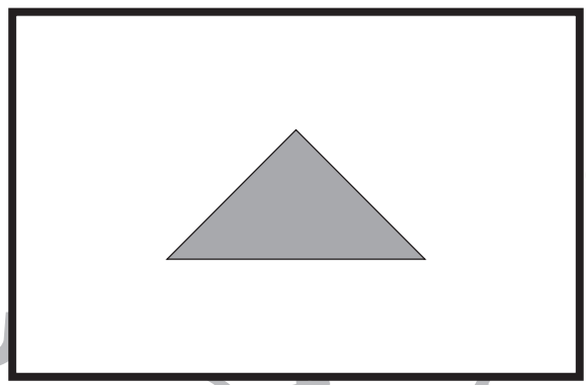

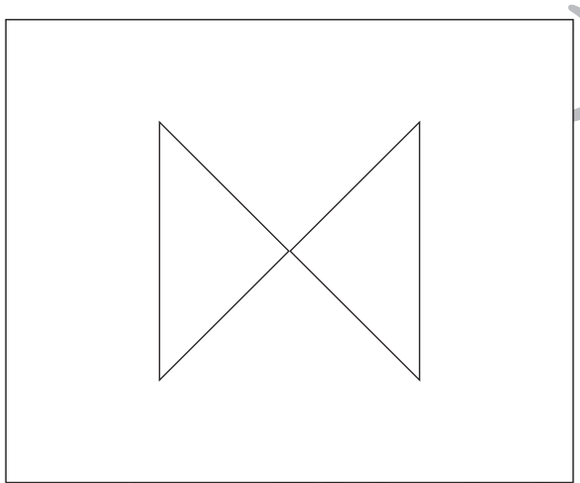

〇×２

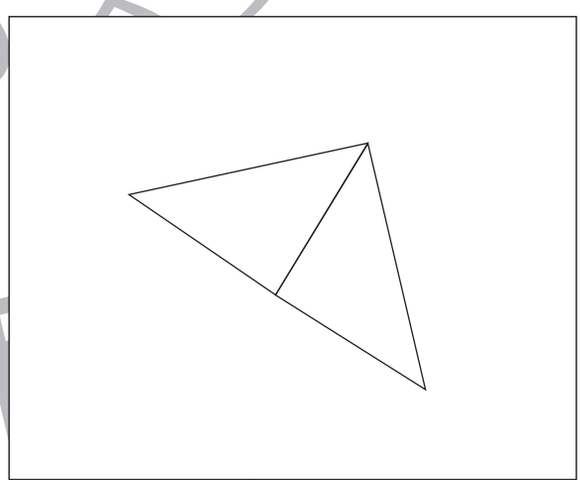

〇×２

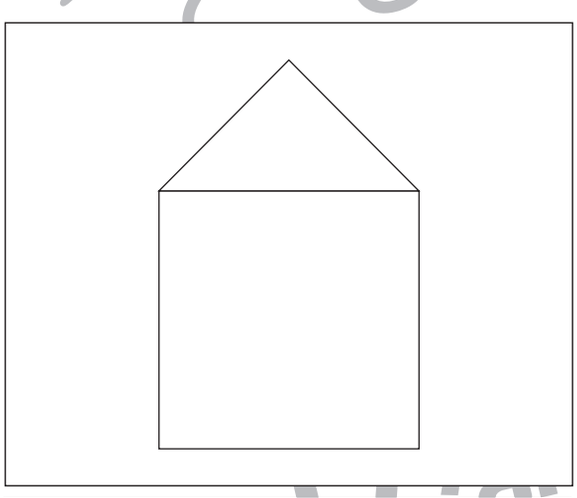

〇×５

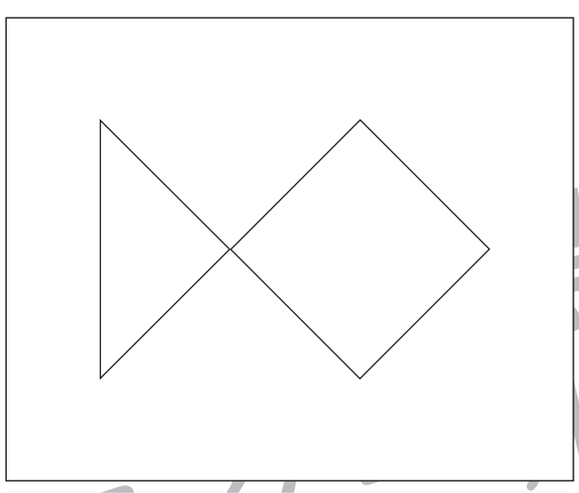

〇×３

※１. このプリントは、しながわ・目黒こどもスクールのウェブサイトでダウンロードができます。無断複写・引用はご遠慮ください。
※２. このプリントを活用したオンライン授業のスケジュールは、しながわ・目黒こどもスクールのウェブサイトでご確認ください。
ICT 教育の小学校受験
しながわ・目黒こどもスクール
©こどもスクール

数量：条件推理 12

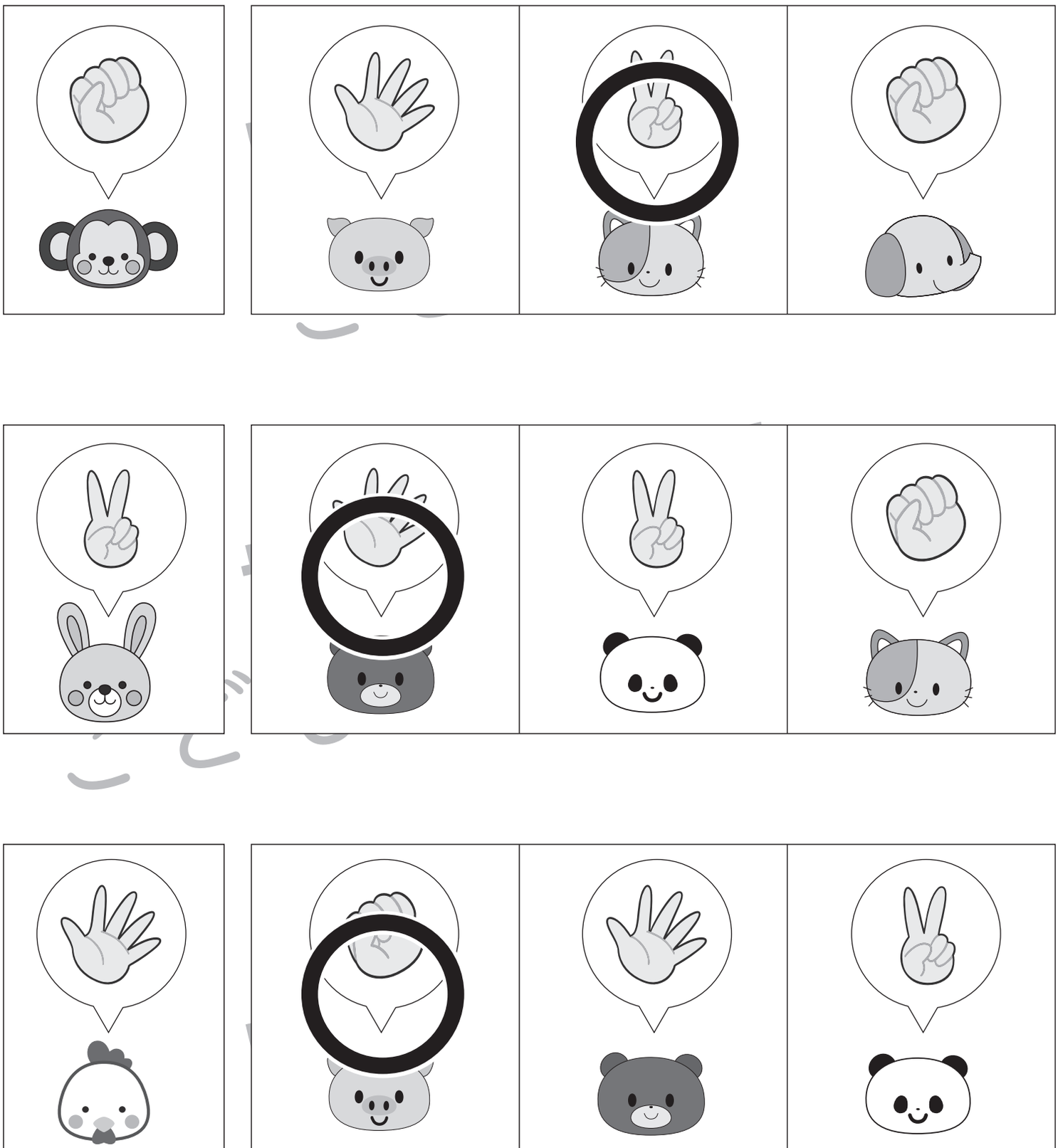

一番左の四角の動物とジャンケンをします。右の四角から中から負けてしまう動物に〇をつけましょう。

ICT 教育の小学校受験
しながわ・目黒
こどもスクール
© こどもスクール ltd.

数量：条件推理 13

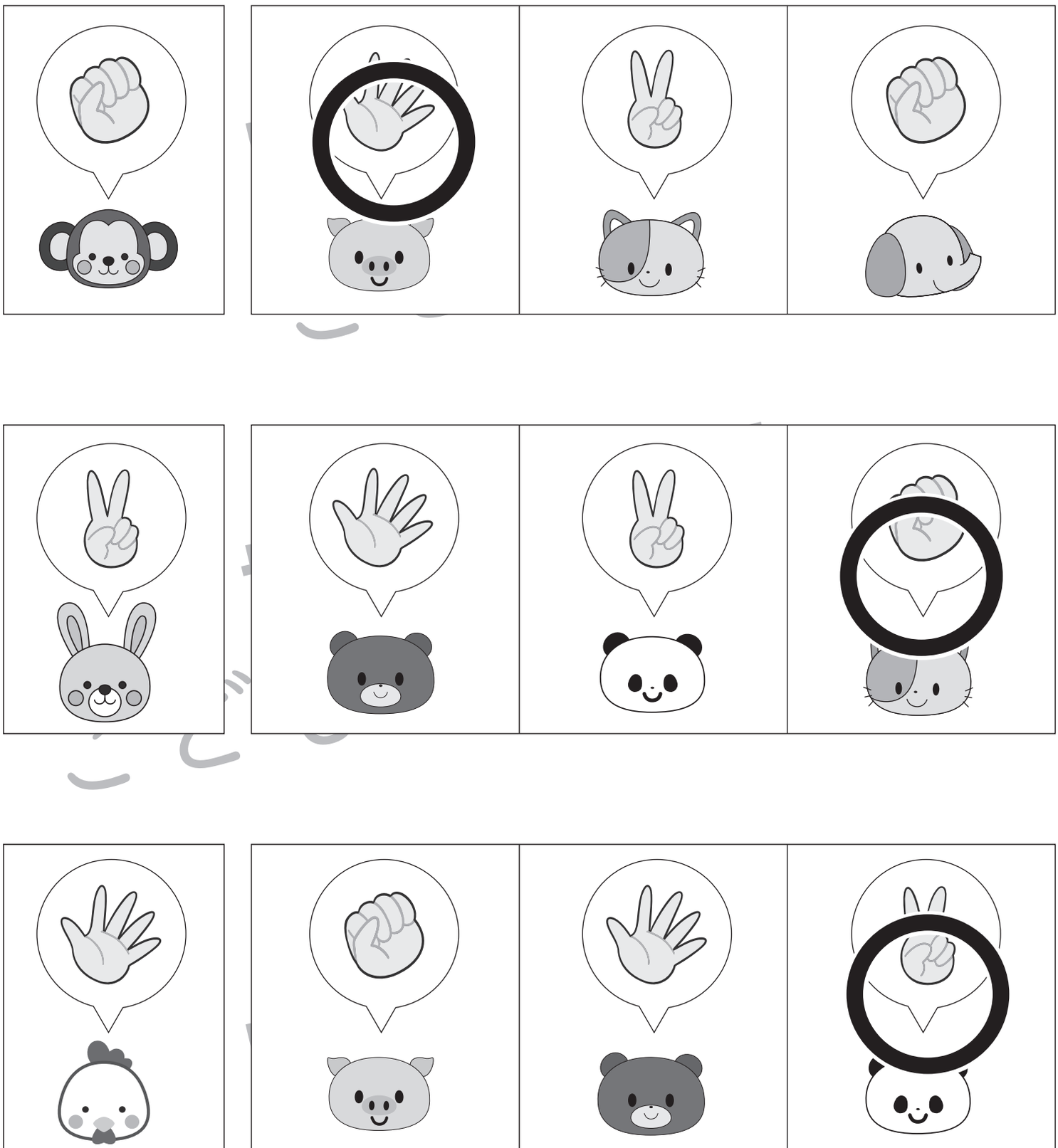

一番左の四角の動物とジャンケンをします。右の四角の中から勝つ動物に○をつけましょう。

ICT 教育の小学校受験
しながわ・目黒
こどもスクール
© こどもスクール ltd.

おうちで、やろう。年中児版

Study at home. 小学校受験の家庭学習教材

数量：計数 15

①～④の水槽をみてください。
●４つの水槽の中で、カニが一番多い水槽に〇をつけましょう。
●４つの水槽の中で、カメが一番多い水槽に△をつけましょう。
●４つの水槽の中のカニを全部あわせると何匹になりますか。その数だけ、下の四角の中に〇をかきましょう。

①

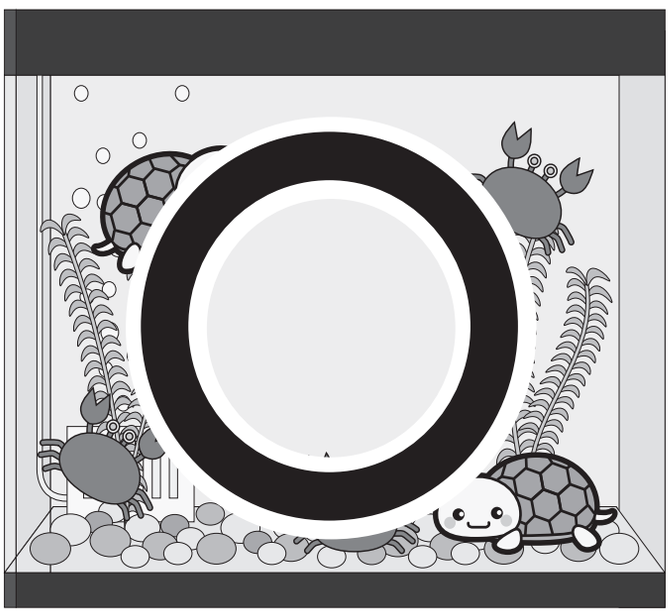

②

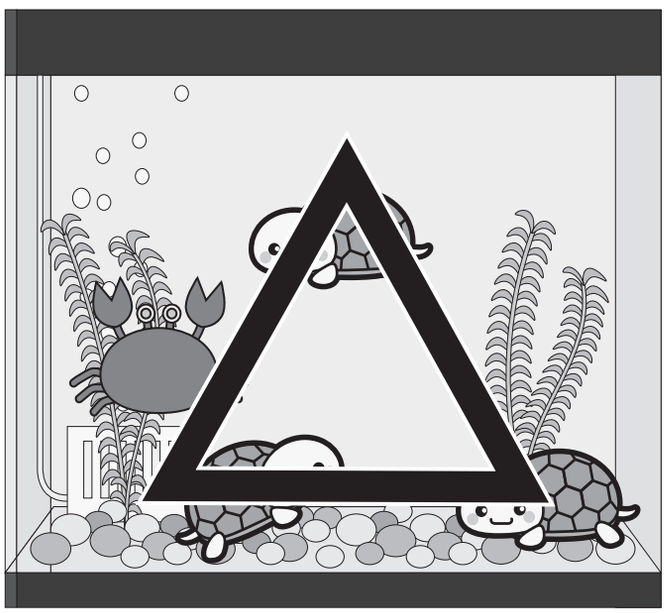

③

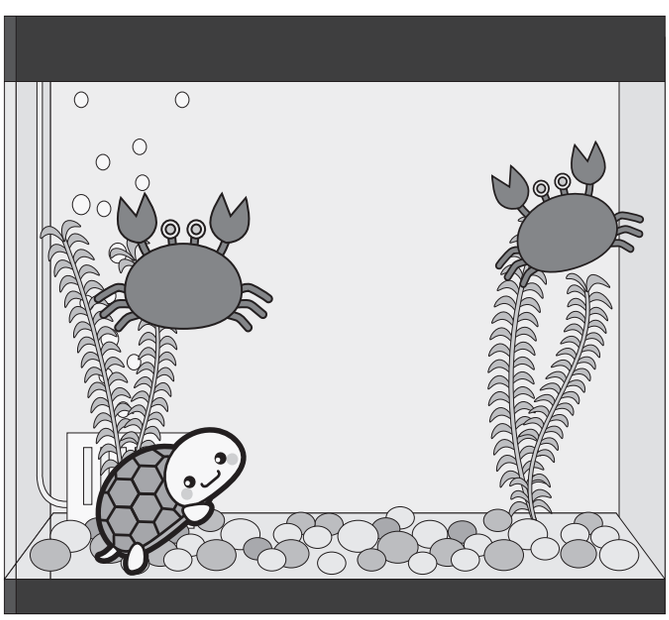

④

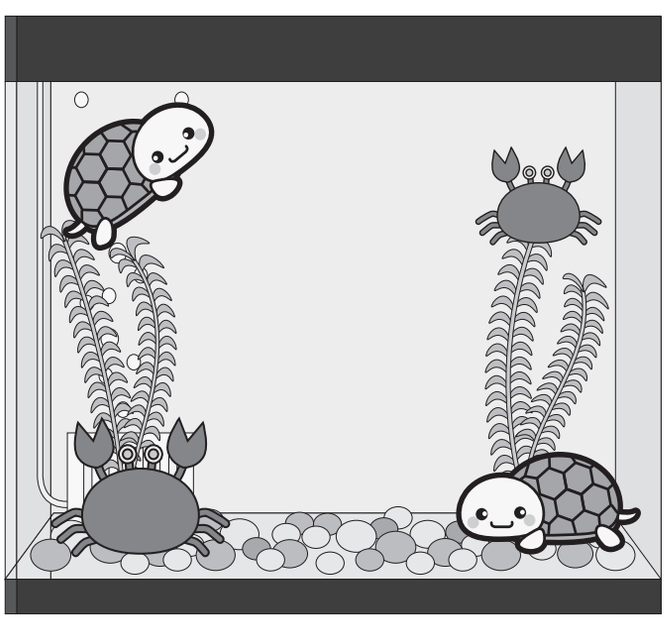

〇×８

※１. このプリントは、しながわ・目黒こどもスクールのウェブサイトでダウンロードができます。無断複写・引用はご遠慮ください。
※２. このプリントを活用したオンライン授業のスケジュールは、しながわ・目黒こどもスクールのウェブサイトでご確認ください。

ICT 教育の小学校受験
しながわ・目黒こどもスクール
© こどもスクール Ltd.

数量：すごろく１

クマ、ニワトリ、ライオンがすごろく遊びをしています。一番左の★のマスから、それぞれサイコロの目の数だけ右にむかって進んだとき、動物たちはどのマスにとまりますか。白クマがとまったマスに○、ニワトリがとまったマスに●、ライオンがとまったマスに × をかきましょう。

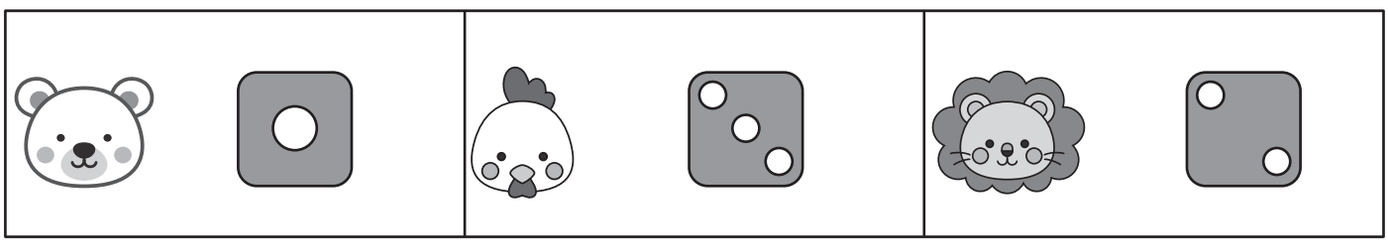

★	○	×	●					

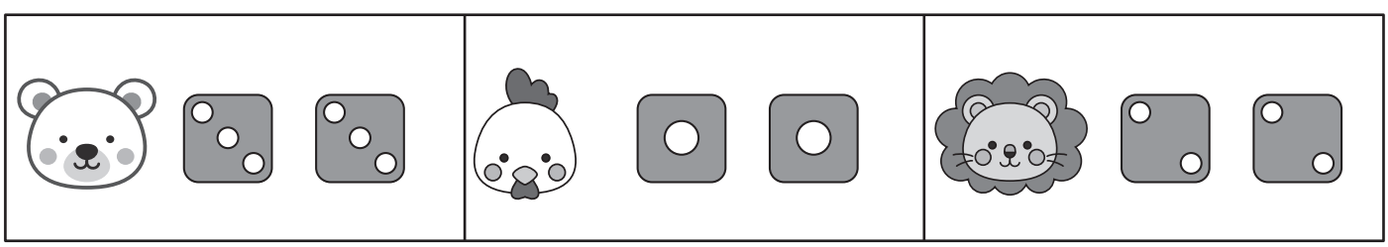

★		●		×		○		

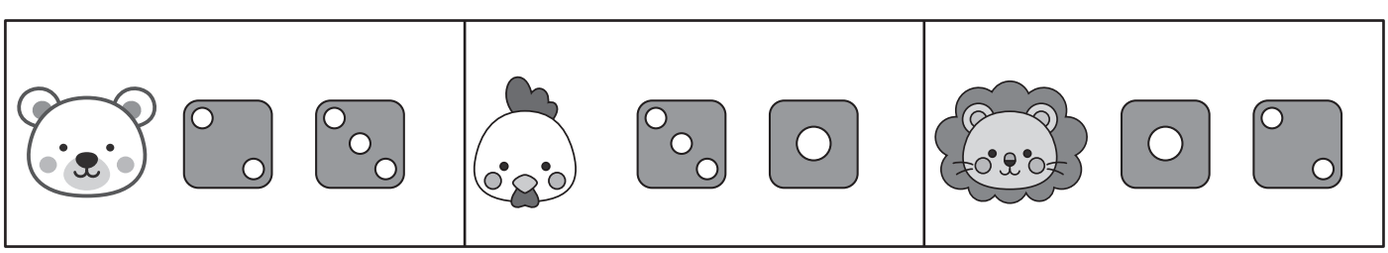

★			×	●	○			

※1. このプリントは、しながわ・目黒こどもスクールのウェブサイトでダウンロードができます。無断複写・引用はご遠慮ください。
※2. このプリントを活用したオンライン授業のスケジュールは、しながわ・目黒こどもスクールのウェブサイトでご確認ください。
ICT 教育の小学校受験 しながわ・目黒こどもスクール
© こどもスクール Ltd.

おうちで、やろう。年中児版

Study at home. 小学校受験の家庭学習教材

まちがいさがし8

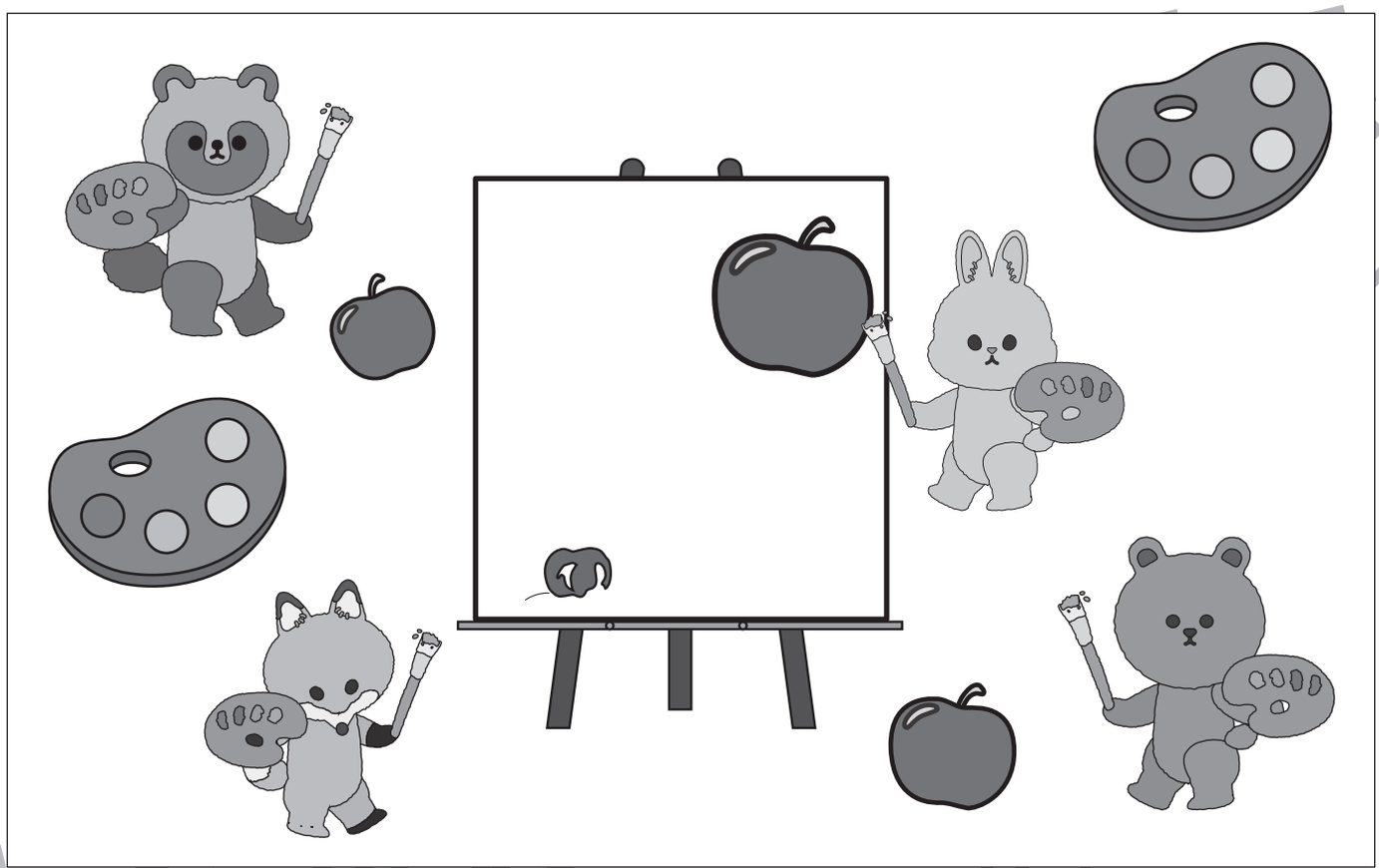

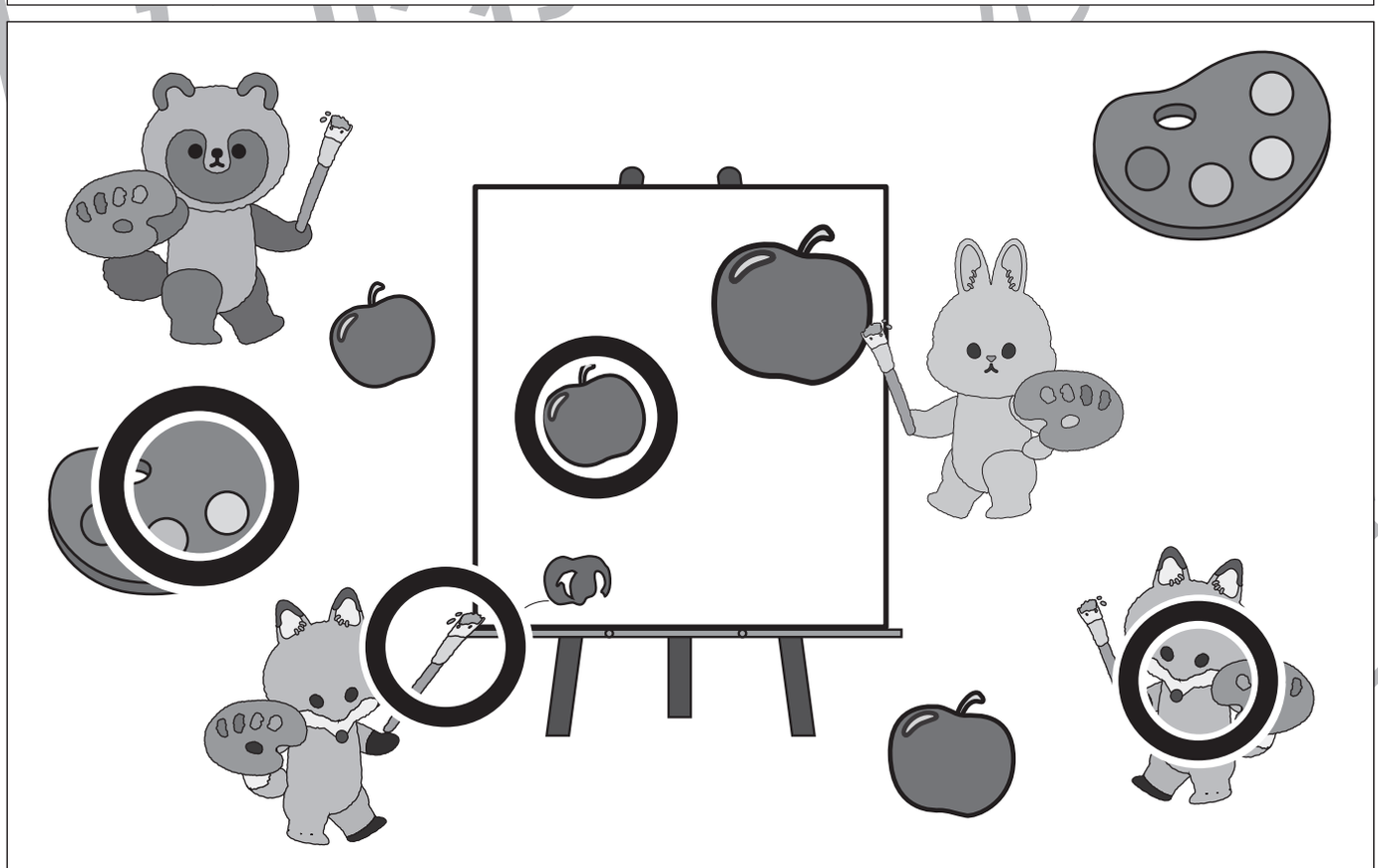

上下の絵を見比べて、変わっているところを４つ探します。見つけたら、下の絵の変わっている部分に〇をつけます。

※1. このプリントは、しながわ・目黒こどもスクールのウェブサイトでダウンロードができます。無断複写・引用はご遠慮ください。
※2. このプリントを活用したオンライン授業のスケジュールは、しながわ・目黒こどもスクールのウェブサイトでご確認ください。

ICT 教育の小学校受験
しながわ・目黒こどもスクール
© こどもスクール ltd.