おうちで、やろう。年中児版

Study at home. 小学校受験の家庭学習教材

推理：重さ１

①シーソーで重さ比べをしています。重い方に〇をつけましょう。
②シーソーで重さ比べをしています。軽い方に〇をつけましょう。

①

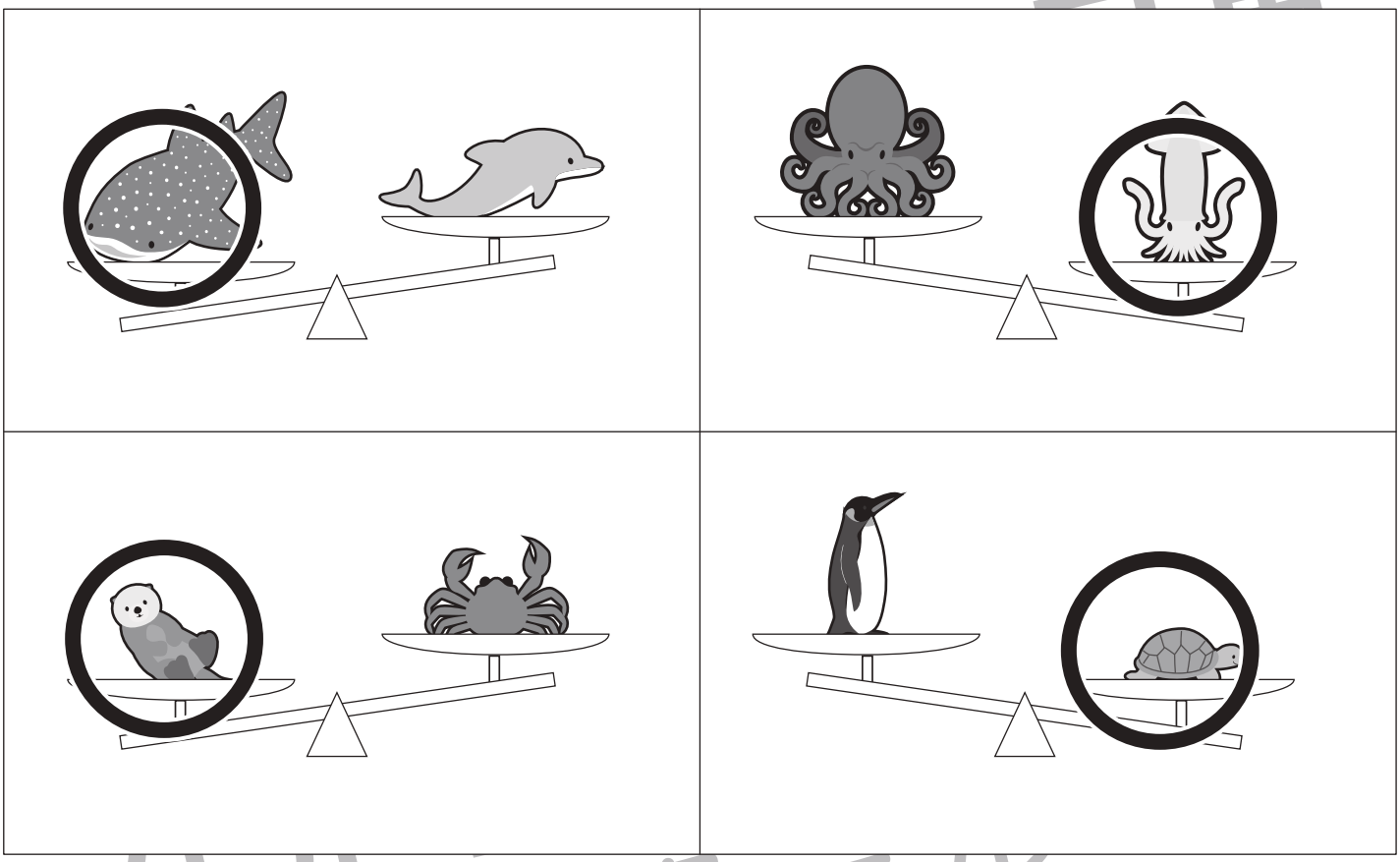

②

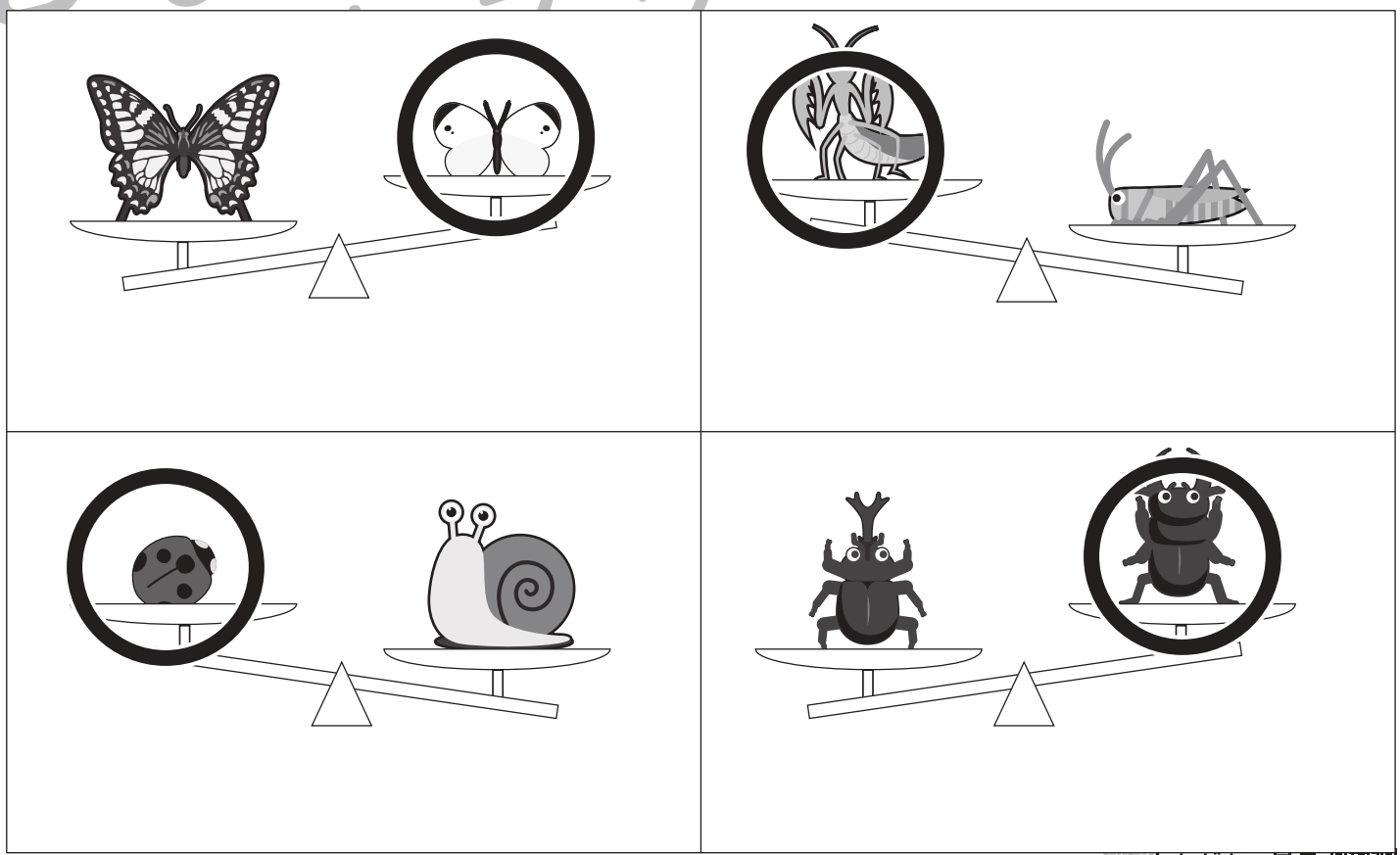

見本
しながわ・こどもスクール

※1. このプリントは、しながわ・目黒こどもスクールのウェブサイトでダウンロードができます。無断複写・引用はご遠慮ください。
※2. このプリントを活用したオンライン授業のスケジュールは、しながわ・目黒こどもスクールのウェブサイトでご確認ください。
しながわ・目黒こどもスクール
© こどもスクール Ltd.

推理：積み木３

上の四角の中の積み木の数を数えて、その数だけ下の四角に〇を描きましょう。

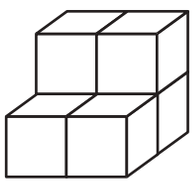

〇×６

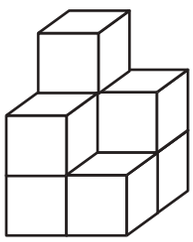

〇×８

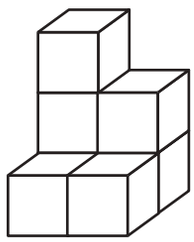

〇×７

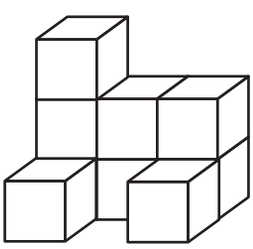

〇×９

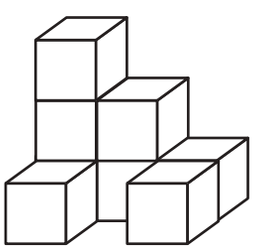

〇×８

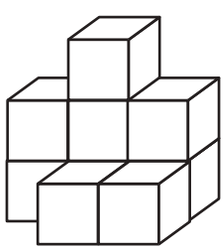

〇×９

しながわ・目黒こどもスクール

※１. このプリントは、しながわ・目黒こどもスクールのウェブサイトでダウンロードができます。無断複写・引用はご遠慮ください。
※２. このプリントを活用したオンライン授業のスケジュールは、しながわ・目黒こどもスクールのウェブサイトでご確認ください。
ICT 教育の小学校受験
しながわ・目黒こどもスクール
© こどもスクール ltd.

推理：積み木４

上の四角の中の積み木の数を数えて、その数だけ下の四角に〇を描きましょう。

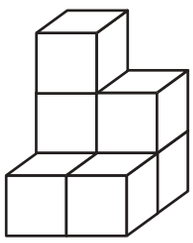

〇×7

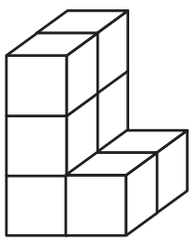

〇×8

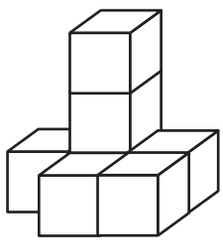

〇×8

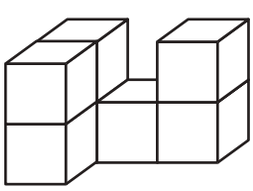

〇×7

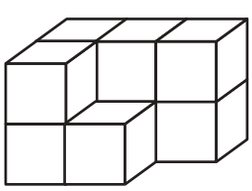

〇×9

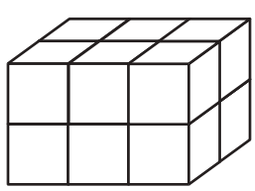

〇×12

※1. このプリントは、しながわ・目黒こどもスクールのウェブサイトでダウンロードができます。無断複写・引用はご遠慮ください。
※2. このプリントを活用したオンライン授業のスケジュールは、しながわ・目黒こどもスクールのウェブサイトでご確認ください。
ICT 教育の小学校受験
しながわ・目黒こどもスクール
© こどもスクール ltd.

言語：音の数８

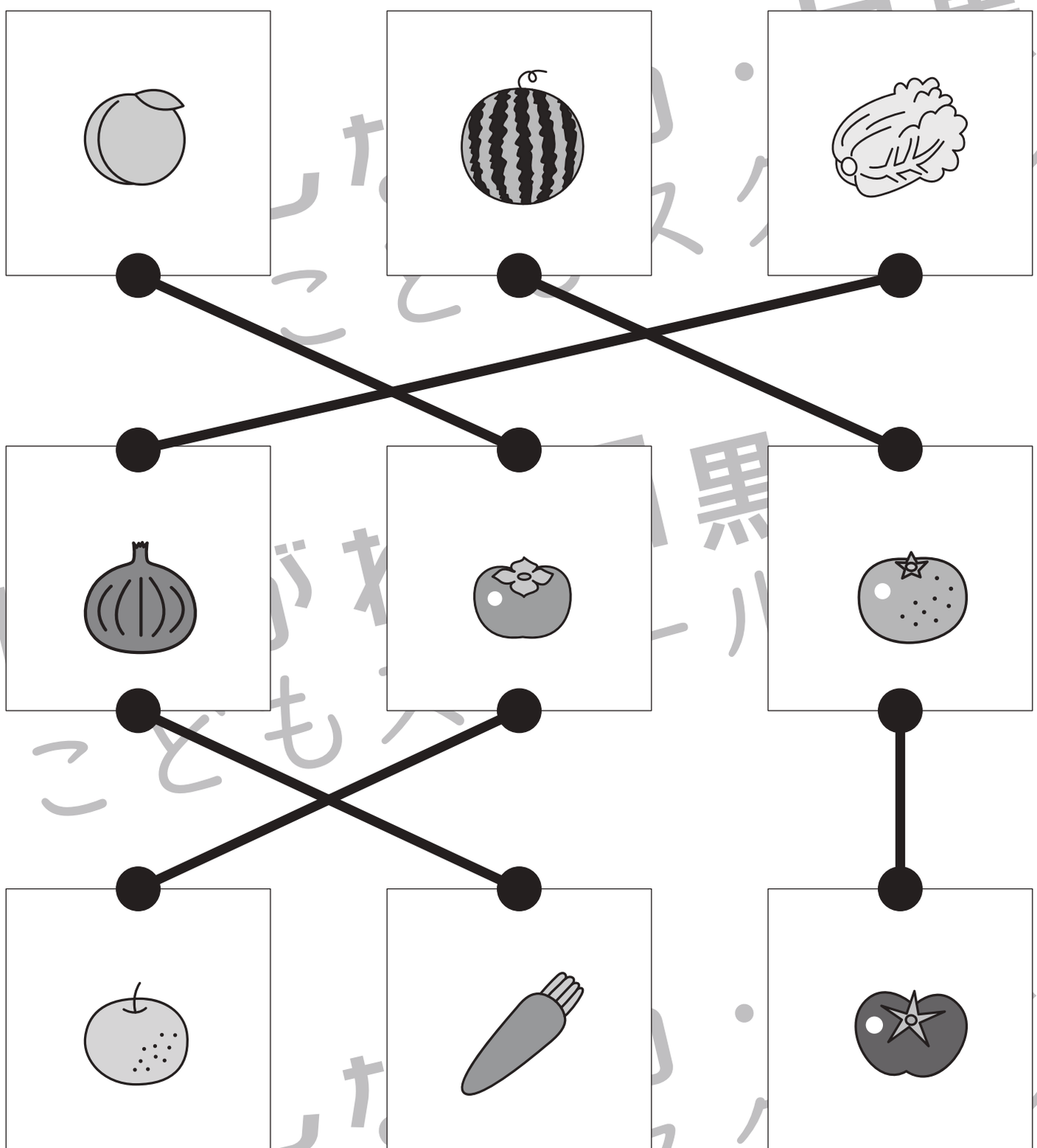

上、真ん中、下の段でそれぞれ同じ音の数のものを見つけて、点と点を線でつなぎましょう。

※１. このプリントは、しながわ・目黒こどもスクールのウェブサイトでダウンロードができます。無断複写・引用はご遠慮ください。
※２. このプリントを活用したオンライン授業のスケジュールは、しながわ・目黒こどもスクールのウェブサイトでご確認ください。
ICT 教育の小学校受験
しながわ・目黒こどもスクール
© こどもスクール ltd.

言語：音の数９

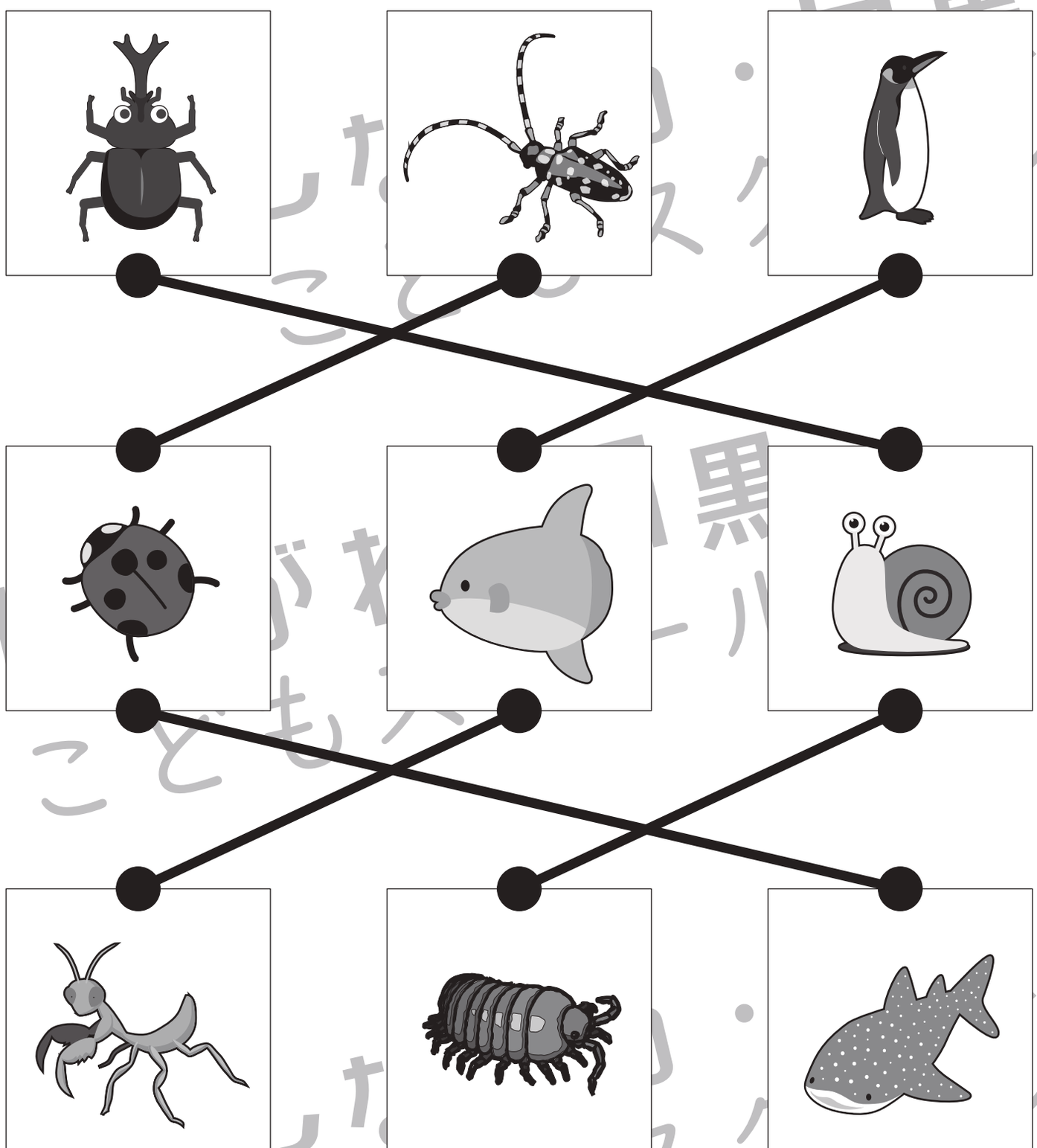

上、真ん中、下の段でそれぞれ同じ音の数のものを見つけて、点と点を線でつなぎましょう。

※1. このプリントは、しながわ・目黒こどもスクールのウェブサイトでダウンロードができます。無断複写・引用はご遠慮ください。
※2. このプリントを活用したオンライン授業のスケジュールは、しながわ・目黒こどもスクールのウェブサイトでご確認ください。
ICT 教育の小学校受験 しながわ・目黒こどもスクール
© こどもスクール ltd.

図形：広さ４

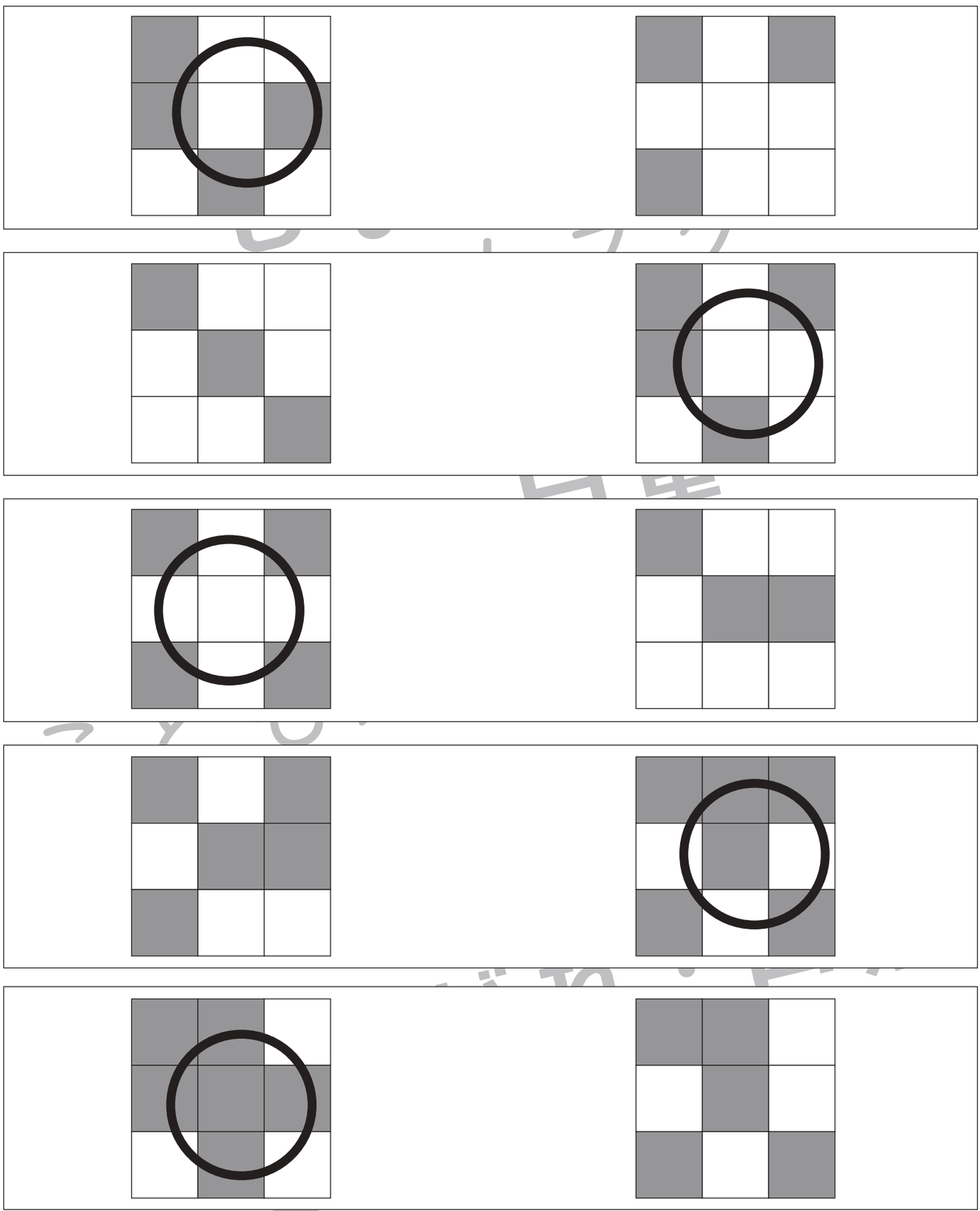

左と右の四角の中で灰色の部分が広いのはどちらですか。広い方に○をつけましょう。

※1. このプリントは、しながわ・目黒こどもスクールのウェブサイトでダウンロードができます。無断複写・引用はご遠慮ください。
※2. このプリントを活用したオンライン授業のスケジュールは、しながわ・目黒こどもスクールのウェブサイトでご確認ください。
ICT 教育の小学校受験 しながわ・目黒こどもスクール
© こどもスクール Ltd.

図形：広さ５

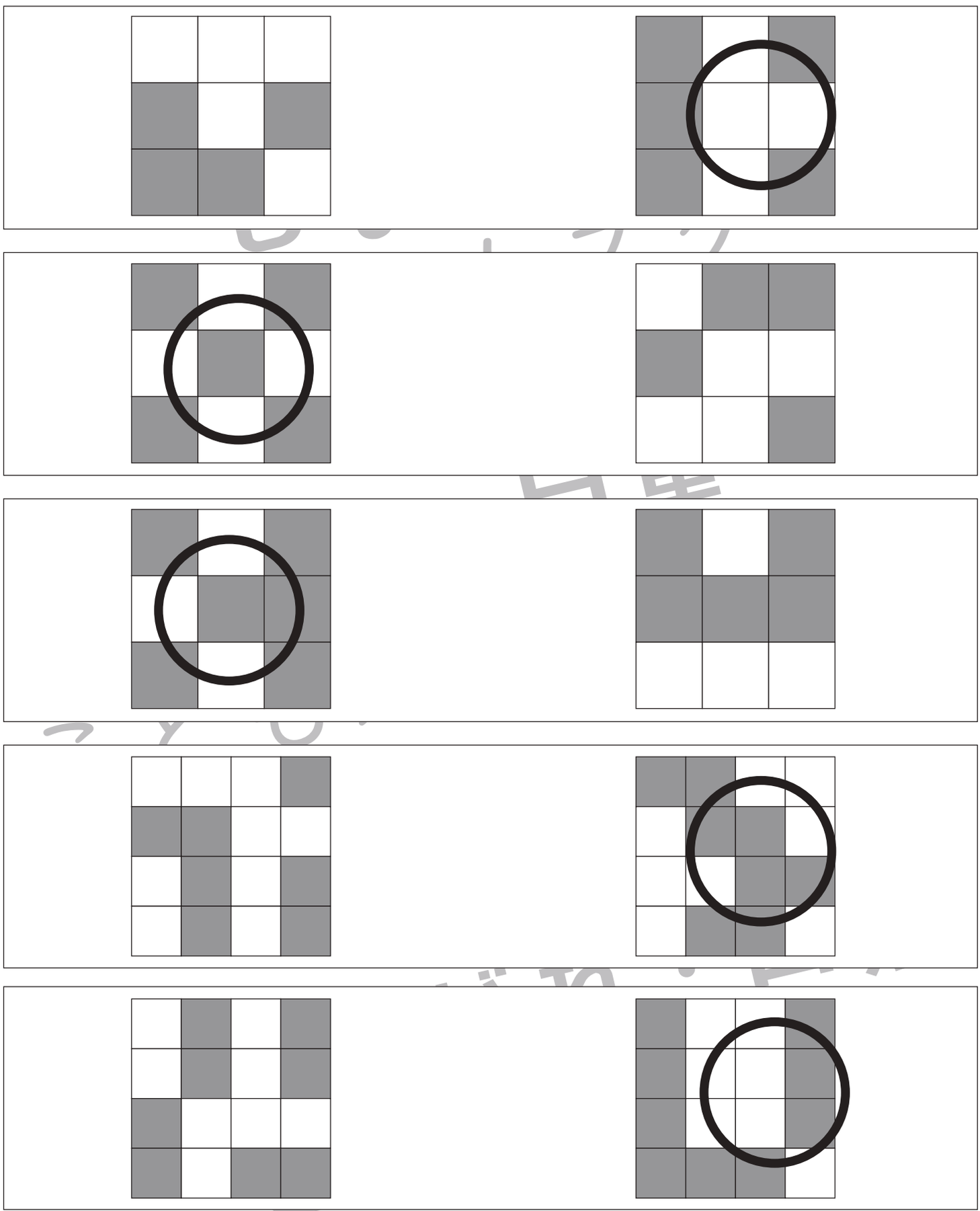

左と右の四角の中で灰色の部分が広いのはどちらですか。広い方に○をつけましょう。

※１. このプリントは、しながわ・目黒こどもスクールのウェブサイトでダウンロードができます。無断複写・引用はご遠慮ください。
※２. このプリントを活用したオンライン授業のスケジュールは、しながわ・目黒こどもスクールのウェブサイトでご確認ください。
ICT 教育の小学校受験
しながわ・目黒こどもスクール
© こどもスクール ltd.