おうちで、やろう。年中児版
Study at home. 小学校受験の家庭学習教材

言語：しりとり 10

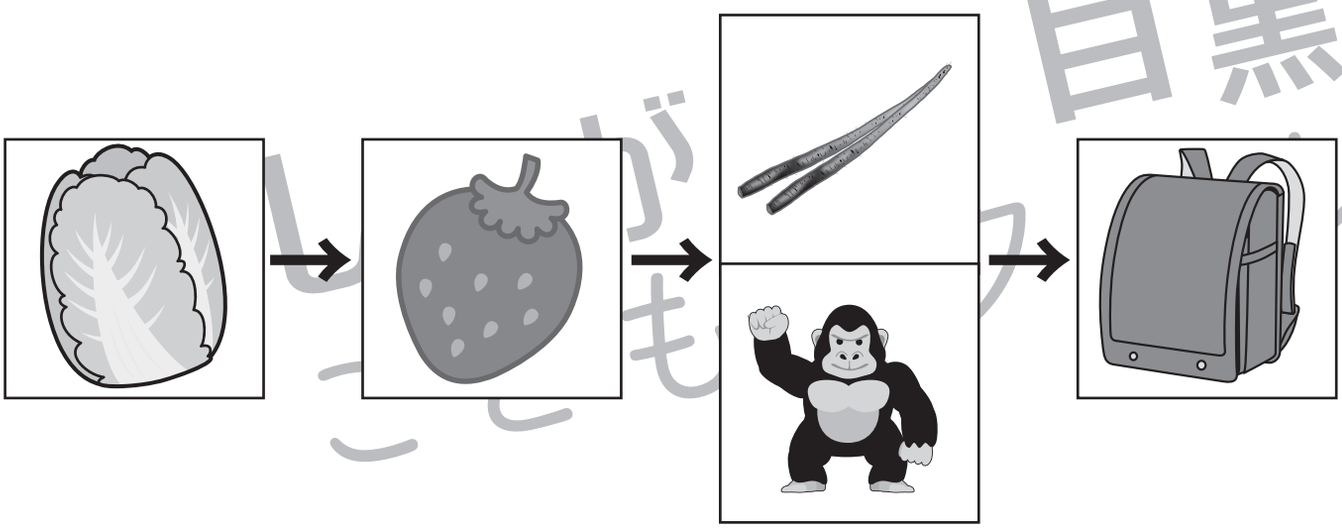

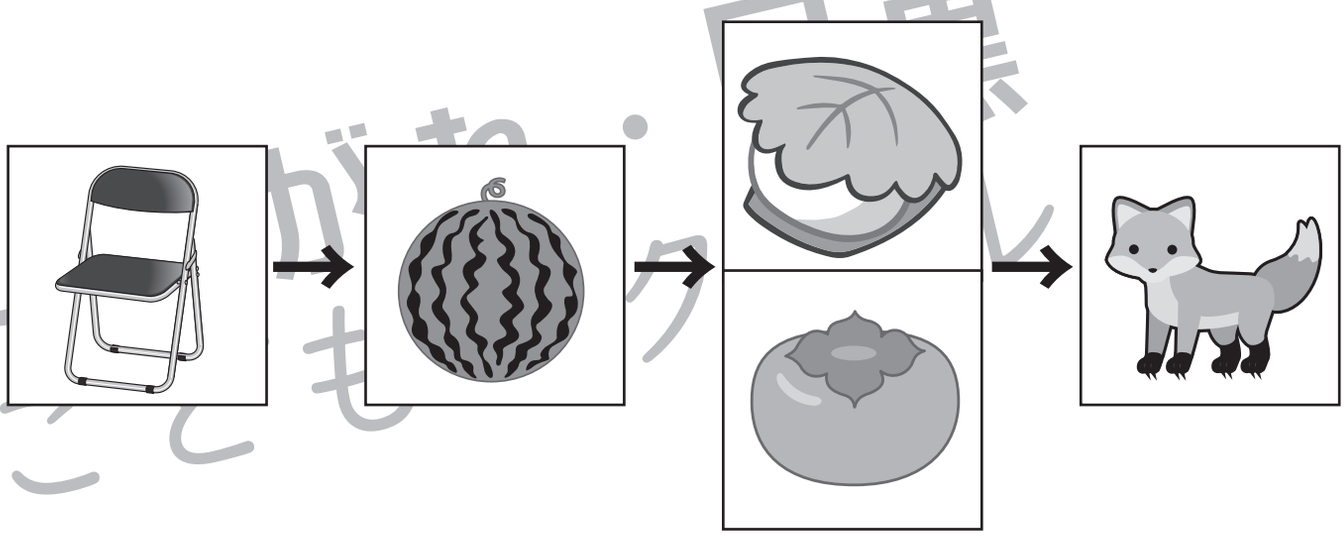

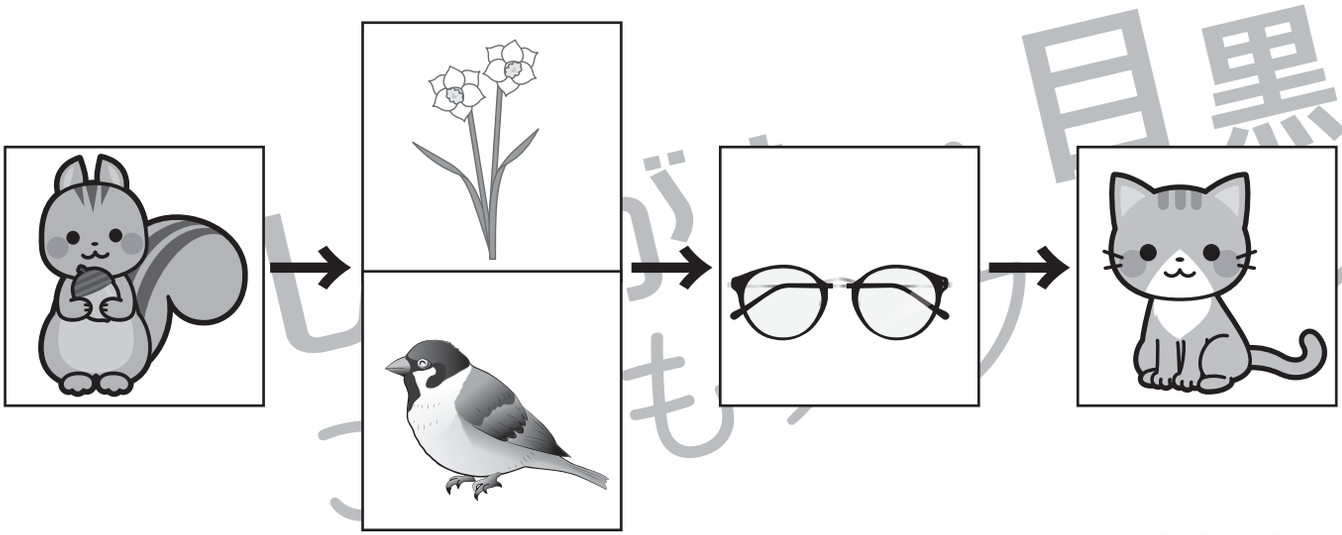

左から右までしりとりでつなげます。途中２つある場所はどちらを選べばよいかを考えて正しい絵に〇をつけましょう。

しながわ・目黒こどもスクール

※1. このプリントは、しながわ・目黒こどもスクールのウェブサイトでダウンロードができます。無断複写・引用はご遠慮ください。
※2. このプリントを活用したオンライン授業のスケジュールは、しながわ・目黒こどもスクールのウェブサイトでご確認ください。

ICT 教育の小学校受験
しながわ・目黒こどもスクール
© こどもスクール ltd.

おうちで、やろう。年中児版

Study at home. 小学校受験の家庭学習教材

言語：音の数 14

下の①～④の絵の中には、それぞれ音の数が違うものが一つずつあります。違う音の数の絵を見つけて、○をつけましょう。

①

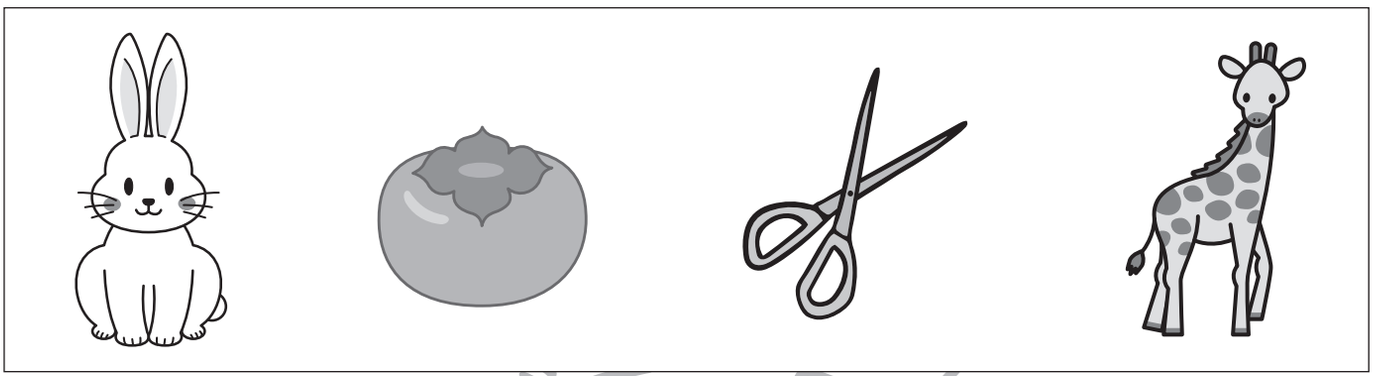

②

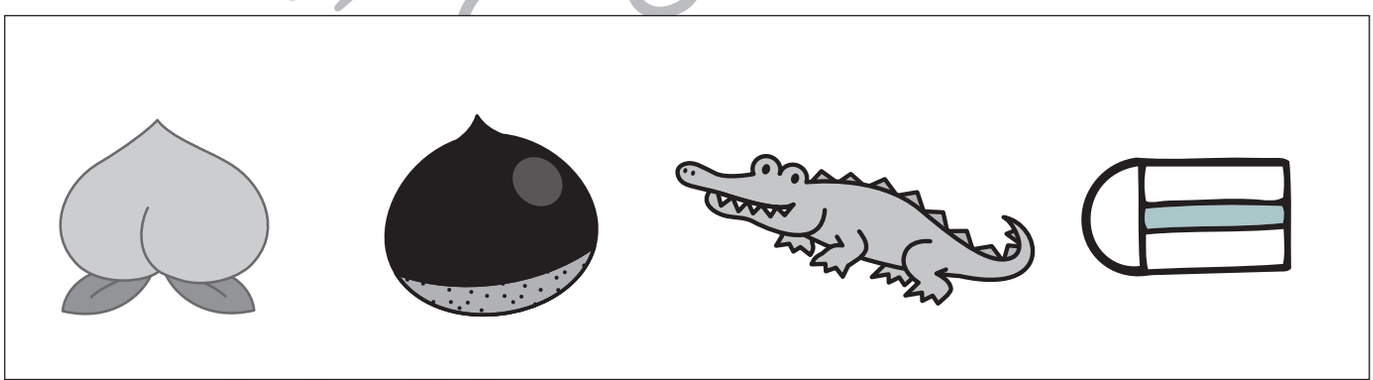

③

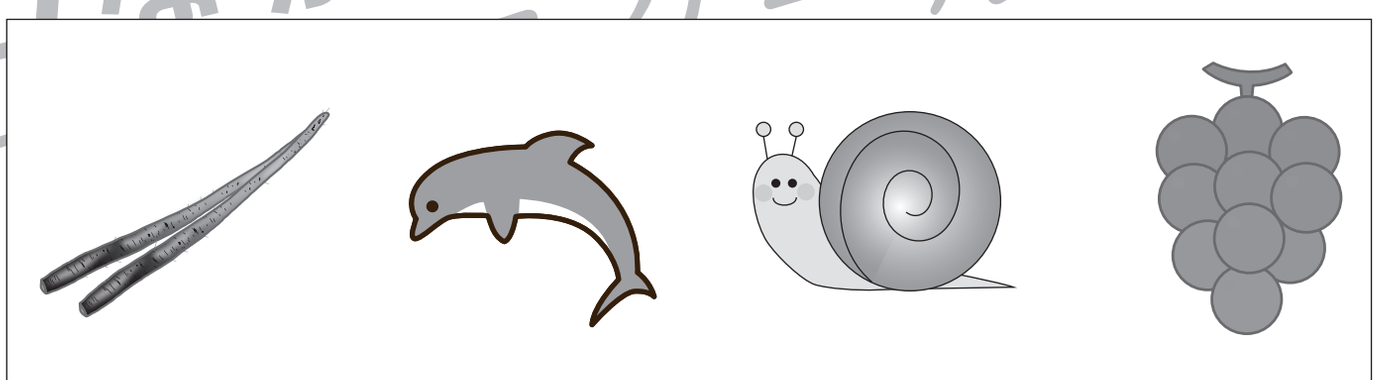

④

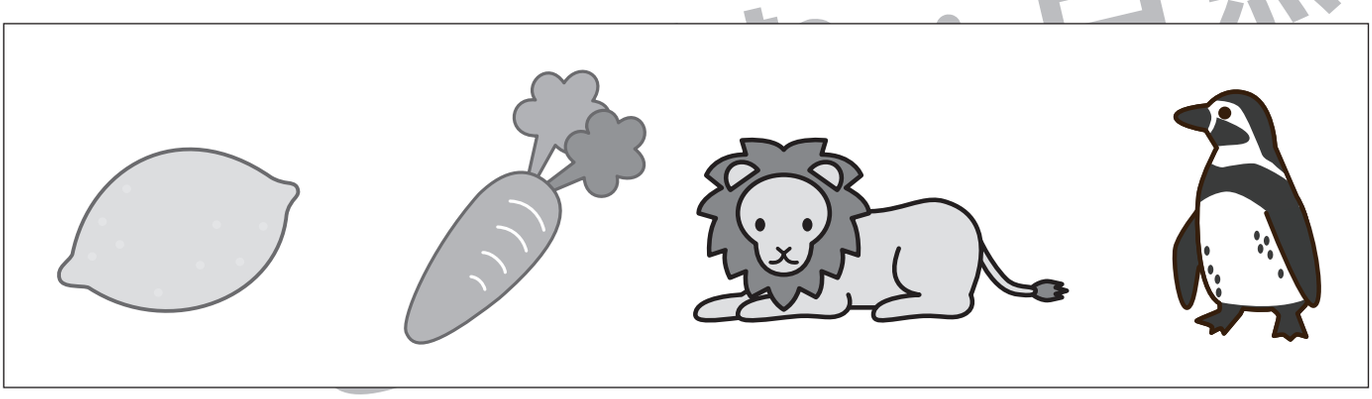

※1. このプリントは、しながわ・目黒こどもスクールのウェブサイトでダウンロードができます。無断複写・引用はご遠慮ください。
※2. このプリントを活用したオンライン授業のスケジュールは、しながわ・目黒こどもスクールのウェブサイトでご確認ください。

ICT 教育の小学校受験
しながわ・目黒こどもスクール
© こどもスクール ltd.

巧緻性：模写５

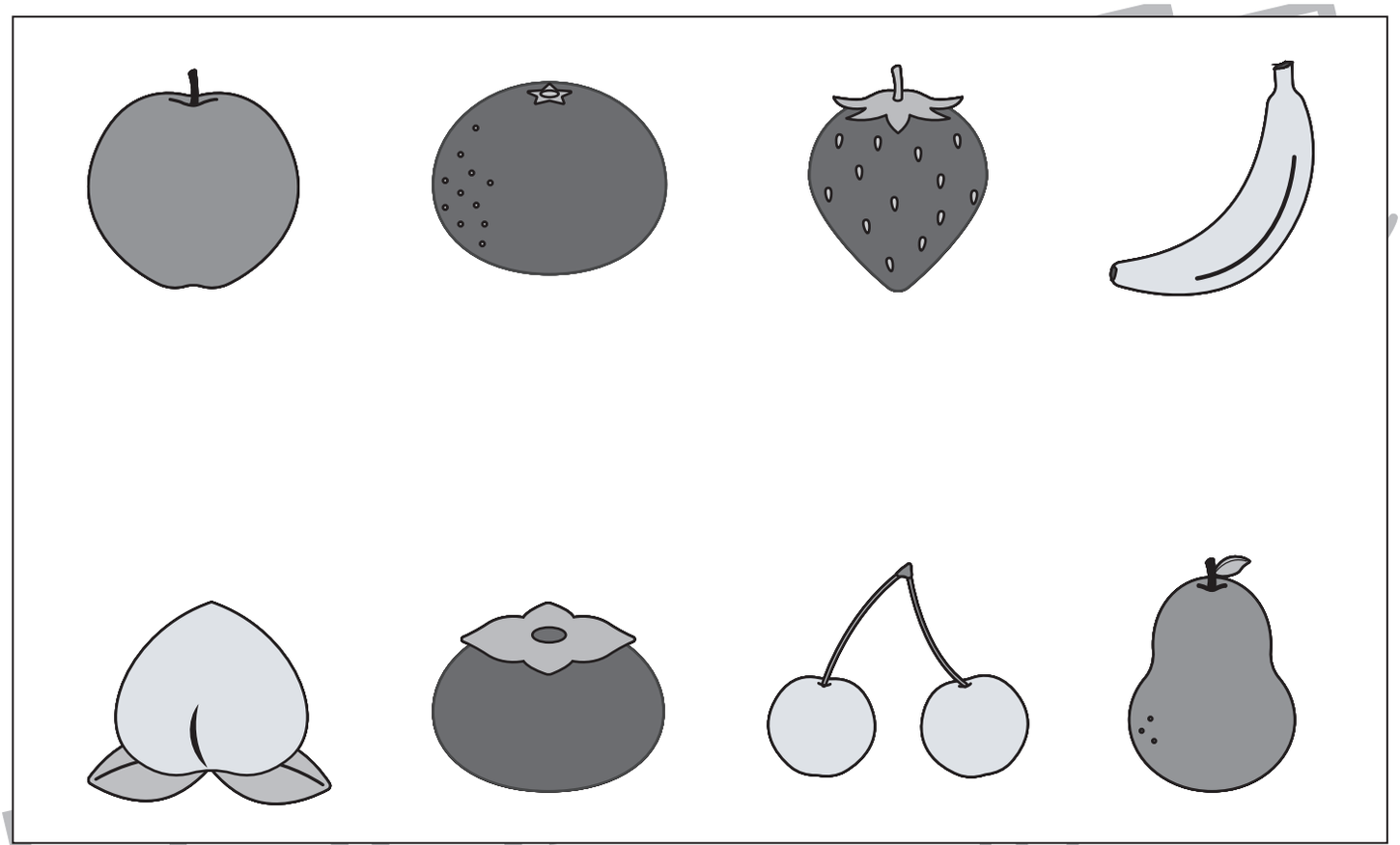

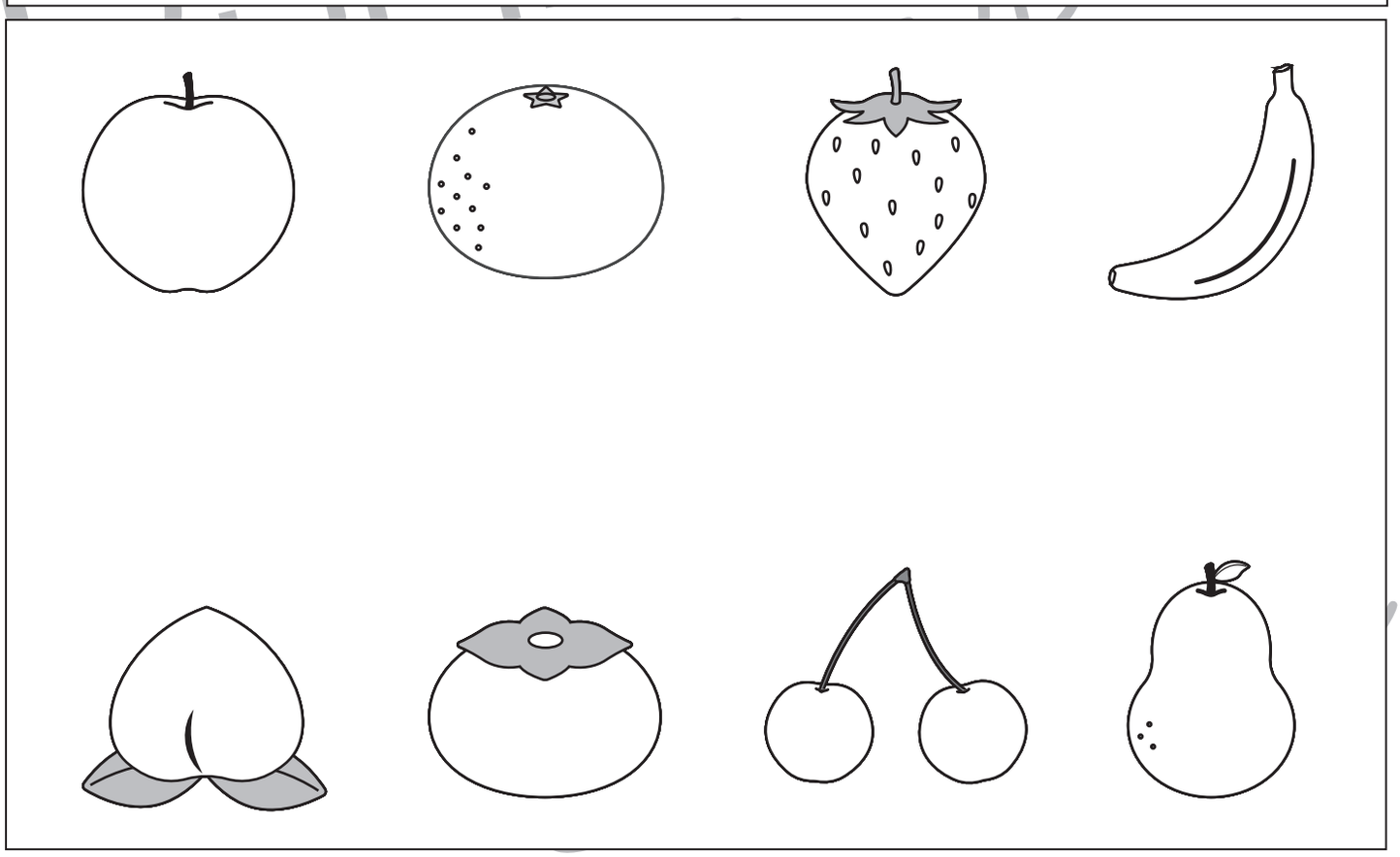

上の四角のお手本と同じになるように鉛筆で色を塗ります。色を塗る時は濃さの違いが分かるように塗りましょう。
※この問題に解答はありません。

ICT 教育の小学校受験
しながわ・目黒こどもスクール
© こどもスクール Ltd.

※1. このプリントは、しながわ・目黒こどもスクールのウェブサイトでダウンロードができます。無断複写・引用はご遠慮ください。
※2. このプリントを活用したオンライン授業のスケジュールは、しながわ・目黒こどもスクールのウェブサイトでご確認ください。

おうちで、やろう。年中児版

Study at home. 小学校受験の家庭学習教材

処理能力：置き換え２

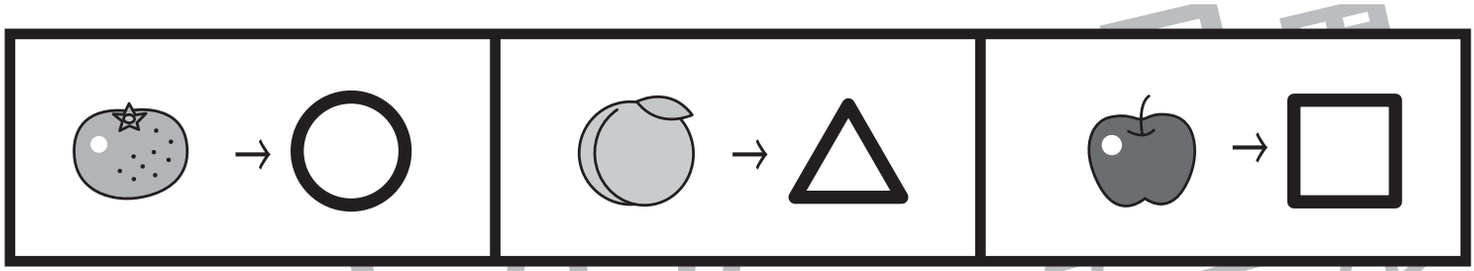

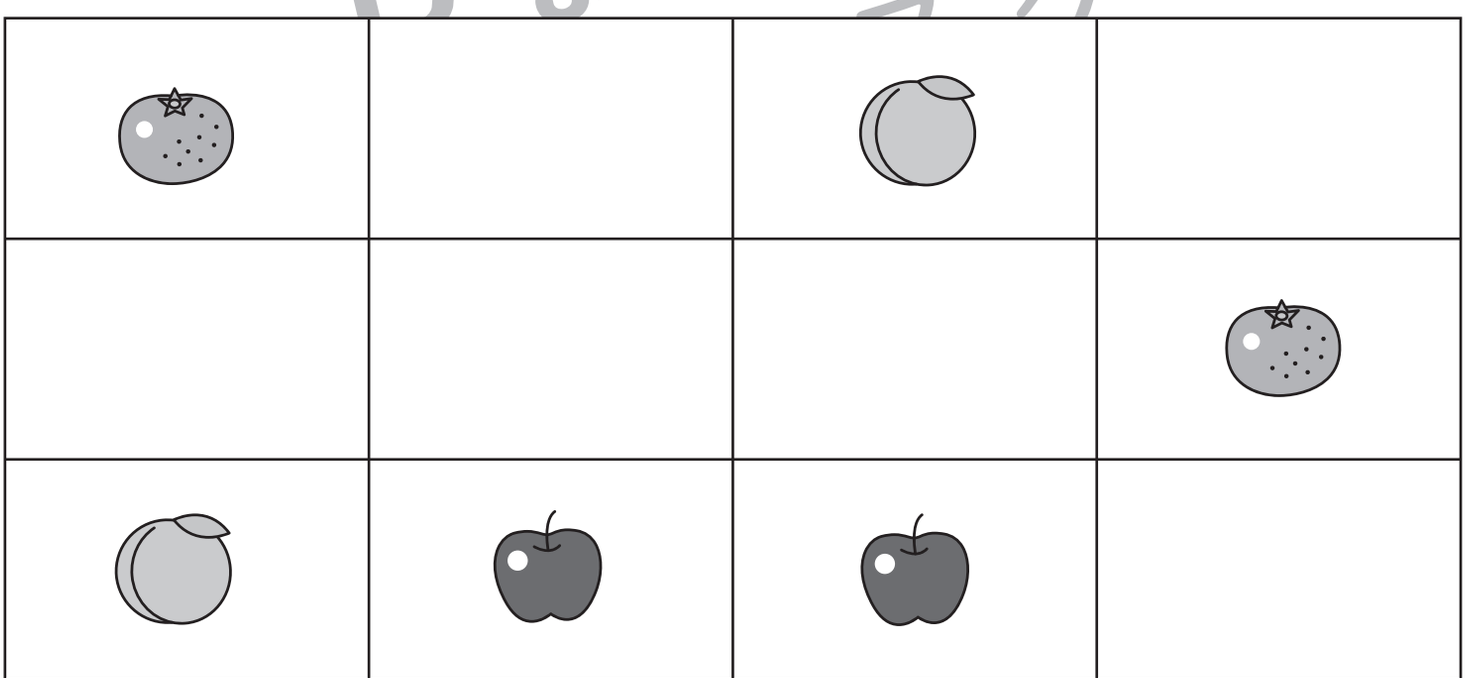

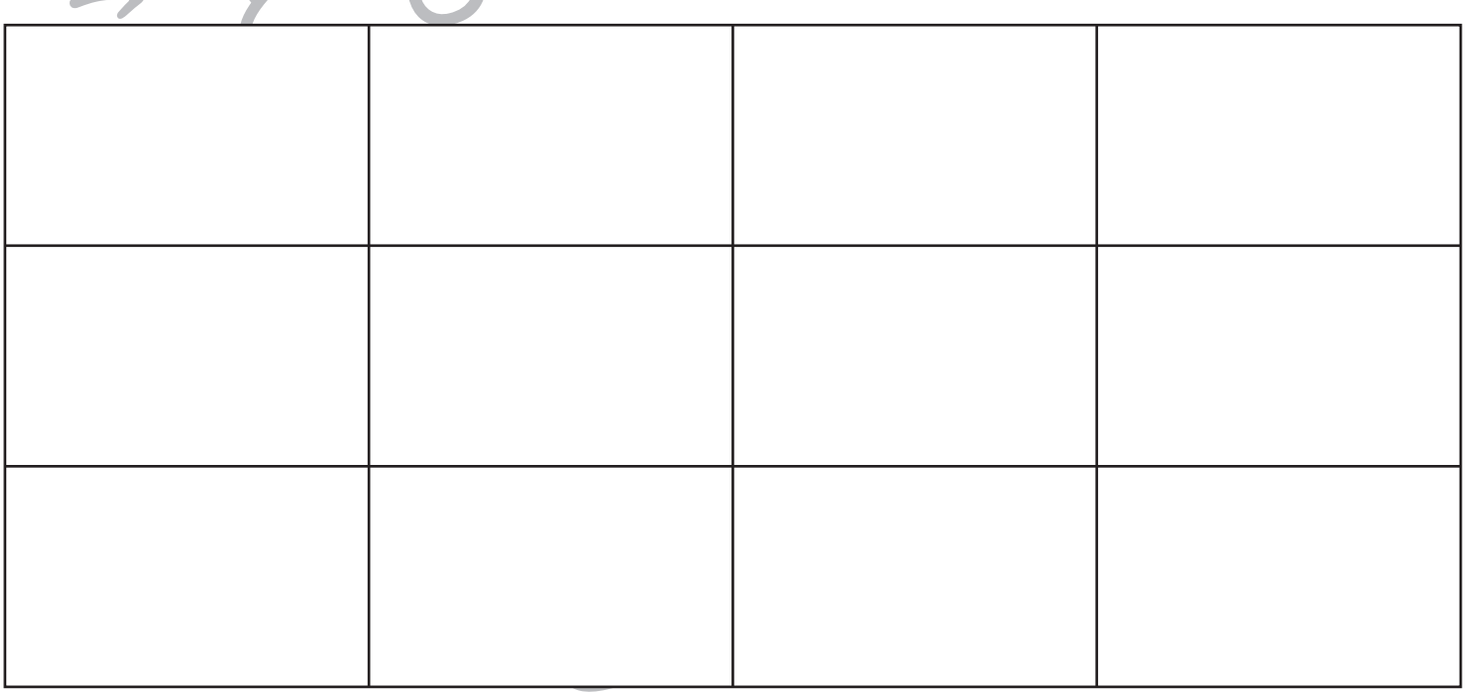

上の太い四角が約束です。それぞれの絵を矢印の先の記号に変えます。上のマスにある絵の場所をよく考えて、下のマスに約束通りの記号をかきましょう。

※１. このプリントは、しながわ・目黒こどもスクールのウェブサイトでダウンロードができます。無断複写・引用はご遠慮ください。
※２. このプリントを活用したオンライン授業のスケジュールは、しながわ・目黒こどもスクールのウェブサイトでご確認ください。

ICT 教育の小学校受験
しながわ・目黒こどもスクール
© こどもスクール Ltd.

おうちで、やろう。年中児版

Study at home. 小学校受験の家庭学習教材

処理能力：置き換え３

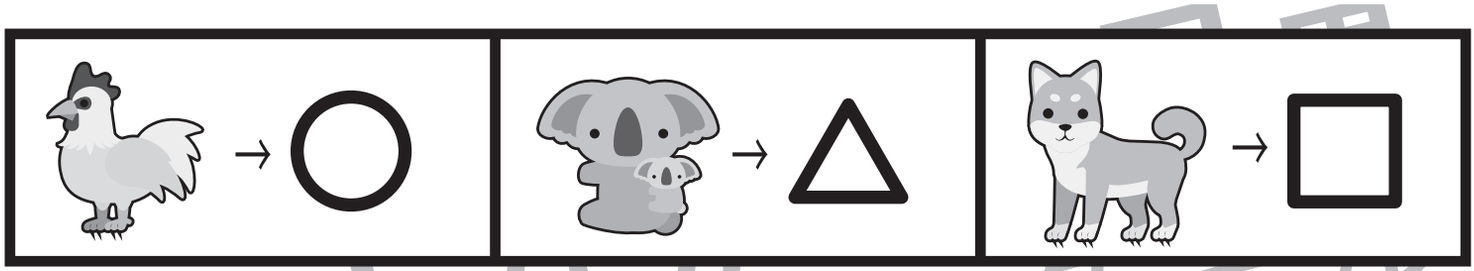

上の太い四角が約束です。それぞれの絵を矢印の先の記号に変えます。上のマスにある絵の場所をよく考えて、下のマスに約束通りの記号をかきましょう。

		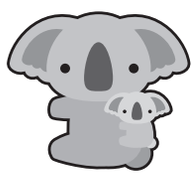	
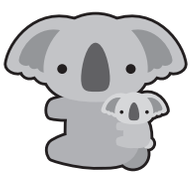	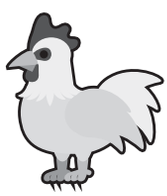		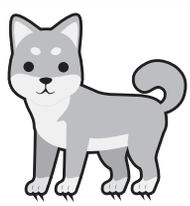
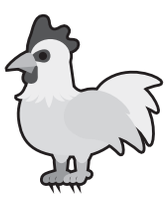	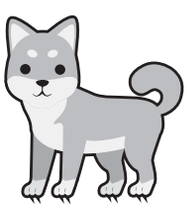		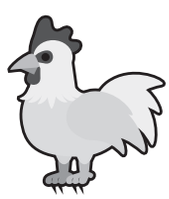

※１. このプリントは、しながわ・目黒こどもスクールのウェブサイトでダウンロードができます。無断複写・引用はご遠慮ください。
※２. このプリントを活用したオンライン授業のスケジュールは、しながわ・目黒こどもスクールのウェブサイトでご確認ください。

ICT 教育の小学校受験
しながわ・目黒こどもスクール
© こどもスクール Ltd.

常識：スポーツ３

上の四角の中のスポーツをするときに使うものをすべて見つけて○をつけましょう。

①

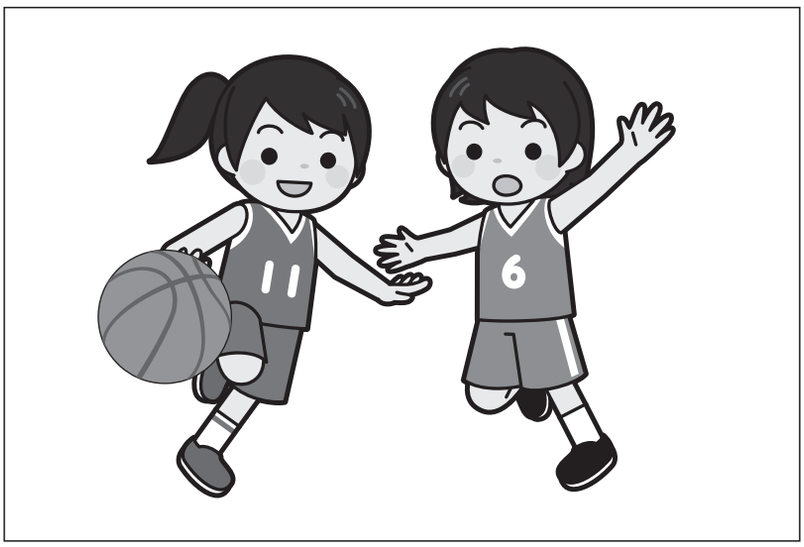

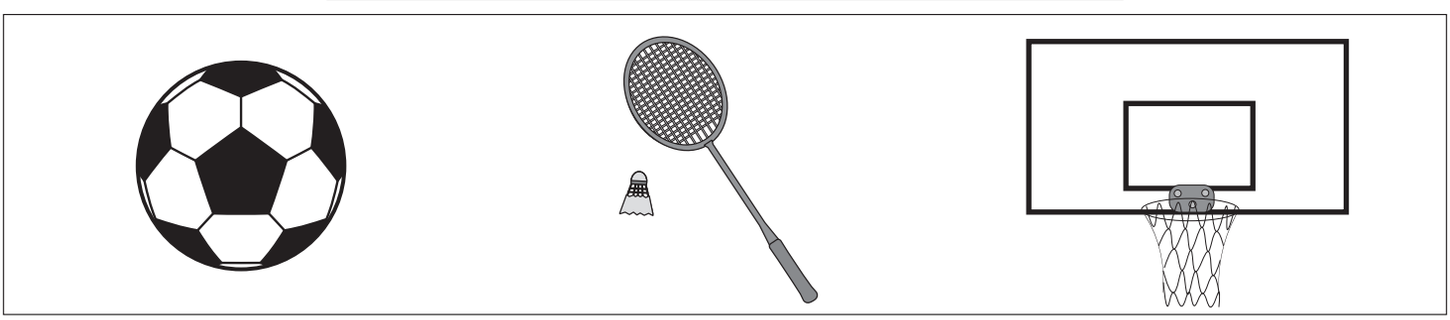

②

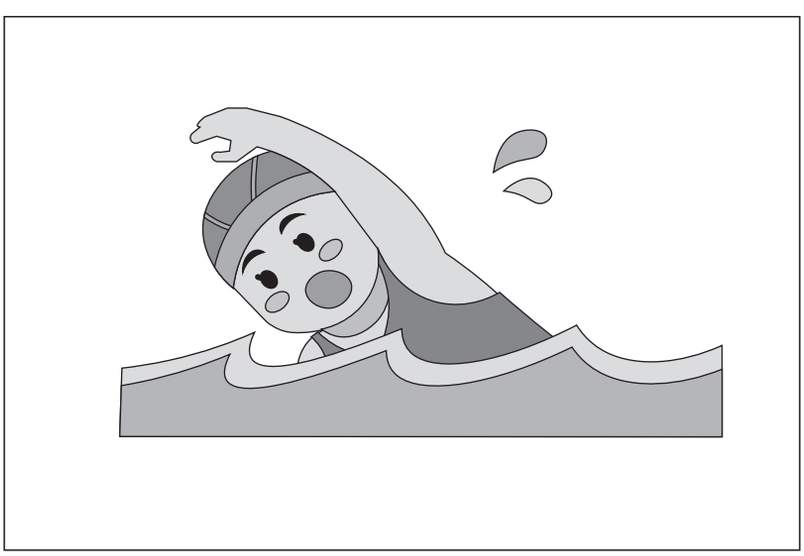

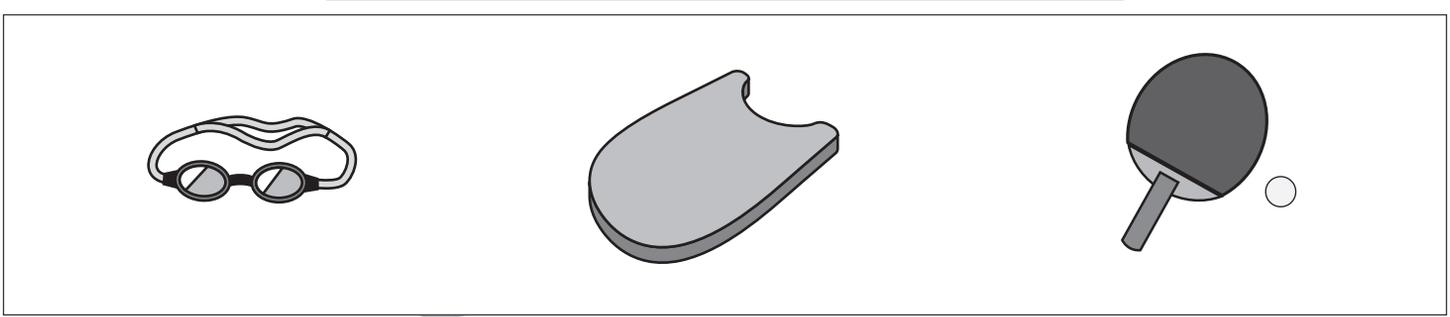

※1. このプリントは、しながわ・目黒こどもスクールのウェブサイトでダウンロードができます。無断複写・引用はご遠慮ください。
※2. このプリントを活用したオンライン授業のスケジュールは、しながわ・目黒こどもスクールのウェブサイトでご確認ください。
ICT 教育の小学校受験
しながわ・目黒こどもスクール
© こどもスクール ltd.

推理：積み木５

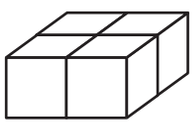

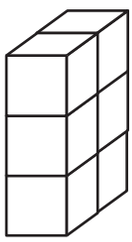

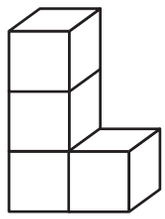

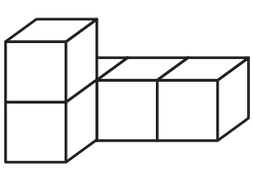

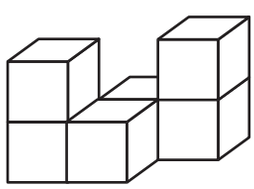

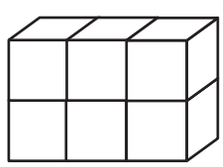

上の四角の中の積み木の数を数えて、その数だけ下の四角に〇をかきましょう。

しながわ・目黒こどもスクール

※1. このプリントは、しながわ・目黒こどもスクールのウェブサイトでダウンロードができます。無断複写・引用はご遠慮ください。
※2. このプリントを活用したオンライン授業のスケジュールは、しながわ・目黒こどもスクールのウェブサイトでご確認ください。
ICT 教育の小学校受験
しながわ・目黒こどもスクール
© こどもスクール Ltd.

まちがいさがし 12

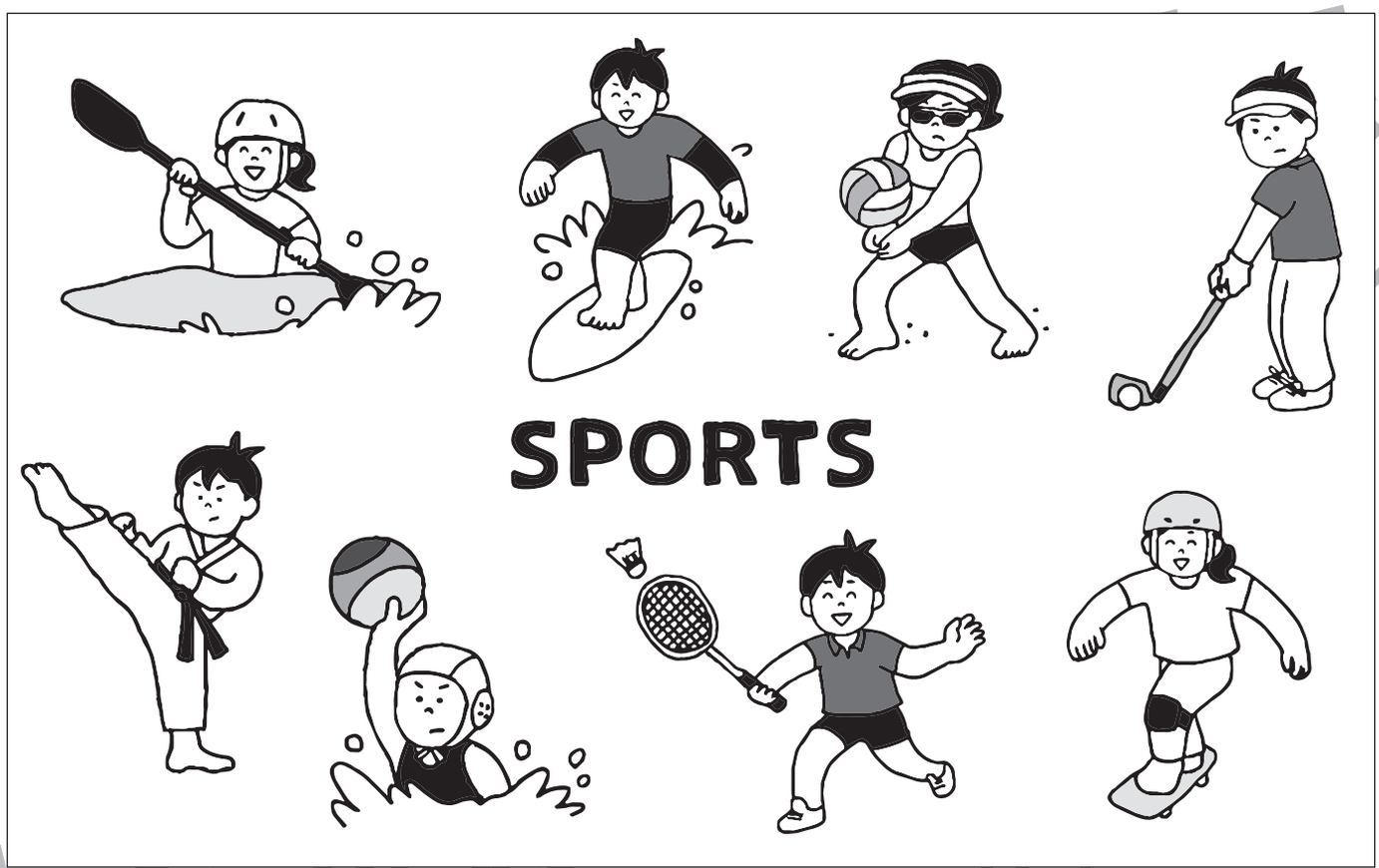

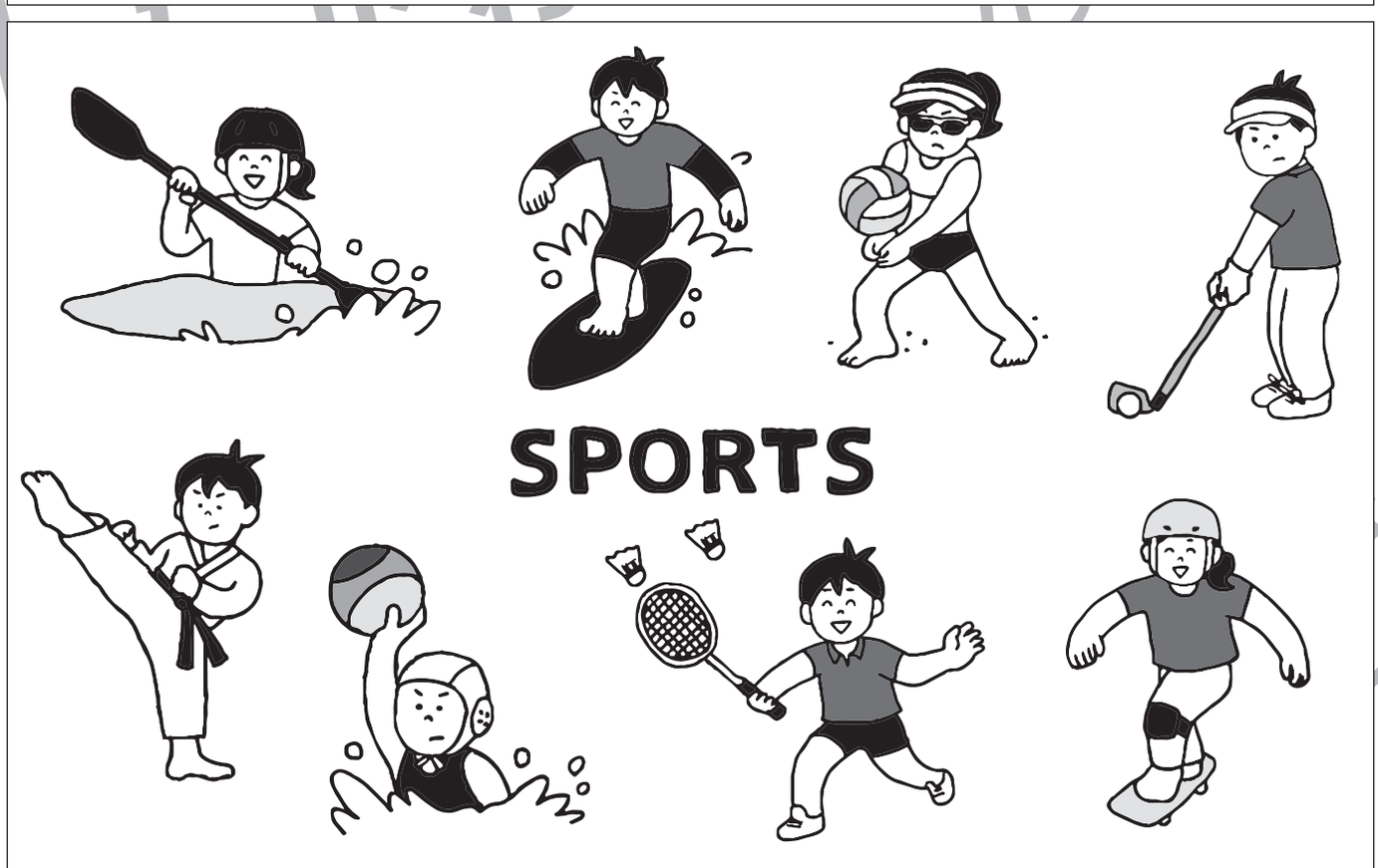

上下の絵を見比べて、変わっているところを４つ探します。見つけたら、下の絵の変わっている部分に〇をつけましょう。

※1. このプリントは、しながわ・目黒こどもスクールのウェブサイトでダウンロードができます。無断複写・引用はご遠慮ください。
※2. このプリントを活用したオンライン授業のスケジュールは、しながわ・目黒こどもスクールのウェブサイトでご確認ください。
ICT 教育の小学校受験
しながわ・目黒こどもスクール
© こどもスクール Ltd.