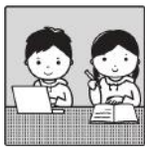

おうちで、やろう。

Study at home. 小学校受験の家庭学習教材

推理：なぞなぞ５

①～④のなぞなぞをといて、答えに○をつけましょう。
①きらいな　ひとが　いない　すぽーつは　なんでしょう。
②あみが　かかっていそうに　みえる　くだものは　なんでしょう。
③すなばで　さかだちをすると　みえる　やさいは　なんでしょう。
④いりぐちが　ひとつで　でぐちが　ふたつあるものは　なんでしょう。

①

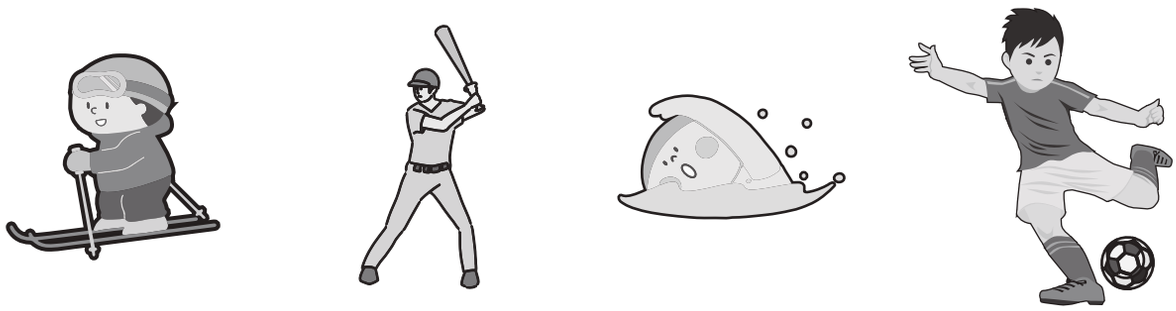

②

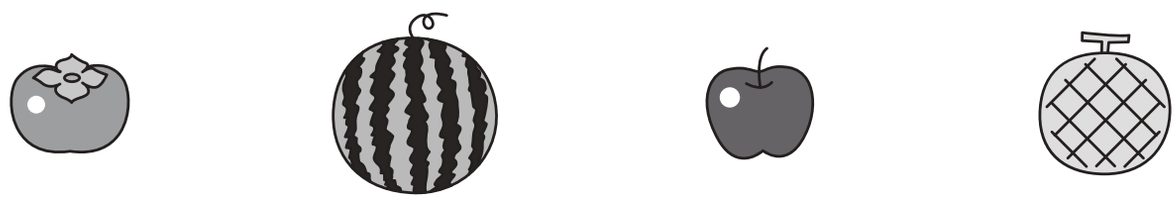

③

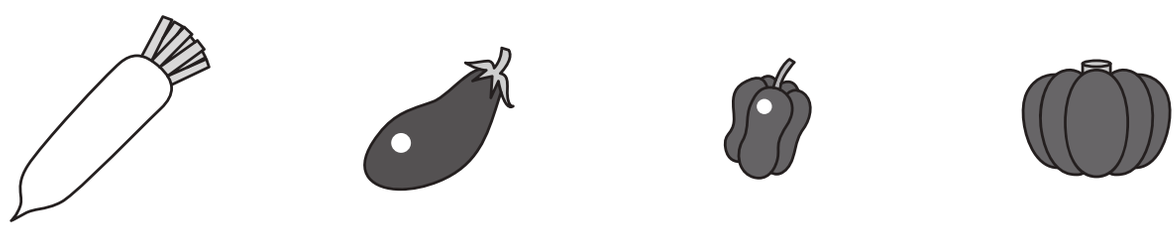

④

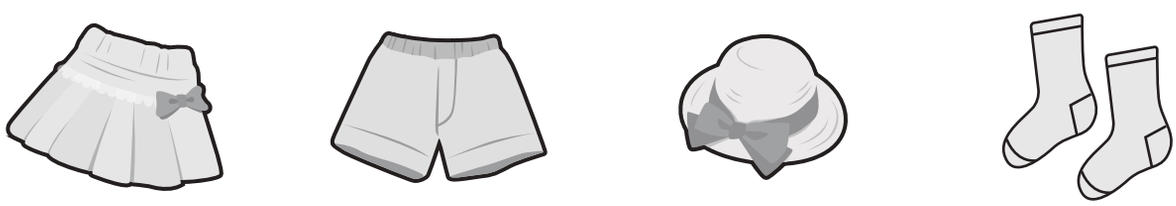

※1. このプリントは、しながわ・目黒こどもスクールのウェブサイトでダウンロードができます。無断複写・引用はご遠慮ください。
※2. このプリントを活用したオンライン授業のスケジュールは、しながわ・目黒こどもスクールのウェブサイトでご確認ください。

ICT 教育の小学校受験
しながわ・目黒こどもスクール
© こどもスクール ltd.

常識：数詞 3

①

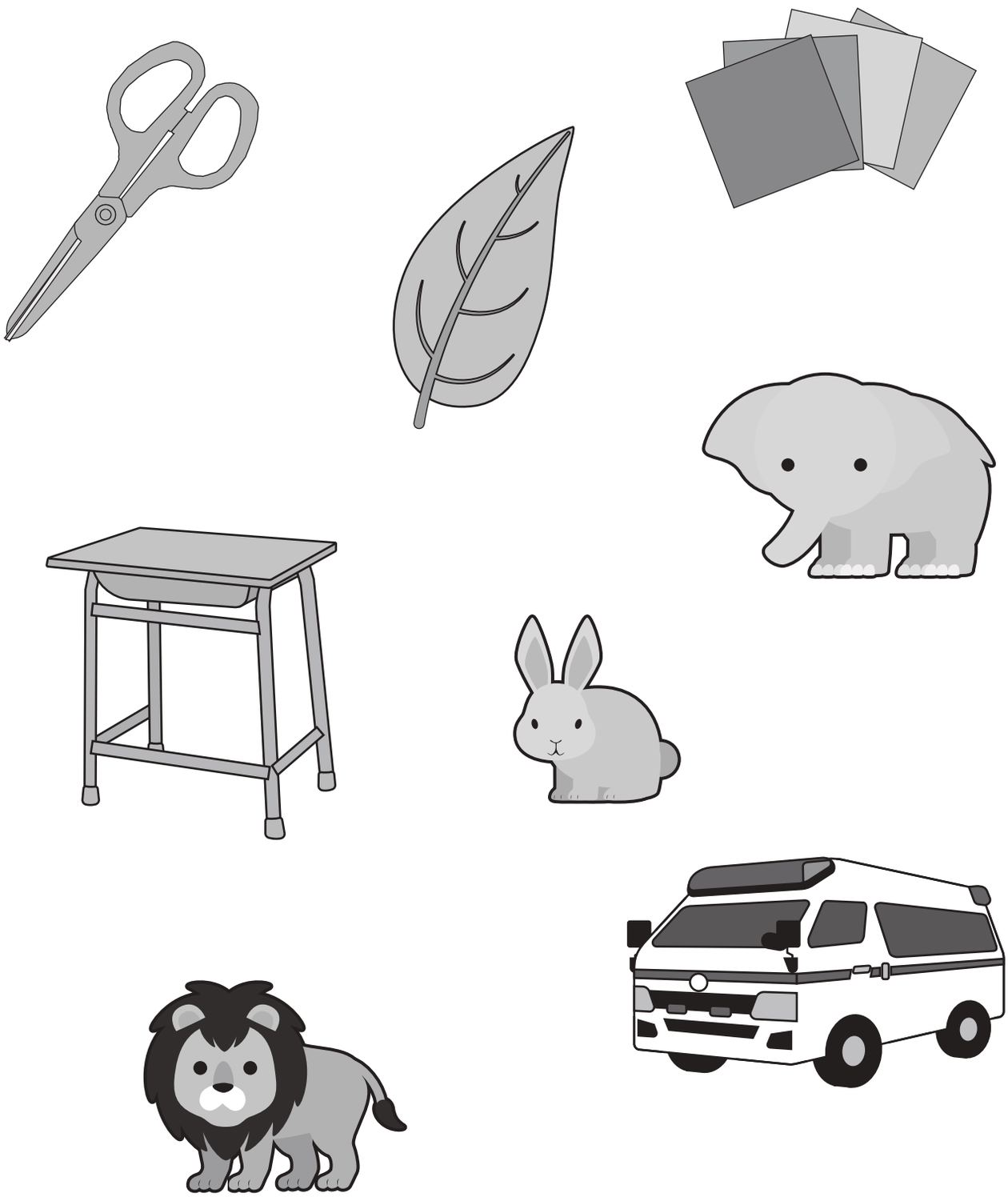

「一枚、二枚」と数えるものに○をつけましょう。
②「一頭、二頭」と数えるものに△をつけましょう。
③「一台、二台」と数えるものに□をつけましょう。

※1. このプリントは、しながわ・目黒こどもスクールのウェブサイトでダウンロードができます。無断複写・引用はご遠慮ください。
※2. このプリントを活用したオンライン授業のスケジュールは、しながわ・目黒こどもスクールのウェブサイトでご確認ください。
ICT 教育の小学校受験
しながわ・目黒こどもスクール
© こどもスクール ltd.

おうちで、やろう。年中児版

Study at home. 小学校受験の家庭学習教材

図形：切り抜き1

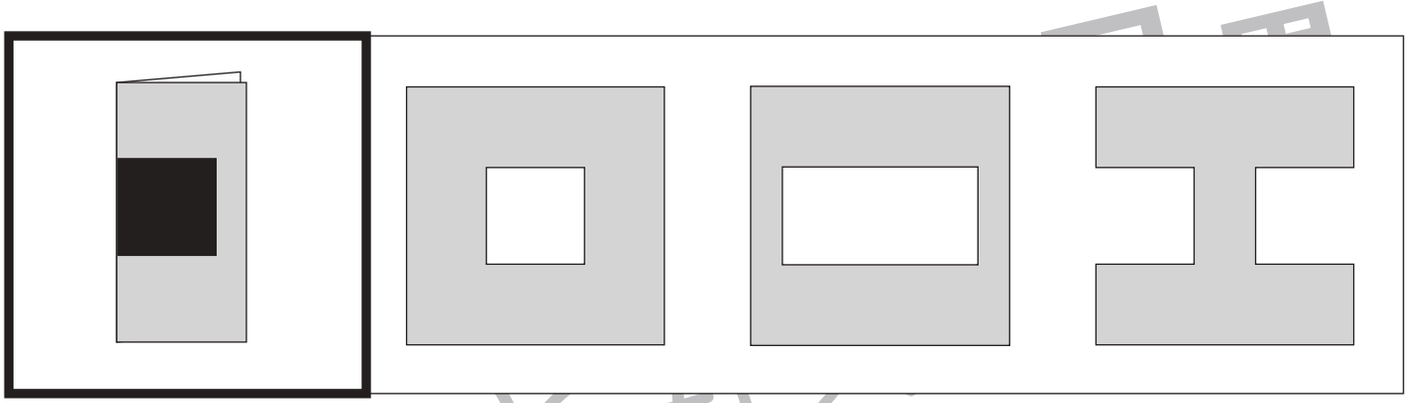

左の太い四角の中の折り紙を半分に折り、黒い部分を切り抜いた時の見え方を考えて、右の四角の中から正しいものを選んで〇をつけましょう。

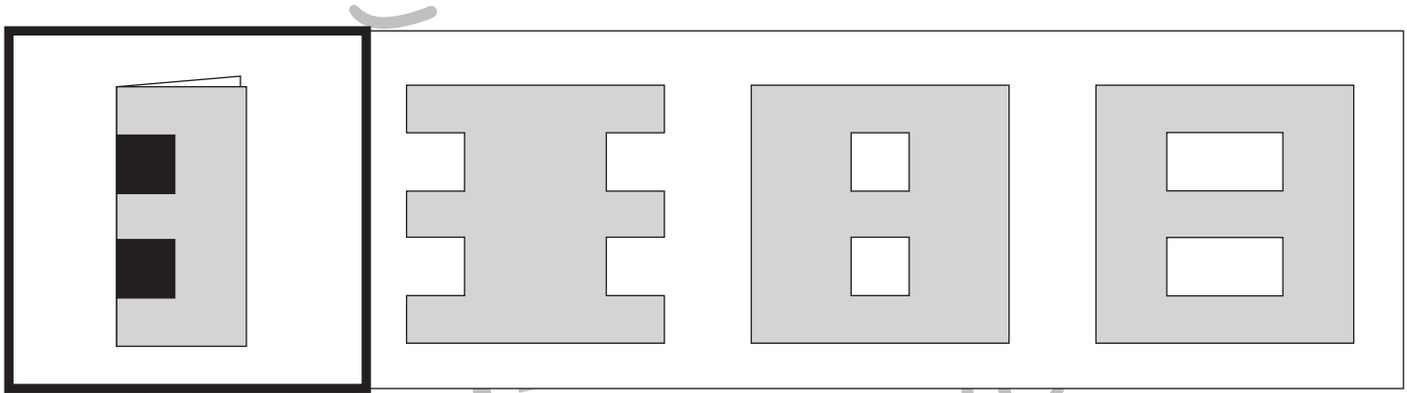

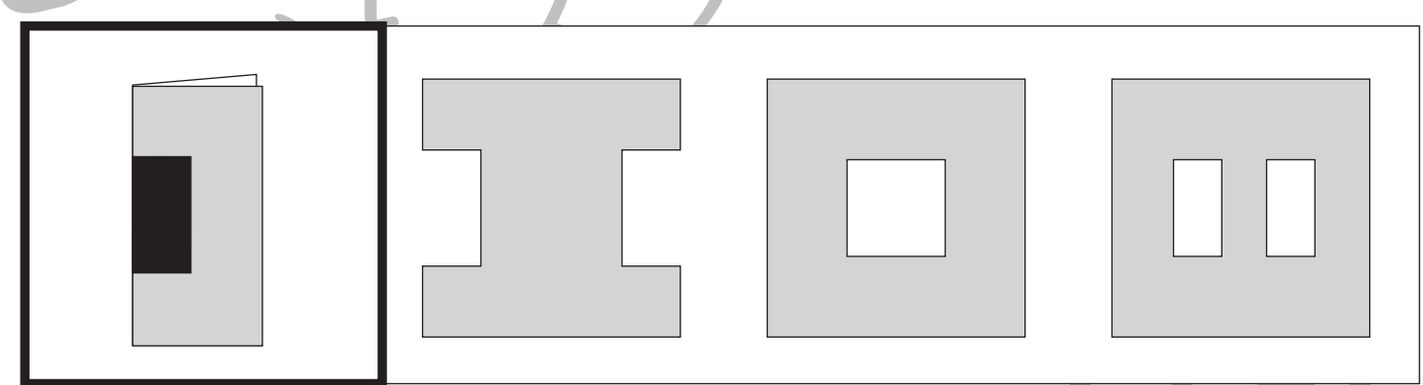

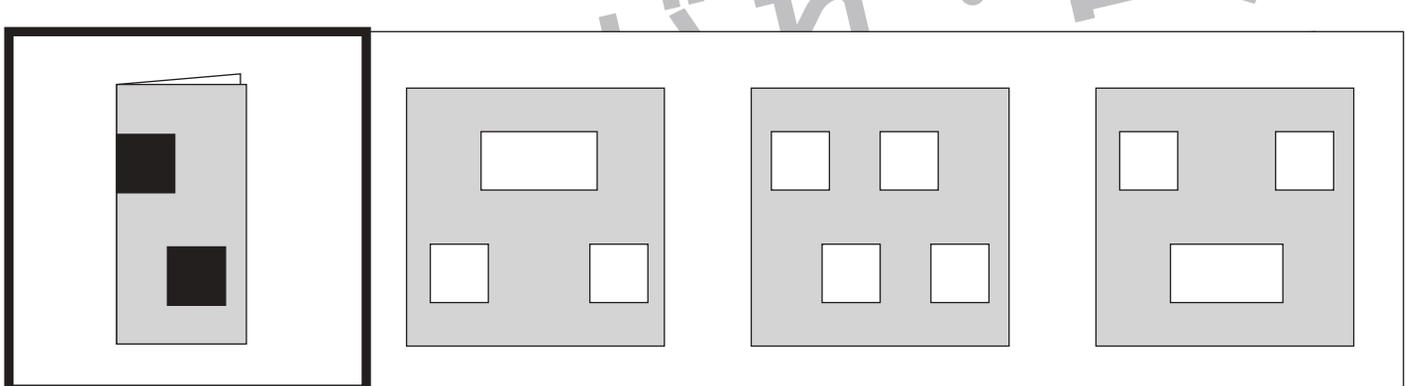

しながわ・目黒こどもスクール

※1. このプリントは、しながわ・目黒こどもスクールのウェブサイトでダウンロードができます。無断複写・引用はご遠慮ください。
※2. このプリントを活用したオンライン授業のスケジュールは、しながわ・目黒こどもスクールのウェブサイトでご確認ください。

おうちで、やろう。年中児版

Study at home. 小学校受験の家庭学習教材

図形：切り抜き２

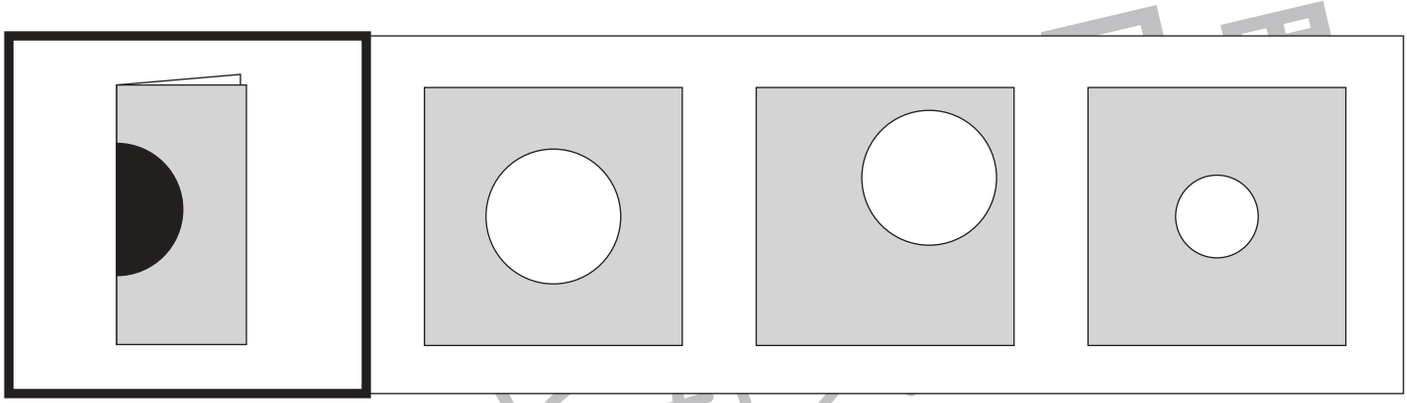

左の太い四角の中の折り紙を半分に折り、黒い部分を切り抜いた時の見え方を考えて、右の四角の中から正しいものを選んで〇をつけましょう。

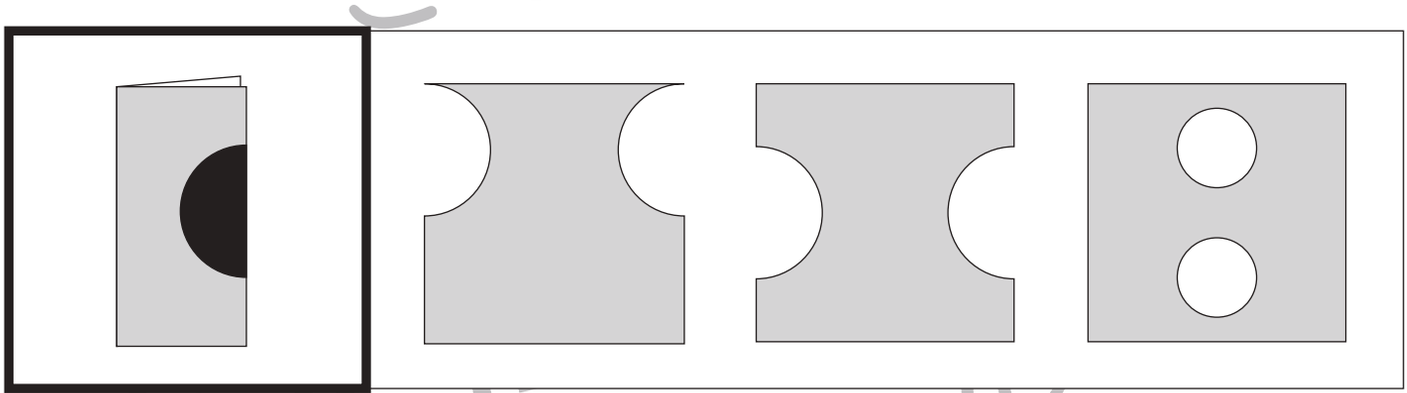

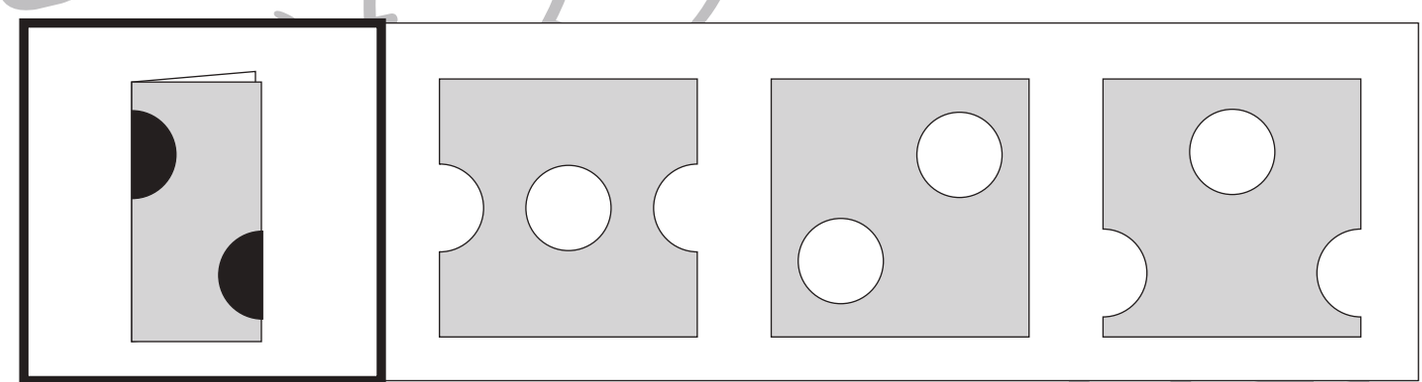

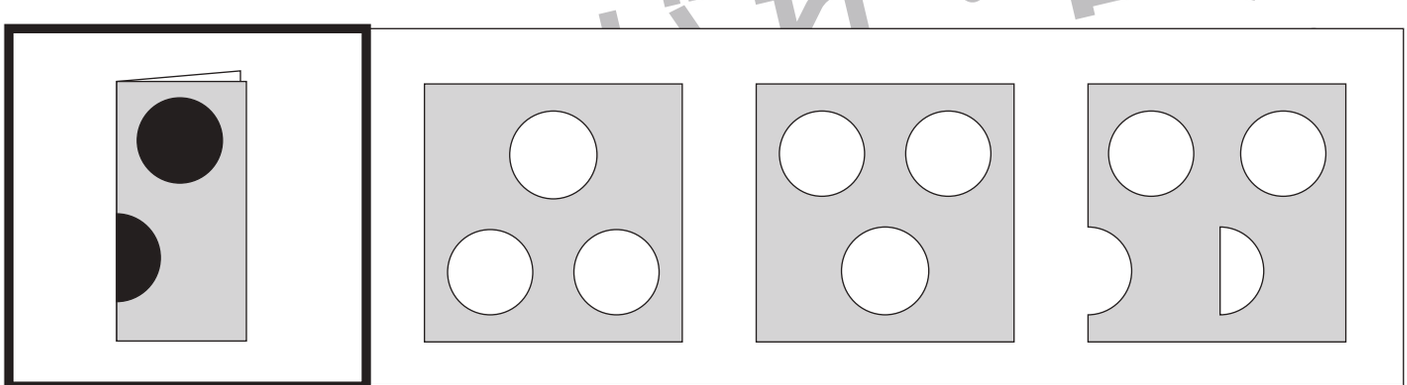

しながわ・目黒こどもスクール

※1. このプリントは、しながわ・目黒こどもスクールのウェブサイトでダウンロードができます。無断複写・引用はご遠慮ください。
※2. このプリントを活用したオンライン授業のスケジュールは、しながわ・目黒こどもスクールのウェブサイトでご確認ください。

数量：条件推理 14

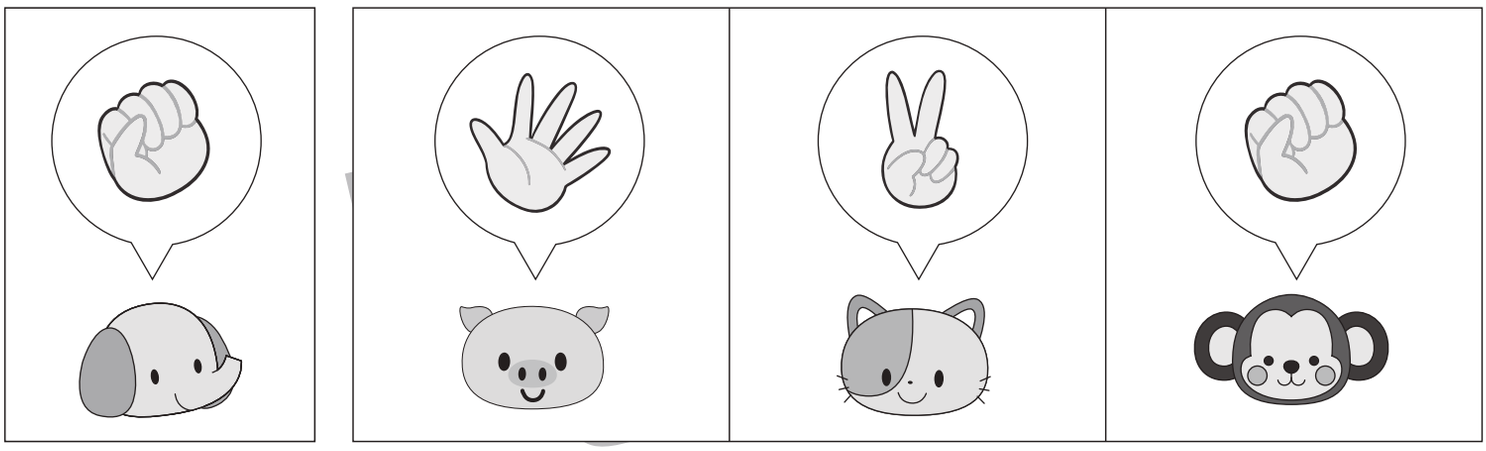

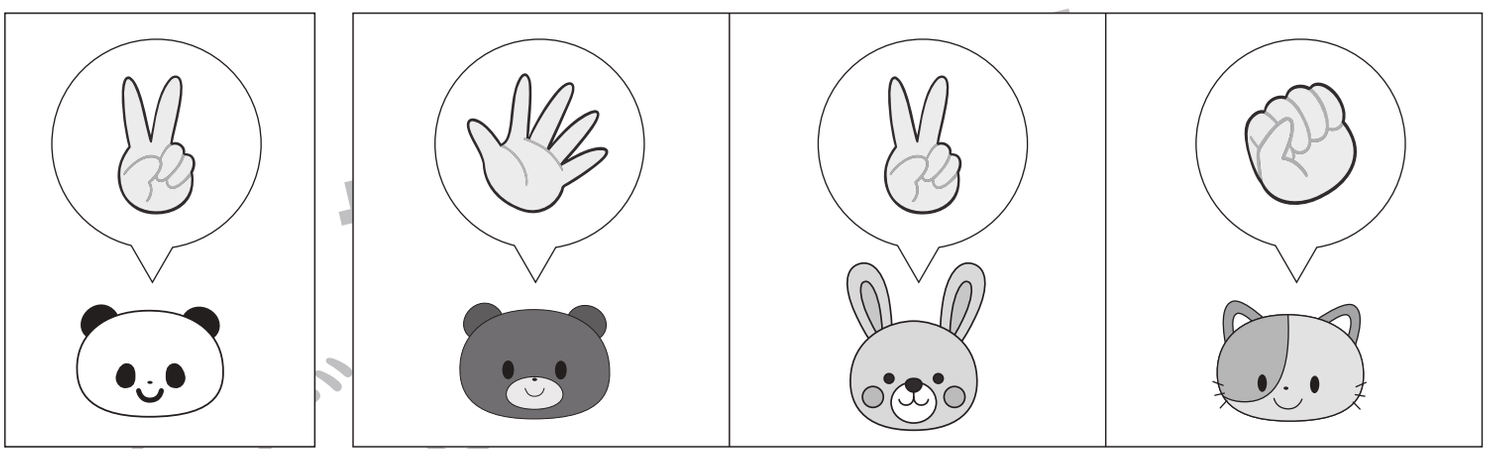

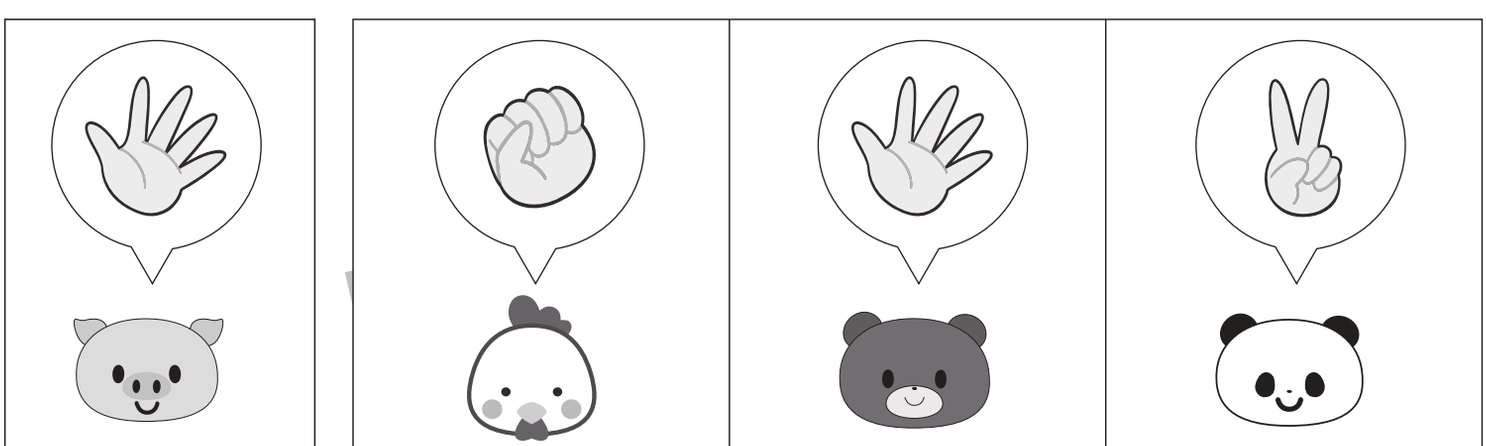

一番左の四角の動物とジャンケンをします。右の四角の中から負けない手の動物に、すべて○をつけましょう。

ICT 教育の小学校受験
しながわ・目黒
こどもスクール
© こどもスクール Ltd.

おうちで、やろう。年中児版

Study at home. 小学校受験の家庭学習教材

数量：同数３

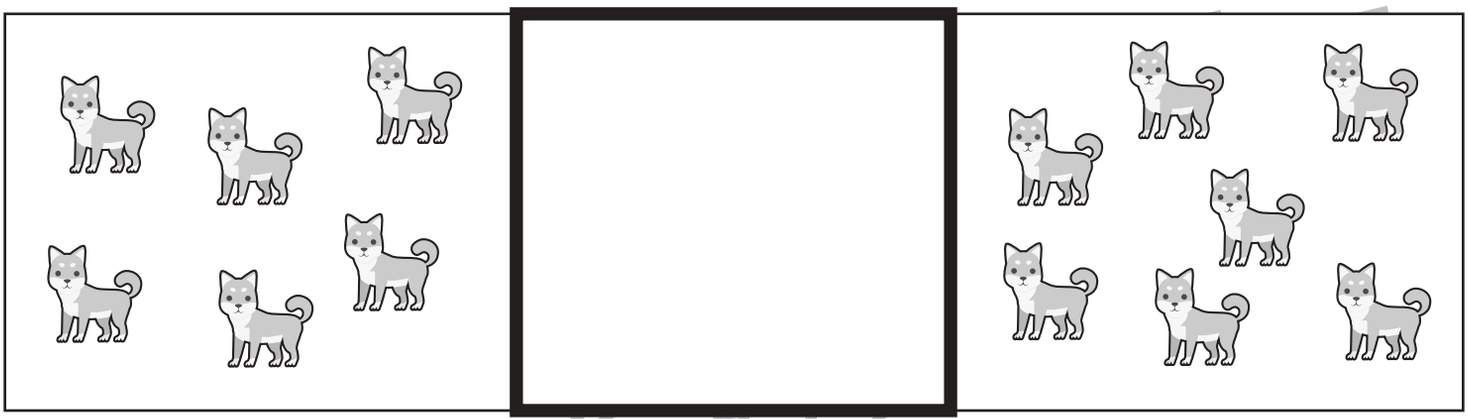

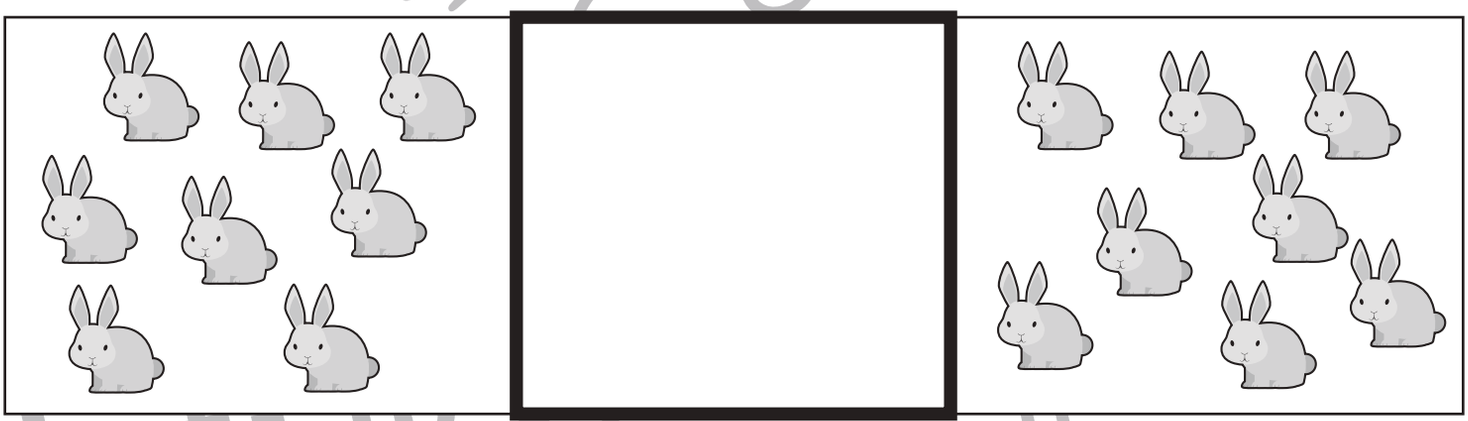

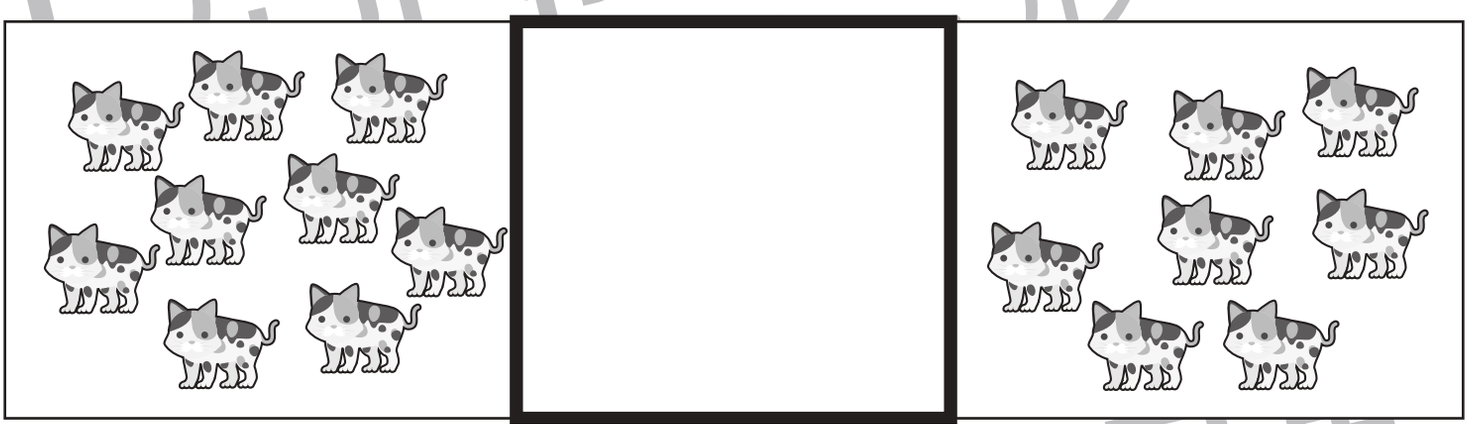

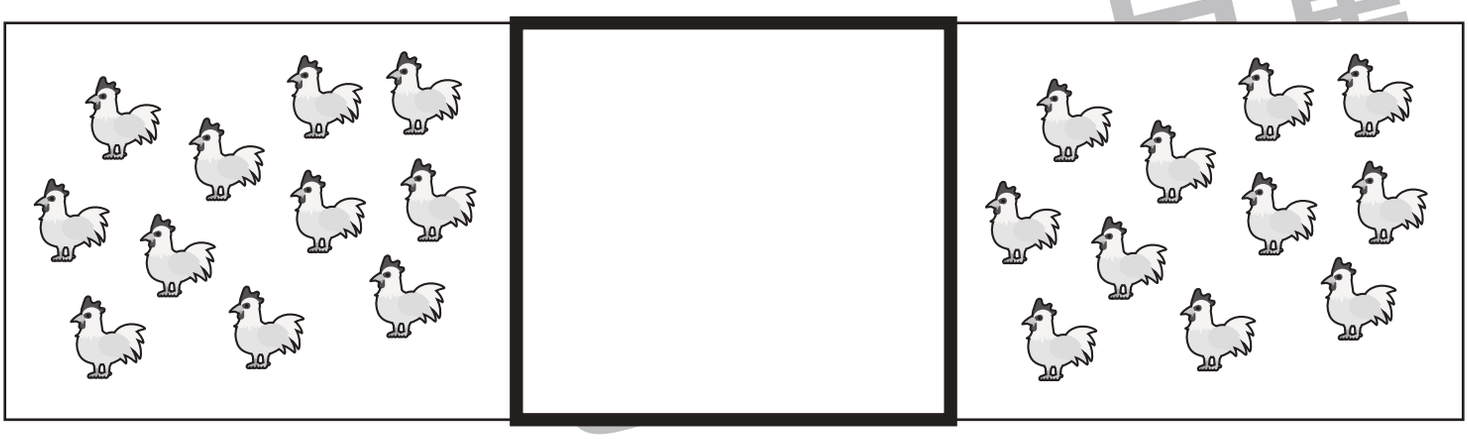

左の四角と右の四角の中の動物の数を比べます。同じ数の時は〇、違う数の時は×を真ん中の太い四角の中にかきましょう。

※1. このプリントは、しながわ・目黒こどもスクールのウェブサイトでダウンロードができます。無断複写・引用はご遠慮ください。
※2. このプリントを活用したオンライン授業のスケジュールは、しながわ・目黒こどもスクールのウェブサイトでご確認ください。

ICT 教育の小学校受験
しながわ・目黒こどもスクール
© こどもスクール ltd.

おうちで、やろう。年中児版

Study at home. 小学校受験の家庭学習教材

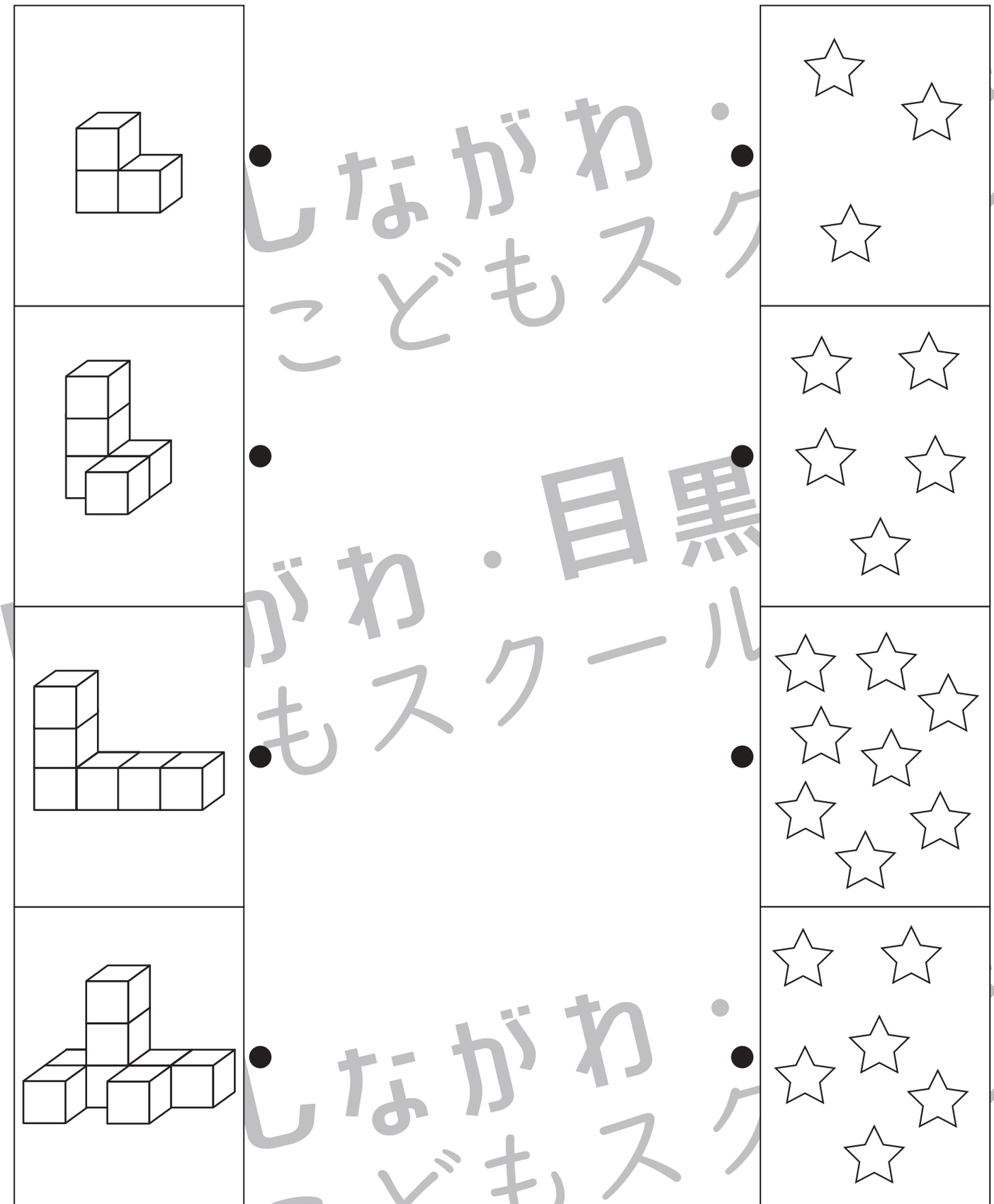

数量：同数４

左の積み木と右の星の数が同じもの同士を見つけて点と点を線で結びましょう。

しながわ・目黒こどもスクール

※1. このプリントは、しながわ・目黒こどもスクールのウェブサイトでダウンロードができます。無断複写・引用はご遠慮ください。
※2. このプリントを活用したオンライン授業のスケジュールは、しながわ・目黒こどもスクールのウェブサイトでご確認ください。

ICT 教育の小学校受験 しながわ・目黒こどもスクール
© こどもスクール ltd.

おうちで、やろう。年中児版

Study at home. 小学校受験の家庭学習教材

数量：多少４

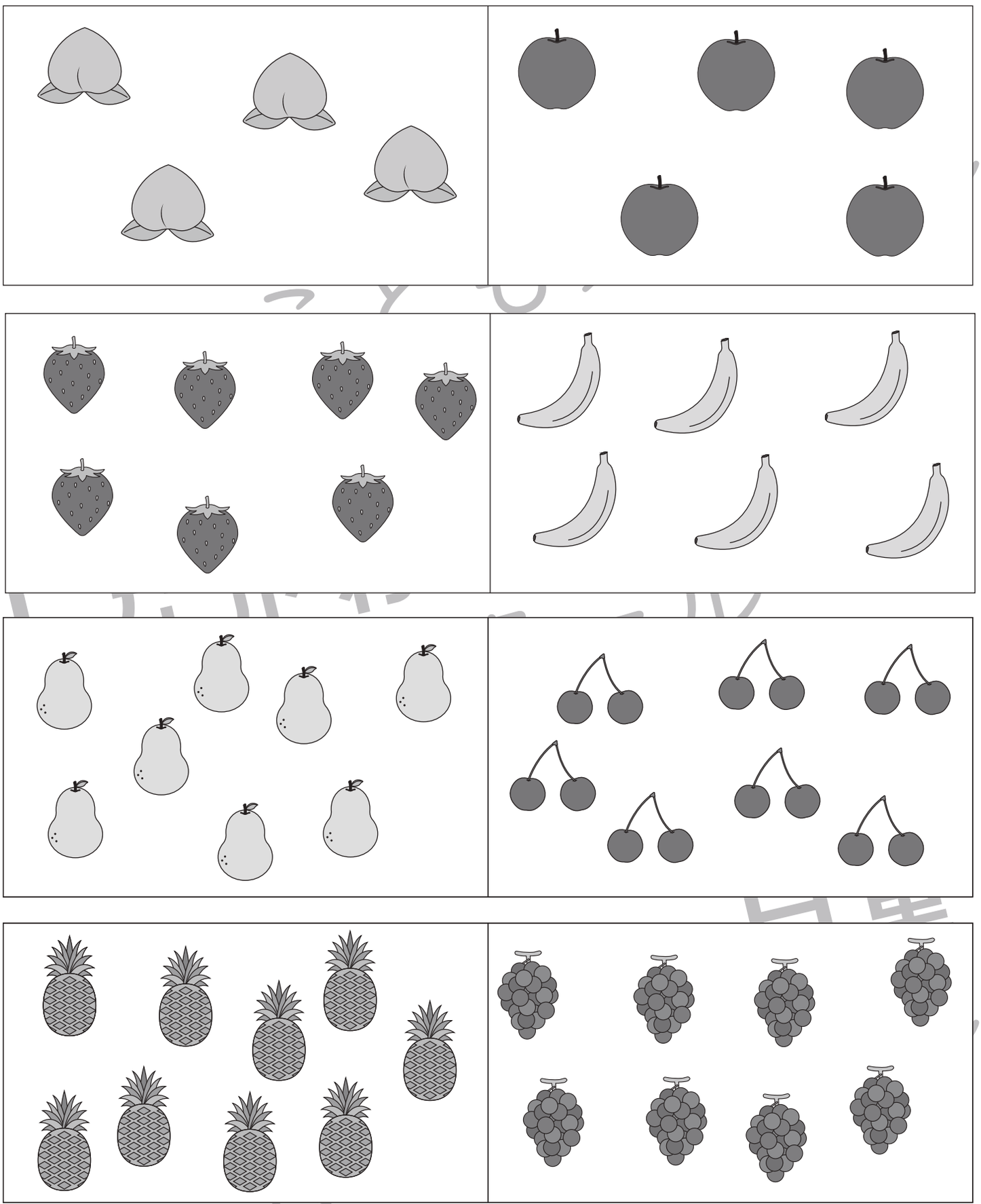

左と右の果物の数をくらべます。数が多い方の四角に〇をつけましょう。

※１. このプリントは、しながわ・目黒こどもスクールのウェブサイトでダウンロードができます。無断複写・引用はご遠慮ください。
※２. このプリントを活用したオンライン授業のスケジュールは、しながわ・目黒こどもスクールのウェブサイトでご確認ください。

ICT 教育の小学校受験
しながわ・目黒こどもスクール
© こどもスクール ltd.