# おうちで、やろう。年中児版

Study at home. 小学校受験の家庭学習教材

## 言語：しりとり 14

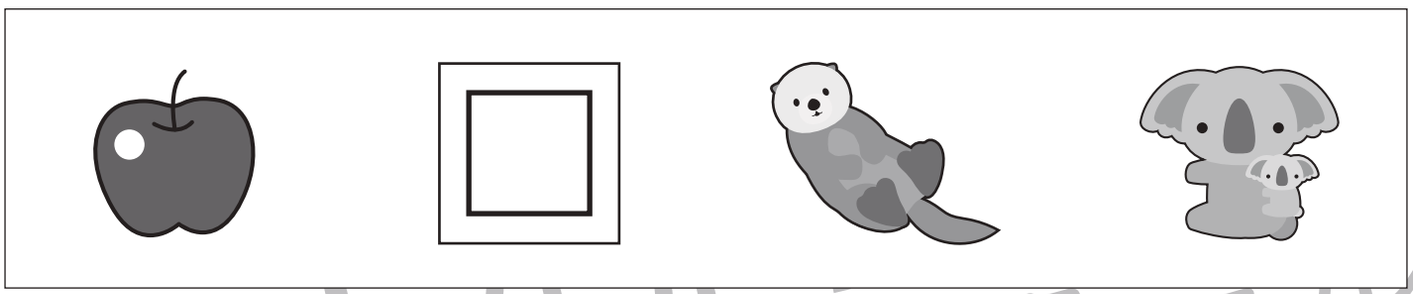

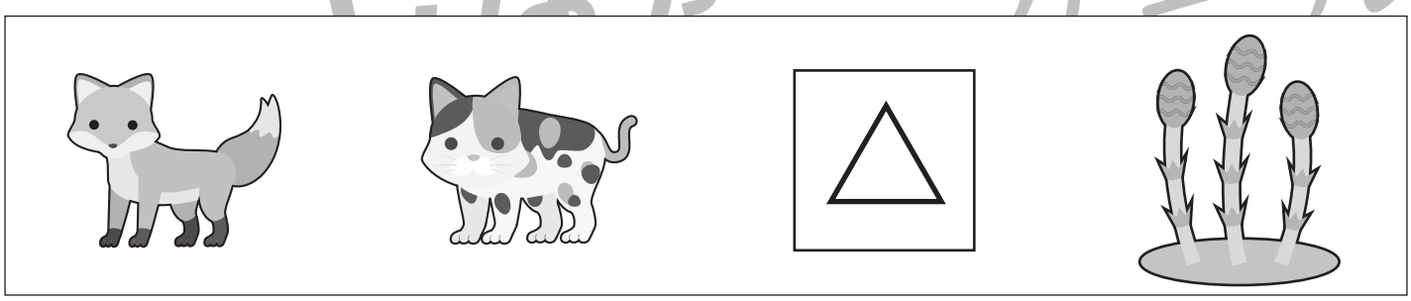

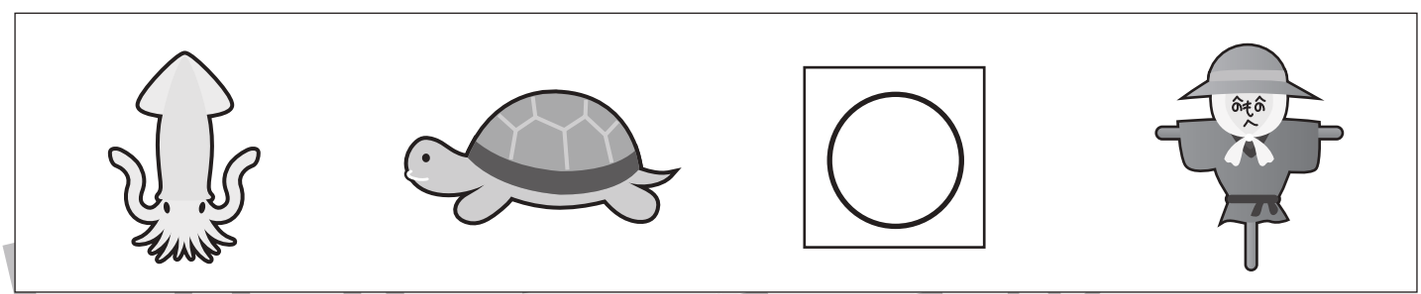

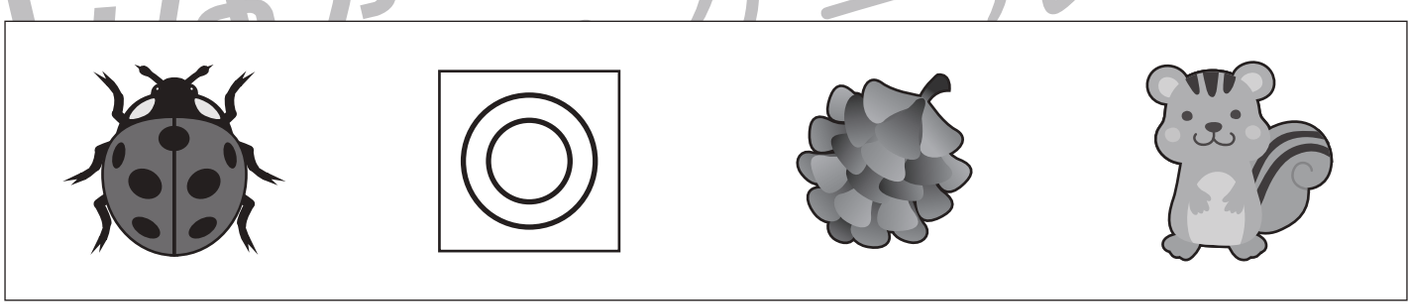

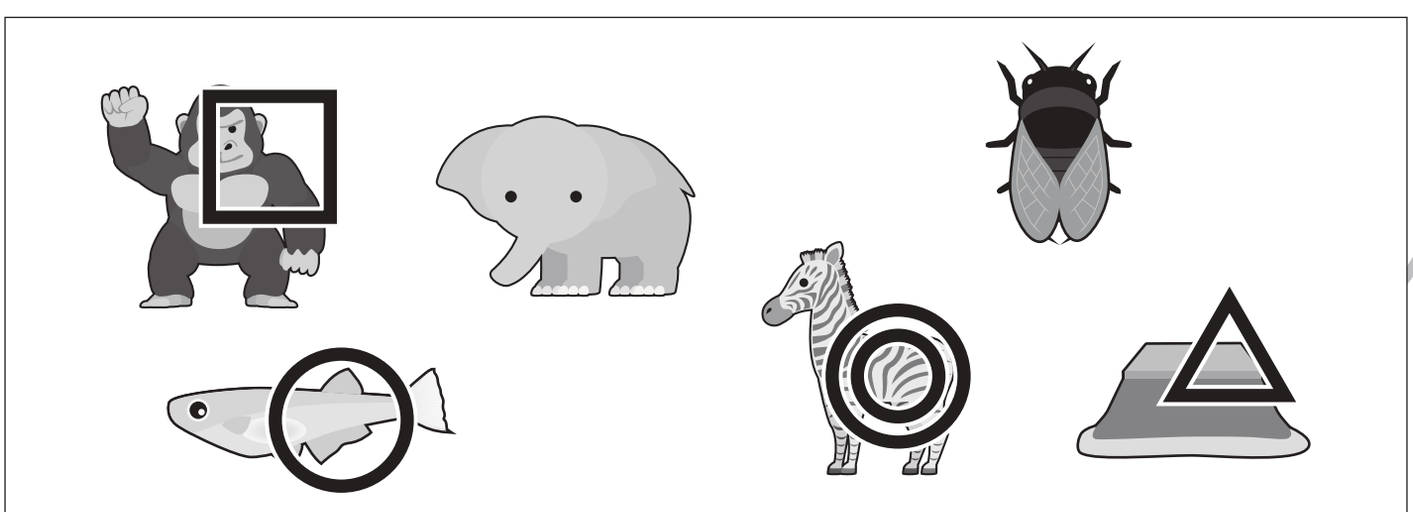

左の絵から始めて順番にしりとりをします。四角に入る絵を下の四角の中から選んで、その四角の中の記号をつけましょう。

※1. このプリントは、しながわ・目黒こどもスクールのウェブサイトでダウンロードができます。無断複写・引用はご遠慮ください。
※2. このプリントを活用したオンライン授業のスケジュールは、しながわ・目黒こどもスクールのウェブサイトでご確認ください。

ICT 教育の小学校受験
しながわ・目黒こどもスクール
© こどもスクール ltd.

# おうちで、やろう。年中児版

Study at home. 小学校受験の家庭学習教材

## 常識：仲間はずれ６

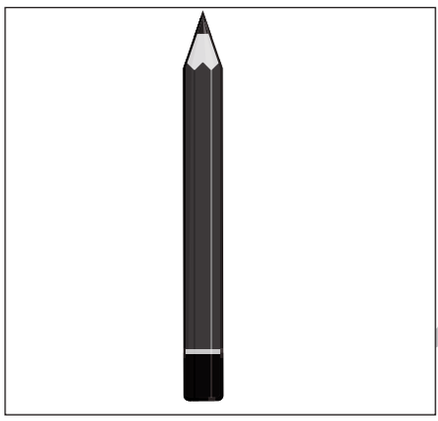

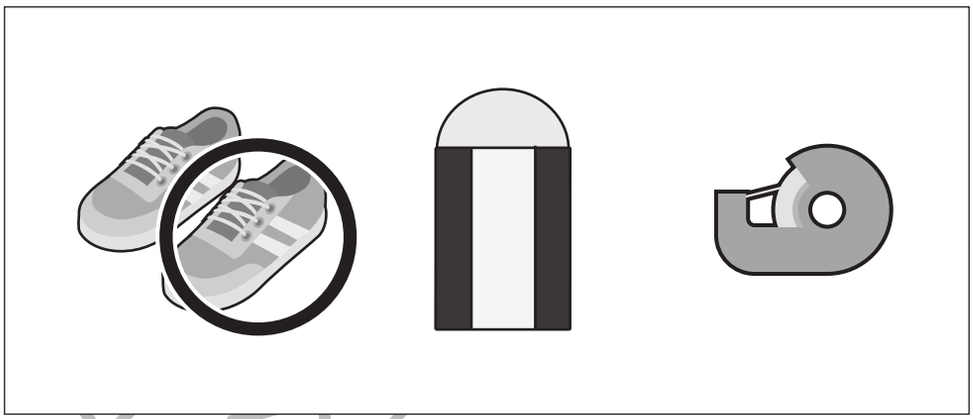

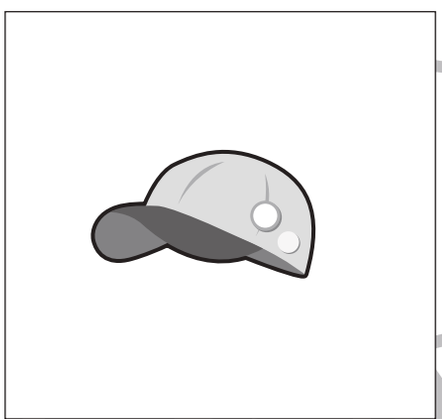

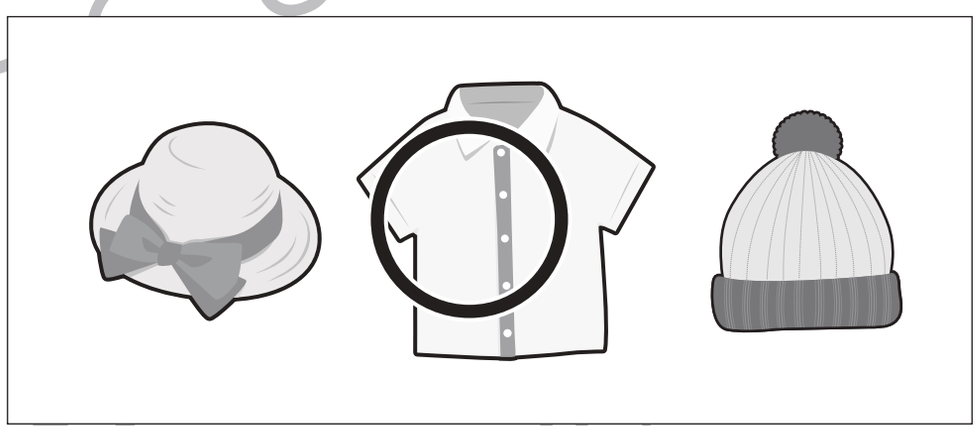

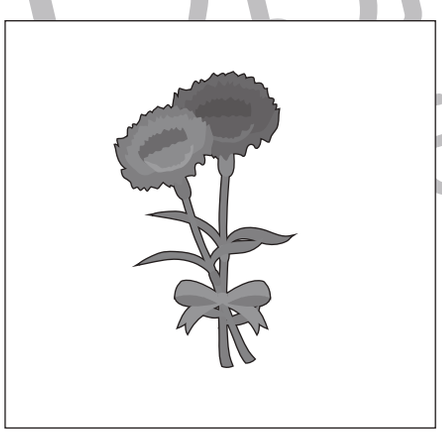

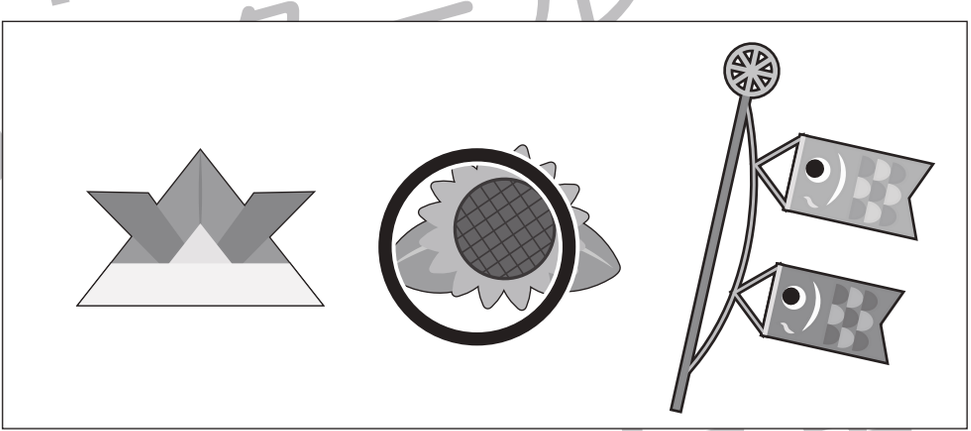

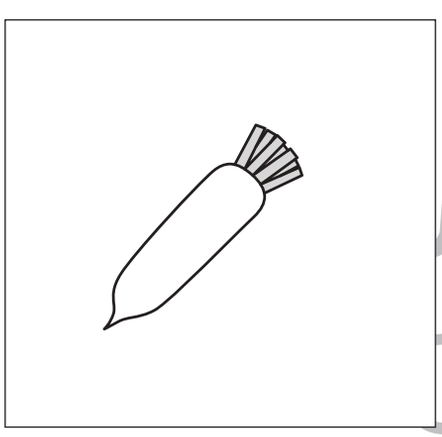

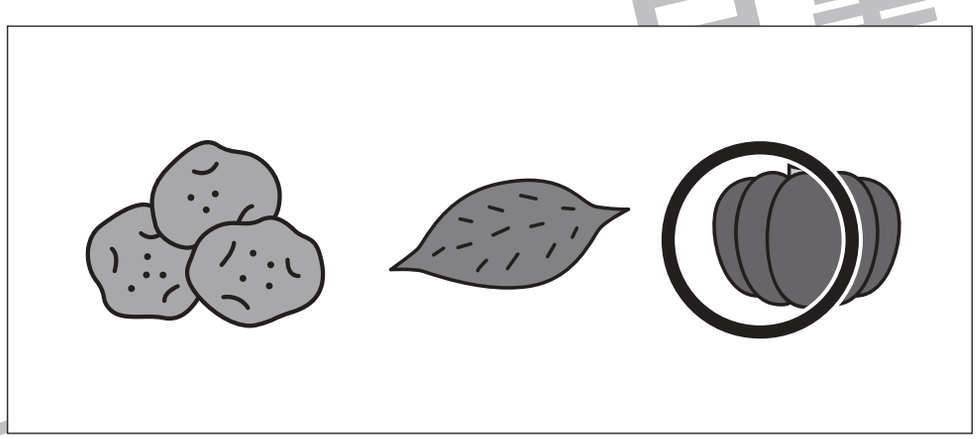

左の四角の中の絵と仲間でないものを、右の四角の中から見つけて〇をつけましょう。（理由も考えてみましょう。）

※１. このプリントは、しながわ・目黒こどもスクールのウェブサイトでダウンロードができます。無断複写・引用はご遠慮ください。
※２. このプリントを活用したオンライン授業のスケジュールは、しながわ・目黒こどもスクールのウェブサイトでご確認ください。

ICT 教育の小学校受験
しながわ・目黒こどもスクール
© こどもスクール ltd.

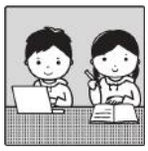

# おうちで、やろう。年中児版

Study at home. 小学校受験の家庭学習教材

## 図形：移動８

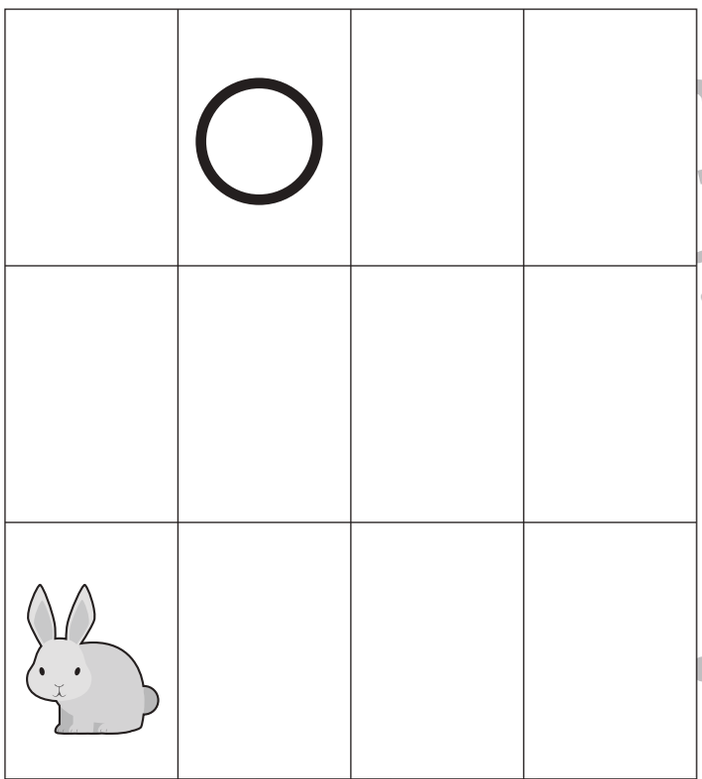

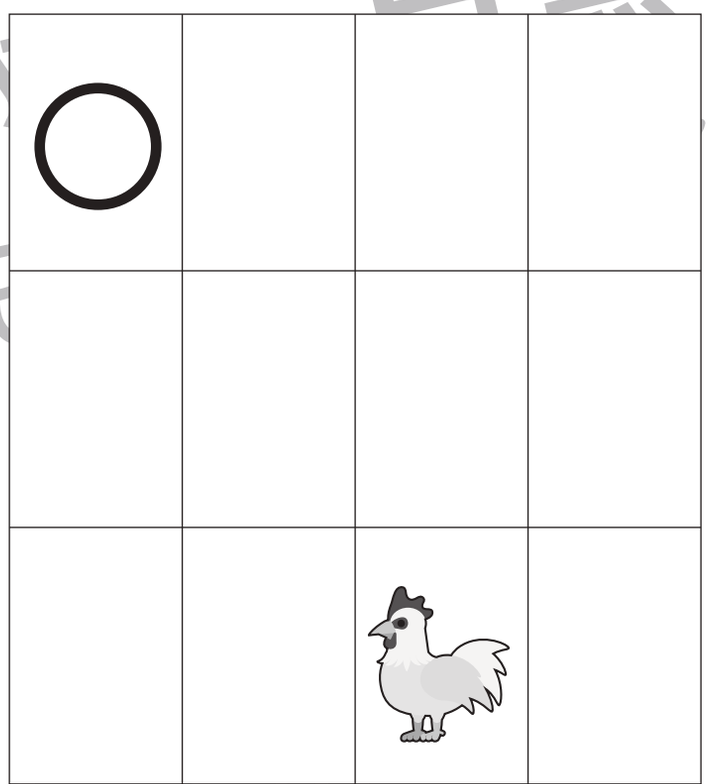

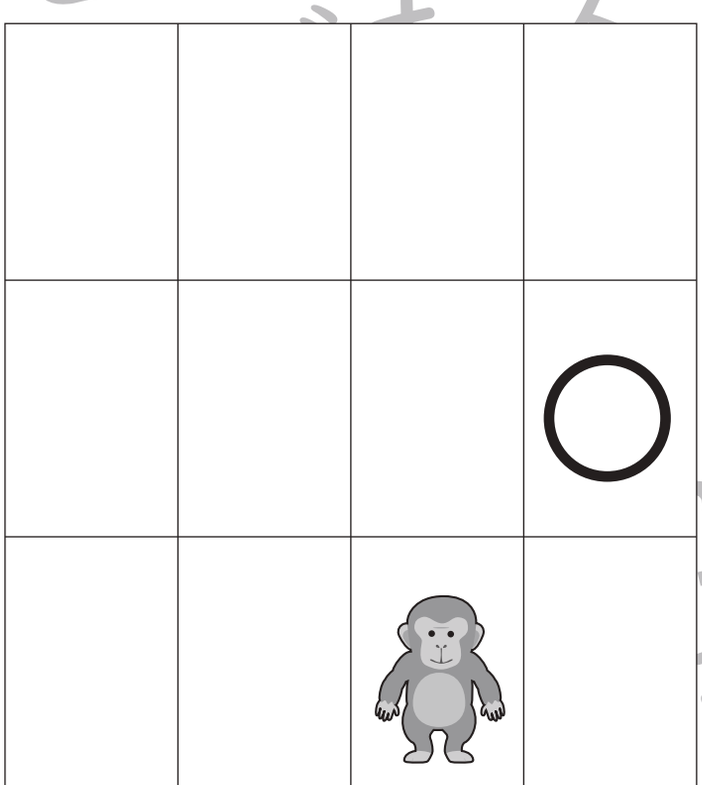

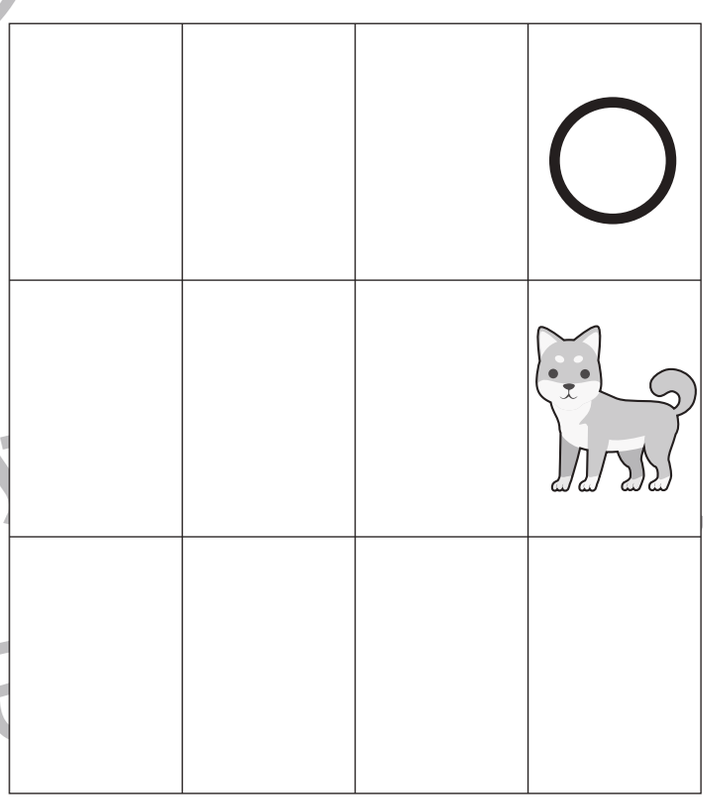

それぞれの動物がマス目を移動します。移動した場所に〇をつけましょう。
ウサギ：右に１つ、上に２つ
ニワトリ：上に２つ、左に２つ
サル：上に２つ、右に１つ、下に１つ
イヌ：左に２つ、上に１つ、右に２つ

しながわ・目黒こどもスクール

※1. このプリントは、しながわ・目黒こどもスクールのウェブサイトでダウンロードができます。無断複写・引用はご遠慮ください。
※2. このプリントを活用したオンライン授業のスケジュールは、しながわ・目黒こどもスクールのウェブサイトでご確認ください。

ICT 教育の小学校受験
しながわ・目黒こどもスクール
© こどもスクール ltd.

# 数量：違いの数１

左の四角の中の動物はそれぞれ隣にある数だけ果物を持っています。どちらがどれだけ多いのか考えて、多い数だけ右の四角に〇をかきます。

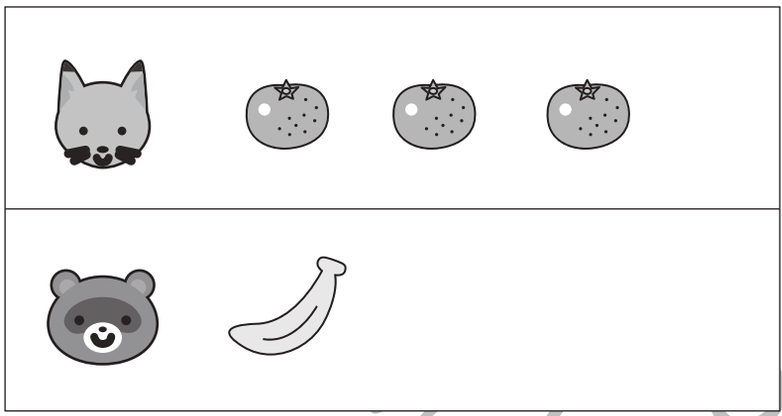

〇×２

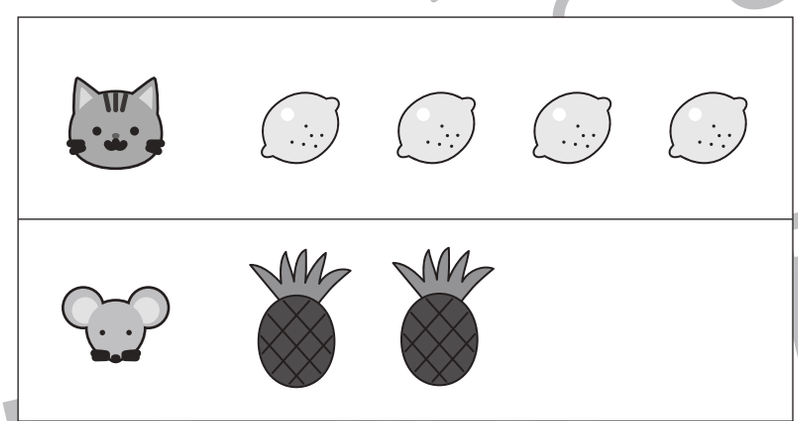

〇×２

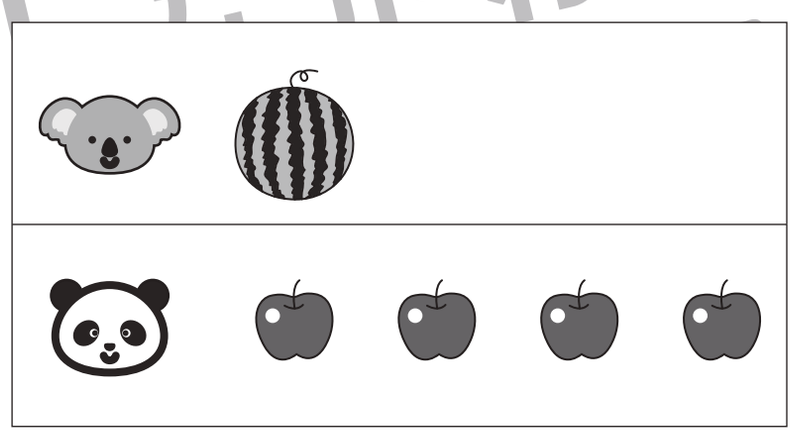

〇×３

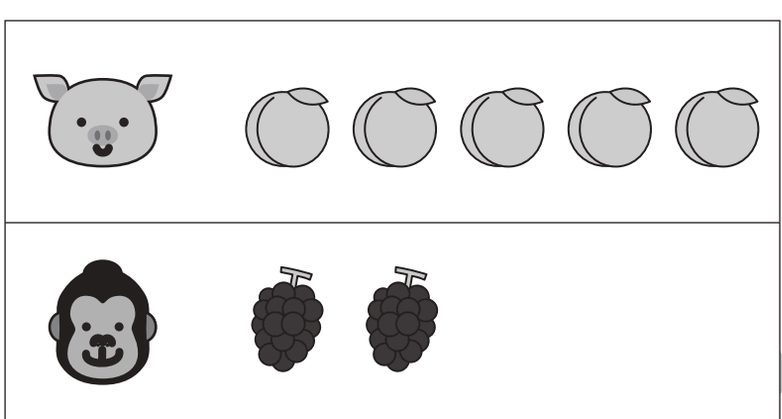

〇×３

※１. このプリントは、しながわ・目黒こどもスクールのウェブサイトでダウンロードができます。無断複写・引用はご遠慮ください。
※２. このプリントを活用したオンライン授業のスケジュールは、しながわ・目黒こどもスクールのウェブサイトでご確認ください。
ICT 教育の小学校受験 しながわ・目黒こどもスクール
© こどもスクール Ltd.

# 数量：計数 25

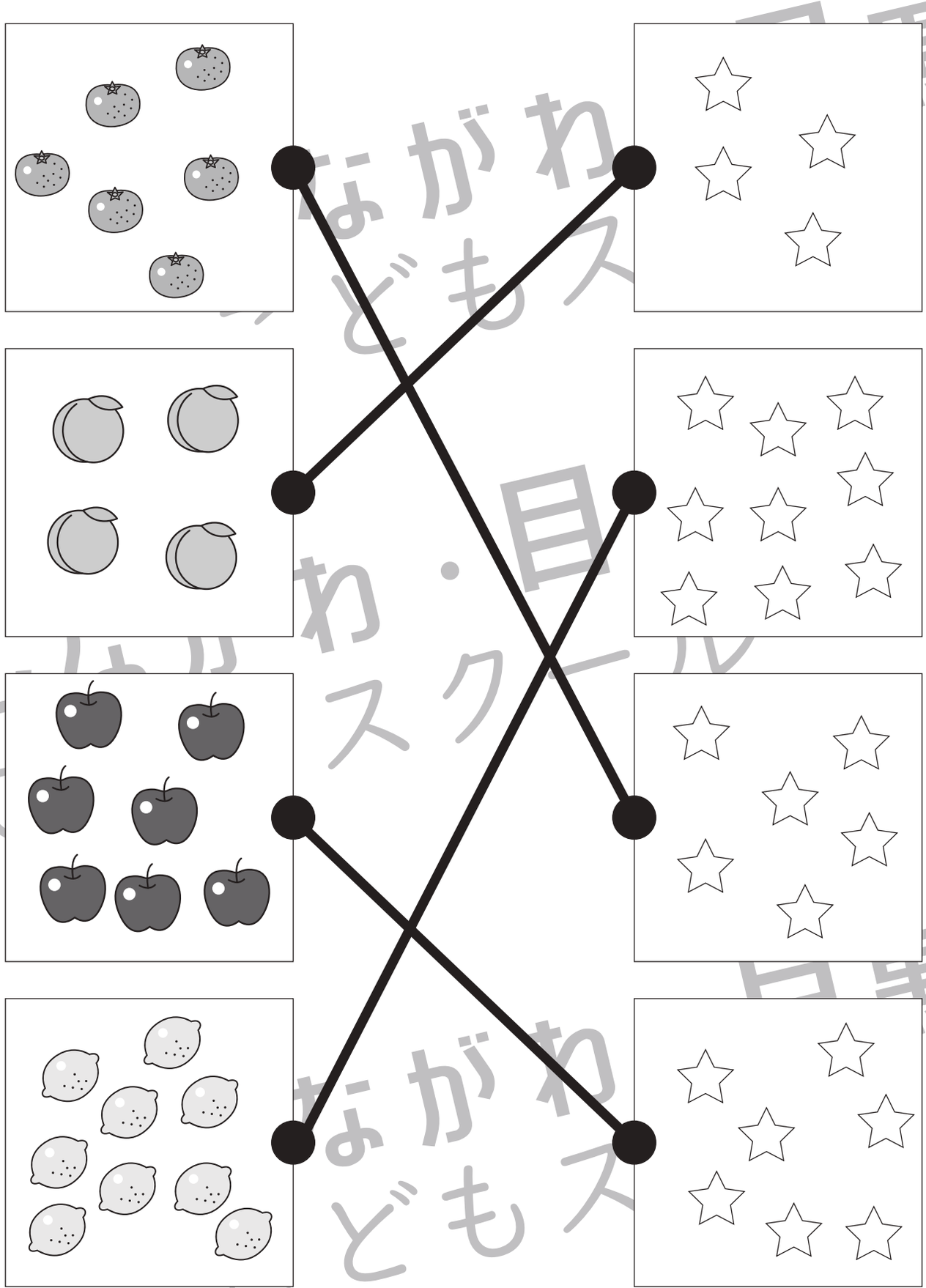

左の果物と右の☆の数が同じもの同士の点と点をつなぎましょう。

※1. このプリントは、しながわ・目黒こどもスクールのウェブサイトでダウンロードができます。無断複写・引用はご遠慮ください。
※2. このプリントを活用したオンライン授業のスケジュールは、しながわ・目黒こどもスクールのウェブサイトでご確認ください。
ICT 教育の小学校受験
しながわ・目黒こどもスクール
© こどもスクール ltd.

# 数量：計数 26

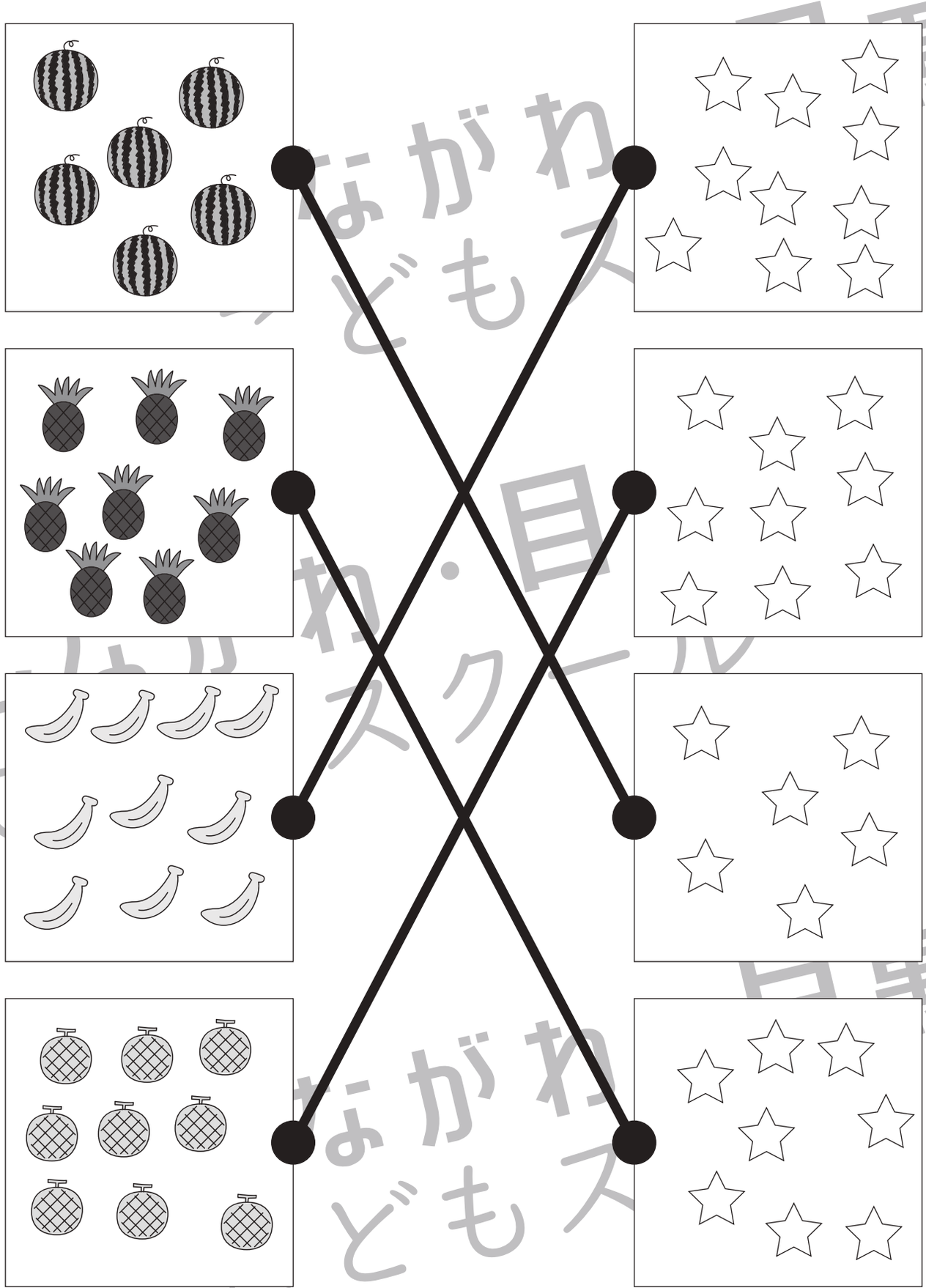

左の果物と右の☆の数が同じもの同士の点と点をつなぎましょう。

※1. このプリントは、しながわ・目黒こどもスクールのウェブサイトでダウンロードができます。無断複写・引用はご遠慮ください。
※2. このプリントを活用したオンライン授業のスケジュールは、しながわ・目黒こどもスクールのウェブサイトでご確認ください。
ICT 教育の小学校受験
しながわ・目黒こどもスクール
© こどもスクール ltd.