おうちで、やろう。年中児版

Study at home. 小学校受験の家庭学習教材

図形：回転１２

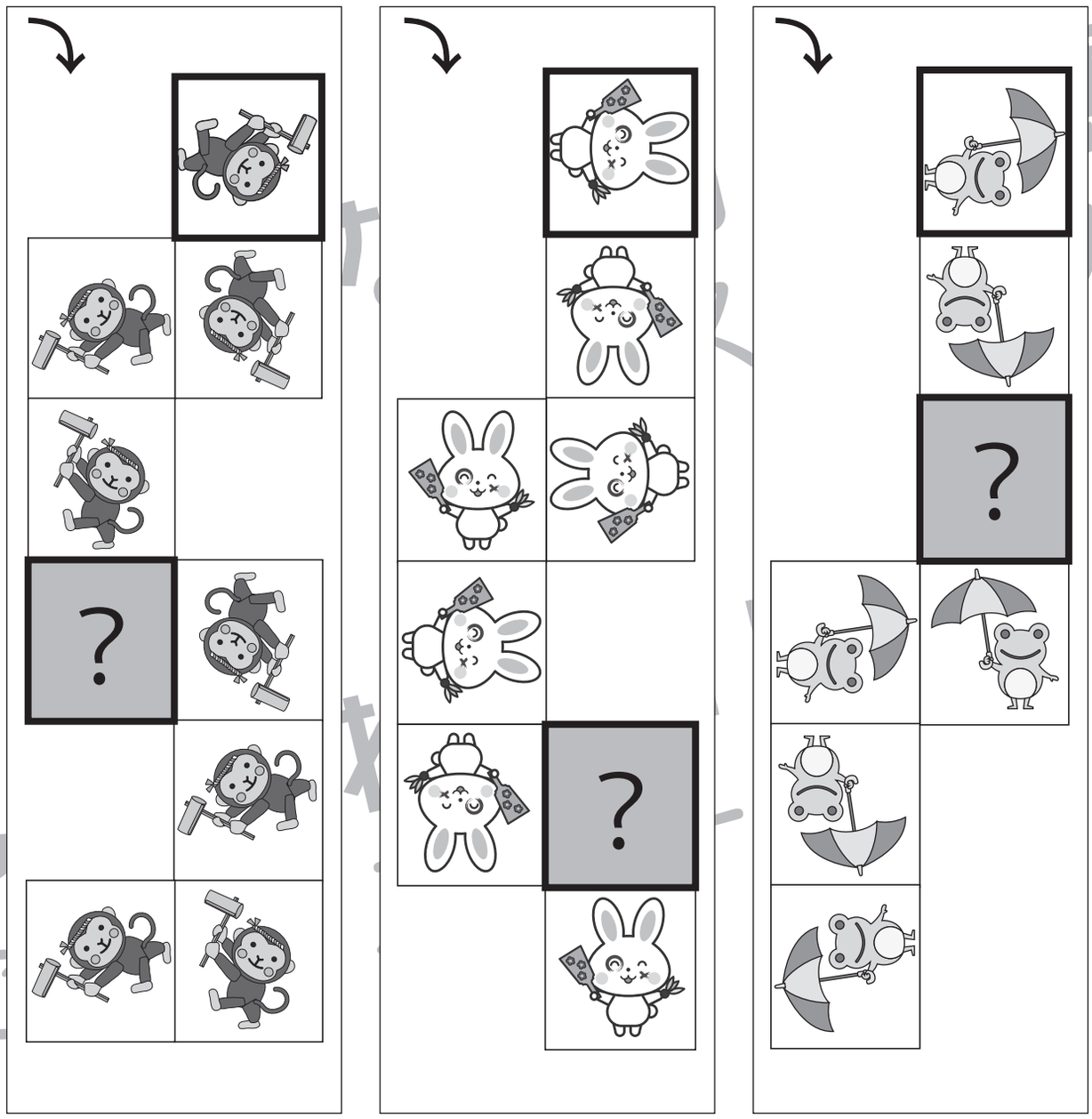

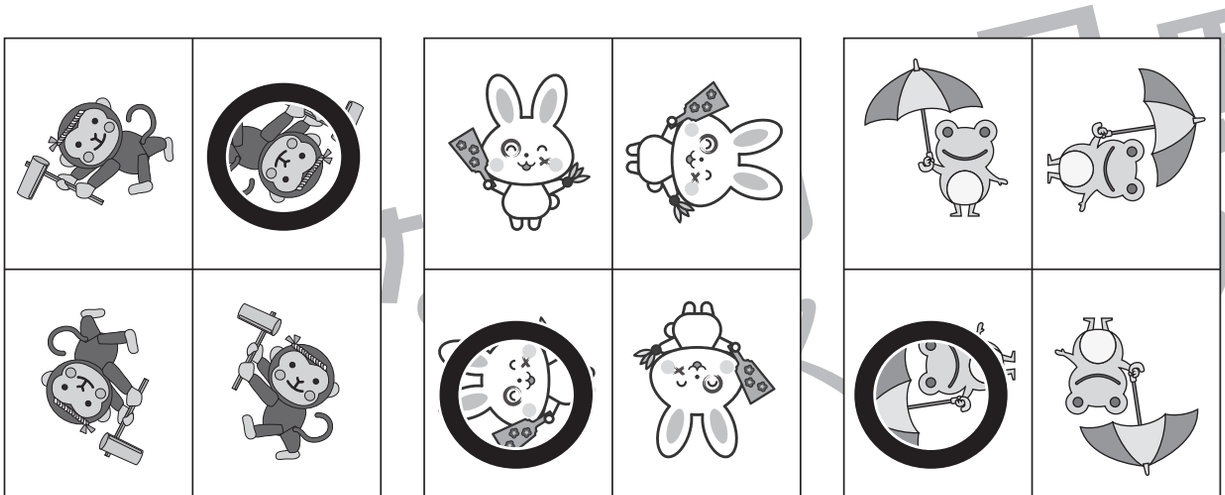

上の太い四角が矢印の方向に一回ずつ倒れたとき、？の四角の中の絵の見え方を考えて、下の四角の絵に〇をつけましょう。

※１. このプリントは、しながわ・目黒こどもスクールのウェブサイトでダウンロードができます。無断複写・引用はご遠慮ください。
※２. このプリントを活用したオンライン授業のスケジュールは、しながわ・目黒こどもスクールのウェブサイトでご確認ください。

ICT 教育の小学校受験
しながわ・目黒こどもスクール
© こどもスクール ltd.

おうちで、やろう。年中児版

Study at home. 小学校受験の家庭学習教材

図形：回転 13

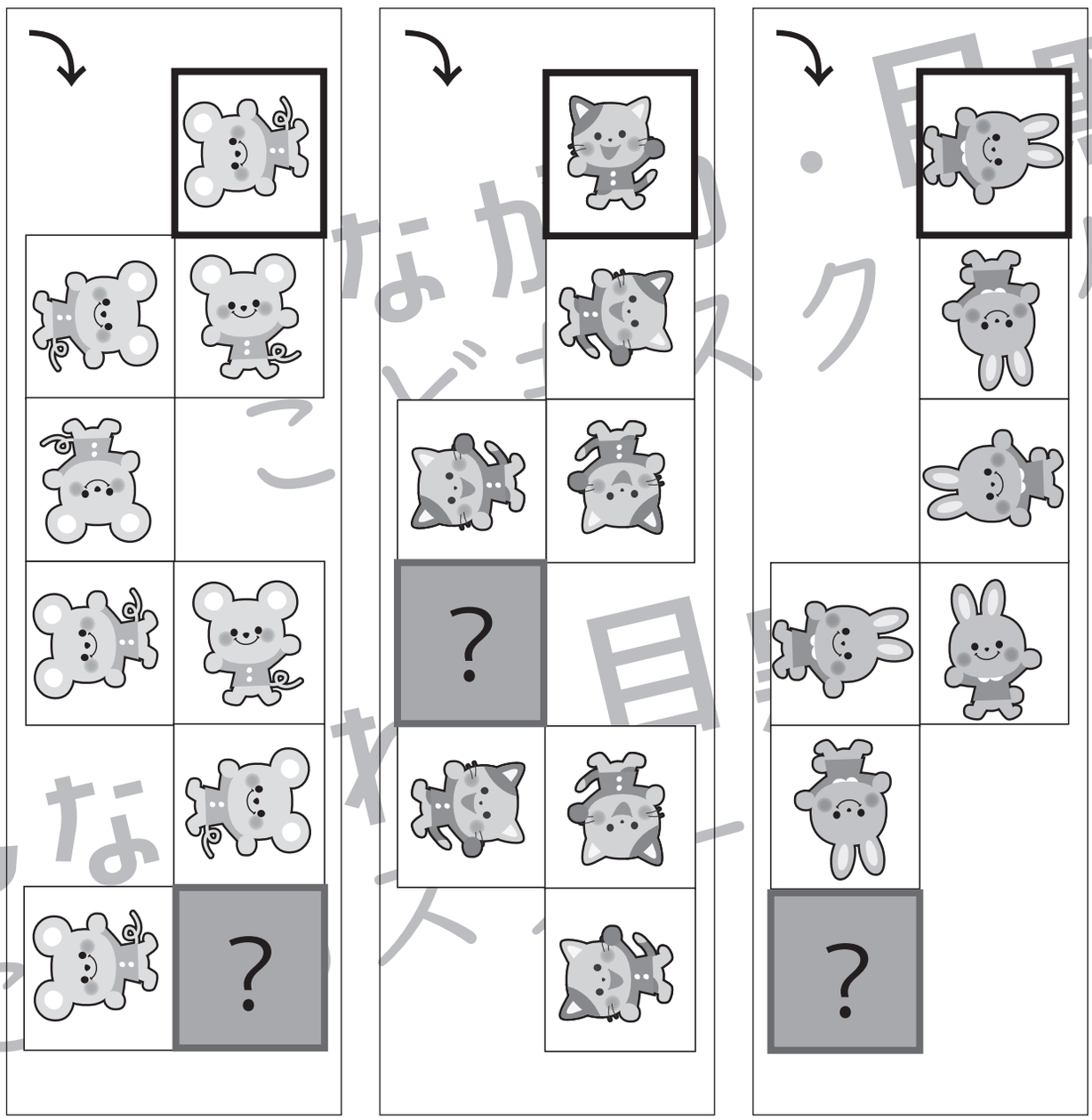

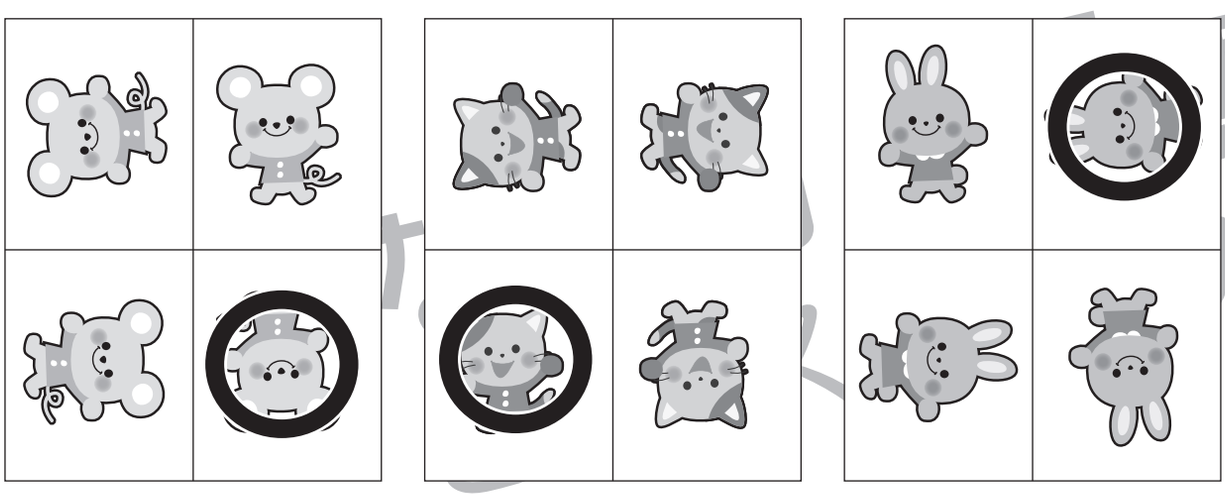

上の太い四角が矢印の方向に一回ずつ倒れたとき、？の四角の中の絵の見え方を考えて、下の四角の絵に○をつけましょう。

※1. このプリントは、しながわ・目黒こどもスクールのウェブサイトでダウンロードができます。無断複写・引用はご遠慮ください。
※2. このプリントを活用したオンライン授業のスケジュールは、しながわ・目黒こどもスクールのウェブサイトでご確認ください。

ICT 教育の小学校受験
しながわ・目黒こどもスクール
© こどもスクール ltd.

推理：ブラックボックス7

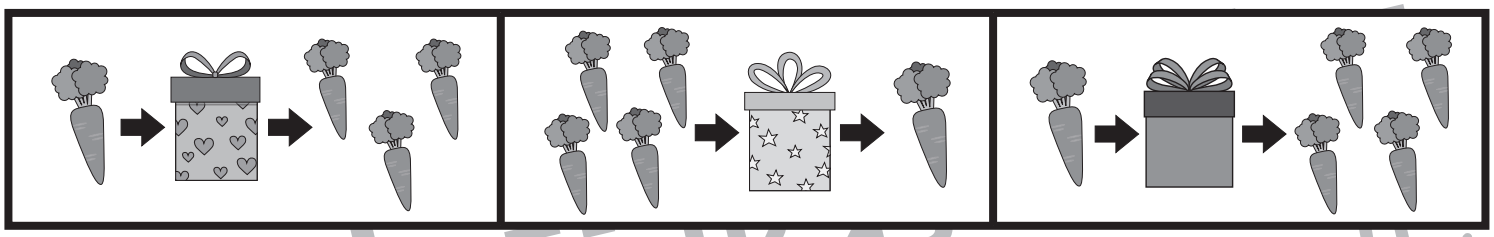

一番上の四角の中が約束です。それぞれの箱から出たとき、にんじんがいくつになるのかを考えて、その数だけ右の四角の中に〇をかきましょう。

①

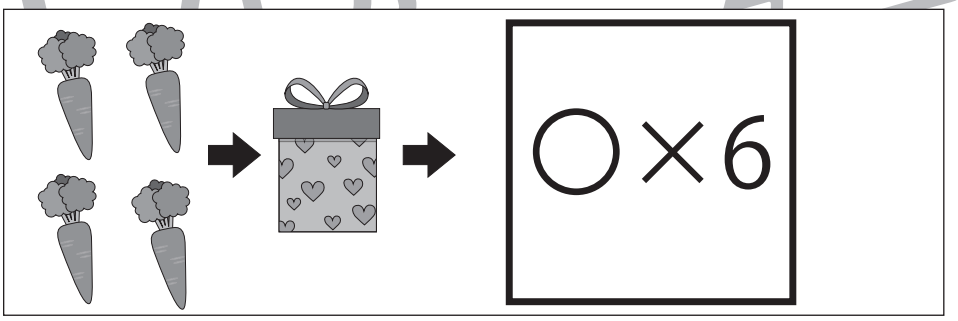

②

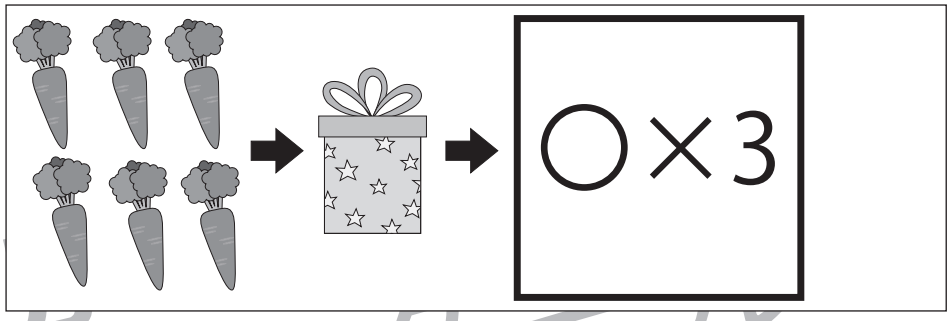

③

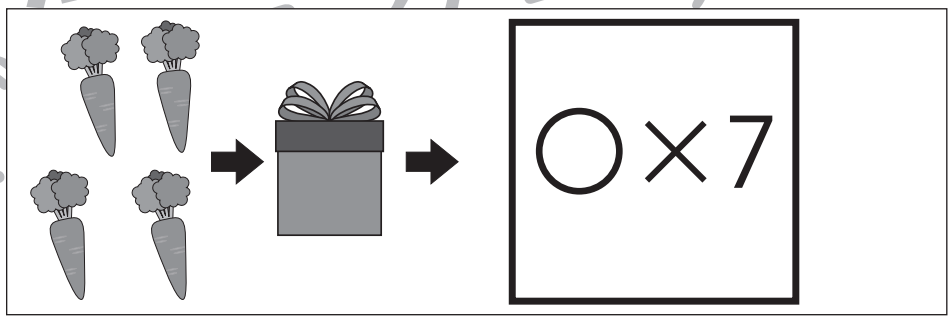

④

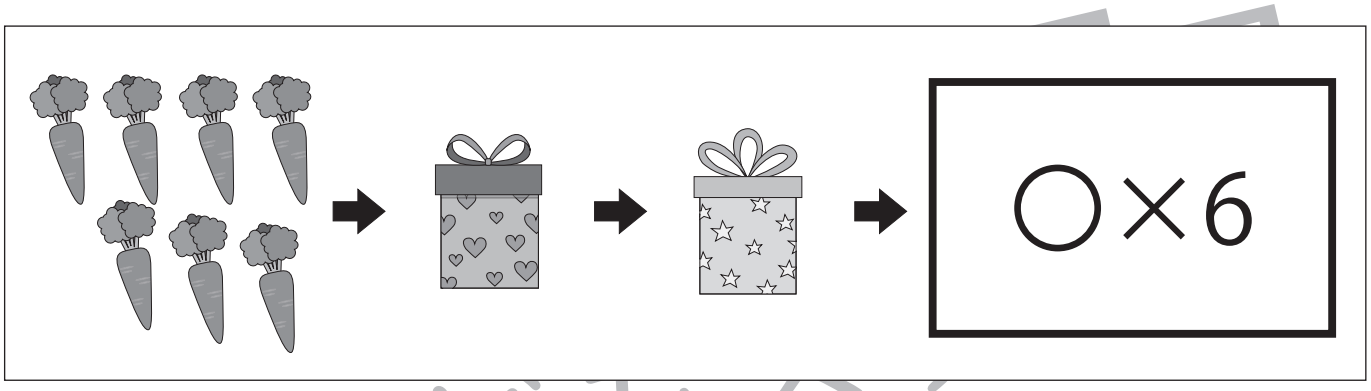

※1. このプリントは、しながわ・目黒こどもスクールのウェブサイトでダウンロードができます。無断複写・引用はご遠慮ください。
※2. このプリントを活用したオンライン授業のスケジュールは、しながわ・目黒こどもスクールのウェブサイトでご確認ください。
ICT 教育の小学校受験
しながわ・目黒こどもスクール
© こどもスクール Ltd.

おうちで、やろう。年中児版
Study at home. 小学校受験の家庭学習教材

推理：ブラックボックス8

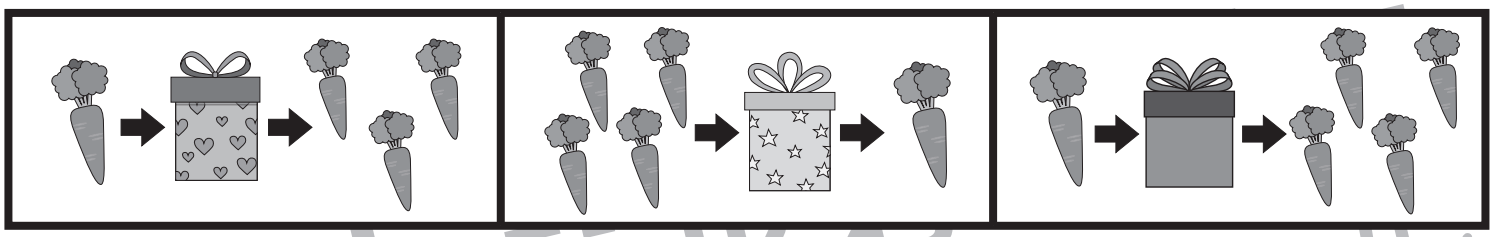

一番上の四角の中が約束です。それぞれの箱から出たとき、にんじんがいくつになるのかを考えて、その数だけ右の四角の中に〇をかきましょう。

①

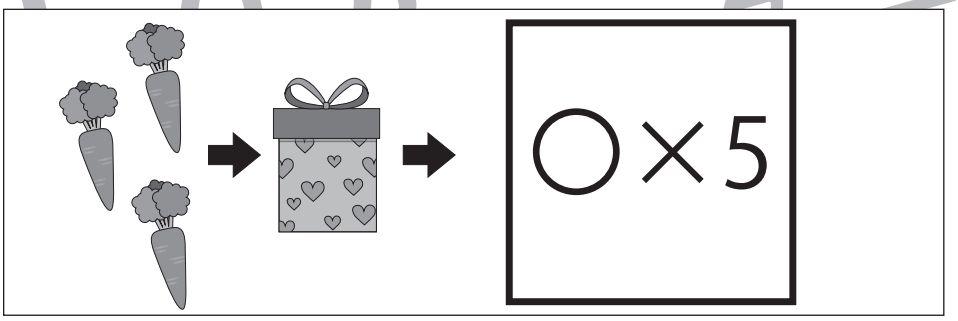

②

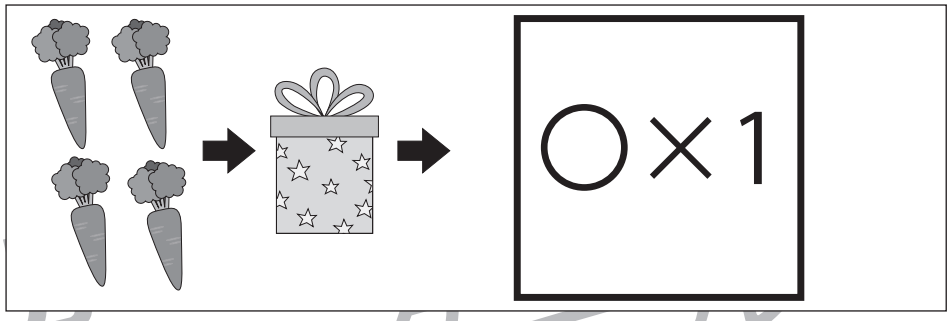

③

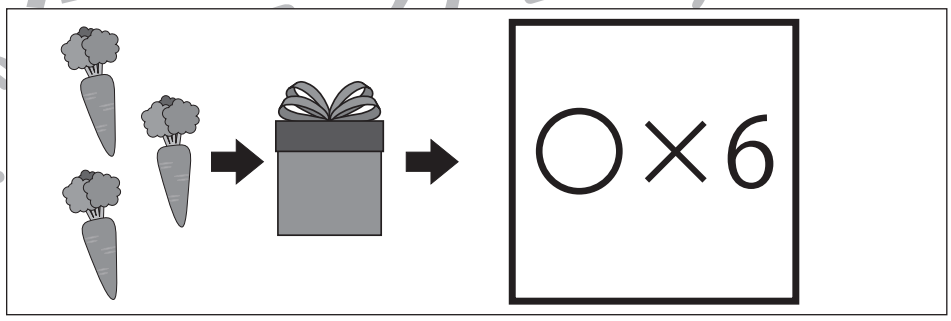

④

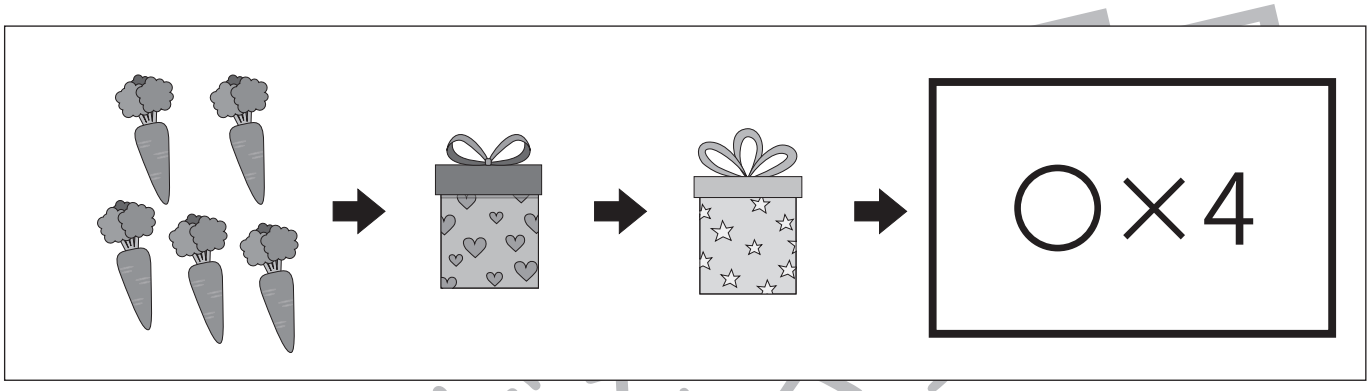

※1. このプリントは、しながわ・目黒こどもスクールのウェブサイトでダウンロードができます。無断複写・引用はご遠慮ください。
※2. このプリントを活用したオンライン授業のスケジュールは、しながわ・目黒こどもスクールのウェブサイトでご確認ください。

ICT 教育の小学校受験
しながわ・目黒こどもスクール
© こどもスクール Ltd.

数量：加減 13

左の積み木と右の積み木を見比べたとき、左の積み木から右の積み木はいくつ数が少なくなりましたか。
その数だけ、右の四角に〇をかきましょう。

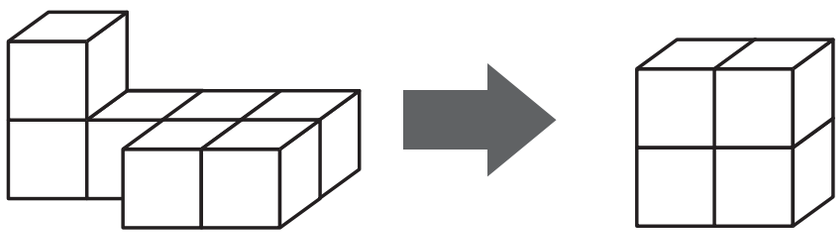

〇×3

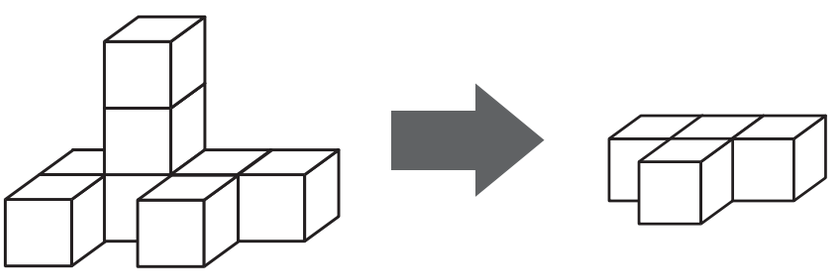

〇×4

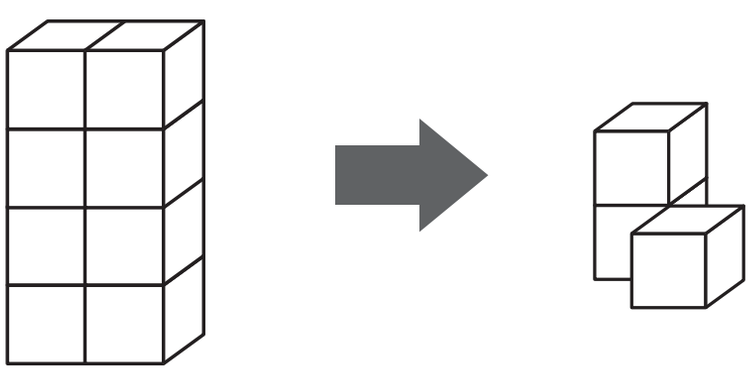

〇×5

※1. このプリントは、しながわ・目黒こどもスクールのウェブサイトでダウンロードができます。無断複写・引用はご遠慮ください。
※2. このプリントを活用したオンライン授業のスケジュールは、しながわ・目黒こどもスクールのウェブサイトでご確認ください。
ICT 教育の小学校受験
しながわ・目黒こどもスクール
© こどもスクール ltd.

数量：加減 14

左の積み木と右の積み木を見比べたとき、左の積み木から右の積み木はいくつ数が少なくなりましたか。
その数だけ、右の四角に〇をかきましょう。

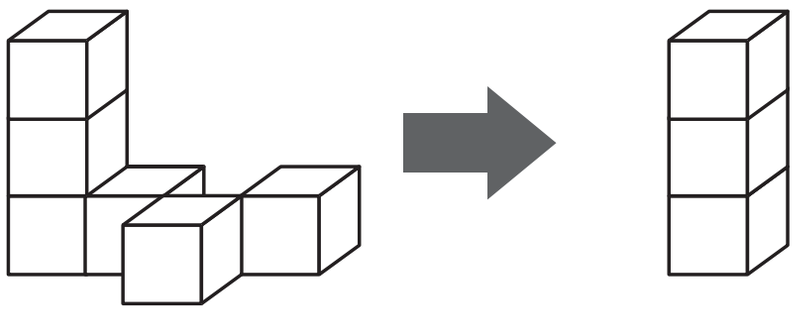

〇×3

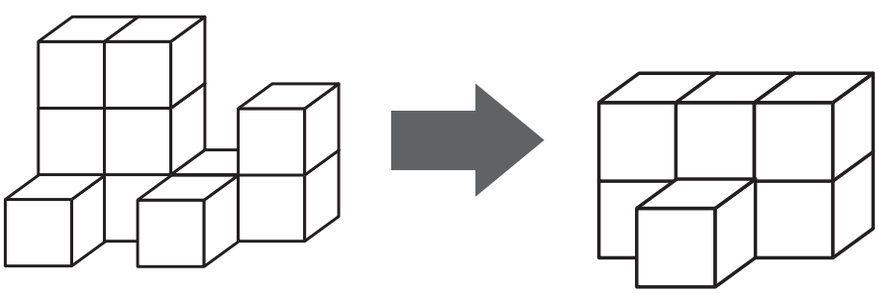

〇×4

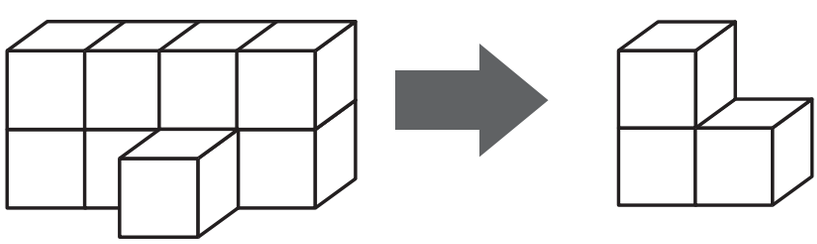

〇×6

※1. このプリントは、しながわ・目黒こどもスクールのウェブサイトでダウンロードができます。無断複写・引用はご遠慮ください。
※2. このプリントを活用したオンライン授業のスケジュールは、しながわ・目黒こどもスクールのウェブサイトでご確認ください。
ICT 教育の小学校受験
しながわ・目黒こどもスクール
© こどもスクール Ltd.

まちがいさがし27

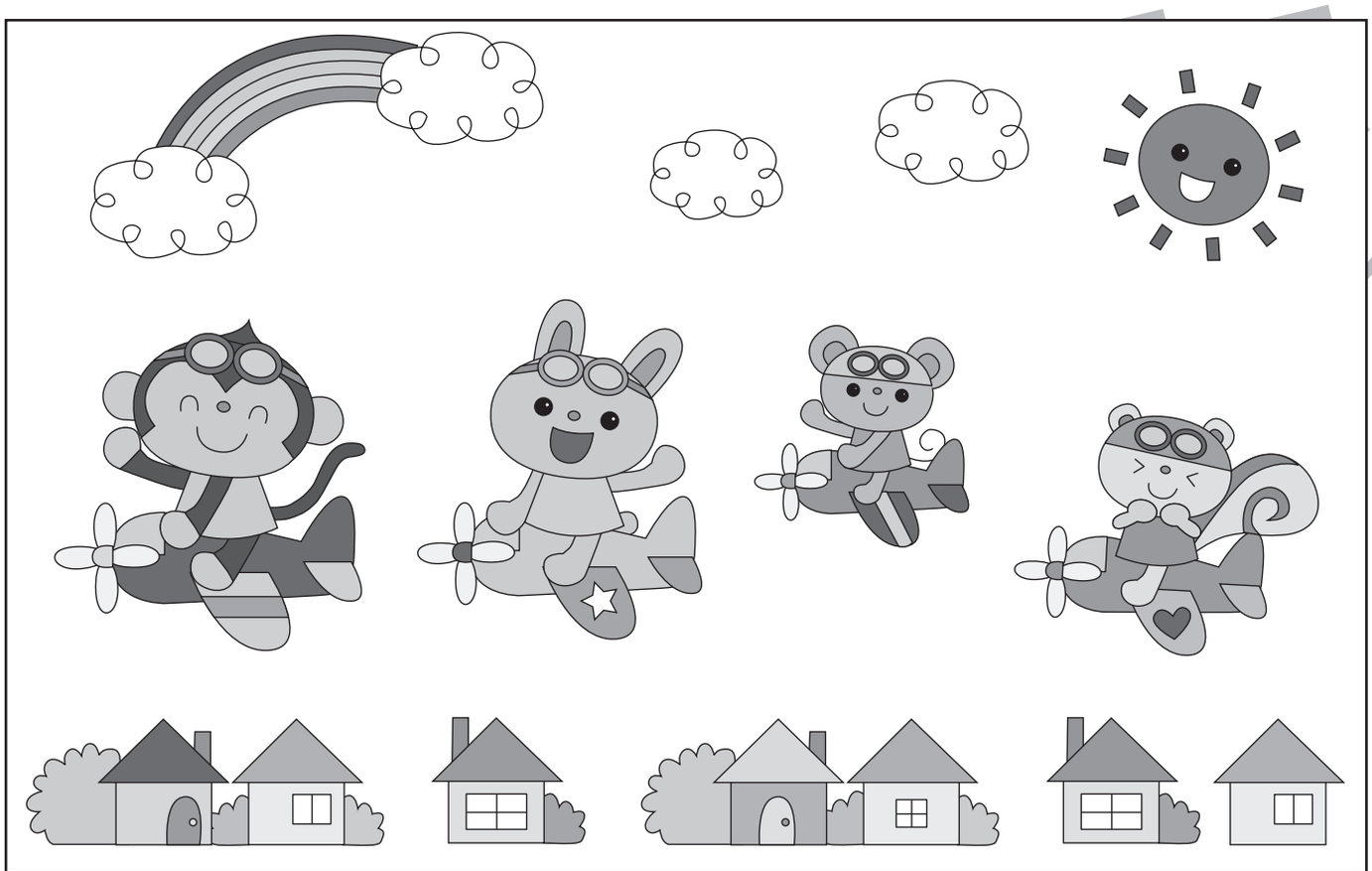

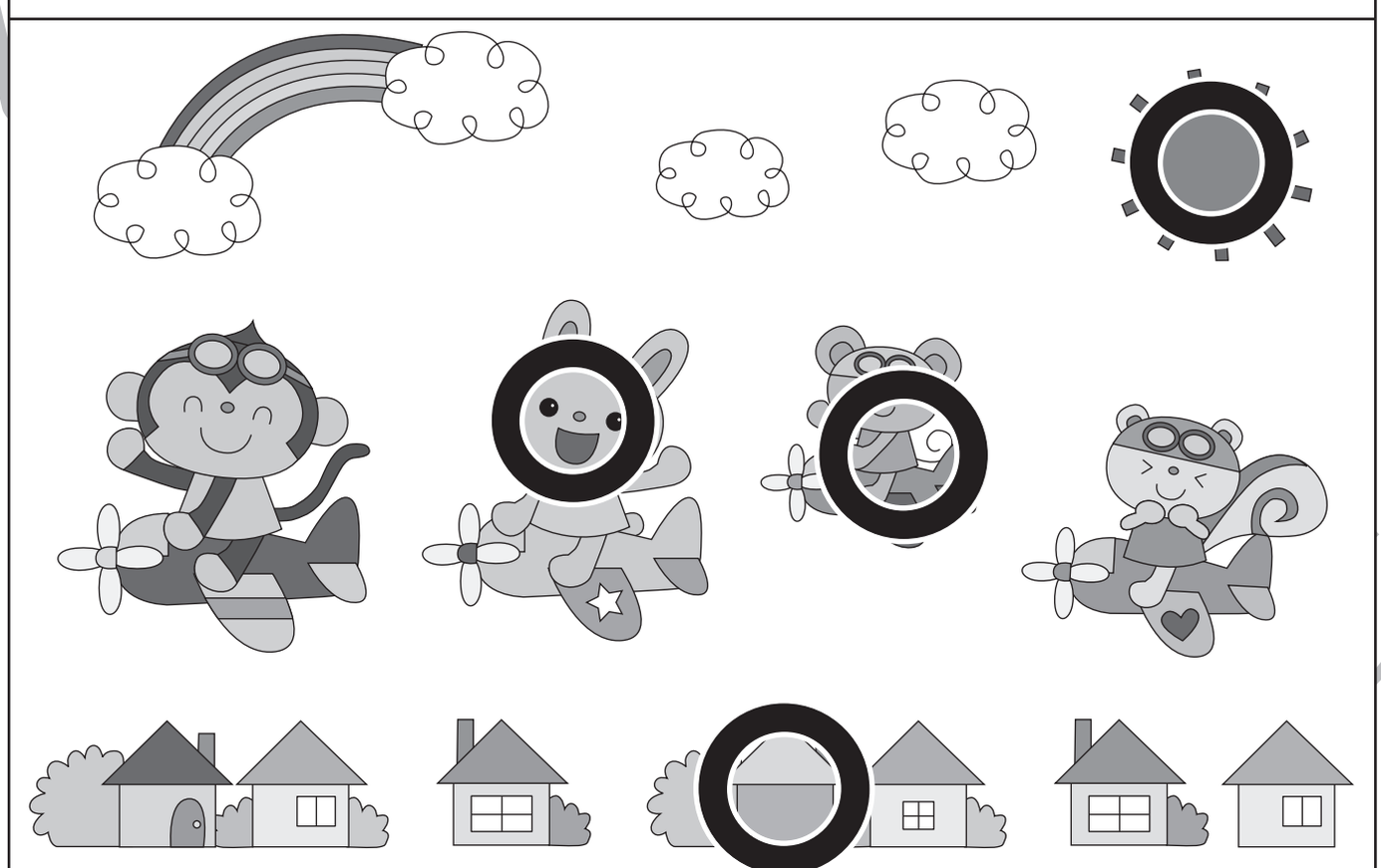

上下の絵を見比べて、変わっているところを４つ探します。見つけたら、下の絵の変わっている部分に〇をつけましょう。

ICT 教育の小学校受験
しながわ・目黒
こどもスクール
© こどもスクール ltd.