おうちで、やろう。
Study at home. 小学校受験の家庭学習教材

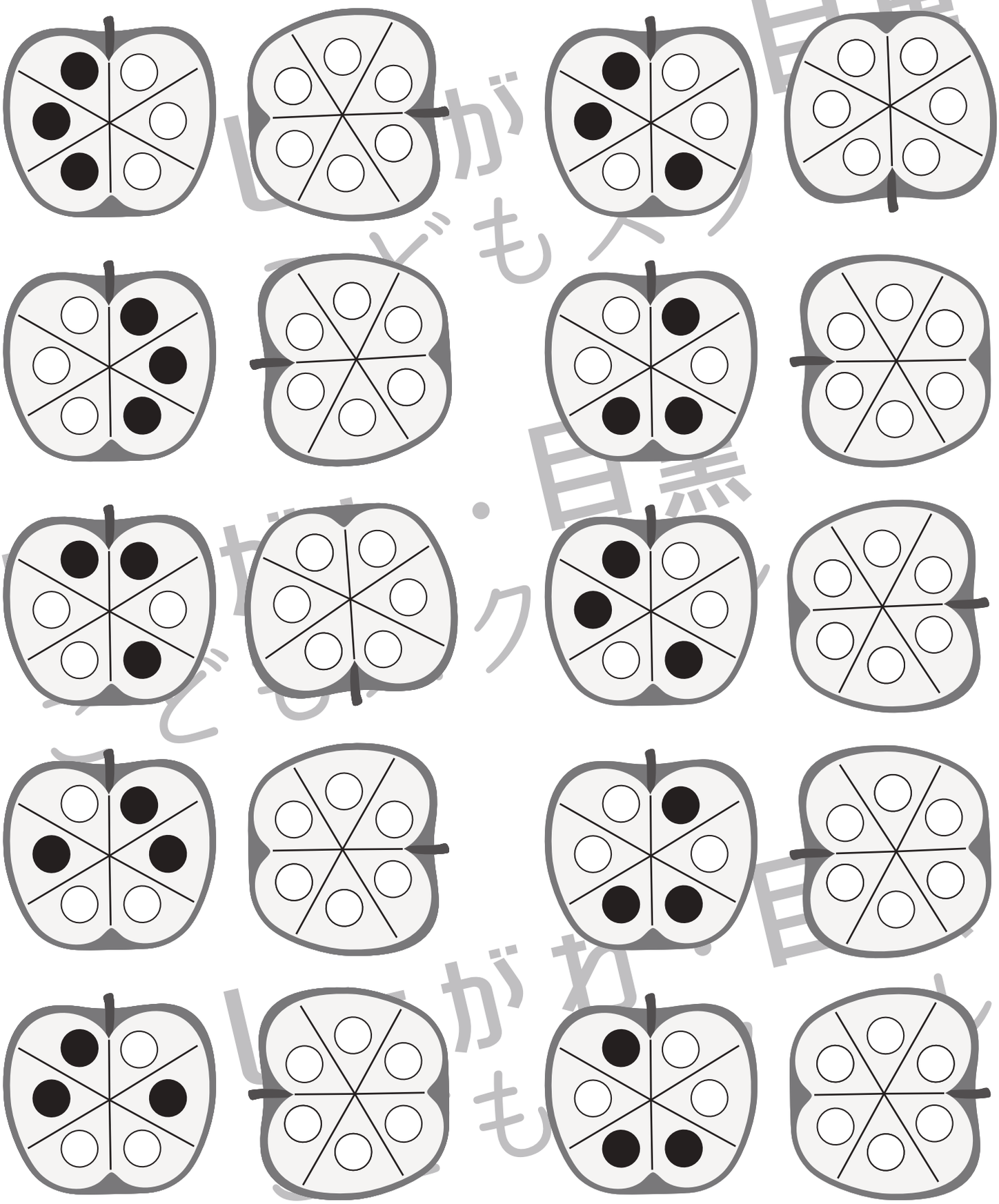

図形：回転 63

左のりんごを右の向きに回したときの見え方を考えて、○を塗ります。

しながわ・目黒こどもスクール

※1. このプリントは、しながわ・目黒こどもスクールのウェブサイトでダウンロードができます。無断複写・引用はご遠慮ください。
※2. このプリントを活用したオンライン授業のスケジュールは、しながわ・目黒こどもスクールのウェブサイトでご確認ください。

ICT 教育の小学校受験
しながわ・目黒こどもスクール
© こどもスクール ltd.

おうちで、やろう。
Study at home. 小学校受験の家庭学習教材

図形：回転 64

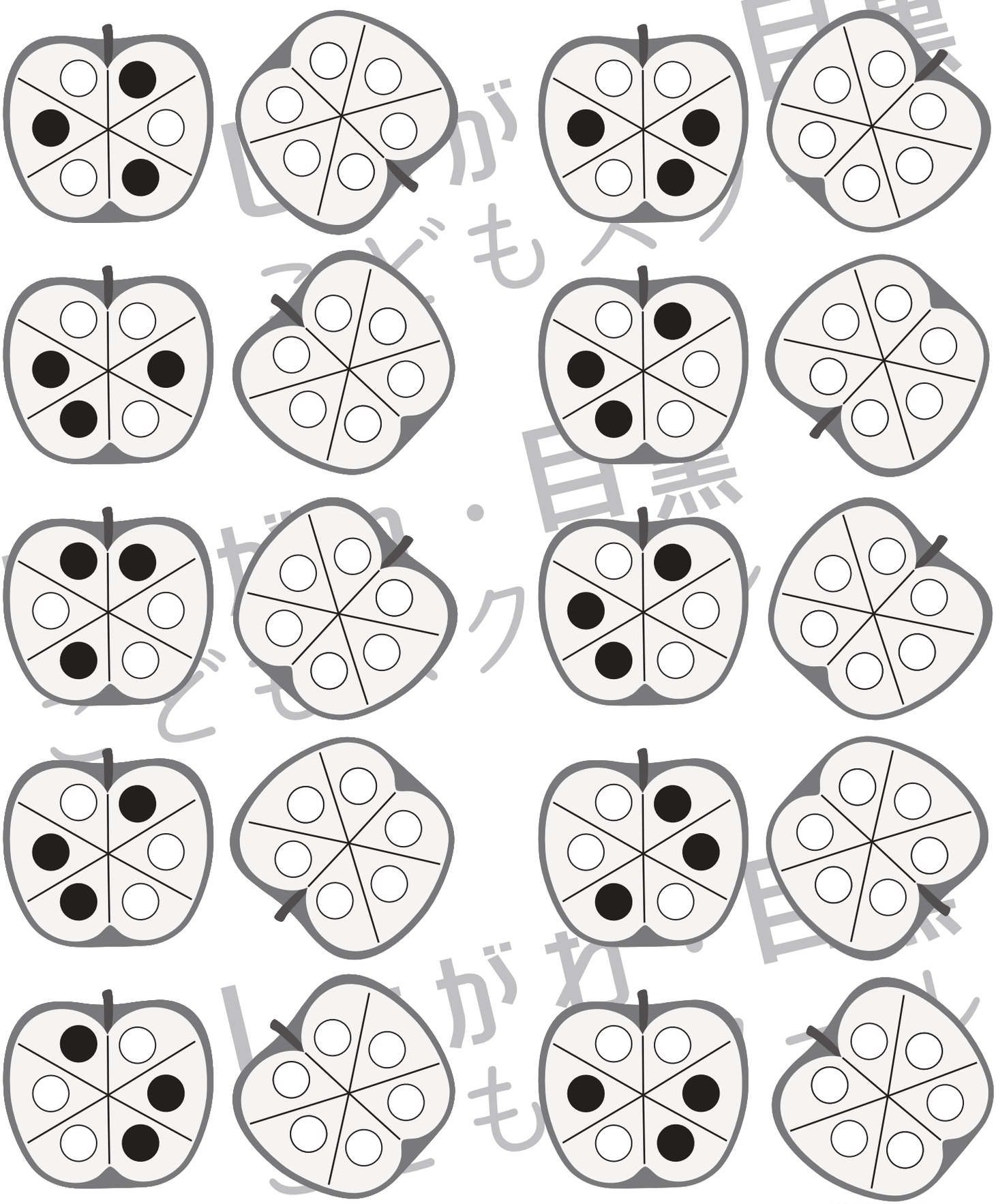

左のりんごを右の向きに回したときの見え方を考えて、○を塗ります。

しながわ・目黒こどもスクール

※1. このプリントは、しながわ・目黒こどもスクールのウェブサイトでダウンロードができます。無断複写・引用はご遠慮ください。
※2. このプリントを活用したオンライン授業のスケジュールは、しながわ・目黒こどもスクールのウェブサイトでご確認ください。

ICT 教育の小学校受験
しながわ・目黒こどもスクール
© こどもスクール ltd.

図形：回転 65

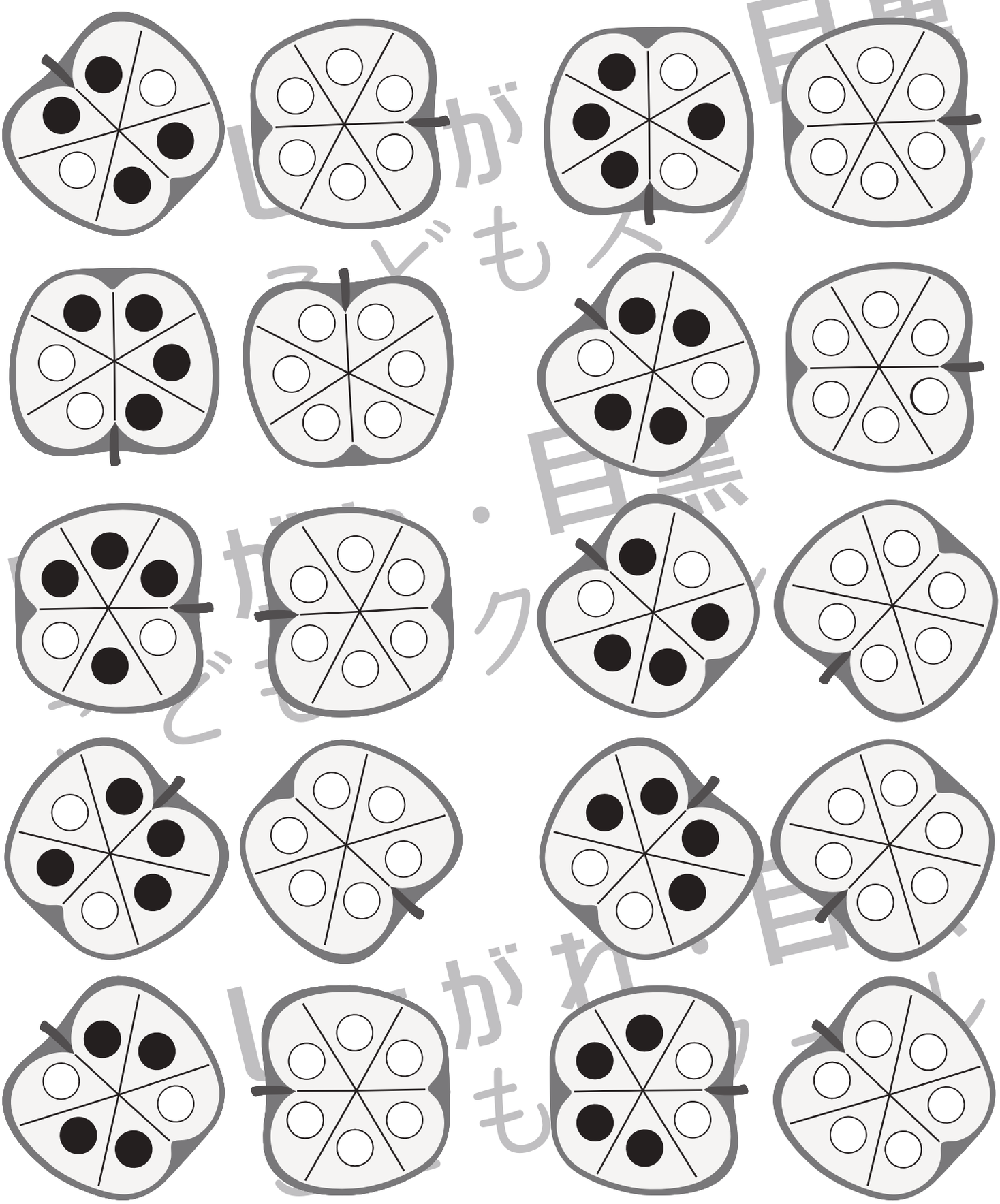

左のりんごを右の向きに回したときの見え方を考えて、○を塗ります。

しながわ・目黒こどもスクール

※1. このプリントは、しながわ・目黒こどもスクールのウェブサイトでダウンロードができます。無断複写・引用はご遠慮ください。
※2. このプリントを活用したオンライン授業のスケジュールは、しながわ・目黒こどもスクールのウェブサイトでご確認ください。

数量：計数 51

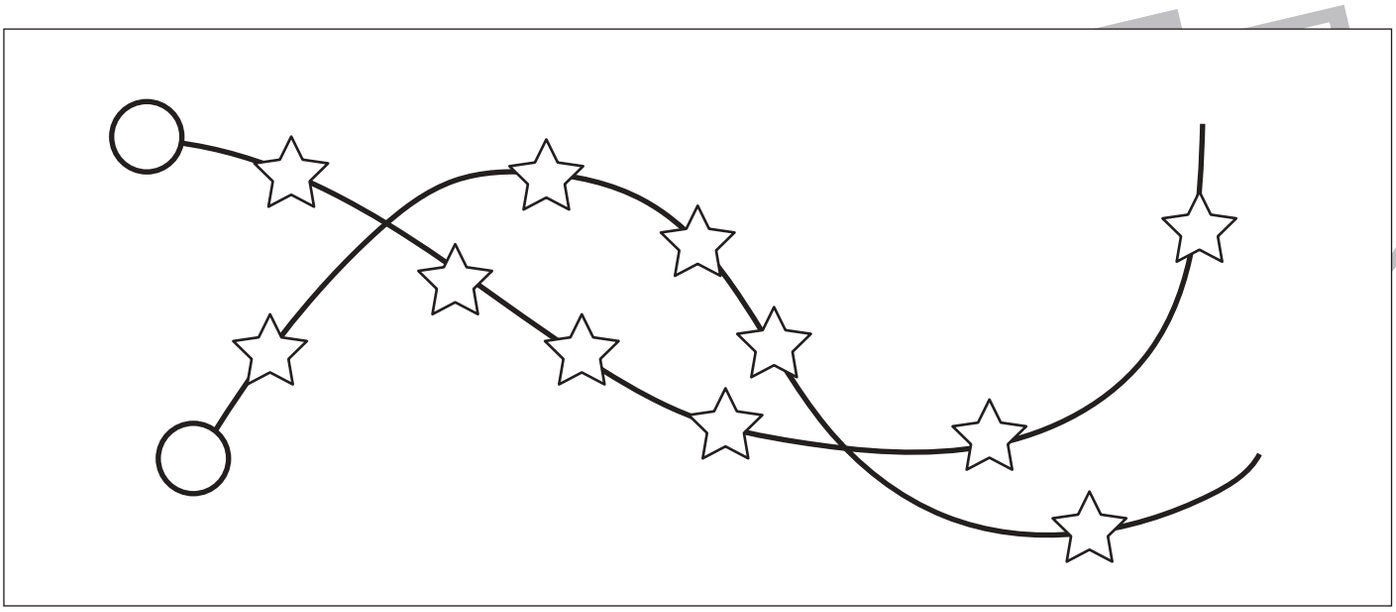

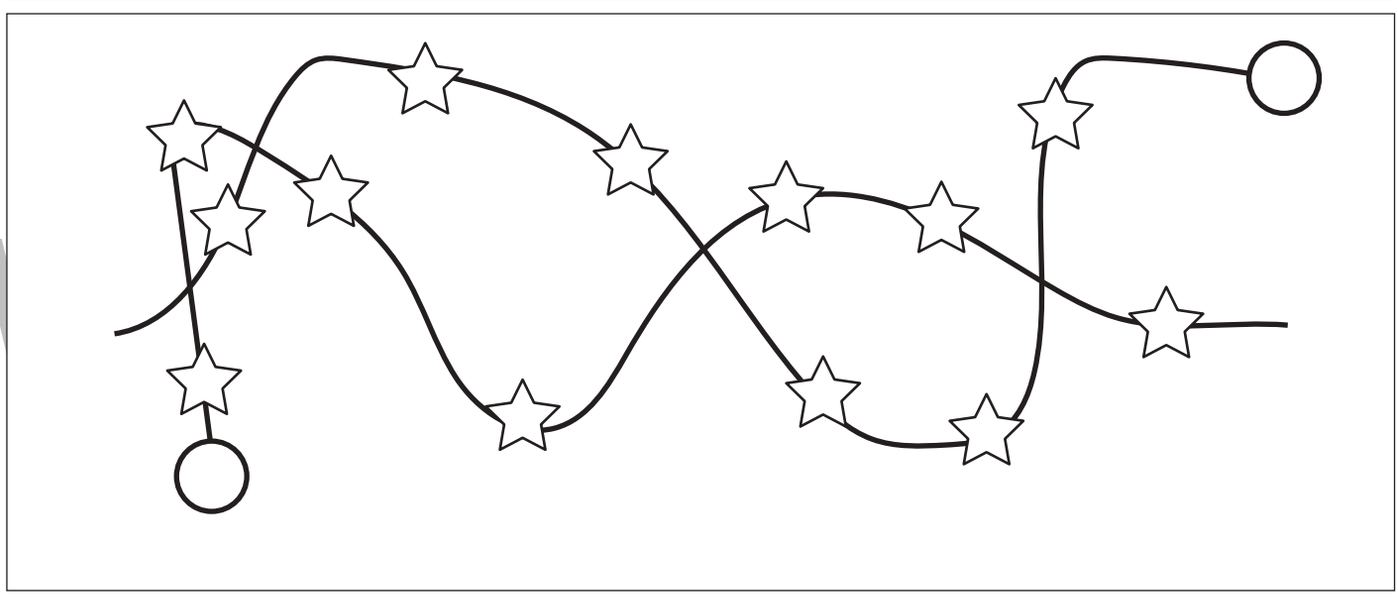

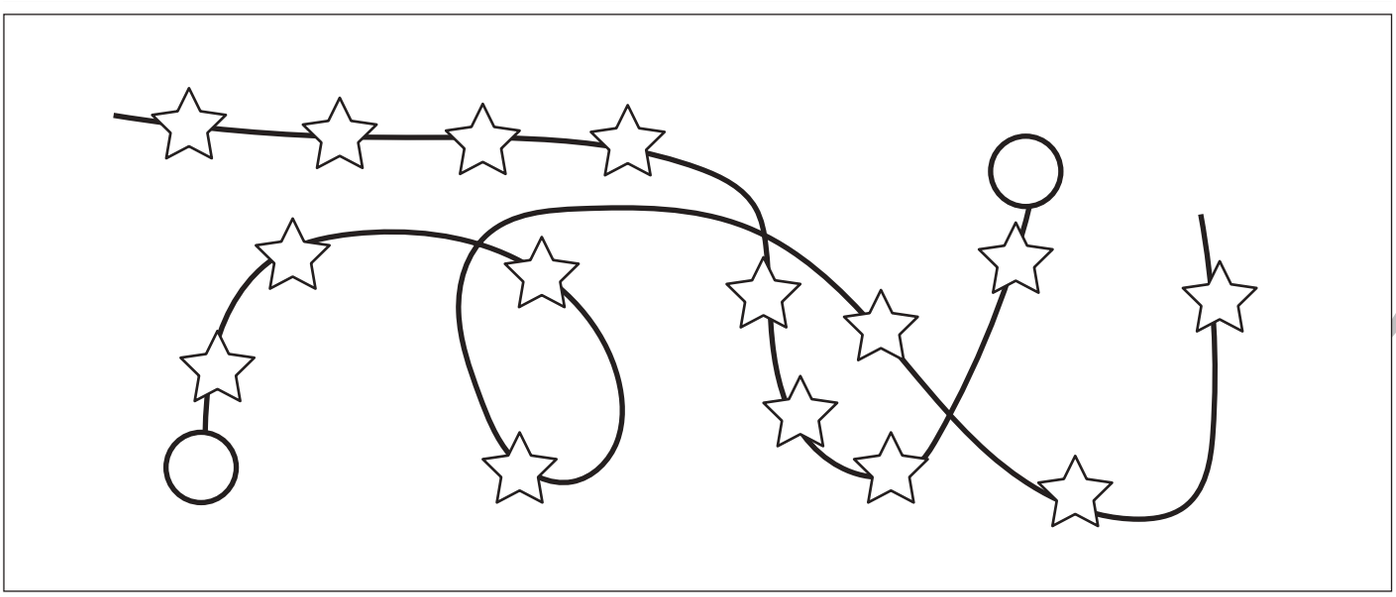

紐に星のビーズを通しました。通した星のビーズが一番多い紐を見つけて紐の先の丸を塗ります。

※1. このプリントは、しながわ・目黒こどもスクールのウェブサイトでダウンロードができます。無断複写・引用はご遠慮ください。
※2. このプリントを活用したオンライン授業のスケジュールは、しながわ・目黒こどもスクールのウェブサイトでご確認ください。
ICT 教育の小学校受験
しながわ・目黒こどもスクール
© こどもスクール ltd.

数量：計数 52

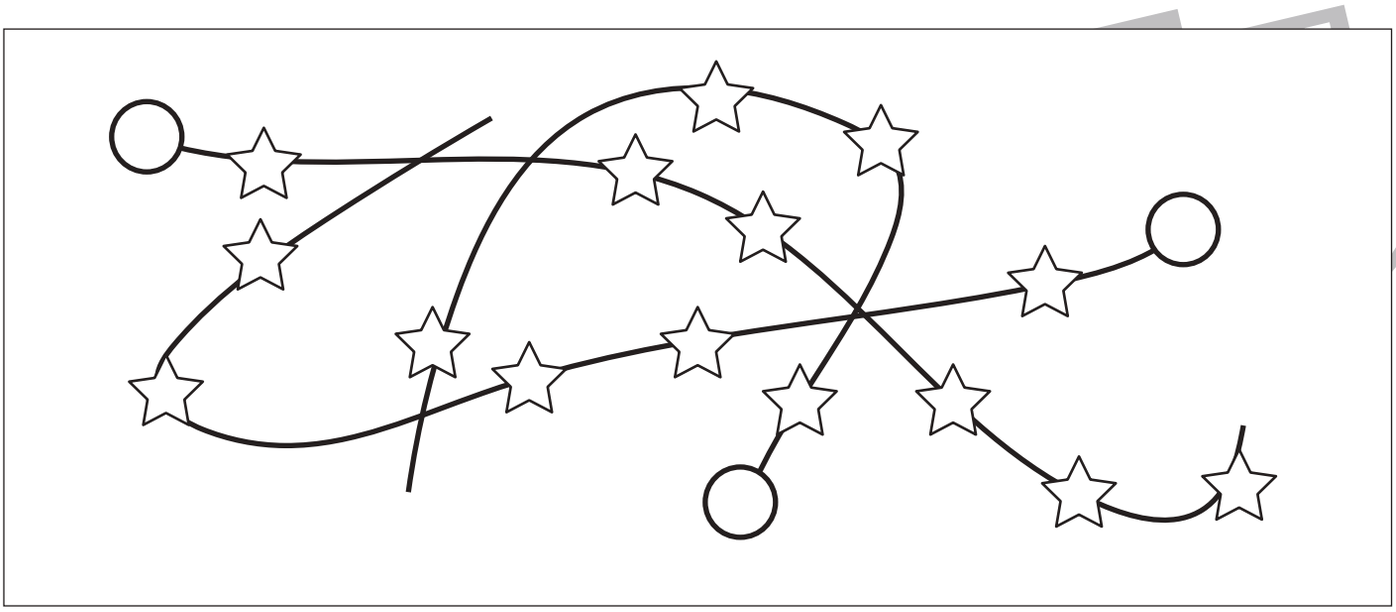

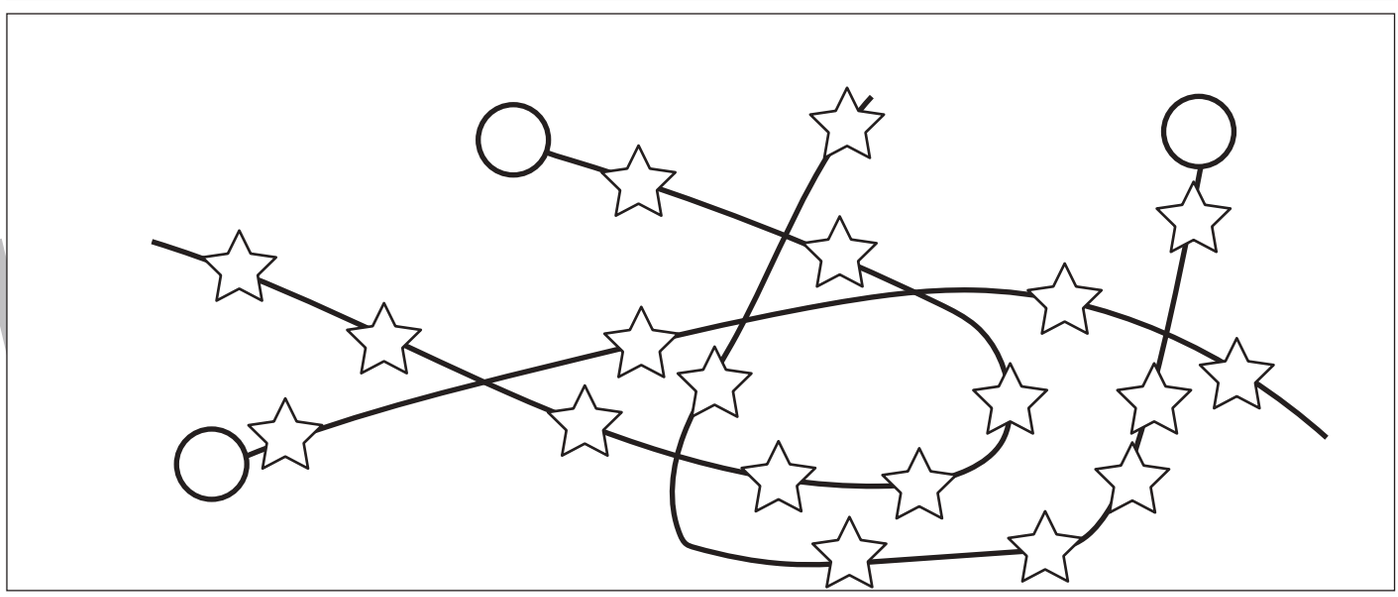

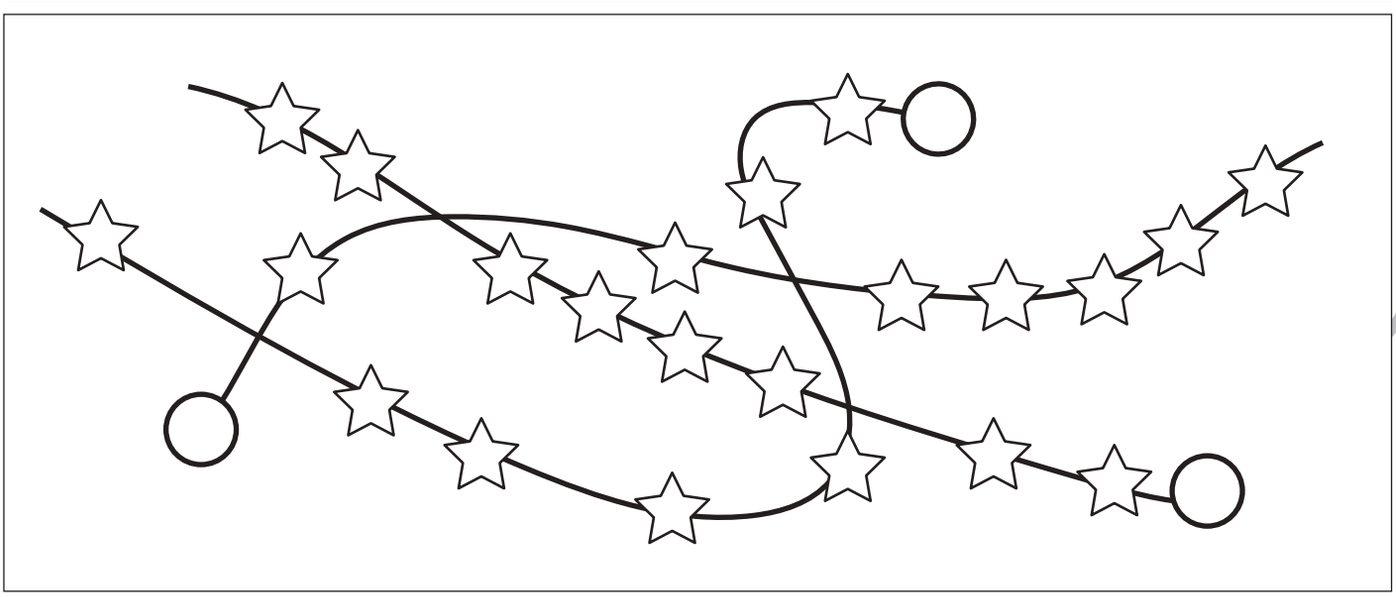

紐に星のビーズを通しました。通した星のビーズが一番多い紐を見つけて紐の先の丸を塗ります。

※1. このプリントは、しながわ・目黒こどもスクールのウェブサイトでダウンロードができます。無断複写・引用はご遠慮ください。
※2. このプリントを活用したオンライン授業のスケジュールは、しながわ・目黒こどもスクールのウェブサイトでご確認ください。
ICT 教育の小学校受験
しながわ・目黒こどもスクール
© こどもスクール ltd.

数量：計数 53

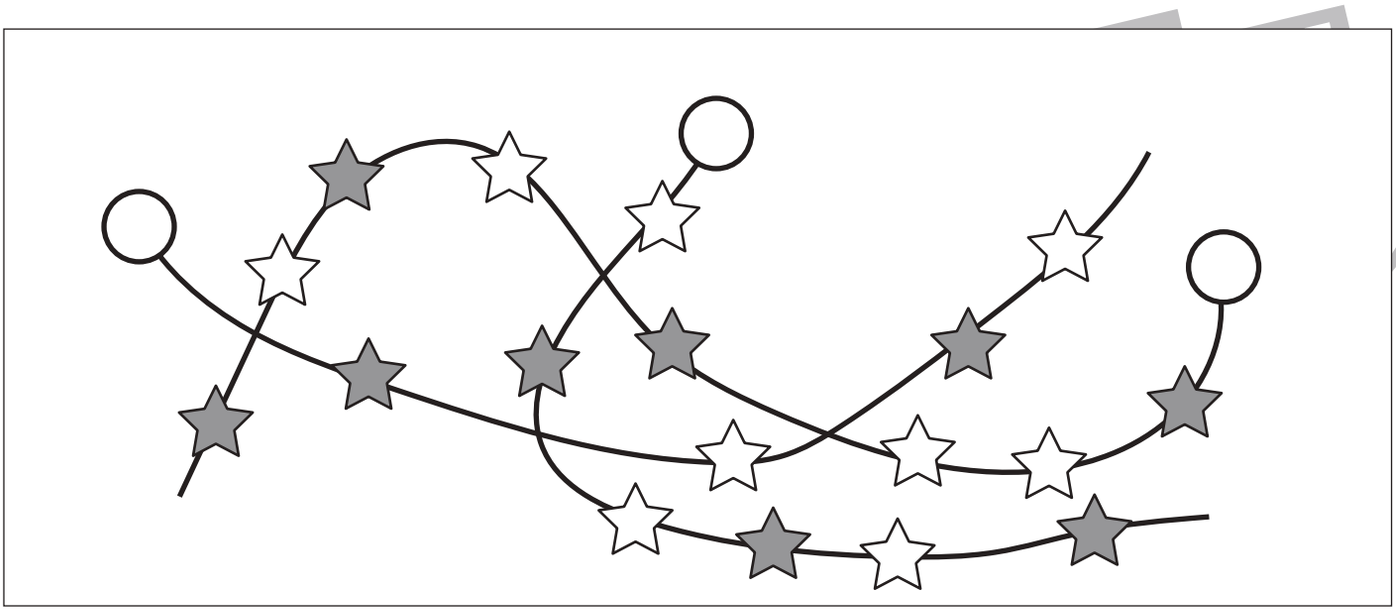

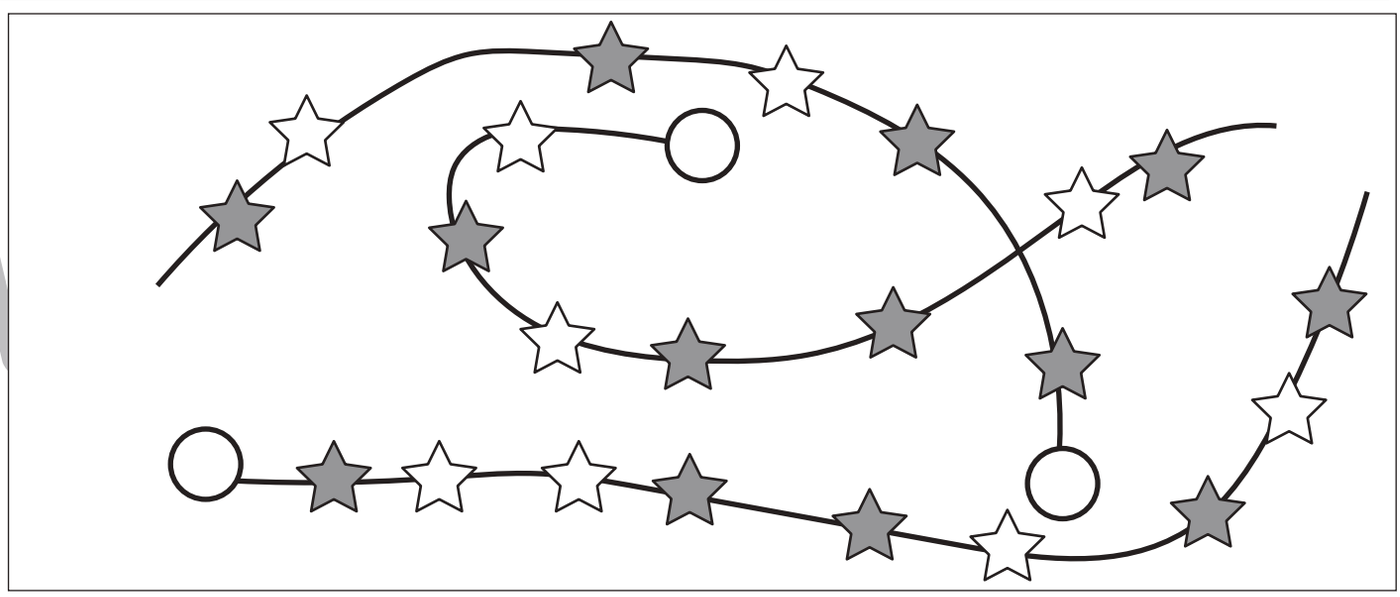

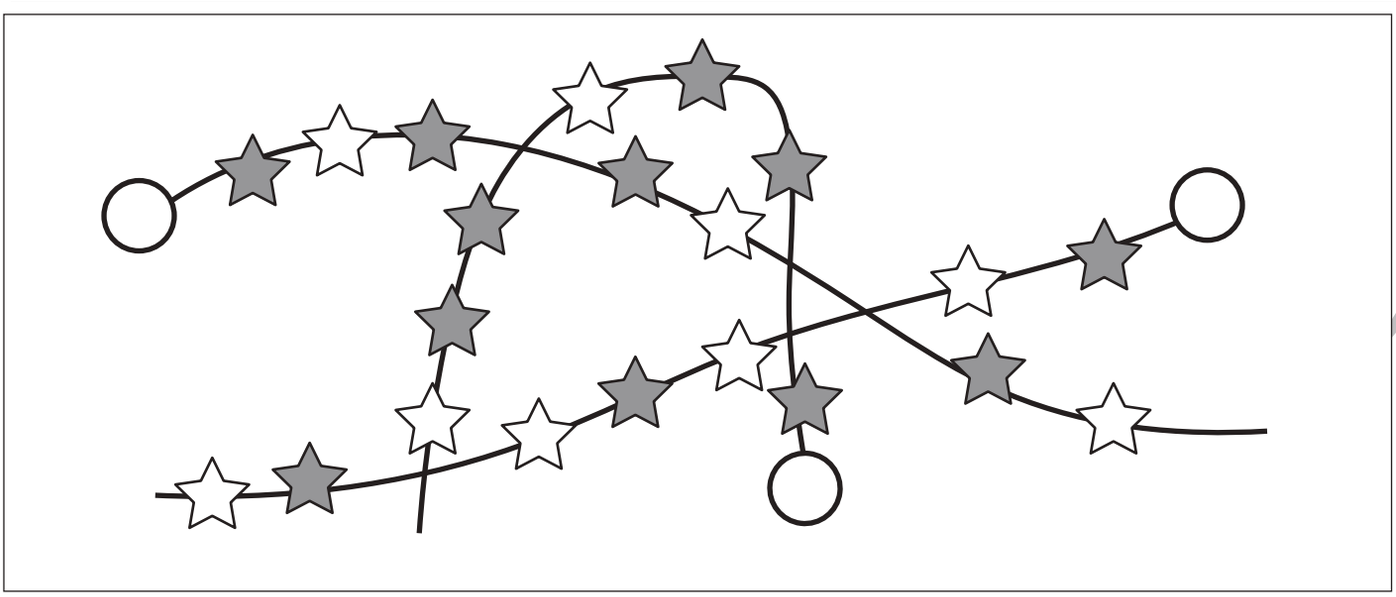

紐に星のビーズを通しました。通した灰色の星のビーズが一番多い紐を見つけて紐の先の丸を塗ります。

※1. このプリントは、しながわ・目黒こどもスクールのウェブサイトでダウンロードができます。無断複写・引用はご遠慮ください。
※2. このプリントを活用したオンライン授業のスケジュールは、しながわ・目黒こどもスクールのウェブサイトでご確認ください。
ICT 教育の小学校受験
しながわ・目黒こどもスクール
© こどもスクール ltd.

おうちで、やろう。
Study at home. 小学校受験の家庭学習教材

口頭試問 7

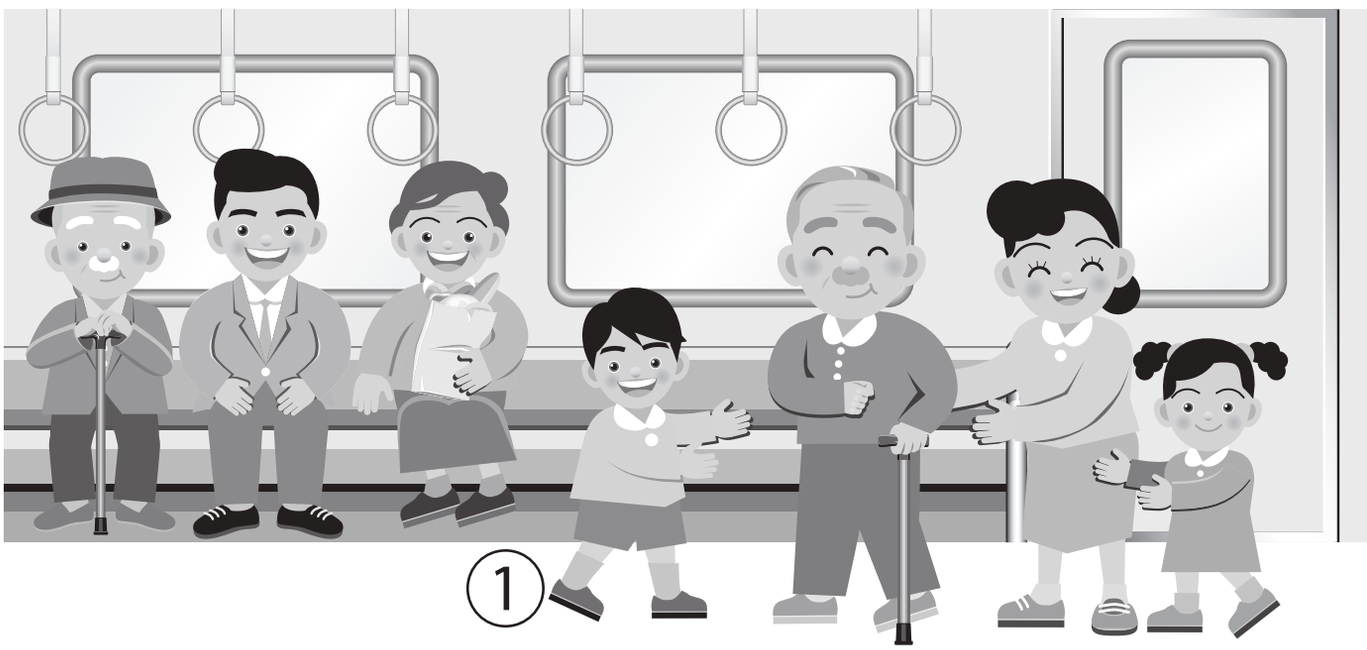

電車の中の様子の絵を見ながら下の質問に答えましょう。
※この問題に解答はありません。

①この絵はどんな事をしている絵だと思いますか。

②男の子（①）はおじいさんになんとお話をしていると思いますか。

③男の子（①）のお話を聞いておじいさんはなんとお話をしてると思いますか。

④自分ならどんな人がいたら席を譲ってあげますか。

※1. このプリントは、しながわ・目黒こどもスクールのウェブサイトでダウンロードができます。無断複写・引用はご遠慮ください。
※2. このプリントを活用したオンライン授業のスケジュールは、しながわ・目黒こどもスクールのウェブサイトでご確認ください。
しながわ・目黒こどもスクール
© こどもスクール ltd.

おうちで、やろう。

Study at home. 小学校受験の家庭学習教材

口頭試問 8

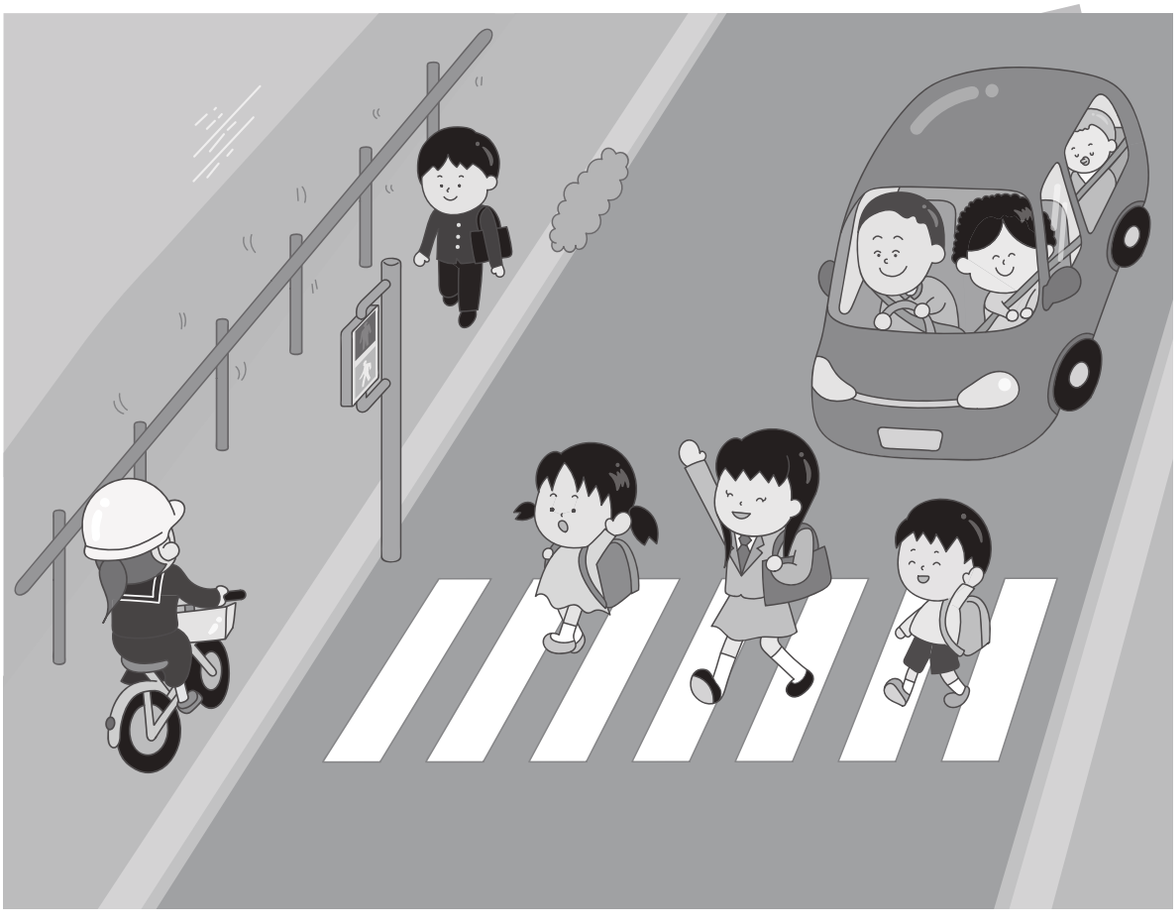

道路の様子の絵を見ながら下の質問に答えましょう。
※この問題に解答はありません。

①横断歩道を渡るとき、あなたはどんなことに気をつけていますか。

②歩道（道）を歩くとき、あなたはどんなことに気をつけていますか。

③あながたが歩道（道）を歩いているとき、前から自転車がきたらどんなことに気をつけますか。

④道で迷子になってしまったらどうしますか。

※1. このプリントは、しながわ・目黒こどもスクールのウェブサイトでダウンロードができます。無断複写・引用はご遠慮ください。
※2. このプリントを活用したオンライン授業のスケジュールは、しながわ・目黒こどもスクールのウェブサイトでご確認ください。

しながわ・目黒こどもスクール
© こどもスクール ltd.

おうちで、やろう。
Study at home. 小学校受験の家庭学習教材

口頭試問９

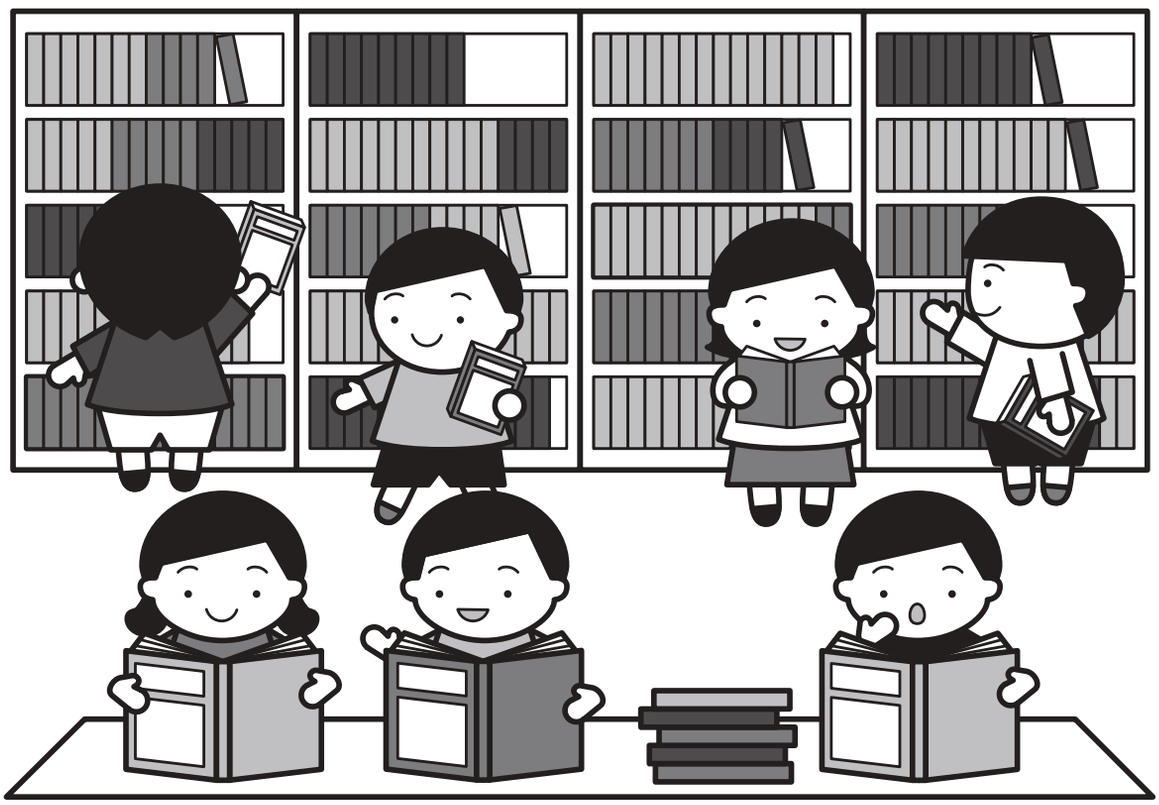

図書館の様子の絵を見ながら下の質問に答えましょう。
※この問題に解答はありません。

①図書館は何をする場所ですか。

②図書館に行ったときに気をつけることを教えてください。

③図書館でしてはいけないことは何ですか。

④図書館で読んでみたい本はどんな本ですか。

※１. このプリントは、しながわ・目黒こどもスクールのウェブサイトでダウンロードができます。無断複写・引用はご遠慮ください。
※２. このプリントを活用したオンライン授業のスケジュールは、しながわ・目黒こどもスクールのウェブサイトでご確認ください。
しながわ・目黒こどもスクール
© こどもスクール ltd.

運筆：模写 28

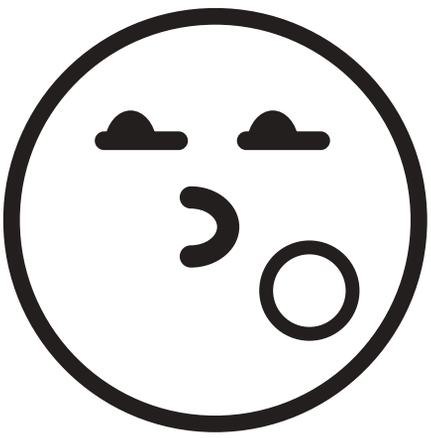

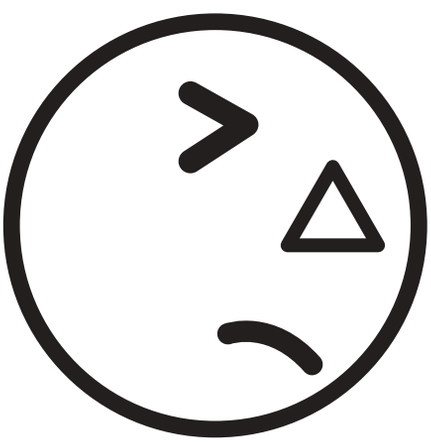

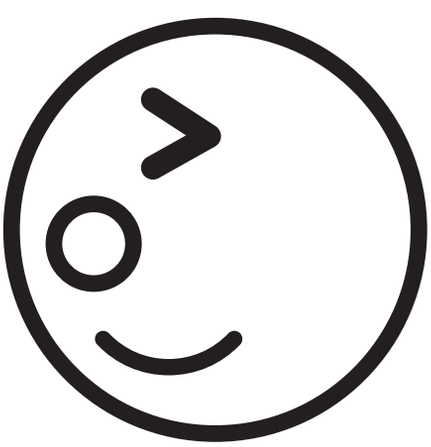

左のお手本と同じ顔を右の四角にかきます。大きさや形、場所も考えながらかきましょう。
※クーピー、鉛筆、水性ペンの好きなものを使ってやりましょう。
※この問題に解答はありません。

※1. このプリントは、しながわ・目黒こどもスクールのウェブサイトでダウンロードができます。無断複写・引用はご遠慮ください。
※2. このプリントを活用したオンライン授業のスケジュールは、しながわ・目黒こどもスクールのウェブサイトでご確認ください。
ICT 教育の小学校受験
しながわ・目黒こどもスクール
© こどもスクール ltd.