おうちで、やろう。
Study at home. 小学校受験の家庭学習教材

言語：しりとり 30

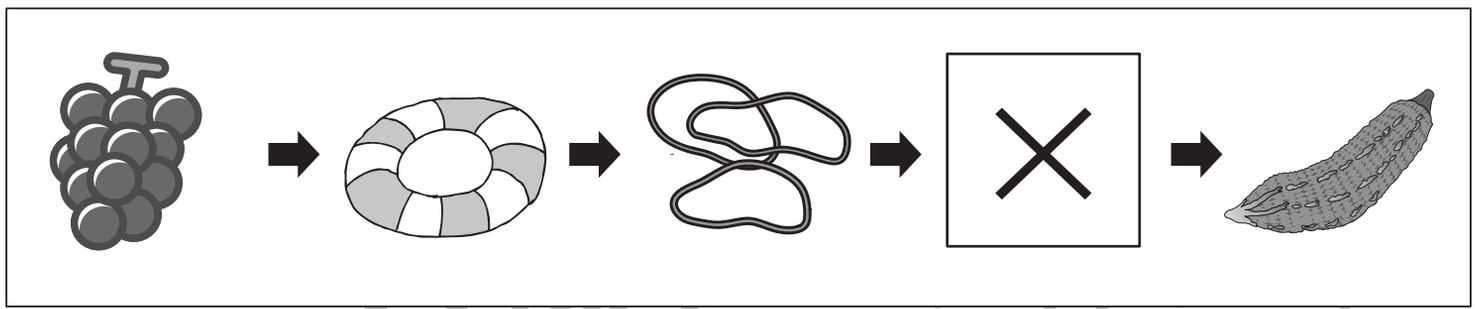

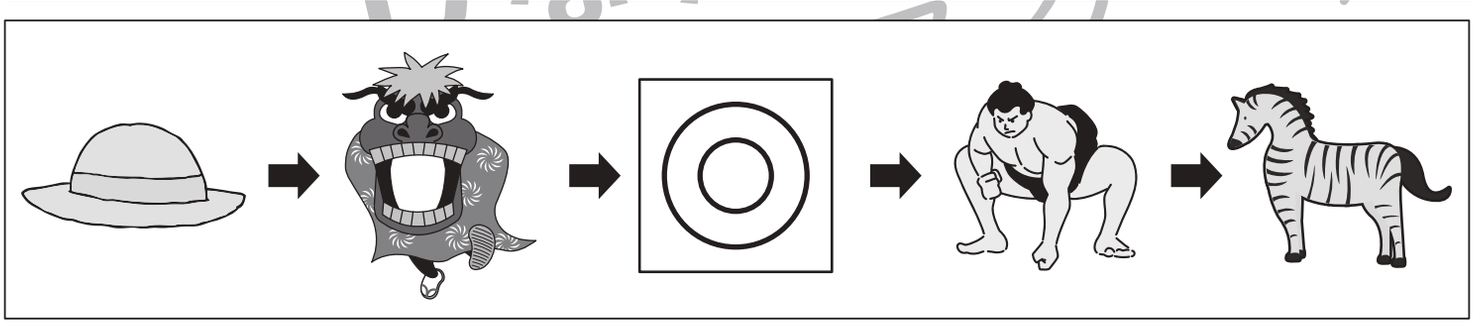

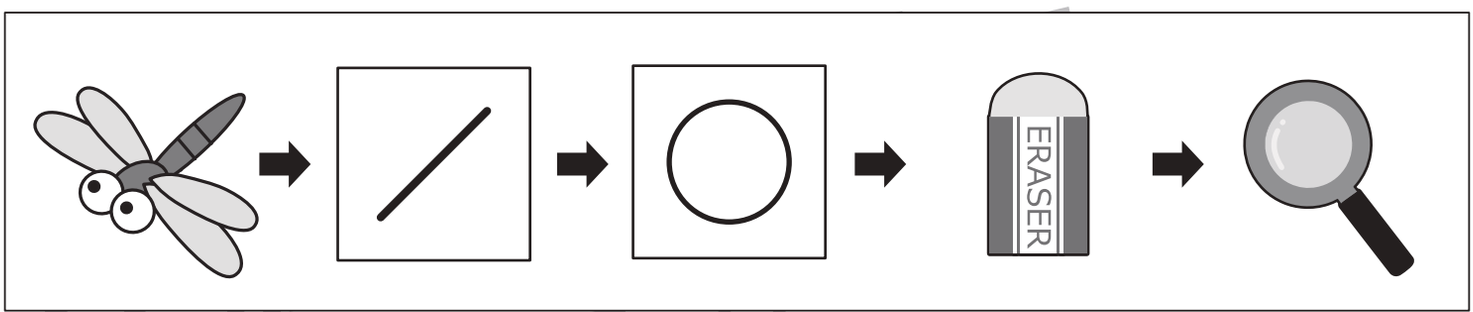

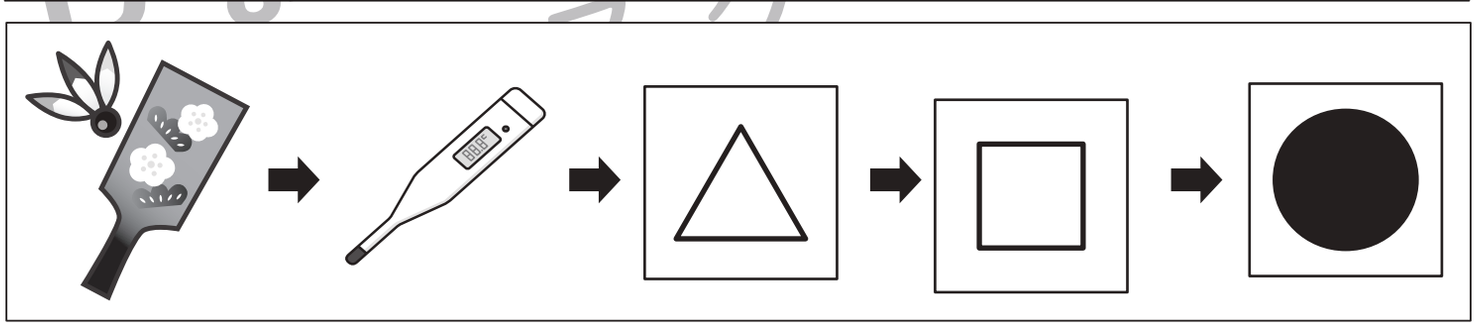

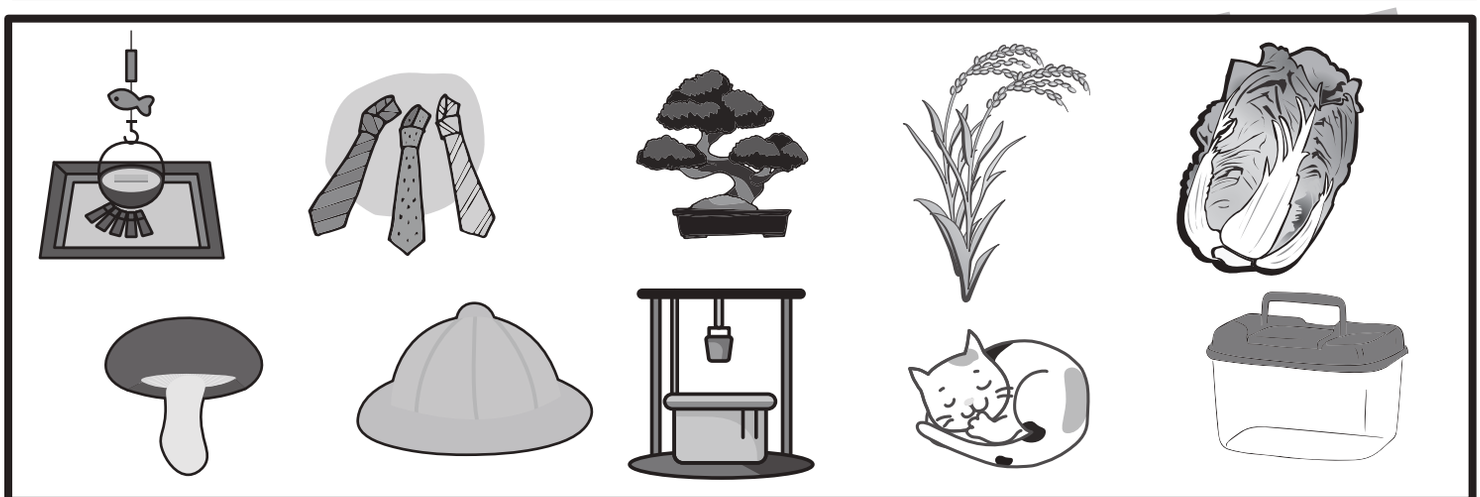

左から順番にしりとりをします。記号のある四角の中に入る絵を下の四角の中から選んで、それぞれの四角の中の記号をつけます。

※1. このプリントは、しながわ・目黒こどもスクールのウェブサイトでダウンロードができます。無断複写・引用はご遠慮ください。
※2. このプリントを活用したオンライン授業のスケジュールは、しながわ・目黒こどもスクールのウェブサイトでご確認ください。

ICT 教育の小学校受験
しながわ・目黒こどもスクール
© こどもスクール Ltd.

おうちで、やろう。
Study at home. 小学校受験の家庭学習教材

常識：季節 24

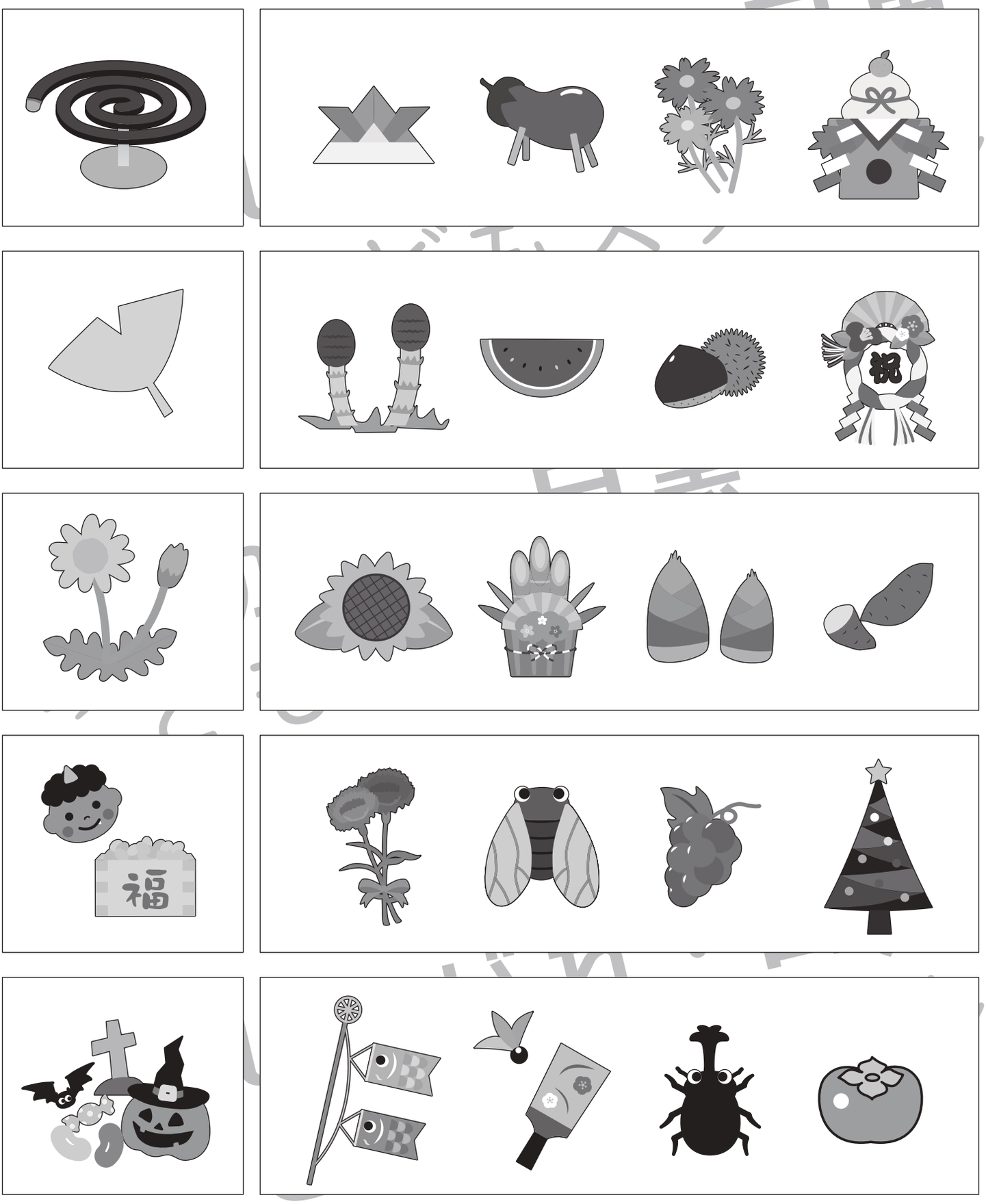

左の四角の中の絵の次の季節の絵を右の四角の中から選んで○をつけます。

※1. このプリントは、しながわ・目黒こどもスクールのウェブサイトでダウンロードができます。無断複写・引用はご遠慮ください。
※2. このプリントを活用したオンライン授業のスケジュールは、しながわ・目黒こどもスクールのウェブサイトでご確認ください。
ICT 教育の小学校受験
しながわ・目黒こどもスクール
© こどもスクール ltd.

図形：移動 53

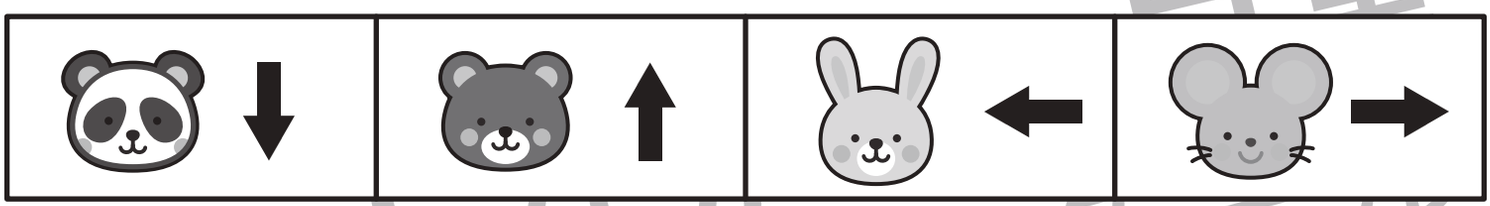

上の四角が約束です。★から動物たちがリンゴを食べた数だけそれぞれの矢印の方向へ進み、最後に着いたマスを塗ります。
①クマがリンゴを３個、ウサギが２個食べました。
②ネズミがリンゴを３個、パンダが２個、ウサギが３個食べました。
③パンダがリンゴを２個、ネズミが５個、クマが１個、ウサギが３個食べました。

①

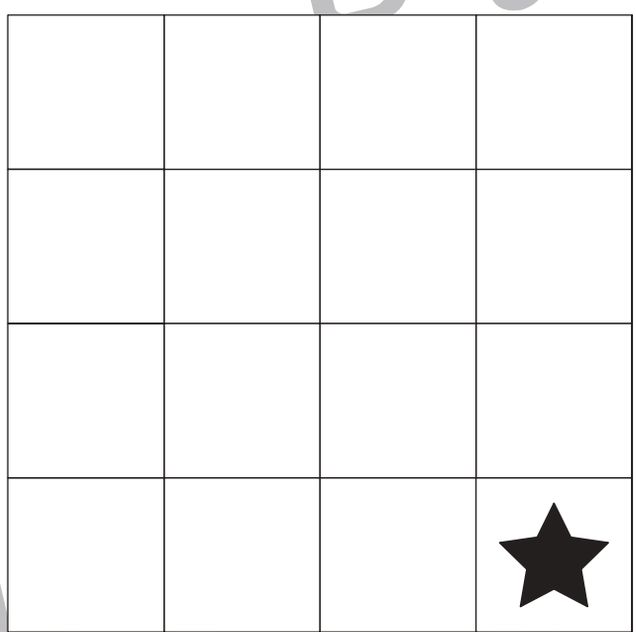

②

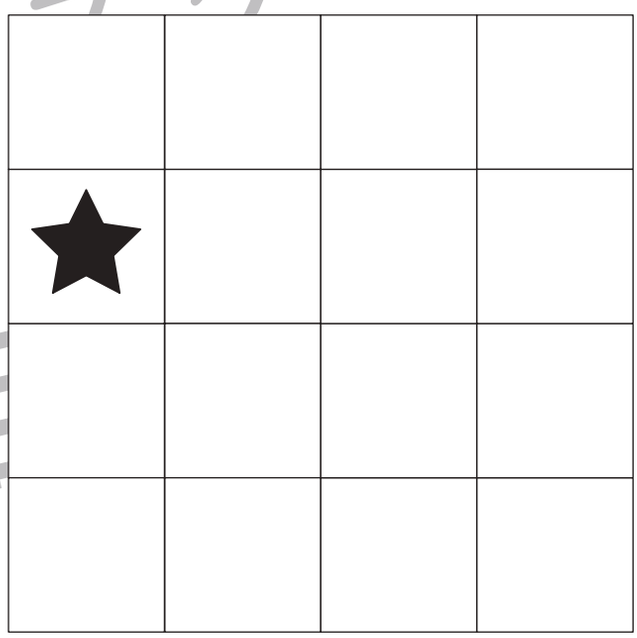

③

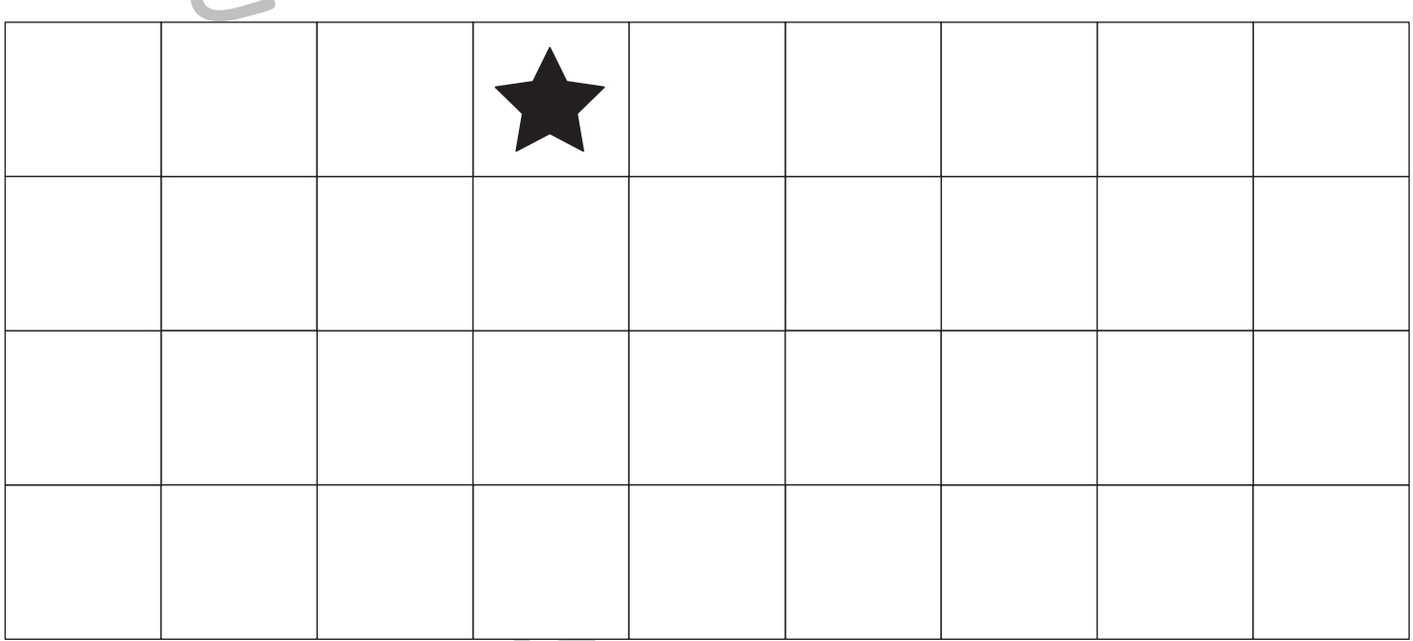

※1. このプリントは、しながわ・目黒こどもスクールのウェブサイトでダウンロードができます。無断複写・引用はご遠慮ください。
※2. このプリントを活用したオンライン授業のスケジュールは、しながわ・目黒こどもスクールのウェブサイトでご確認ください。
ICT 教育の小学校受験
しながわ・目黒こどもスクール
© こどもスクール Ltd.

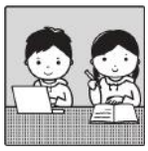

おうちで、やろう。

Study at home. 小学校受験の家庭学習教材

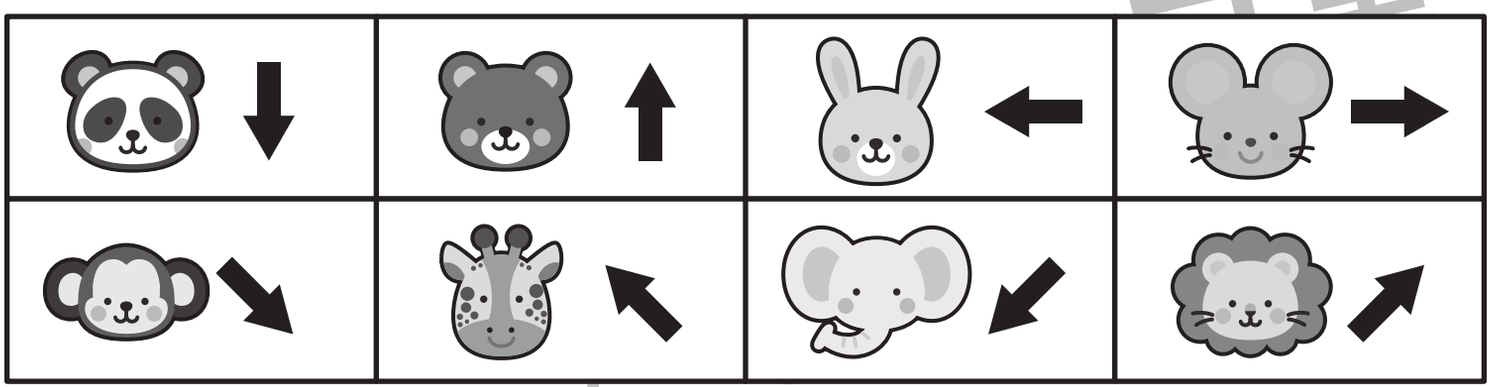

図形：移動 54

上の四角が約束です。★から動物たちがリンゴを食べた数だけそれぞれの矢印の方向へ進み、最後に着いたマスを塗ります。
①パンダがリンゴを２個、キリンが１個、ネズミが３個、ライオンが１個食べました。
②ゾウがリンゴを２個、クマが３個、ウサギが３個、サルが２個、ライオンが２個食べました。

①

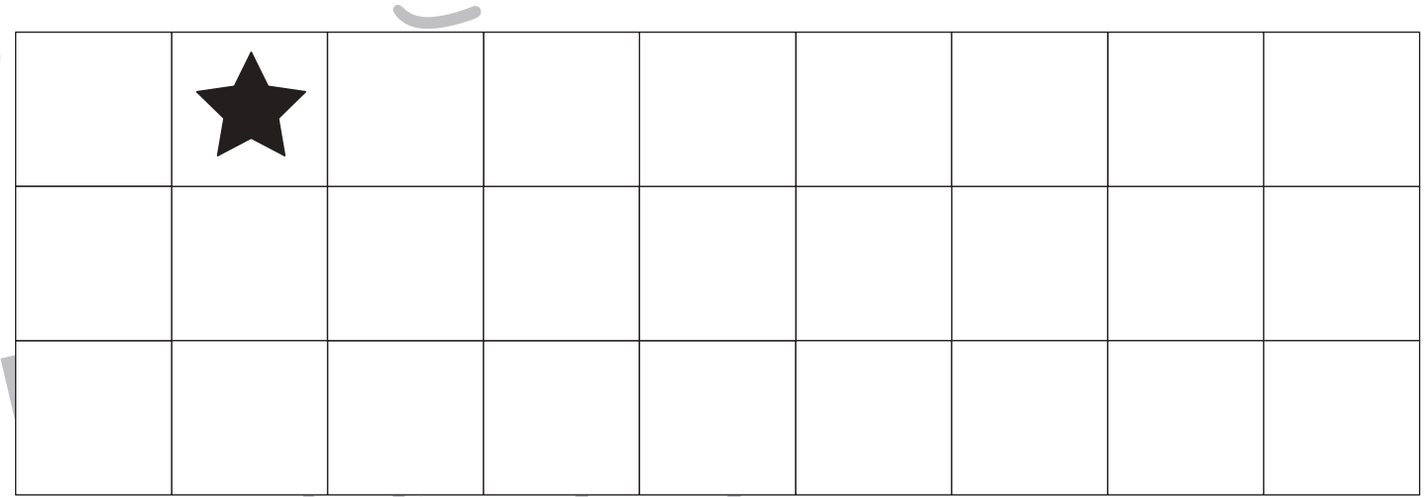

②

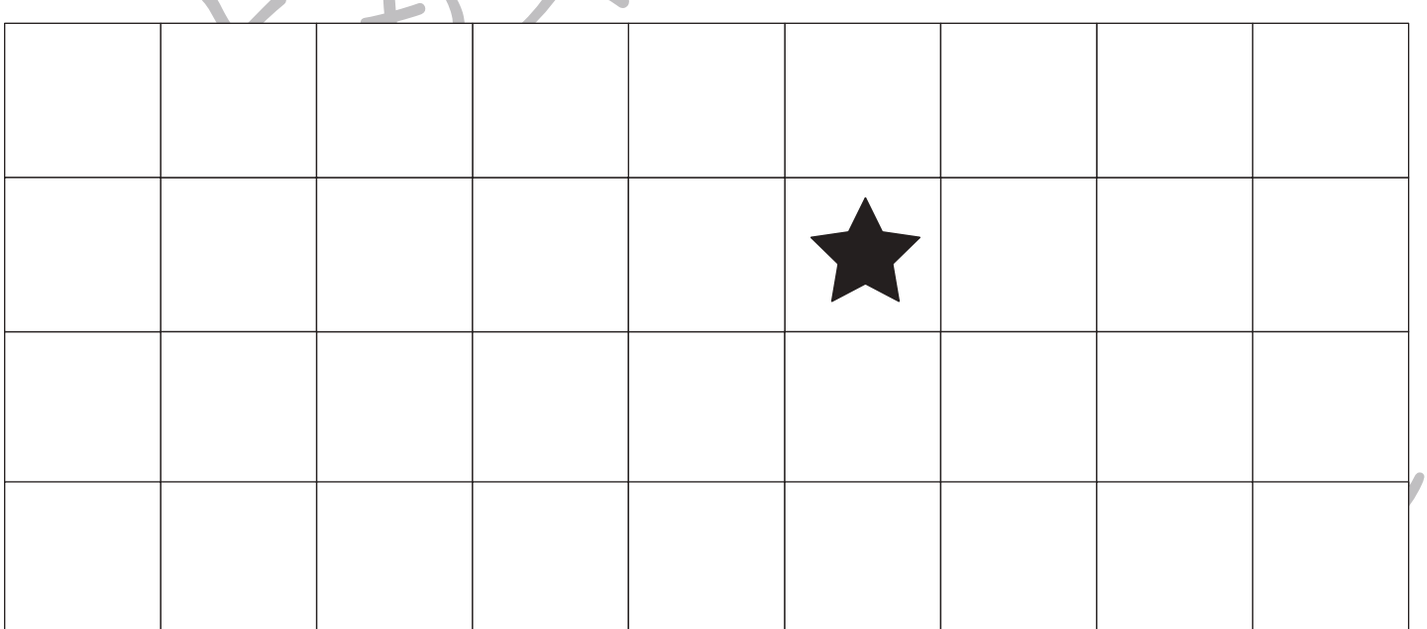

※1. このプリントは、しながわ・目黒こどもスクールのウェブサイトでダウンロードができます。無断複写・引用はご遠慮ください。
※2. このプリントを活用したオンライン授業のスケジュールは、しながわ・目黒こどもスクールのウェブサイトでご確認ください。

ICT 教育の小学校受験
しながわ・目黒こどもスクール
© こどもスクール Ltd.

おうちで、やろう。
Study at home. 小学校受験の家庭学習教材

図形：重なり 26

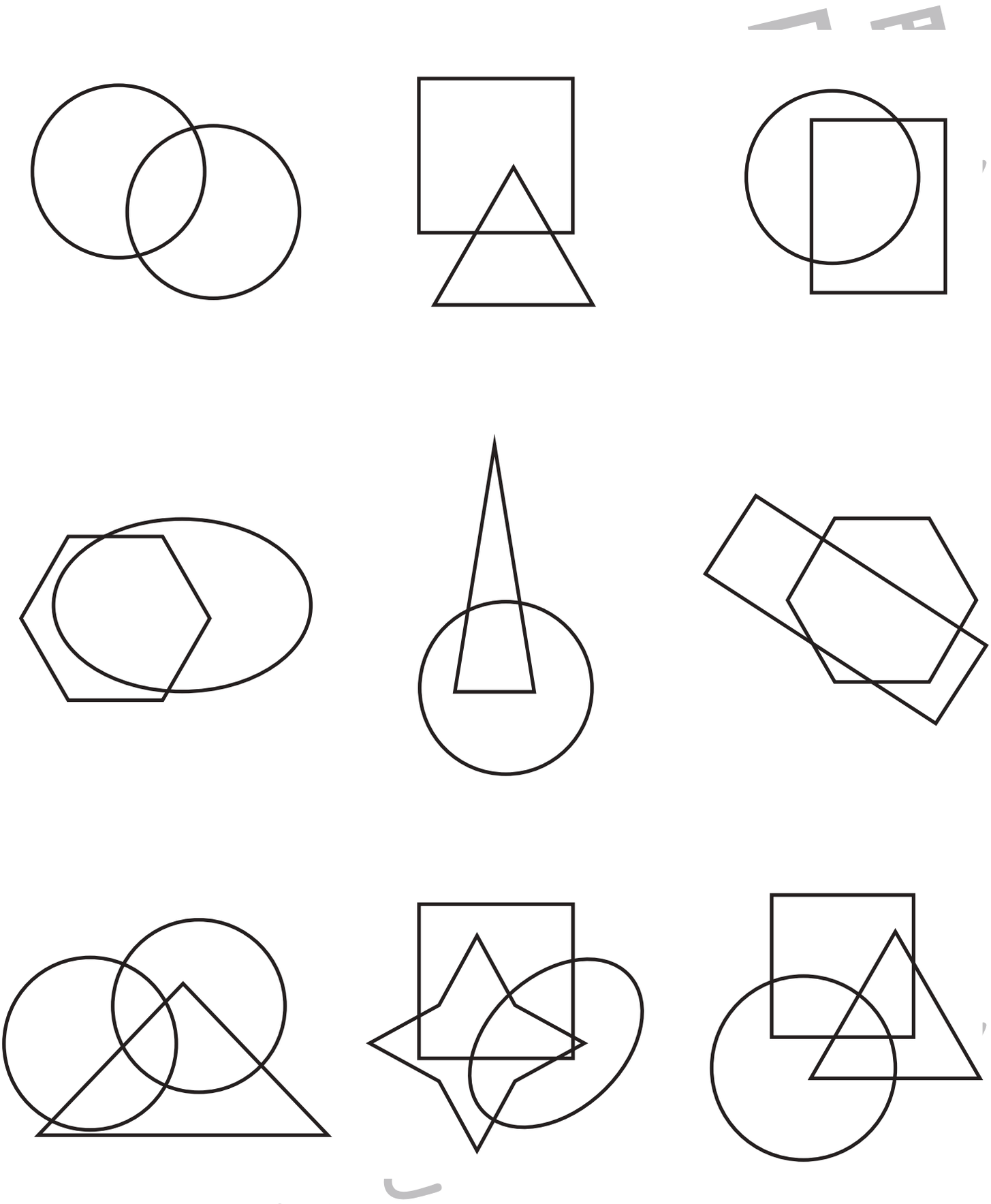

２つ、もしくは３つの形がすべて重なっている場所を塗ります。

※1. このプリントは、しながわ・目黒こどもスクールのウェブサイトでダウンロードができます。無断複写・引用はご遠慮ください。
※2. このプリントを活用したオンライン授業のスケジュールは、しながわ・目黒こどもスクールのウェブサイトでご確認ください。

ICT 教育の小学校受験
しながわ・目黒こどもスクール
© こどもスクール ltd.

おうちで、やろう。
Study at home. 小学校受験の家庭学習教材

推理：紐の数３

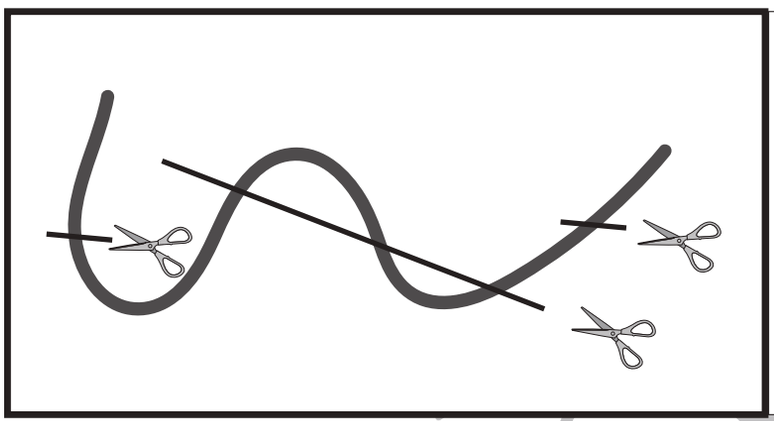

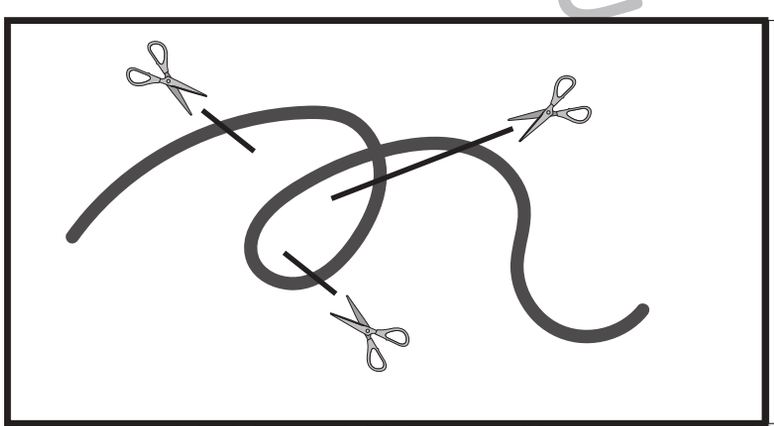

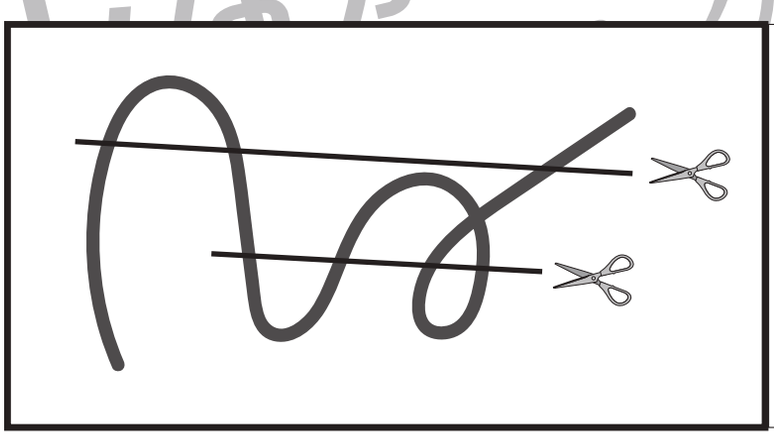

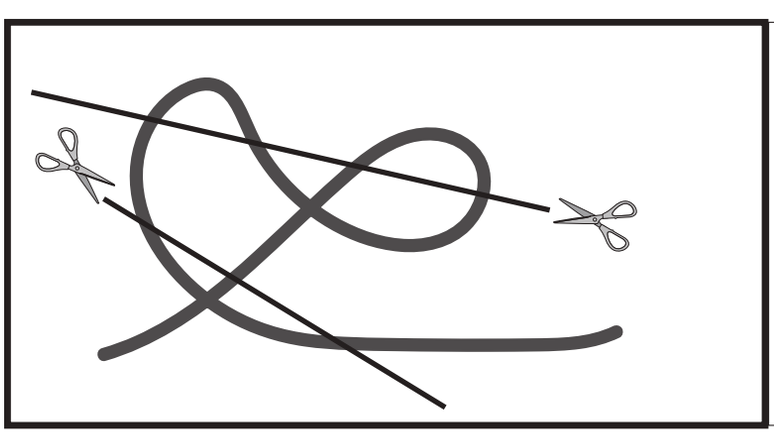

左の四角の中のひもをはさみのところで切るとひもは何本になるかを考えます。その本数だけ右の四角に〇をかきます。

※1. このプリントは、しながわ・目黒こどもスクールのウェブサイトでダウンロードができます。無断複写・引用はご遠慮ください。
※2. このプリントを活用したオンライン授業のスケジュールは、しながわ・目黒こどもスクールのウェブサイトでご確認ください。
ICT 教育の小学校受験
しながわ・目黒こどもスクール
© こどもスクール ltd.

おうちで、やろう。
Study at home. 小学校受験の家庭学習教材

推理：紐の数４

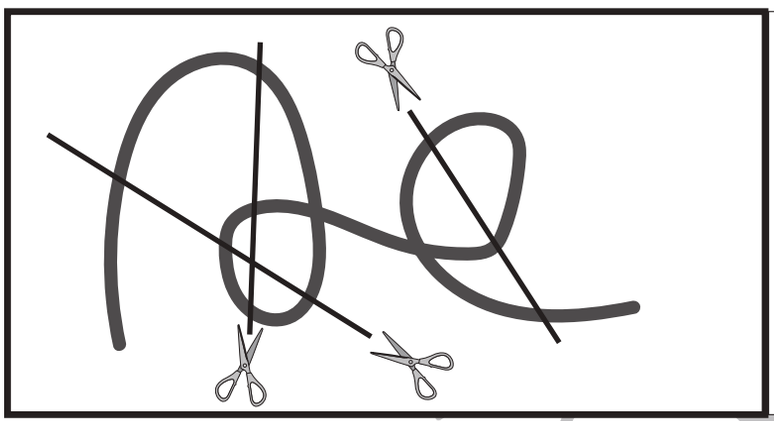

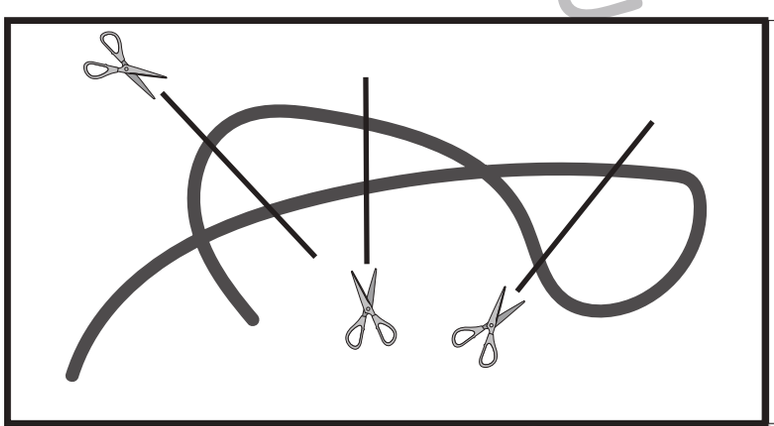

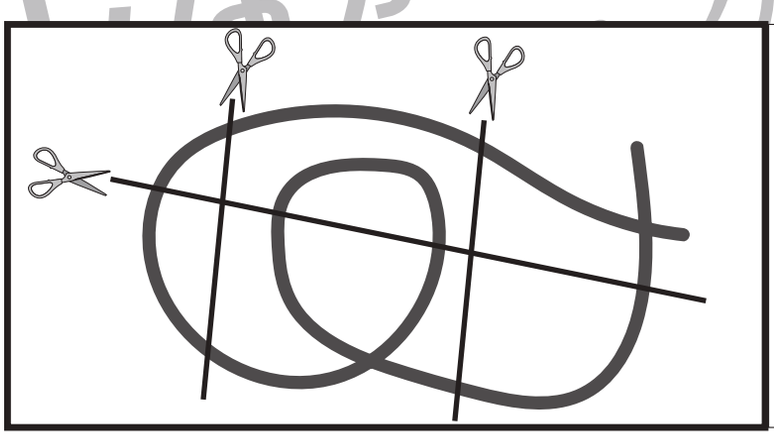

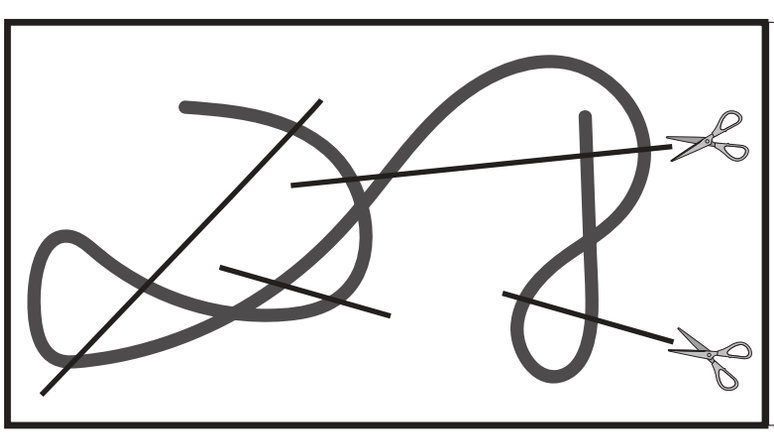

左の四角の中のひもをはさみのところで切るとひもは何本になるかを考えます。その本数だけ右の四角に〇をかきます。

※1. このプリントは、しながわ・目黒こどもスクールのウェブサイトでダウンロードができます。無断複写・引用はご遠慮ください。
※2. このプリントを活用したオンライン授業のスケジュールは、しながわ・目黒こどもスクールのウェブサイトでご確認ください。

ICT 教育の小学校受験
しながわ・目黒こどもスクール
© こどもスクール Ltd.

おうちで、やろう。

Study at home. 小学校受験の家庭学習教材

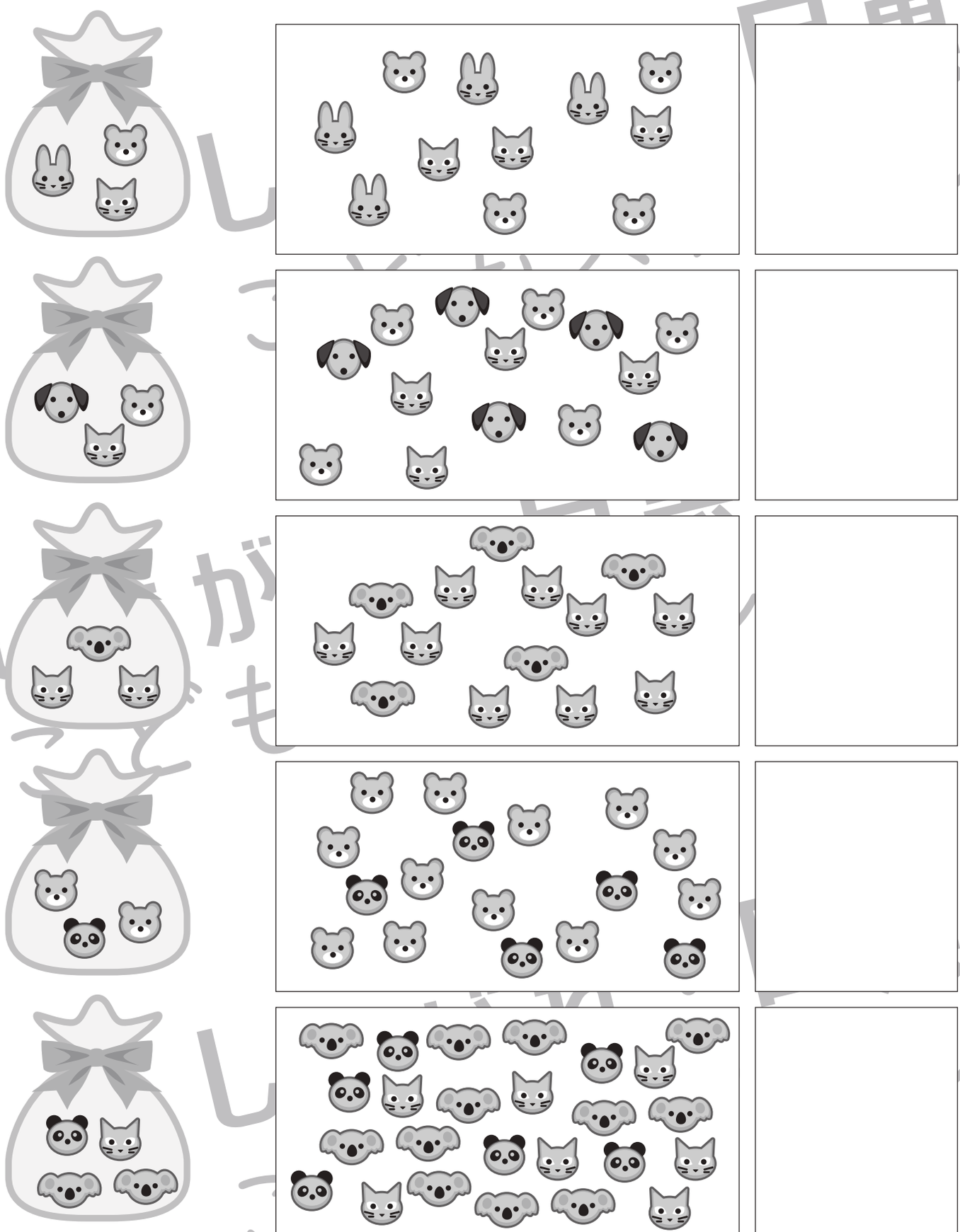

数量：分割 27

左のお手本の袋が右の四角の中のクッキーでいくつできるか考えてその数だけ○をかきます。

※1. このプリントは、しながわ・目黒こどもスクールのウェブサイトでダウンロードができます。無断複写・引用はご遠慮ください。
※2. このプリントを活用したオンライン授業のスケジュールは、しながわ・目黒こどもスクールのウェブサイトでご確認ください。

ICT 教育の小学校受験
しながわ・目黒こどもスクール
© こどもスクール ltd.

絵画：条件画８

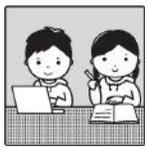

「い」で始まるものの絵をできるだけたくさんかきます。紙の向きは縦・横自由です。

※１. このプリントは、しながわ・目黒こどもスクールのウェブサイトでダウンロードができます。無断複写・引用はご遠慮ください。
※２. このプリントを活用したオンライン授業のスケジュールは、しながわ・目黒こどもスクールのウェブサイトでご確認ください。
ICT 教育の小学校受験
しながわ・目黒こどもスクール
© こどもスクール Ltd.

おうちで、やろう。

Study at home. 小学校受験の家庭学習教材

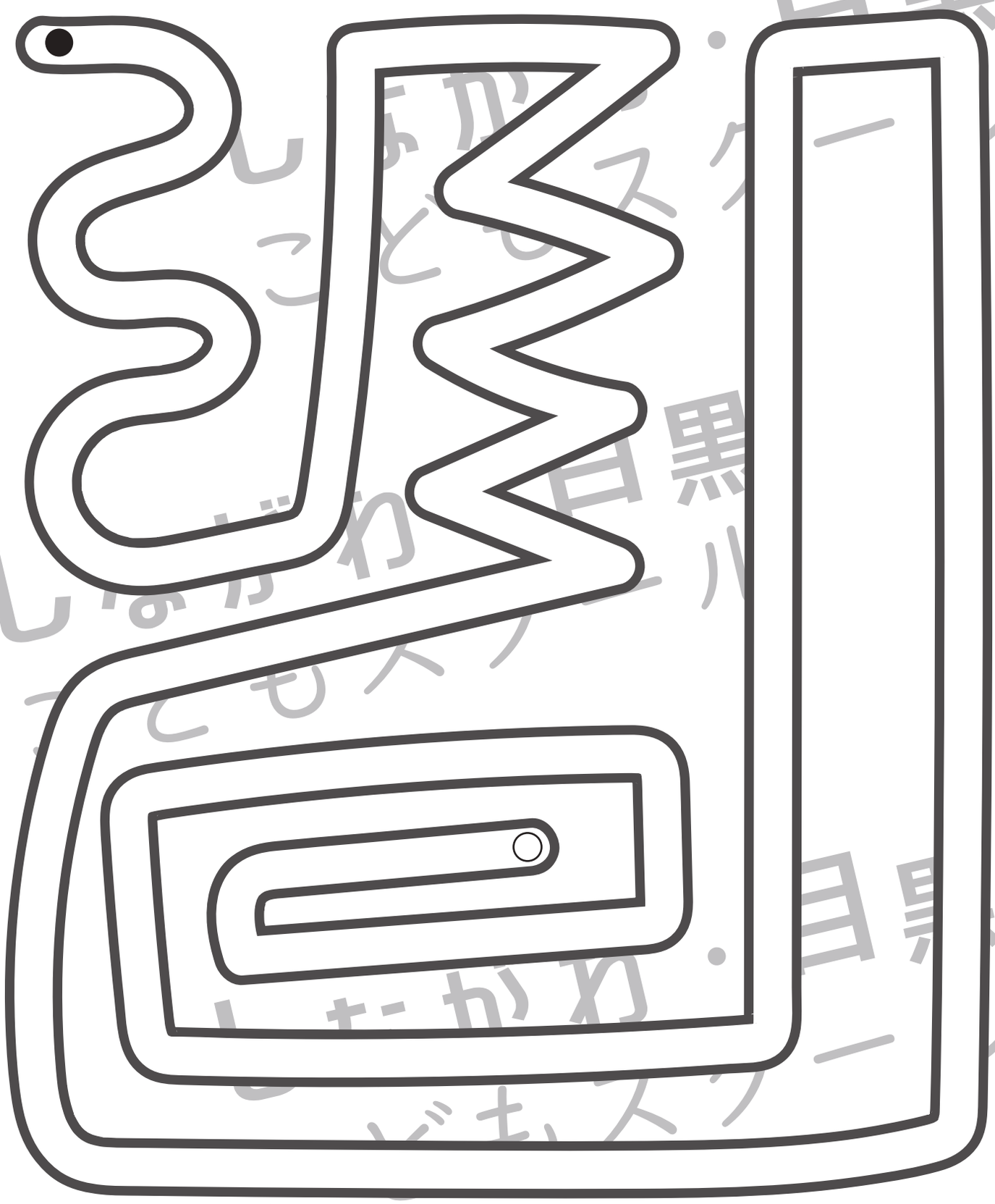

処理：運筆 25

壁にぶつからないように●から○まで一本の線をかきます。
この問題はスピードを意識して取り組む練習をしてみましょう。（1 分）
※クーピー、鉛筆、水性ペンの好きなものを使ってやりましょう。
※この問題に解答はありません。

しながわ・目黒こどもスクール

※1. このプリントは、しながわ・目黒こどもスクールのウェブサイトでダウンロードができます。無断複写・引用はご遠慮ください。
※2. このプリントを活用したオンライン授業のスケジュールは、しながわ・目黒こどもスクールのウェブサイトでご確認ください。

ICT 教育の小学校受験
しながわ・目黒こどもスクール
© こどもスクール Ltd.