おうちで、やろう。
Study at home. 小学校受験の家庭学習教材

図形：回転 80

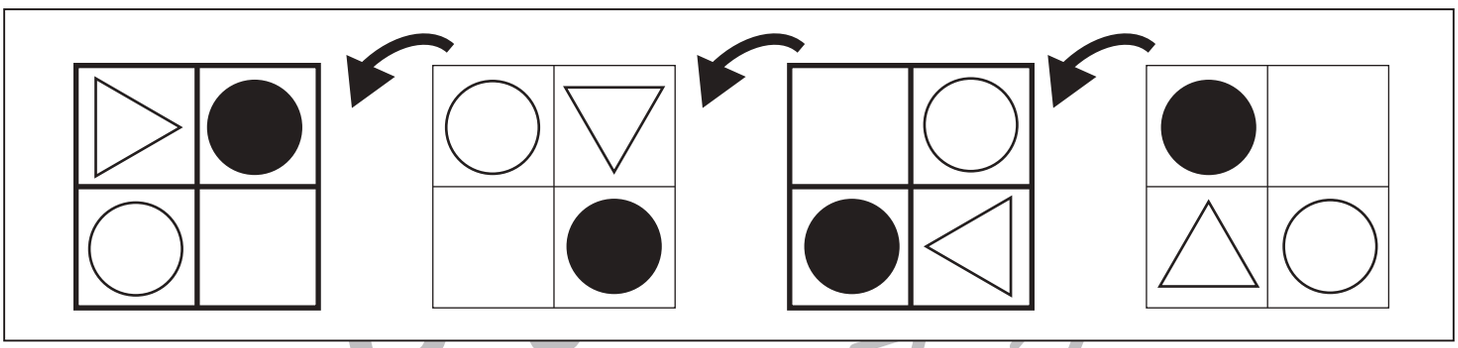

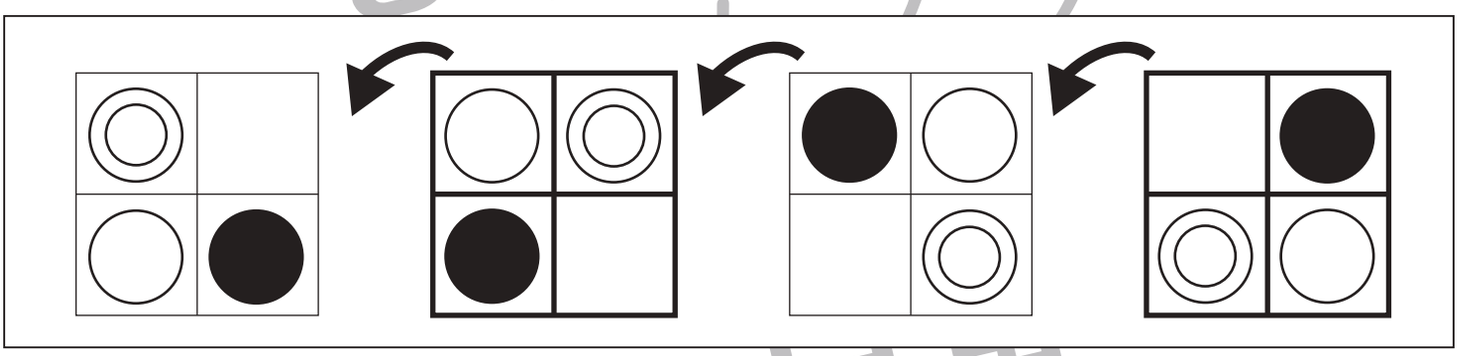

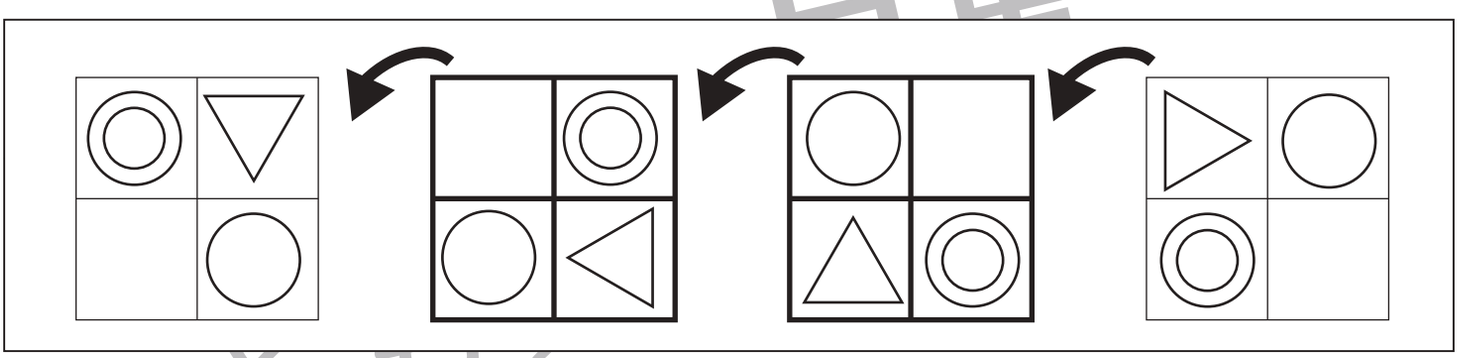

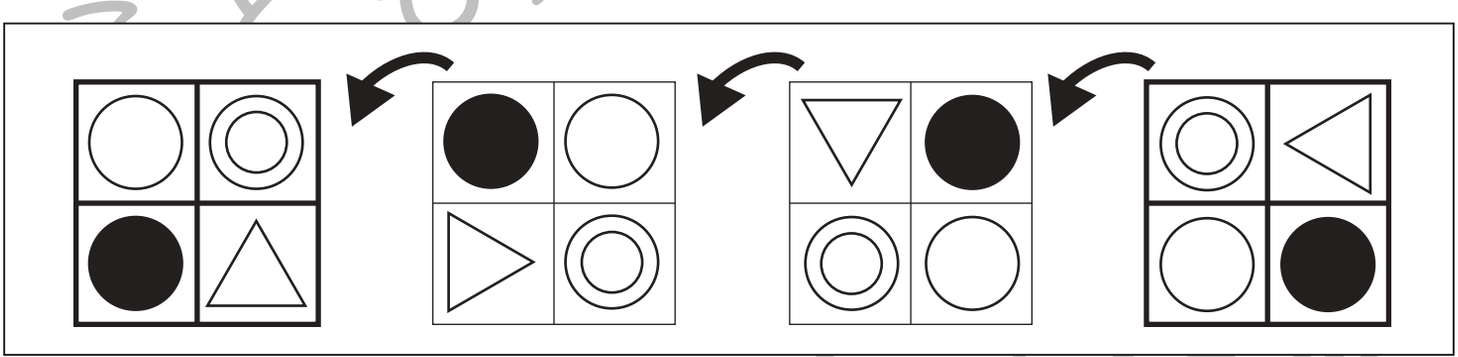

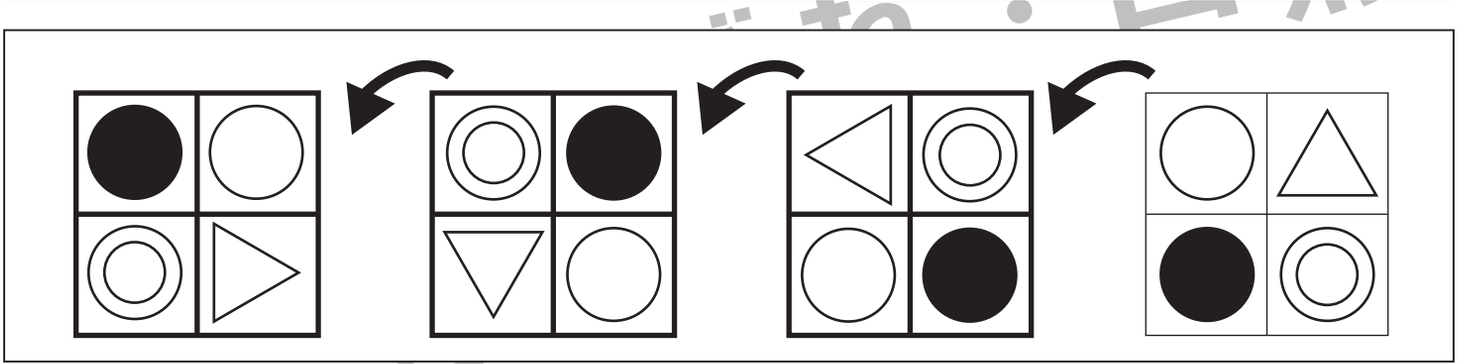

四角を矢印の方向へ倒したときの様子が順番に並んでいます。空いている四角の見え方を考えてかきます。

※1. このプリントは、しながわ・目黒こどもスクールのウェブサイトでダウンロードができます。無断複写・引用はご遠慮ください。
※2. このプリントを活用したオンライン授業のスケジュールは、しながわ・目黒こどもスクールのウェブサイトでご確認ください。

ICT 教育の小学校受験
しながわ・目黒こどもスクール
© こどもスクール ltd.

おうちで、やろう。
Study at home. 小学校受験の家庭学習教材

図形：回転 81

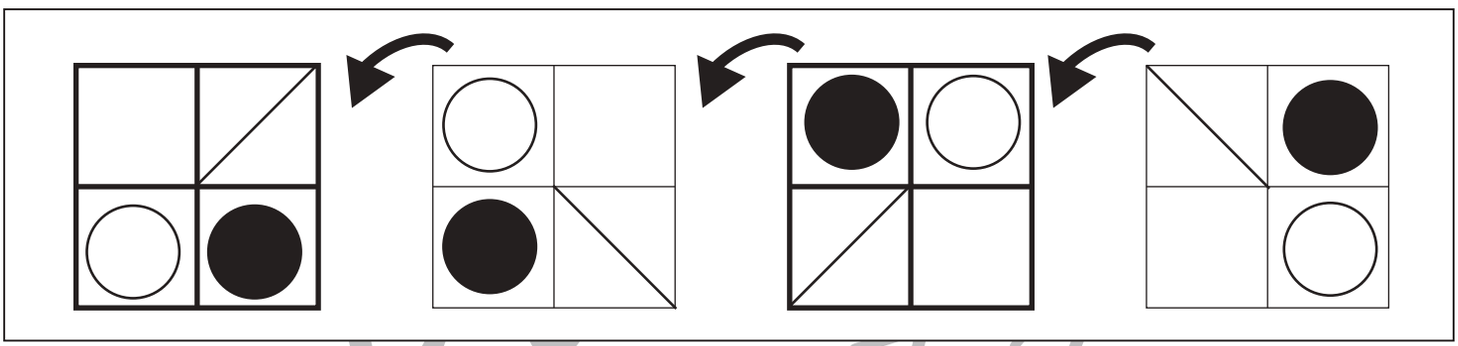

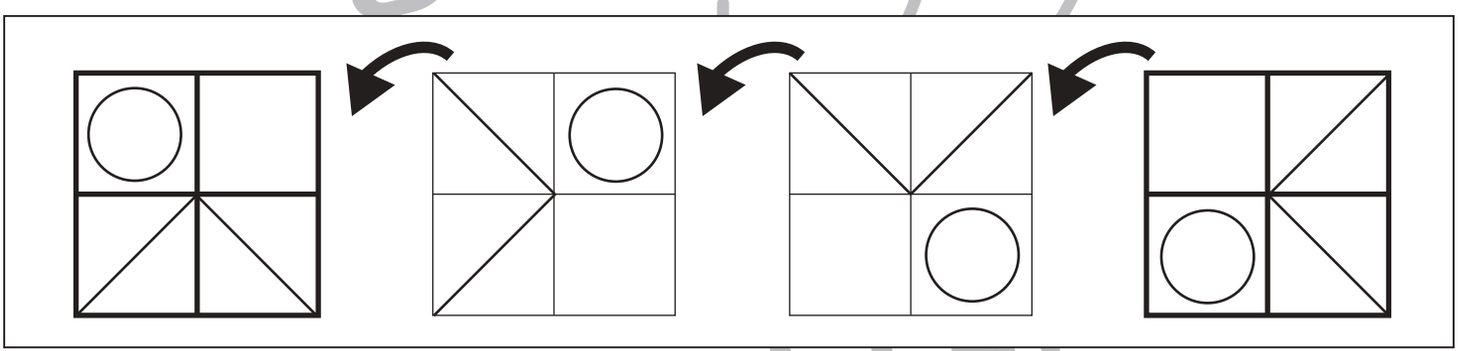

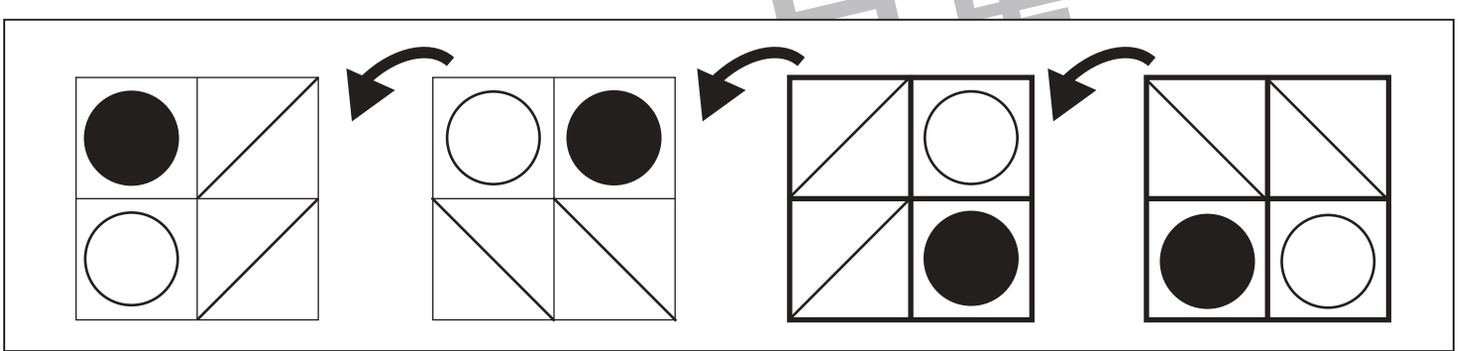

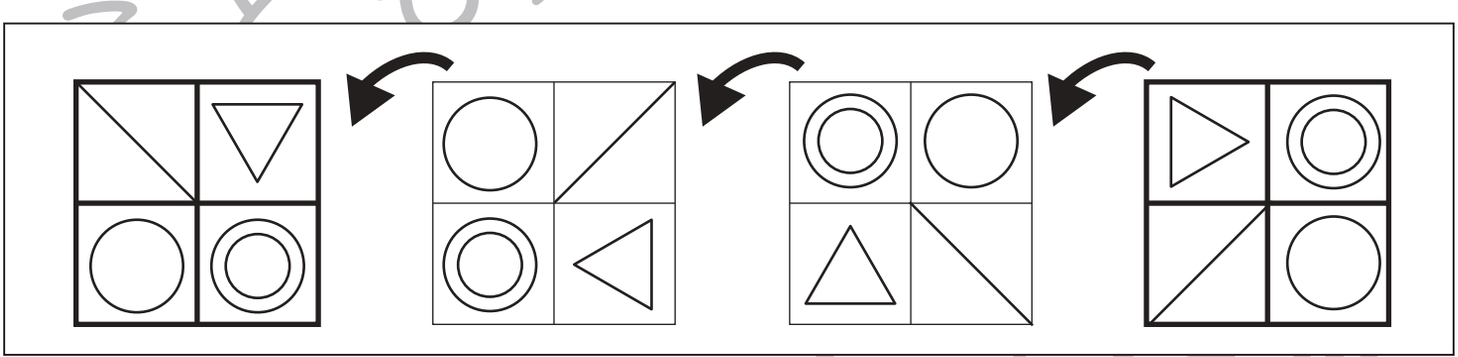

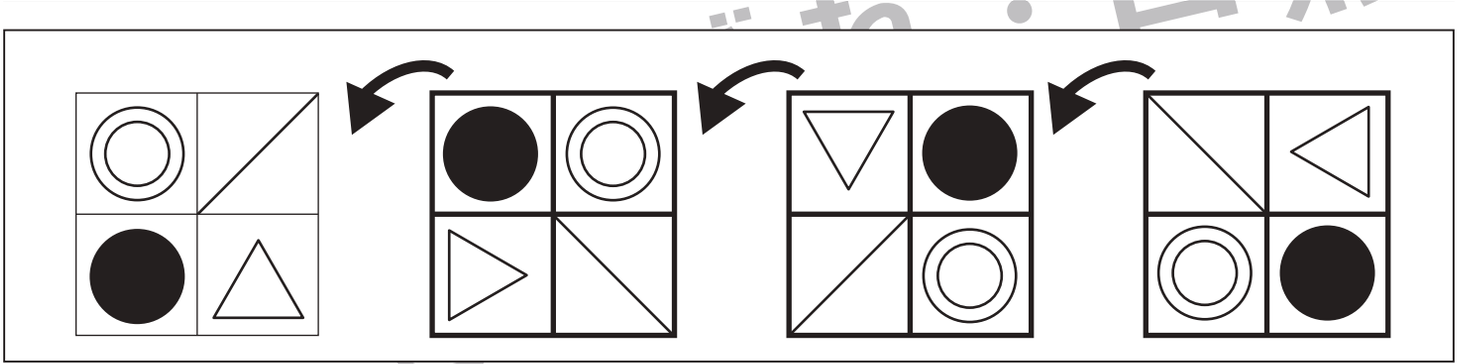

四角を矢印の方向へ倒したときの様子が順番に並んでいます。空いている四角の見え方を考えてかきます。

※1. このプリントは、しながわ・目黒こどもスクールのウェブサイトでダウンロードができます。無断複写・引用はご遠慮ください。
※2. このプリントを活用したオンライン授業のスケジュールは、しながわ・目黒こどもスクールのウェブサイトでご確認ください。

ICT 教育の小学校受験
しながわ・目黒こどもスクール
© こどもスクール ltd.

図形：折り重ね66

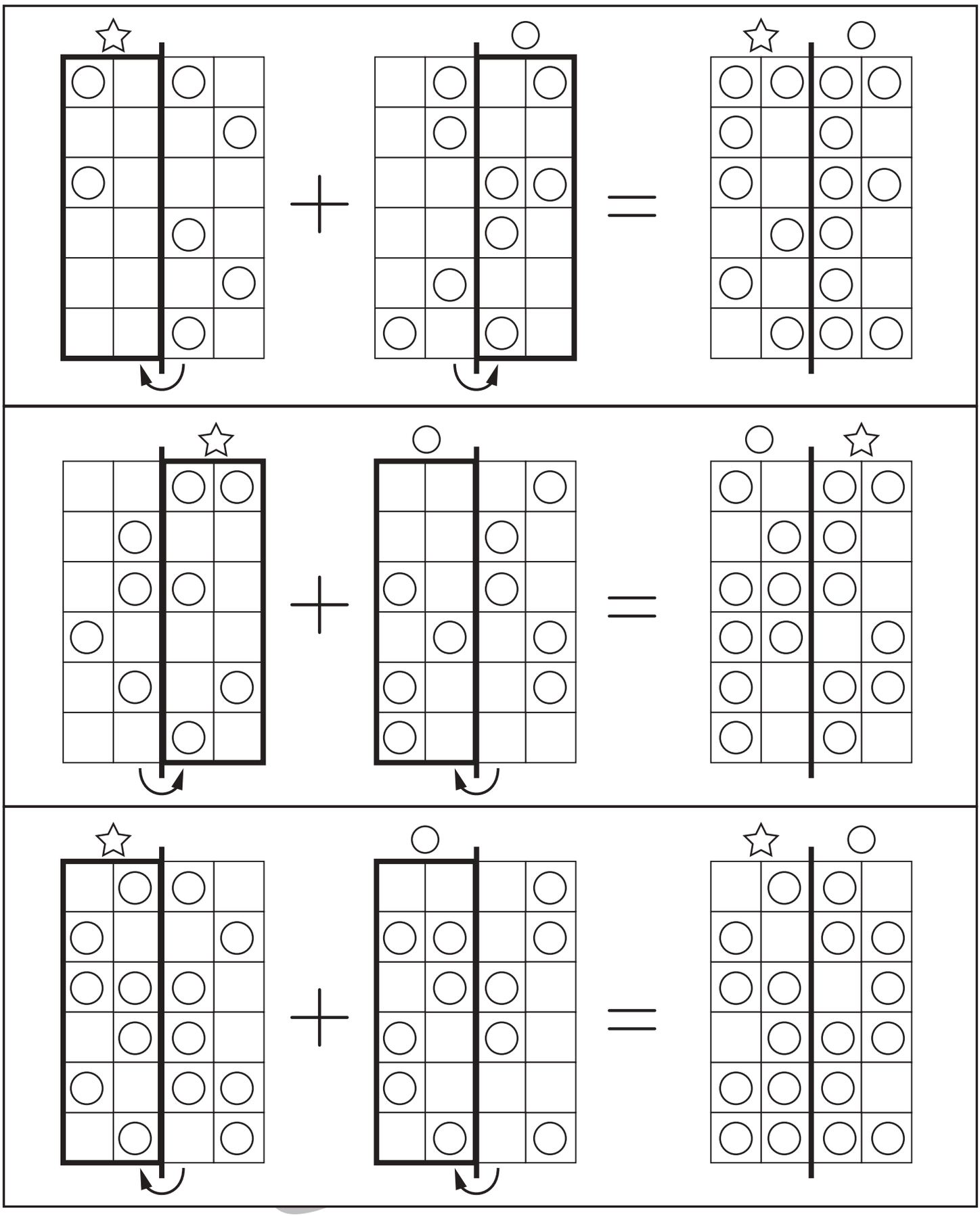

真ん中の線で折った形を一番右のように☆と○の順番で繋げた時、どのように見えるかを考えて○をかきます。

※1. このプリントは、しながわ・目黒こどもスクールのウェブサイトでダウンロードができます。無断複写・引用はご遠慮ください。
※2. このプリントを活用したオンライン授業のスケジュールは、しながわ・目黒こどもスクールのウェブサイトでご確認ください。
ICT教育の小学校受験 しながわ・目黒こどもスクール
© こどもスクール ltd.

図形：折り重ね67

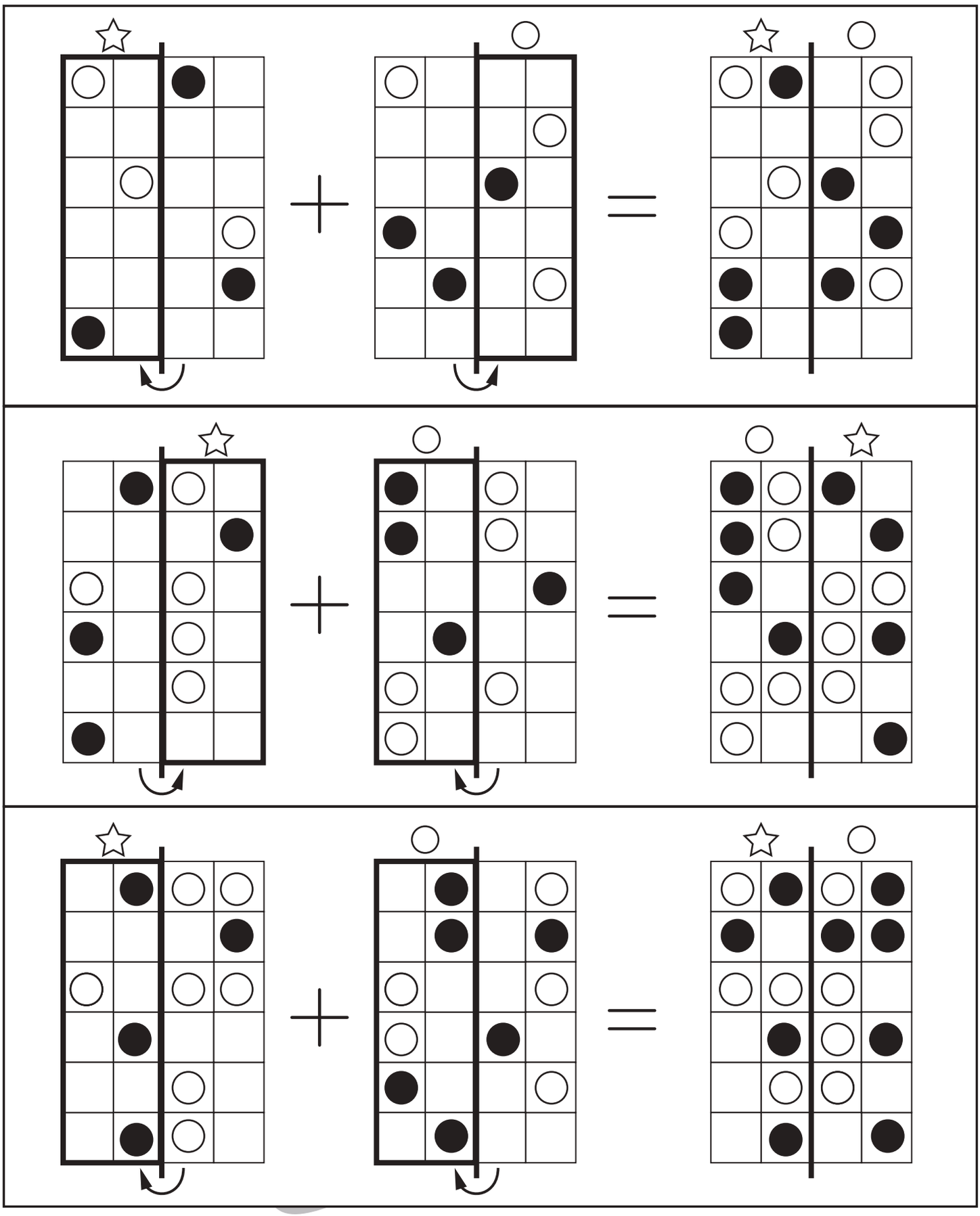

真ん中の線で折った形を一番右のように☆と○の順番で繋げた時、どのように見えるかを考えて○をかきます。

※1. このプリントは、しながわ・目黒こどもスクールのウェブサイトでダウンロードができます。無断複写・引用はご遠慮ください。
※2. このプリントを活用したオンライン授業のスケジュールは、しながわ・目黒こどもスクールのウェブサイトでご確認ください。
ICT教育の小学校受験 しながわ・目黒こどもスクール
© こどもスクール Ltd.

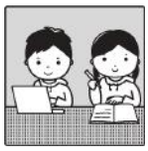

おうちで、やろう。

Study at home. 小学校受験の家庭学習教材

図形：置き換え 22

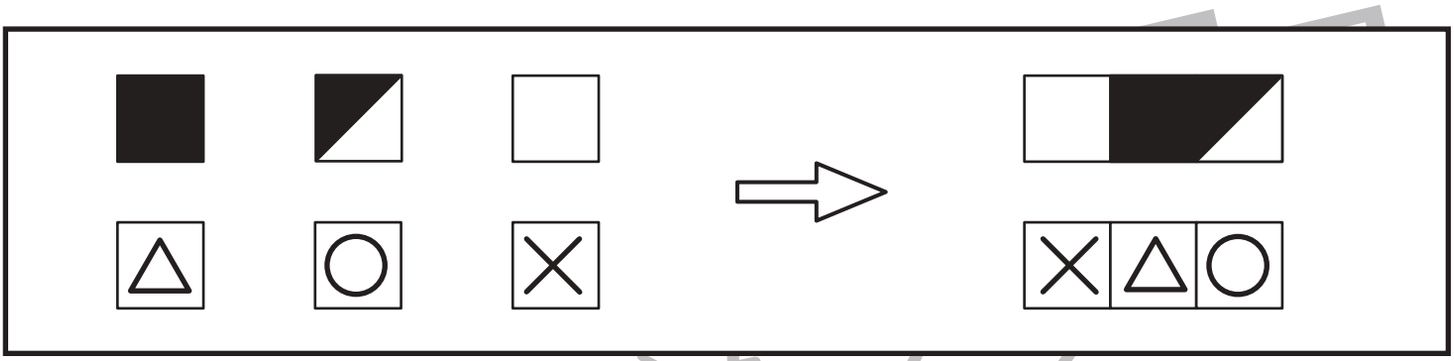

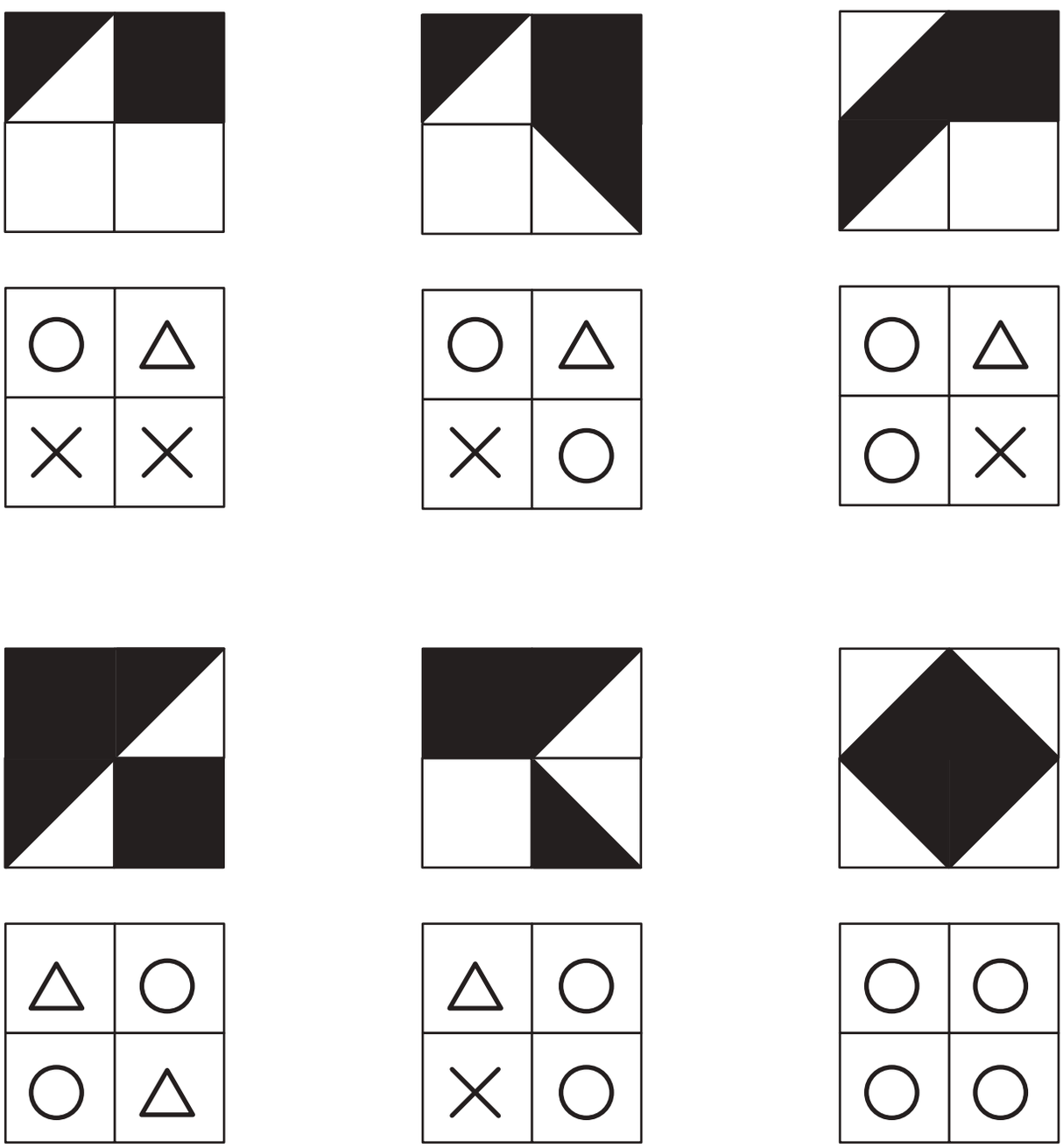

上の四角はお手本です。左側に書いてある３種類のカードをいくつか使って模様をつくります。その右側は３種類のカードをどのように並べたか、並べた順にその下にマークが書いてあります。下の四角の中の形はどのカードを並べてできているのかを考え、その場所にお手本と同じマークをかきましょう。

※1. このプリントは、しながわ・目黒こどもスクールのウェブサイトでダウンロードができます。無断複写・引用はご遠慮ください。
※2. このプリントを活用したオンライン授業のスケジュールは、しながわ・目黒こどもスクールのウェブサイトでご確認ください。

ICT 教育の小学校受験
しながわ・目黒こどもスクール
© こどもスクール ltd.

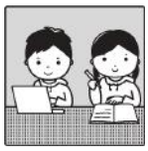

おうちで、やろう。

Study at home. 小学校受験の家庭学習教材

図形：置き換え 23

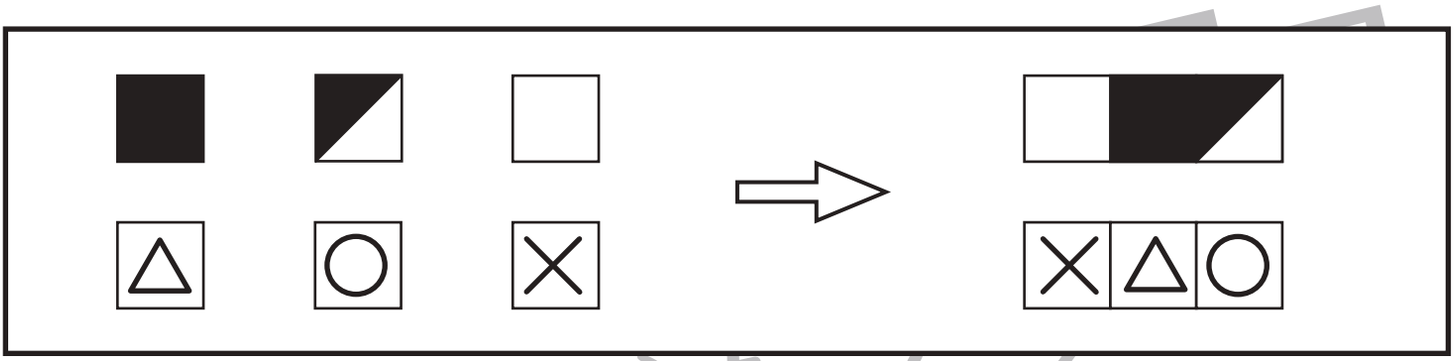

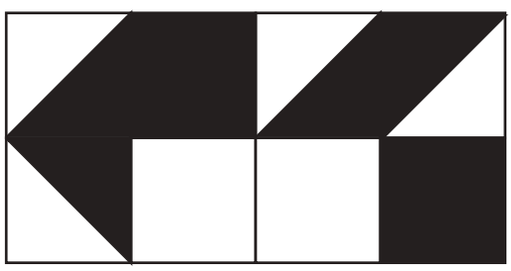

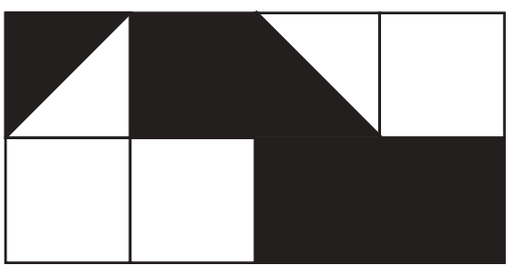

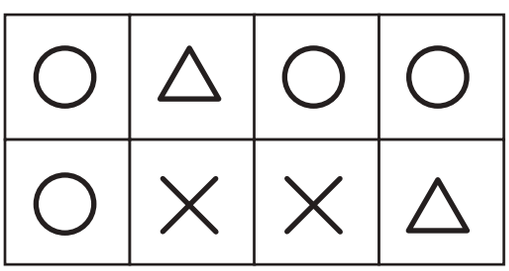

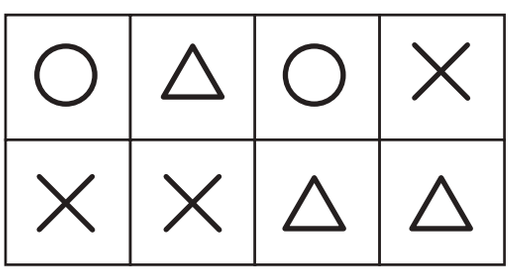

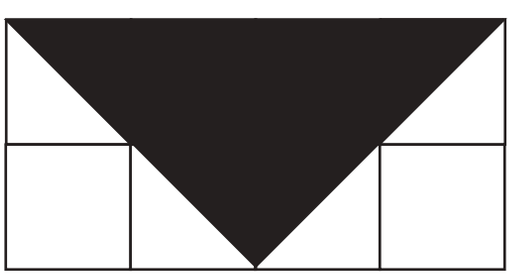

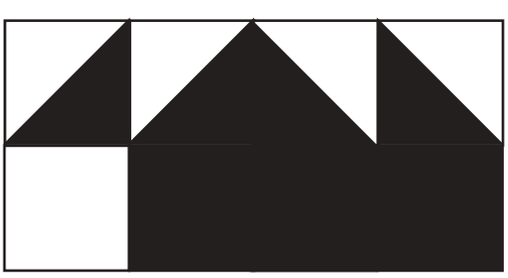

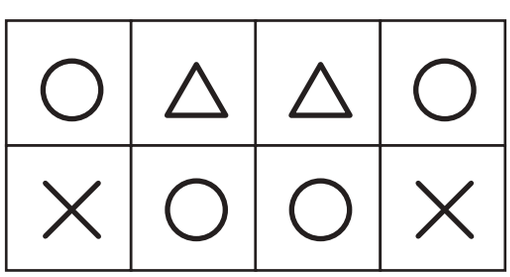

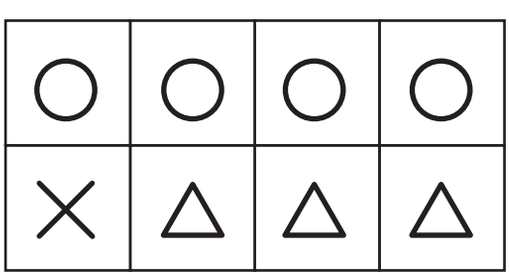

上の四角はお手本です。左側に書いてある３種類のカードをいくつか使って模様をつくります。その右側は３種類のカードをどのように並べたか、並べた順にその下にマークが書いてあります。下の四角の中の形はどのカードを並べてできているのかを考え、その場所にお手本と同じマークをかきましょう。

※1. このプリントは、しながわ・目黒こどもスクールのウェブサイトでダウンロードができます。無断複写・引用はご遠慮ください。
※2. このプリントを活用したオンライン授業のスケジュールは、しながわ・目黒こどもスクールのウェブサイトでご確認ください。

ICT 教育の小学校受験
しながわ・目黒こどもスクール
© こどもスクール ltd.

おうちで、やろう。
Study at home. 小学校受験の家庭学習教材

図形：反転 16

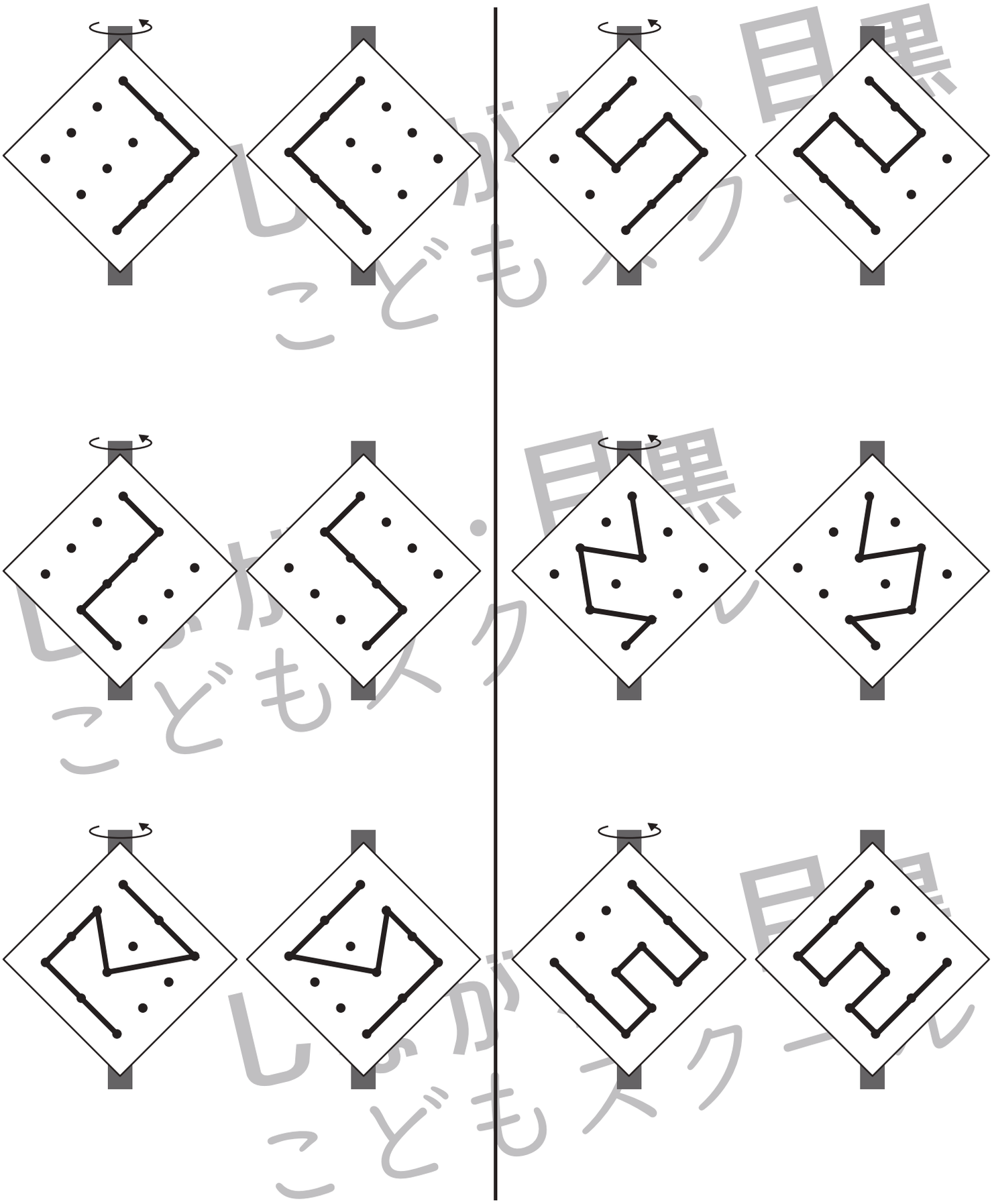

左のお手本を上の矢印の向きに回して裏返した時の見え方を考えて、左の四角にかきます。

しながわ・目黒こどもスクール

※1. このプリントは、しながわ・目黒こどもスクールのウェブサイトでダウンロードができます。無断複写・引用はご遠慮ください。
※2. このプリントを活用したオンライン授業のスケジュールは、しながわ・目黒こどもスクールのウェブサイトでご確認ください。

ICT 教育の小学校受験
しながわ・目黒こどもスクール
© こどもスクール ltd.

おうちで、やろう。
Study at home. 小学校受験の家庭学習教材

図形：反転 17

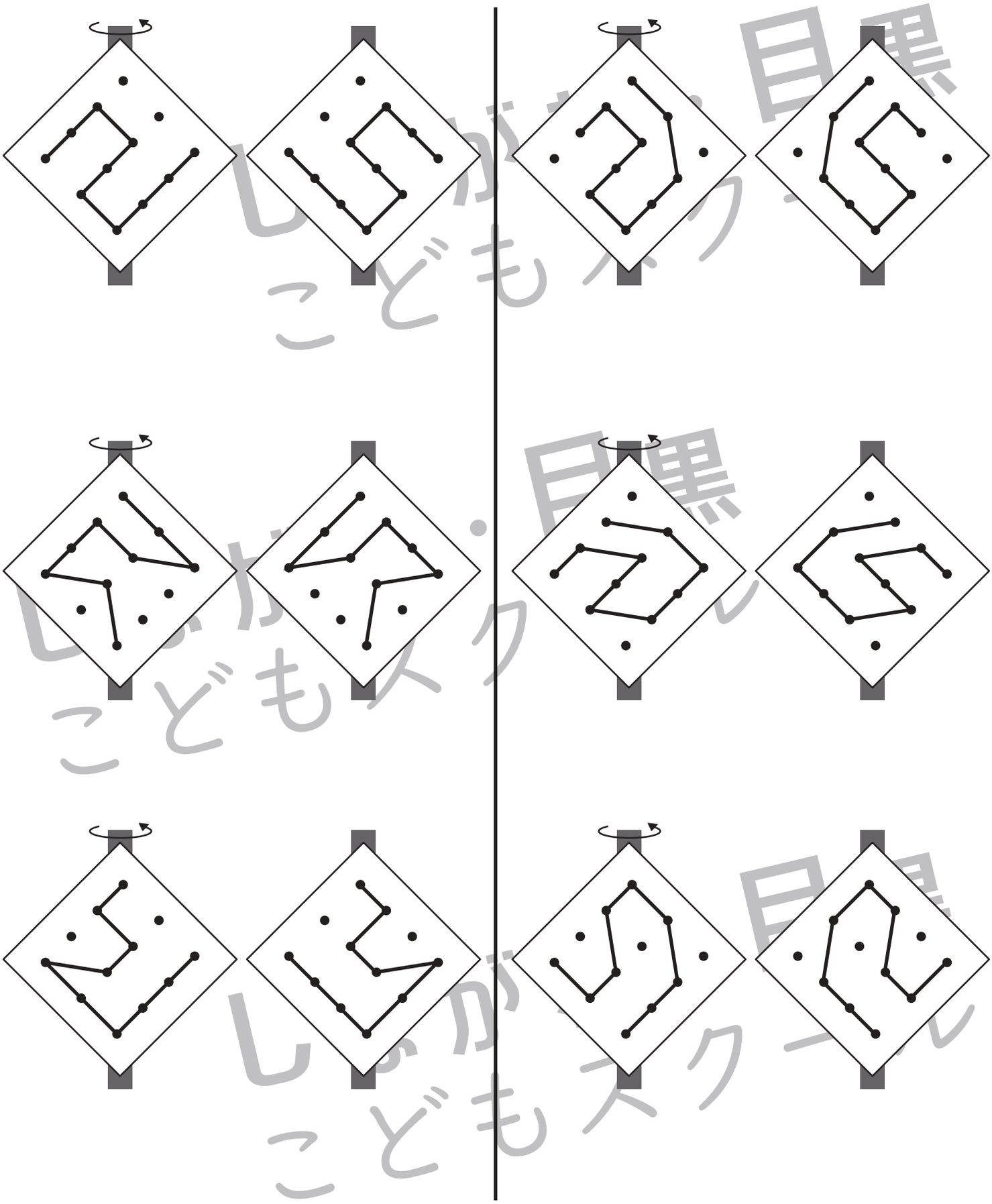

左のお手本を上の矢印の向きに回して裏返した時の見え方を考えて、左の四角にかきます。

しながわ・目黒こどもスクール

※1. このプリントは、しながわ・目黒こどもスクールのウェブサイトでダウンロードができます。無断複写・引用はご遠慮ください。
※2. このプリントを活用したオンライン授業のスケジュールは、しながわ・目黒こどもスクールのウェブサイトでご確認ください。
ICT 教育の小学校受験 しながわ・目黒こどもスクール
© こどもスクール ltd.