おうちで、やろう。
Study at home. 小学校受験の家庭学習教材

指示の聞き取り３

それぞれお話をよく聞いて問題に取り組みます。お話は一度しか読みませんのでしっかり聞きましょう。
①一番大きい△を黄色、一番小さい○を緑、真ん中の大きさの□を青で塗ります。
②それぞれ一番小さい形を赤で塗ります。

①

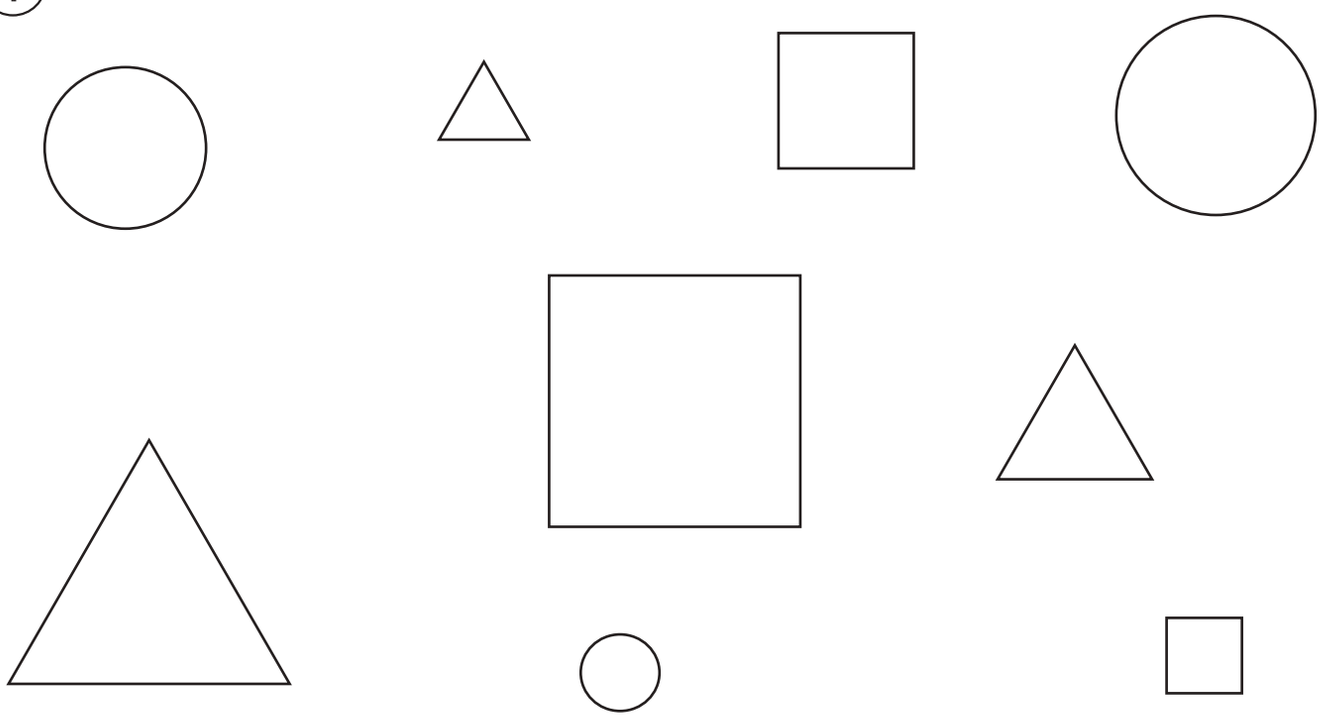

②

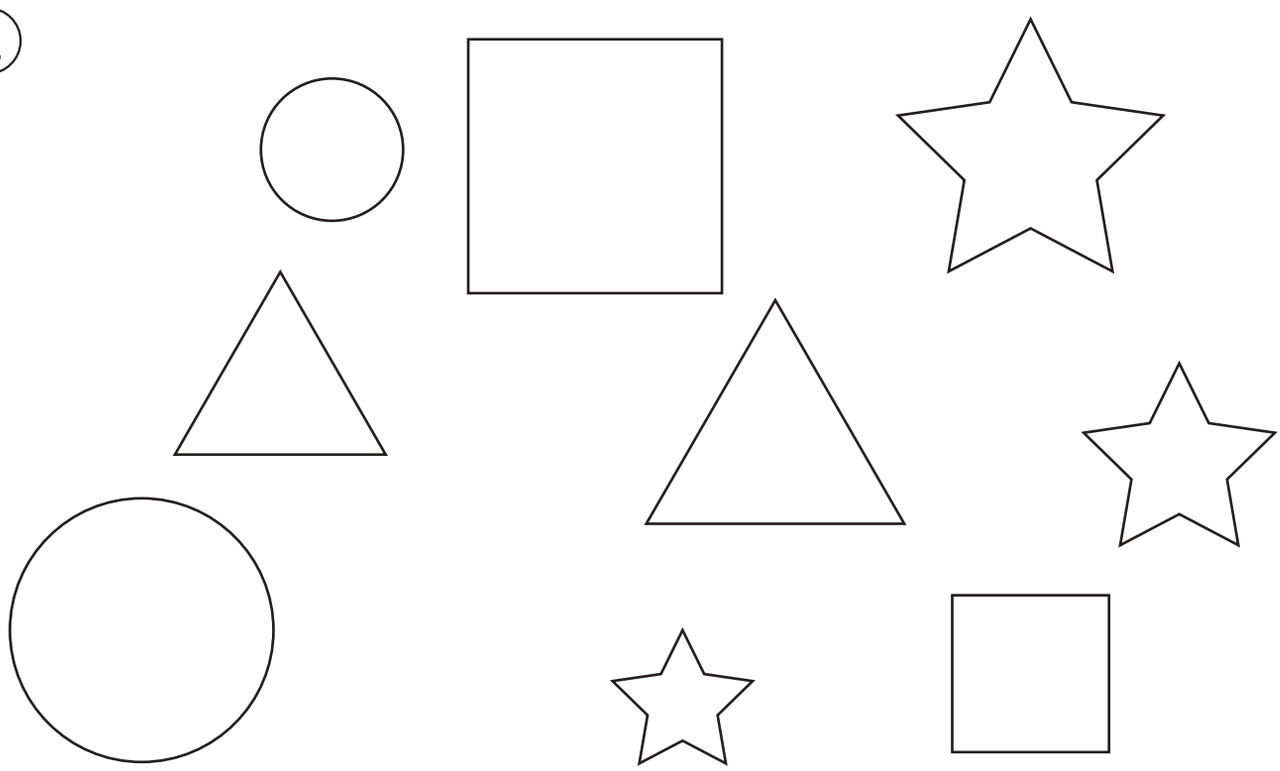

※1. このプリントは、しながわ・目黒こどもスクールのウェブサイトでダウンロードができます。無断複写・引用はご遠慮ください。
※2. このプリントを活用したオンライン授業のスケジュールは、しながわ・目黒こどもスクールのウェブサイトでご確認ください。
ICT 教育の小学校受験
しながわ・目黒こどもスクール
© こどもスクール Ltd.

おうちで、やろう。

Study at home. 小学校受験の家庭学習教材

言語：しりとり３

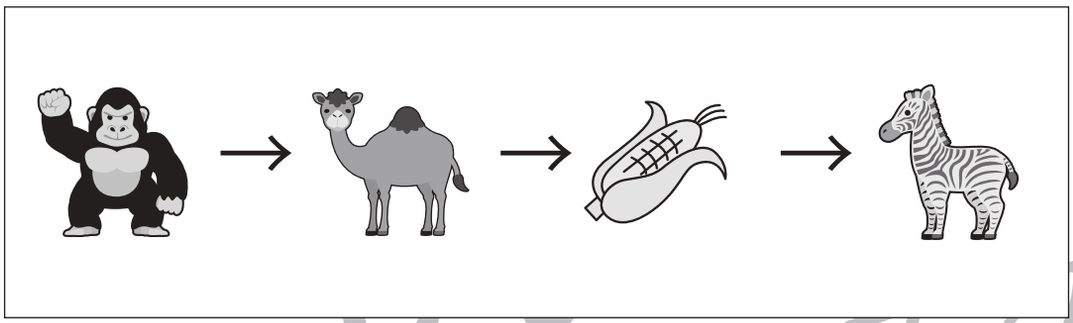

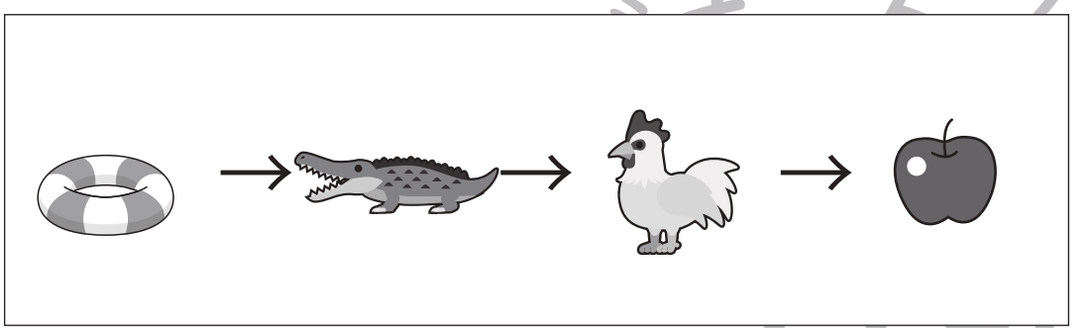

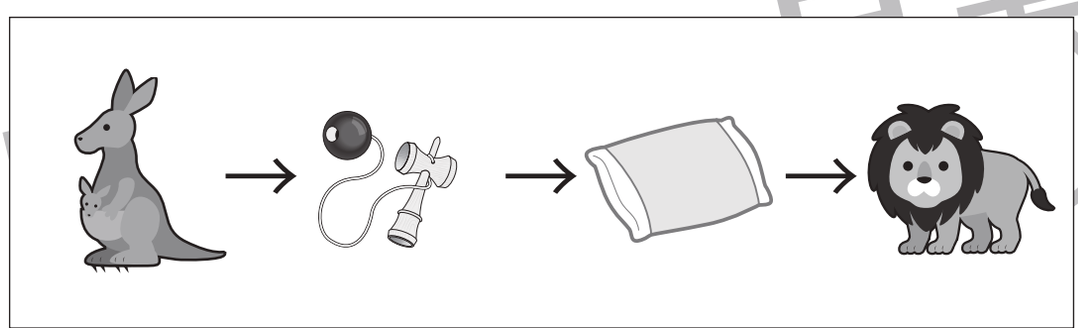

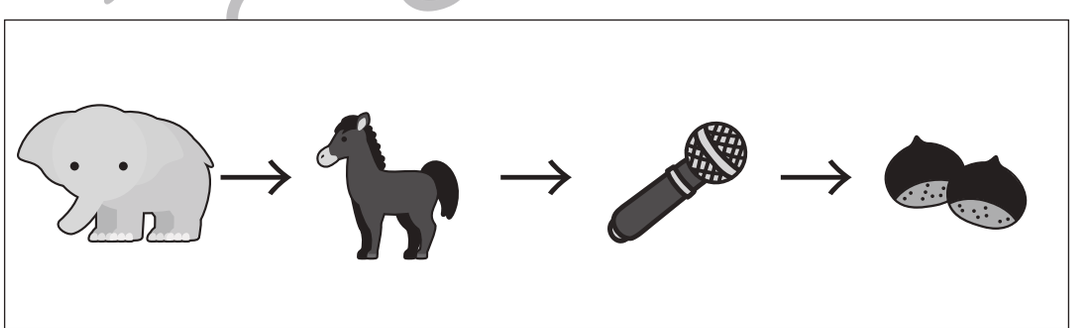

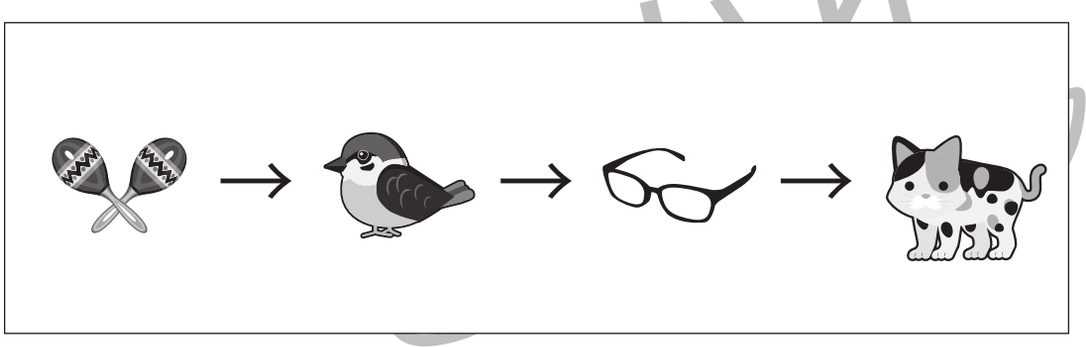

左から順番にしりとりをします。最後までしりとりでつながるときは○、つながらないときは × を一番右の四角の中にかきます。

※１. このプリントは、しながわ・目黒こどもスクールのウェブサイトでダウンロードができます。無断複写・引用はご遠慮ください。
※２. このプリントを活用したオンライン授業のスケジュールは、しながわ・目黒こどもスクールのウェブサイトでご確認ください。

ICT 教育の小学校受験
しながわ・目黒こどもスクール
© こどもスクール Ltd.

おうちで、やろう。
Study at home. 小学校受験の家庭学習教材

図形：移動６

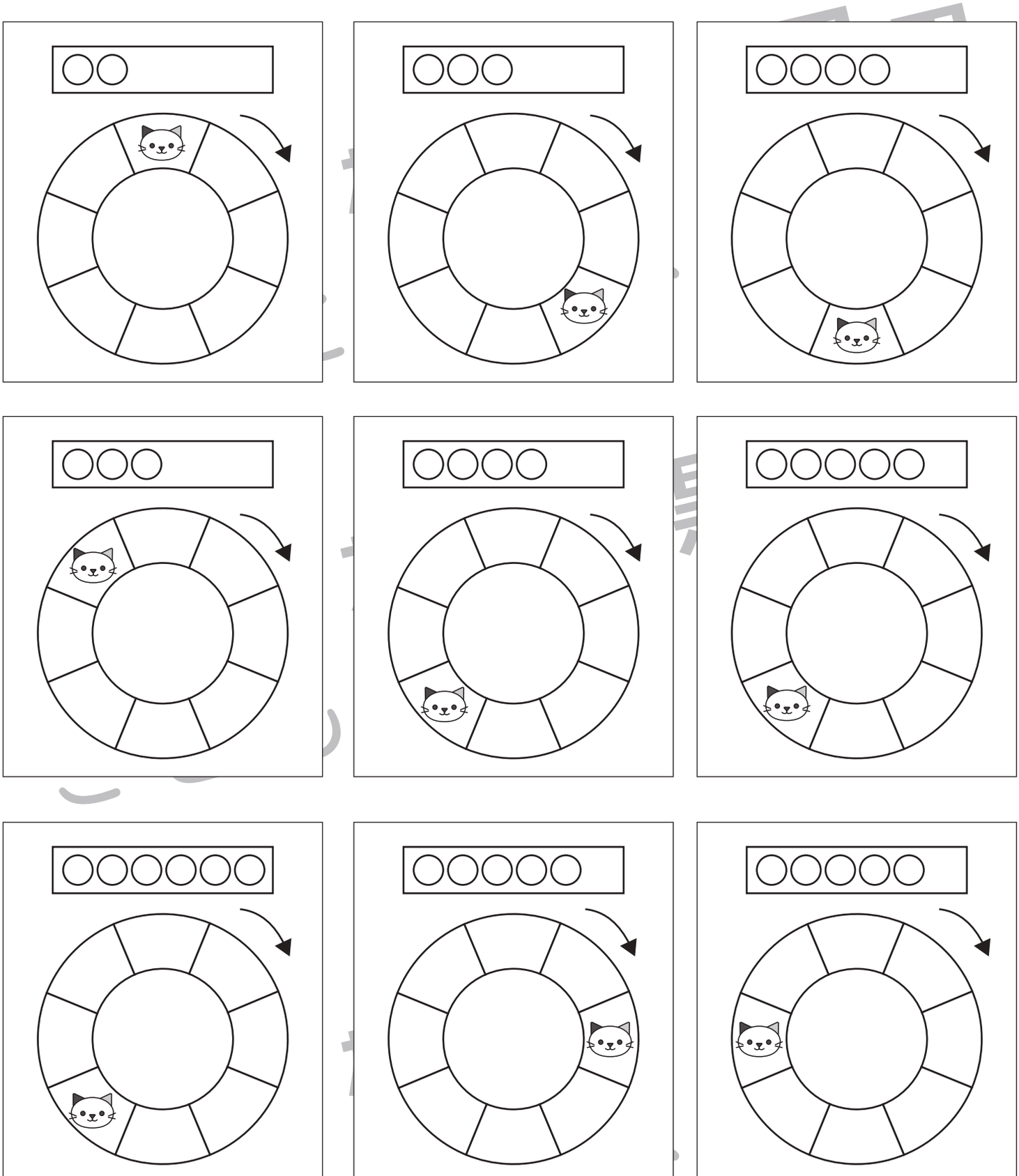

ネコはマスを上の四角の中の〇の数だけ矢印の方向に動きます。約束通りに進んだあとにネコがいる場所を塗ります。

※1. このプリントは、しながわ・目黒こどもスクールのウェブサイトでダウンロードができます。無断複写・引用はご遠慮ください。
※2. このプリントを活用したオンライン授業のスケジュールは、しながわ・目黒こどもスクールのウェブサイトでご確認ください。

ICT 教育の小学校受験
しながわ・目黒こどもスクール
© こどもスクール ltd.

図形：移動７

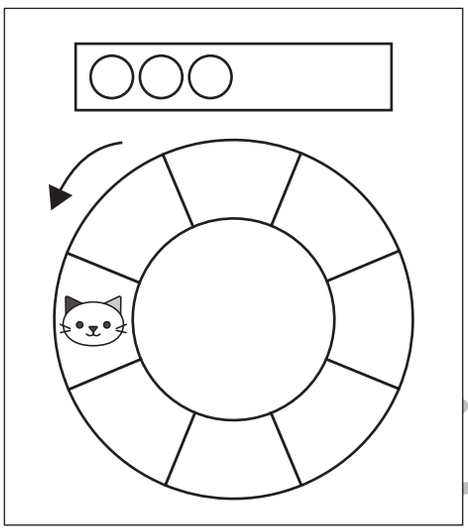

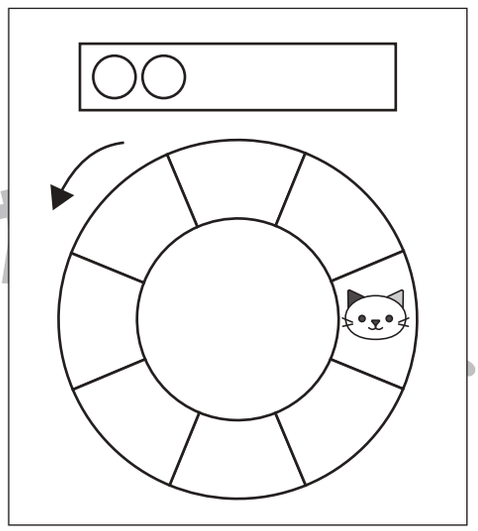

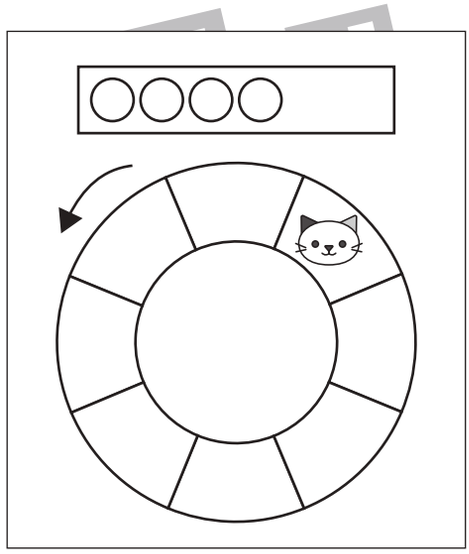

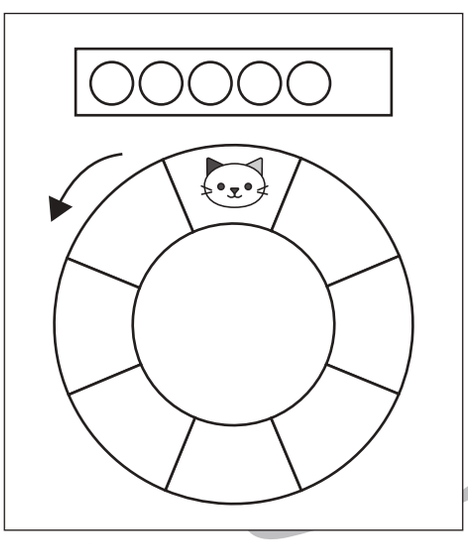

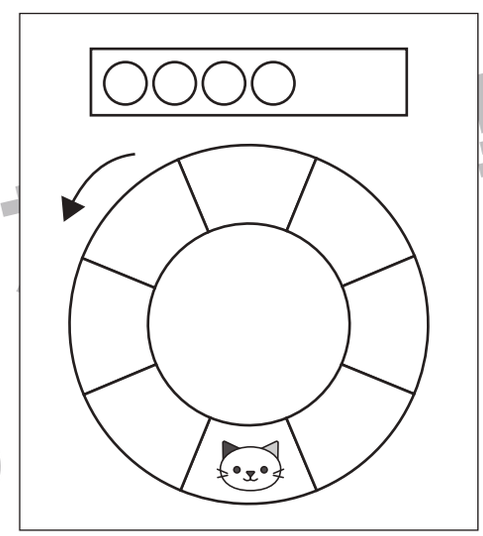

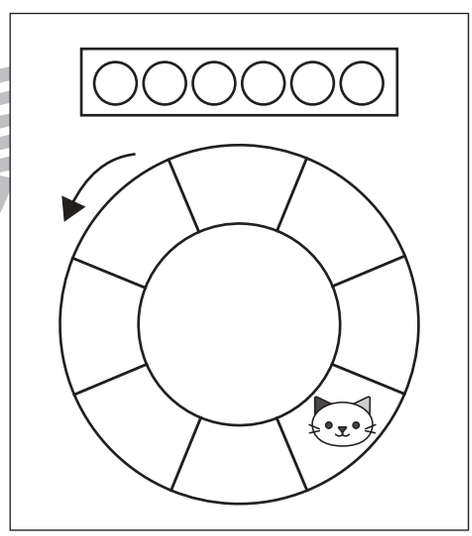

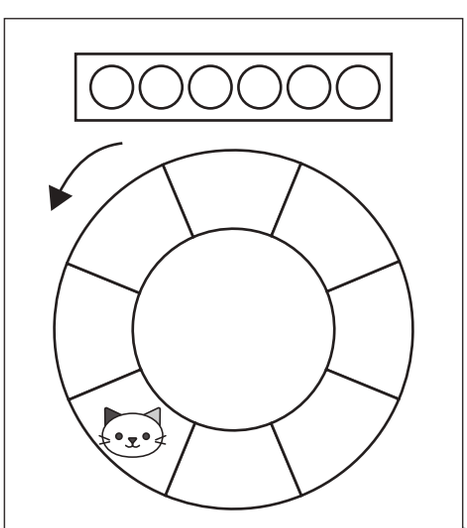

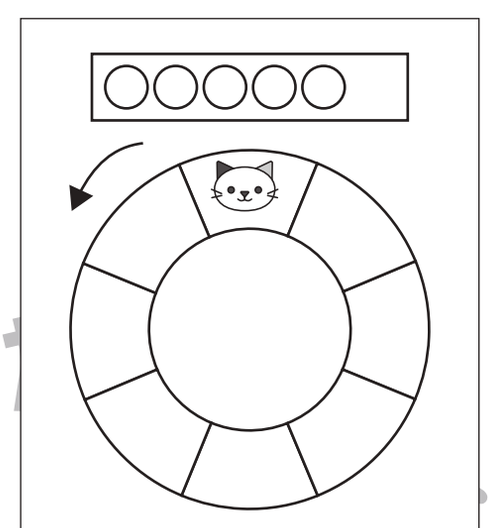

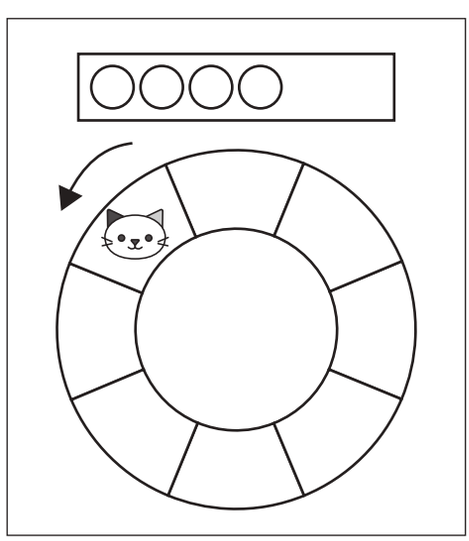

ネコはマスを上の四角の中の〇の数だけ矢印の方向に動きます。約束通りに進んだあとにネコがいる場所を塗ります。

※1. このプリントは、しながわ・目黒こどもスクールのウェブサイトでダウンロードができます。無断複写・引用はご遠慮ください。
※2. このプリントを活用したオンライン授業のスケジュールは、しながわ・目黒こどもスクールのウェブサイトでご確認ください。

ICT 教育の小学校受験
しながわ・目黒こどもスクール
© こどもスクール ltd.

図形：移動８

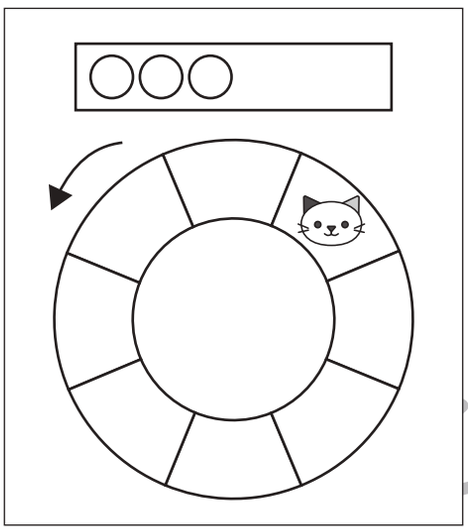

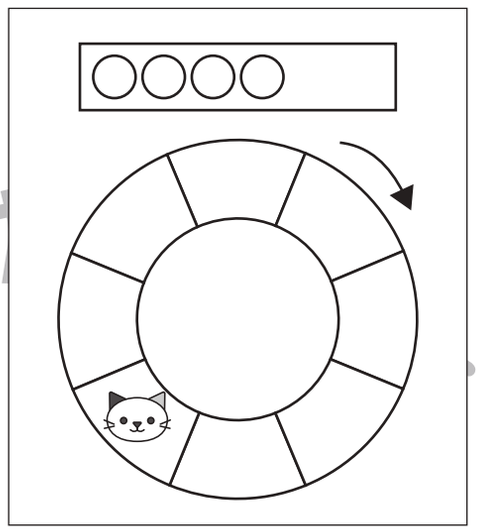

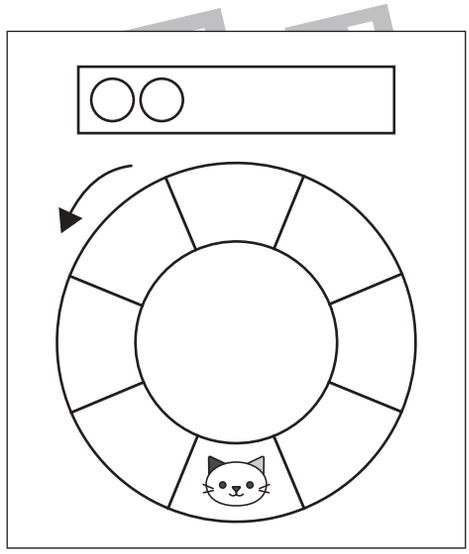

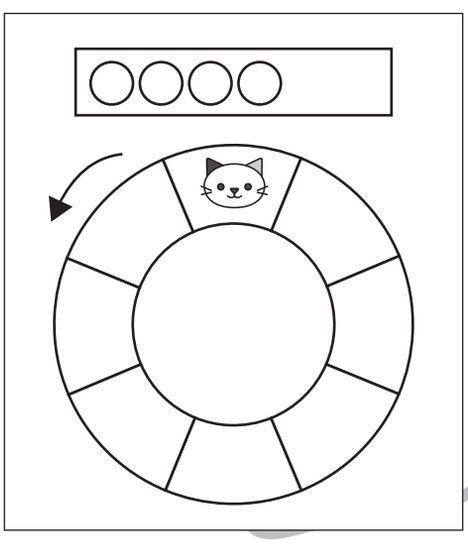

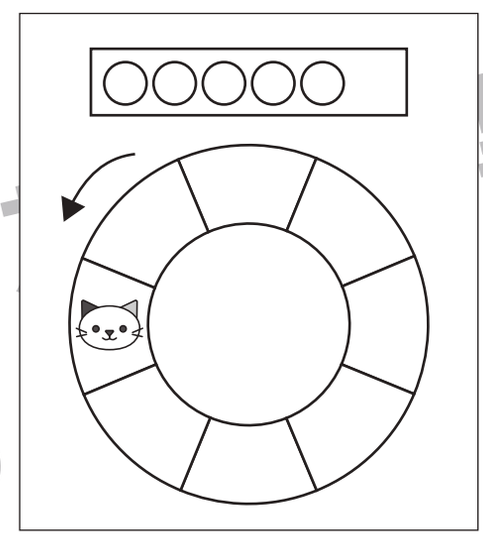

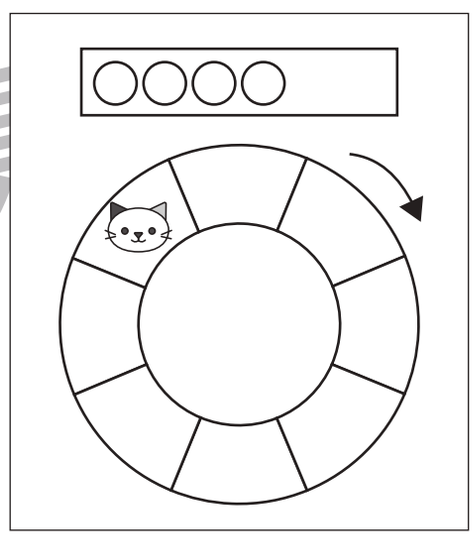

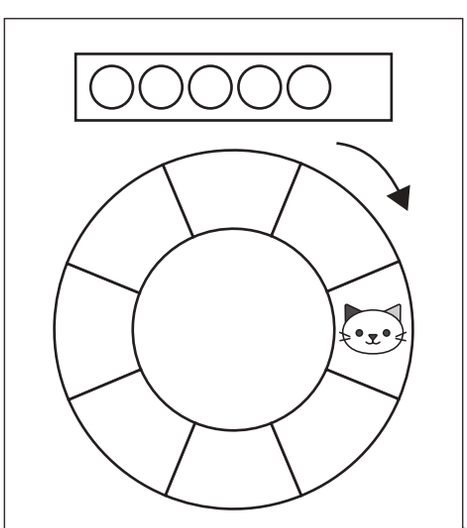

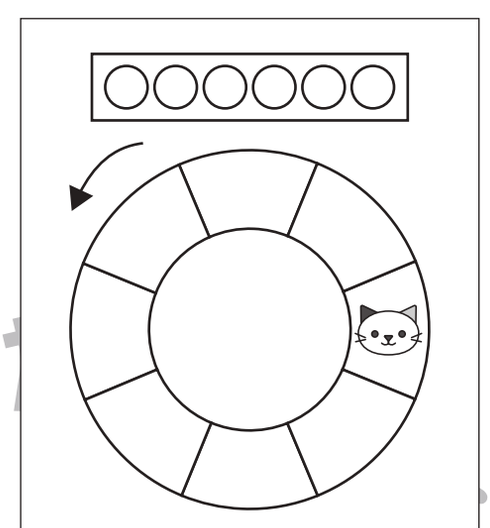

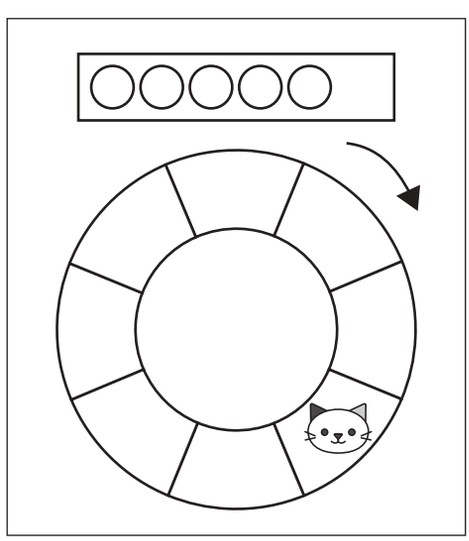

ネコはマスを上の四角の中の〇の数だけ矢印の方向に動きます。約束通りに進んだあとにネコがいる場所を塗ります。

※1. このプリントは、しながわ・目黒こどもスクールのウェブサイトでダウンロードができます。無断複写・引用はご遠慮ください。
※2. このプリントを活用したオンライン授業のスケジュールは、しながわ・目黒こどもスクールのウェブサイトでご確認ください。
ICT 教育の小学校受験
しながわ・目黒こどもスクール
© こどもスクール ltd.

おうちで、やろう。
Study at home. 小学校受験の家庭学習教材

図形：折り重ね５

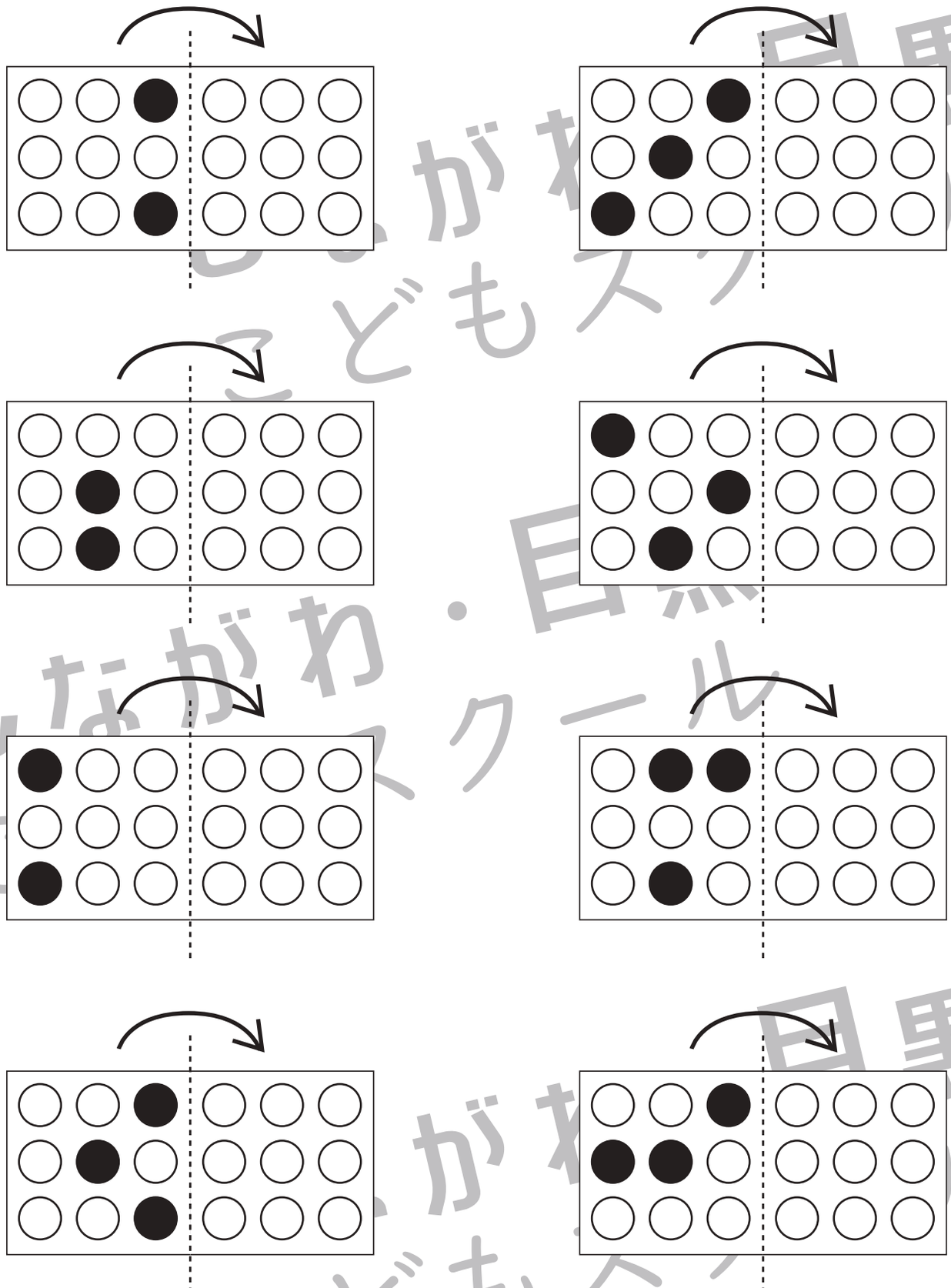

真ん中の点線で矢印の方向へ折り重ねたときの見え方を考えて右の○を塗ります。

しながわ・目黒こどもスクール

※1. このプリントは、しながわ・目黒こどもスクールのウェブサイトでダウンロードができます。無断複写・引用はご遠慮ください。
※2. このプリントを活用したオンライン授業のスケジュールは、しながわ・目黒こどもスクールのウェブサイトでご確認ください。
ICT 教育の小学校受験 しながわ・目黒こどもスクール
© こどもスクール ltd.

おうちで、やろう。
Study at home. 小学校受験の家庭学習教材

図形：折り重ね６

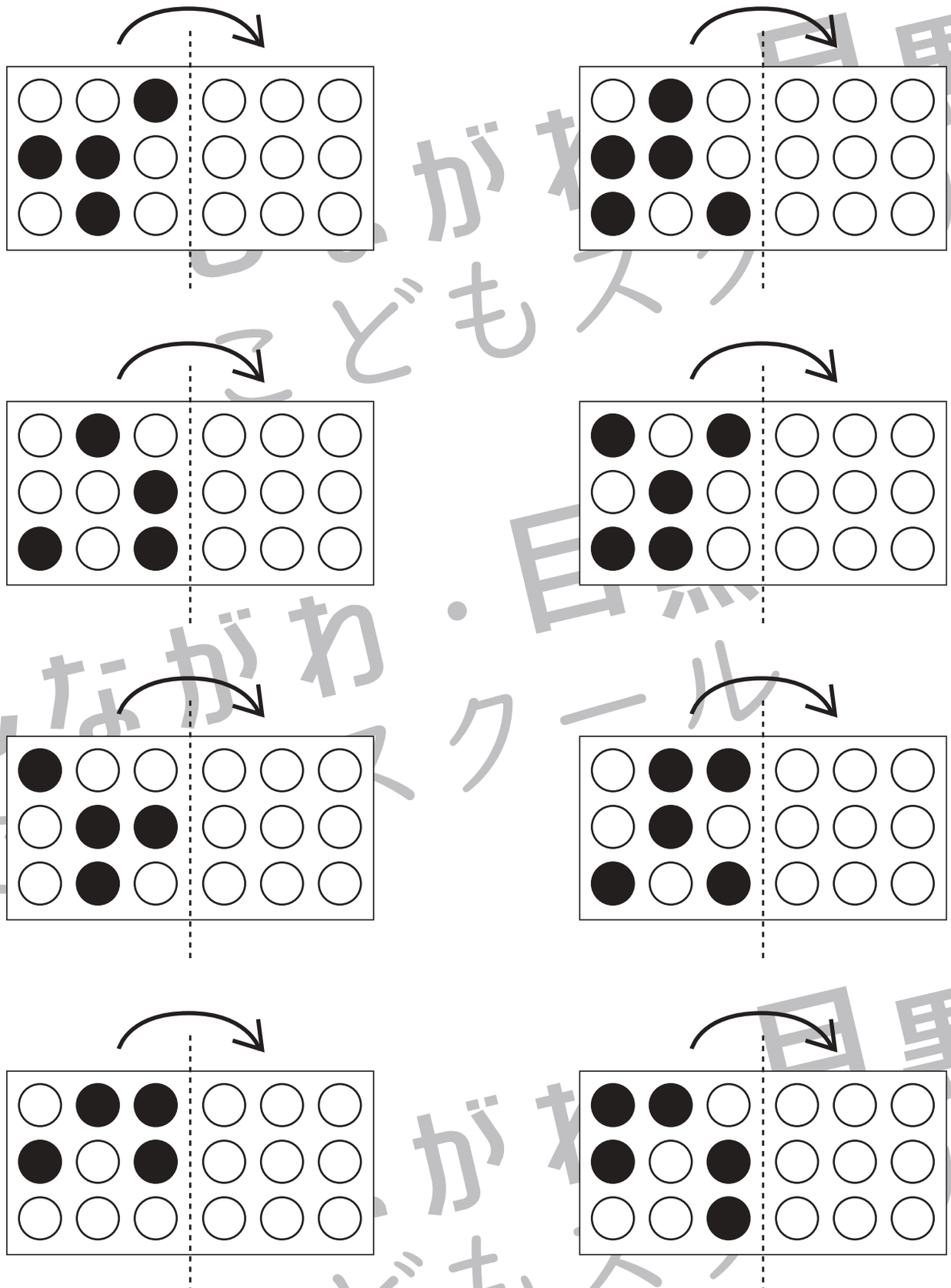

真ん中の点線で矢印の方向へ折り重ねたときの見え方を考えて右の○を塗ります。

しながわ・目黒こどもスクール

※1. このプリントは、しながわ・目黒こどもスクールのウェブサイトでダウンロードができます。無断複写・引用はご遠慮ください。
※2. このプリントを活用したオンライン授業のスケジュールは、しながわ・目黒こどもスクールのウェブサイトでご確認ください。
ICT 教育の小学校受験 しながわ・目黒こどもスクール
© こどもスクール Ltd.

おうちで、やろう。

Study at home. 小学校受験の家庭学習教材

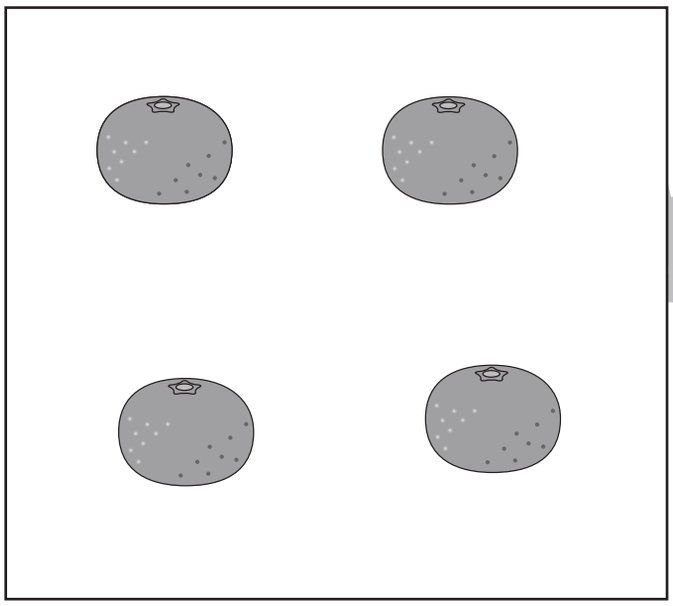

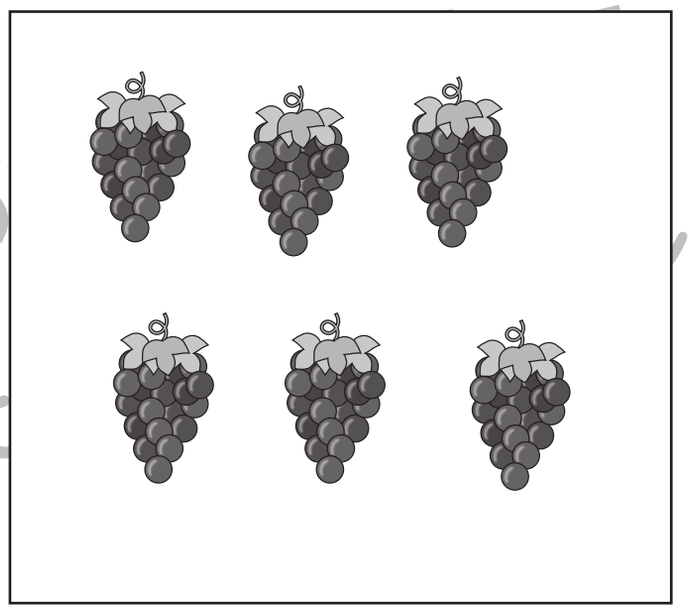

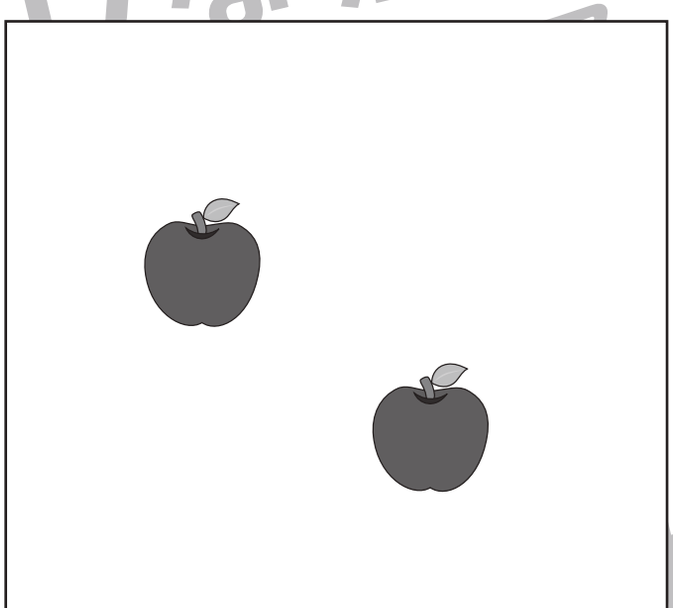

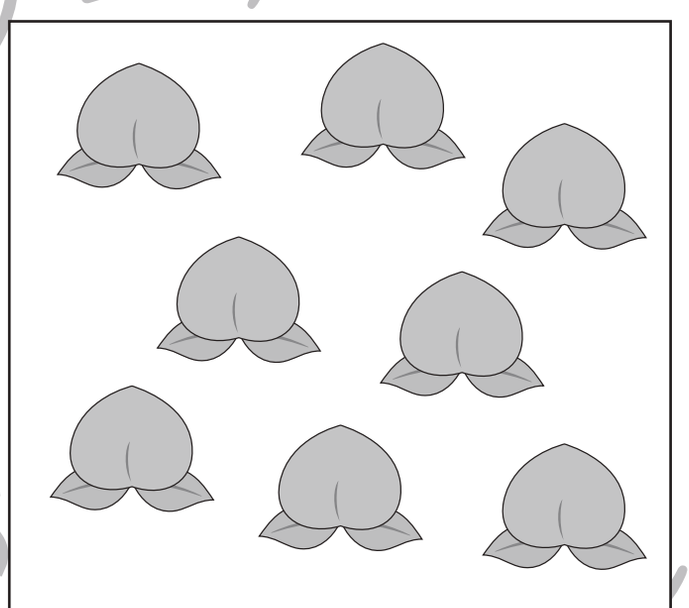

数量：分割 1

二人のお友だちで四角の中のものを仲良く同じ数に分けます。
このとき、一人いくつもらえるかを考えて、その数のだけ下の四角に〇をかきます。

しながわ・目黒こどもスクール

※1. このプリントは、しながわ・目黒こどもスクールのウェブサイトでダウンロードができます。無断複写・引用はご遠慮ください。
※2. このプリントを活用したオンライン授業のスケジュールは、しながわ・目黒こどもスクールのウェブサイトでご確認ください。

おうちで、やろう。

Study at home. 小学校受験の家庭学習教材

数量：分割２

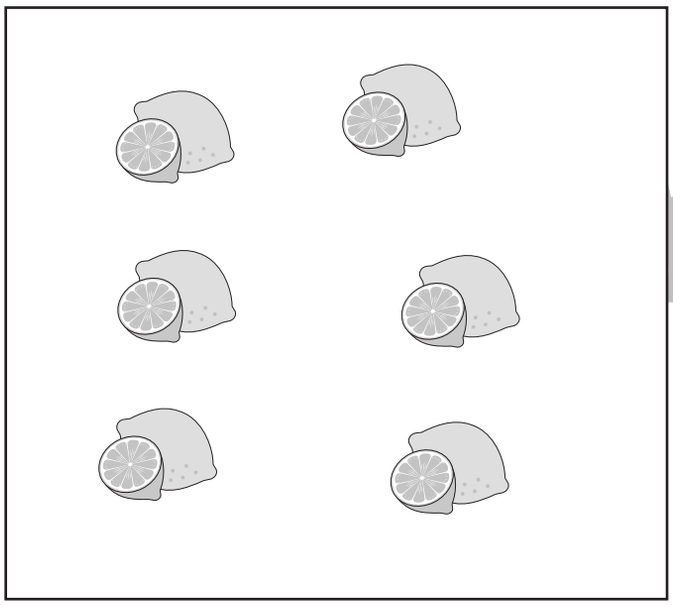

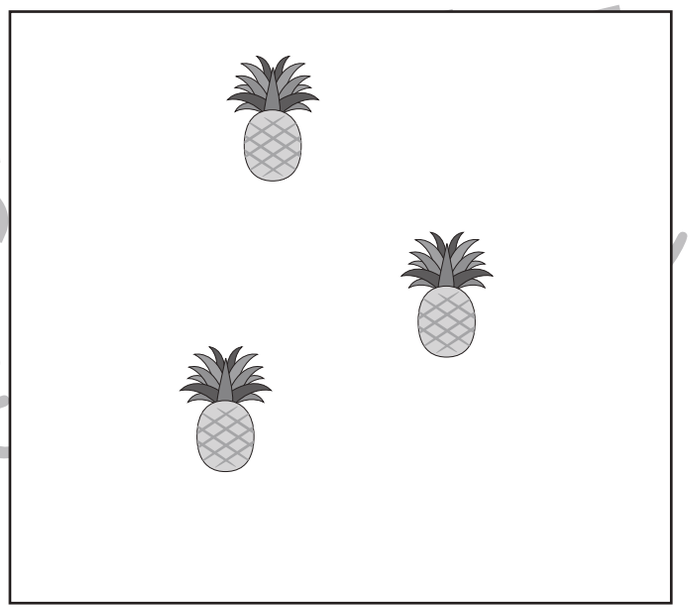

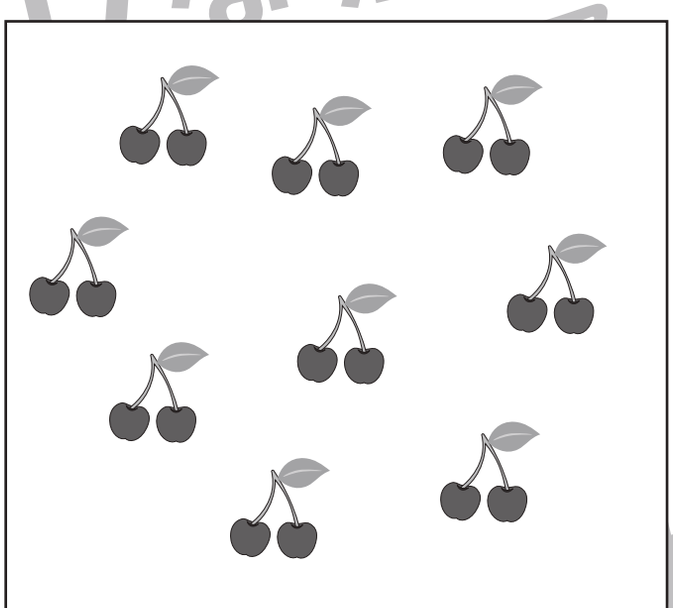

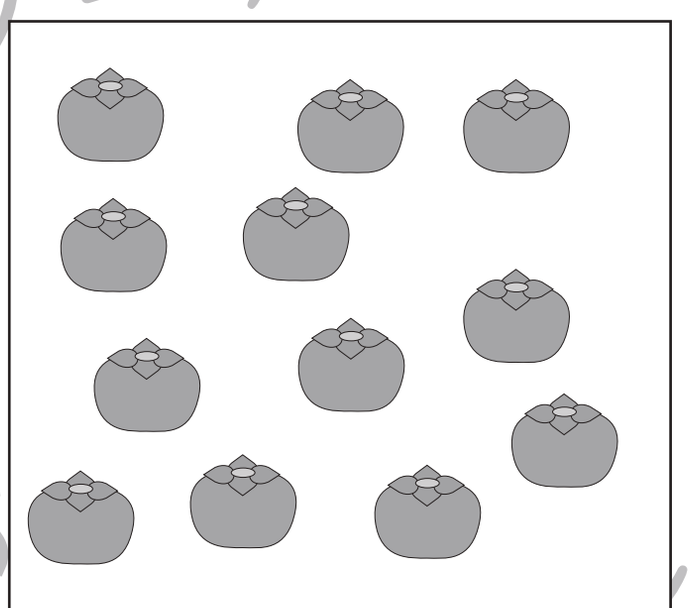

三人のお友だちで四角の中のものを仲良く同じ数に分けます。
このとき、一人いくつもらえるかを考えて、その数のだけ下の四角に〇をかきます。

※1. このプリントは、しながわ・目黒こどもスクールのウェブサイトでダウンロードができます。無断複写・引用はご遠慮ください。
※2. このプリントを活用したオンライン授業のスケジュールは、しながわ・目黒こどもスクールのウェブサイトでご確認ください。

しながわ・目黒こどもスクール
© こどもスクール ltd.

おうちで、やろう。

Study at home. 小学校受験の家庭学習教材

図形：点図形７

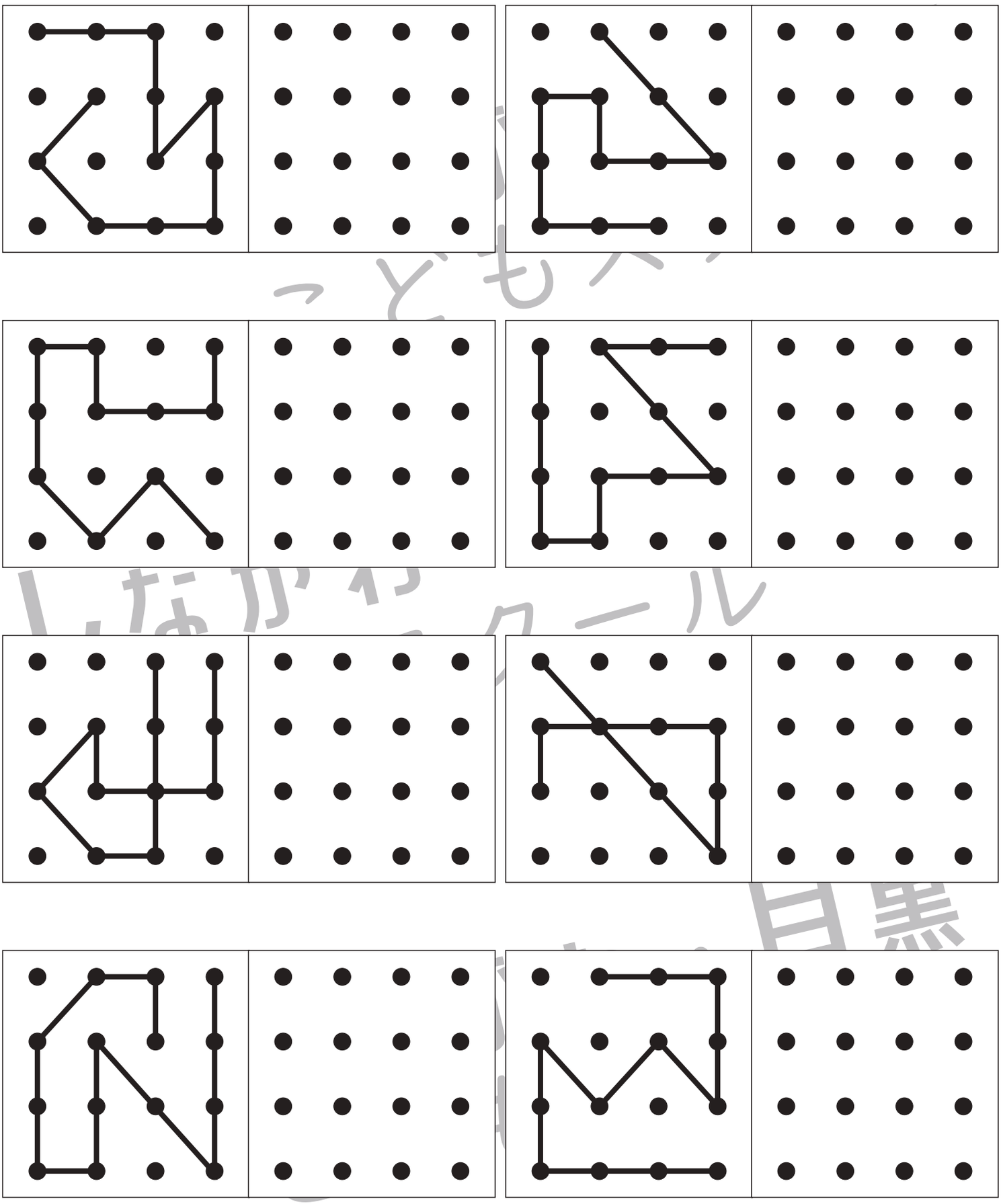

左のお手本と同じになるように右の四角に線をかきます。　※このプリントに解答はありません。

しながわ・目黒こどもスクール

※1. このプリントは、しながわ・目黒こどもスクールのウェブサイトでダウンロードができます。無断複写・引用はご遠慮ください。
※2. このプリントを活用したオンライン授業のスケジュールは、しながわ・目黒こどもスクールのウェブサイトでご確認ください。

ICT 教育の小学校受験
しながわ・目黒こどもスクール
© こどもスクール ltd.