おうちで、やろう。年中児版
Study at home. 小学校受験の家庭学習教材

常識：生物４

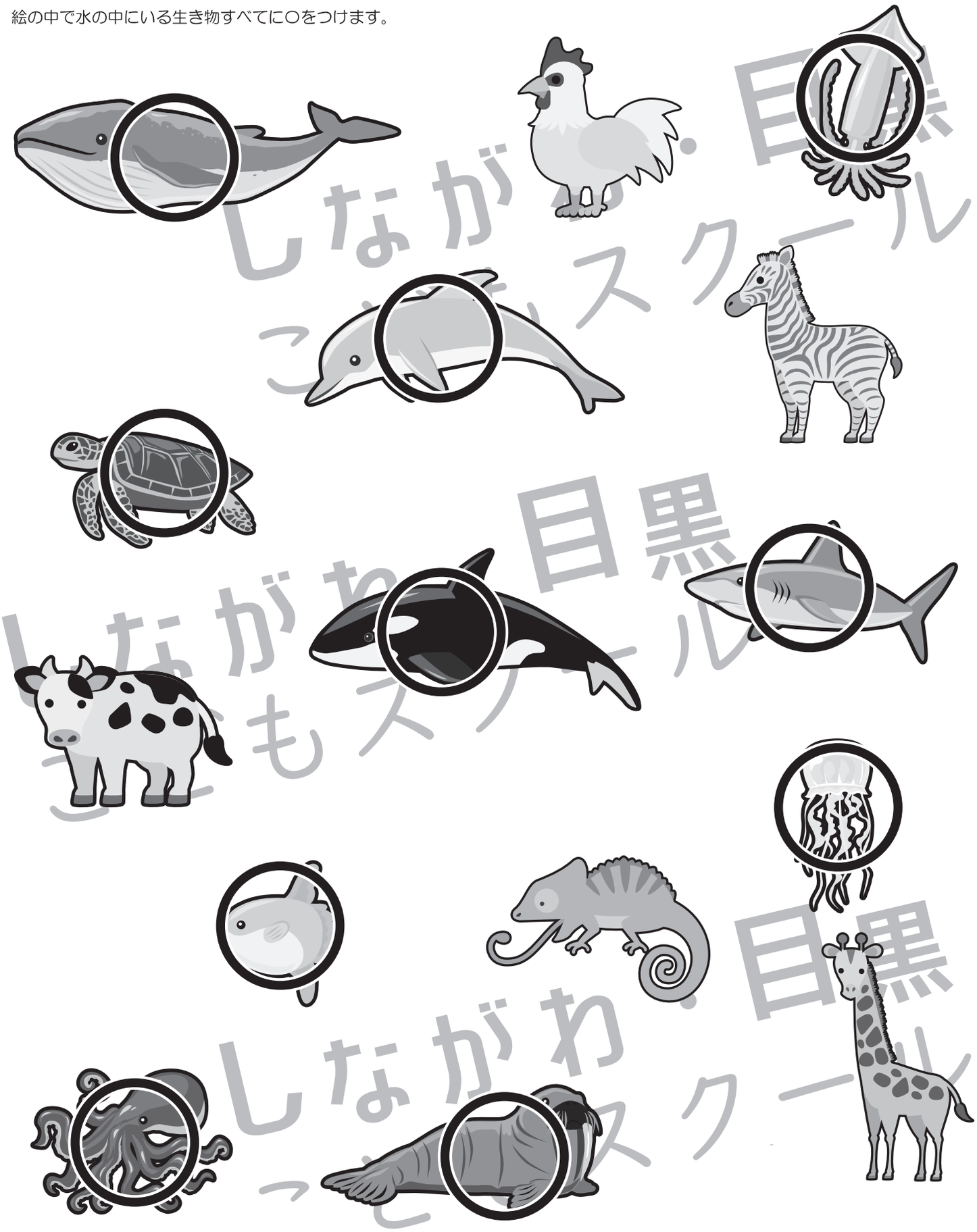

絵の中で水の中にいる生き物すべてに〇をつけます。

しながわ・目黒こどもスクール

※1. このプリントは、しながわ・目黒こどもスクールのウェブサイトでダウンロードができます。無断複写・引用はご遠慮ください。
※2. このプリントを活用したオンライン授業のスケジュールは、しながわ・目黒こどもスクールのウェブサイトでご確認ください。
ICT 教育の小学校受験
しながわ・目黒こどもスクール
© こどもスクール Ltd.

数量：広さ1

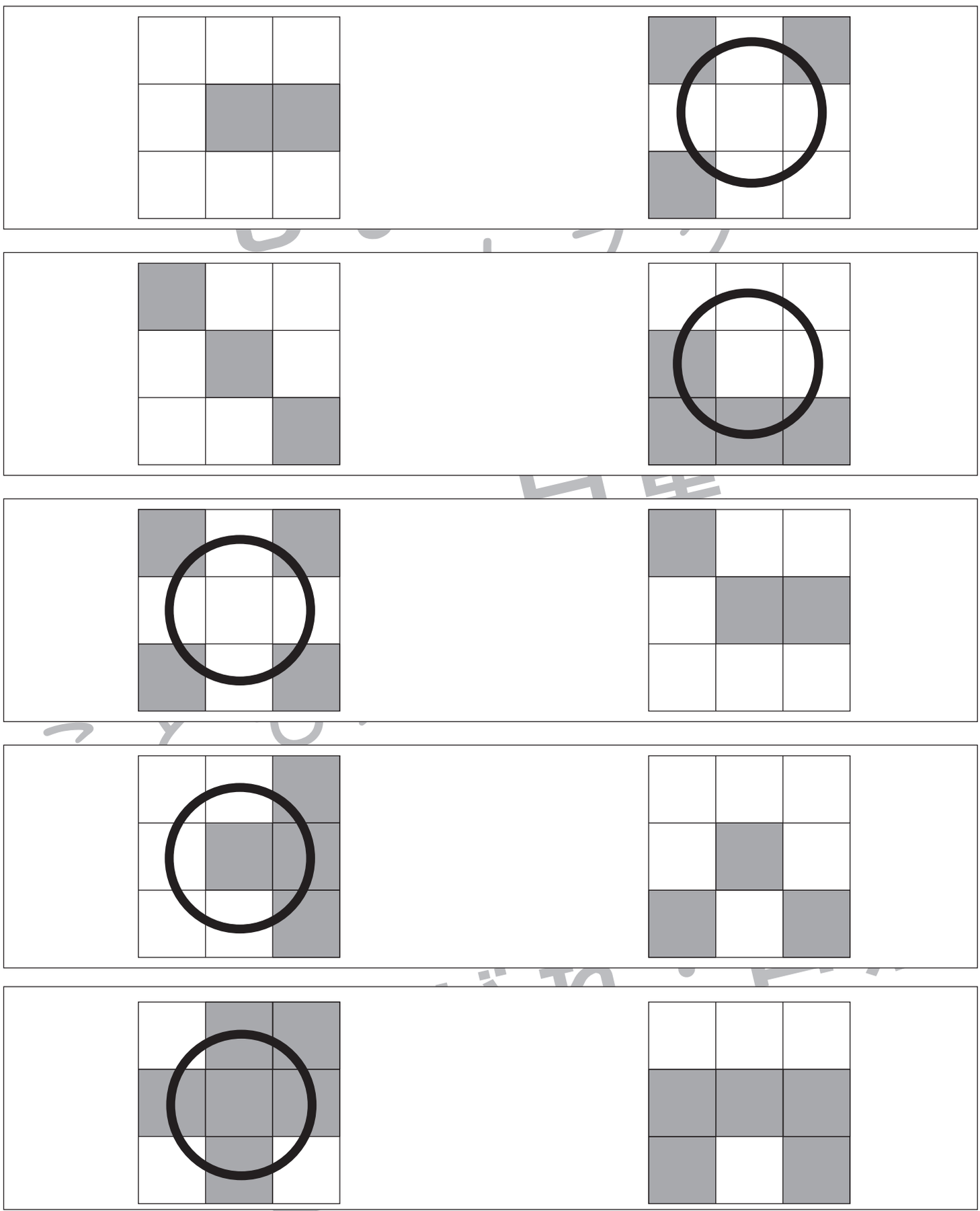

左と右の四角の中で灰色の部分が広いのはどちらですか。広い方に○をつけます。

※1. このプリントは、しながわ・目黒こどもスクールのウェブサイトでダウンロードができます。無断複写・引用はご遠慮ください。
※2. このプリントを活用したオンライン授業のスケジュールは、しながわ・目黒こどもスクールのウェブサイトでご確認ください。
ICT 教育の小学校受験
しながわ・目黒こどもスクール
© こどもスクール ltd.

数量：広さ２

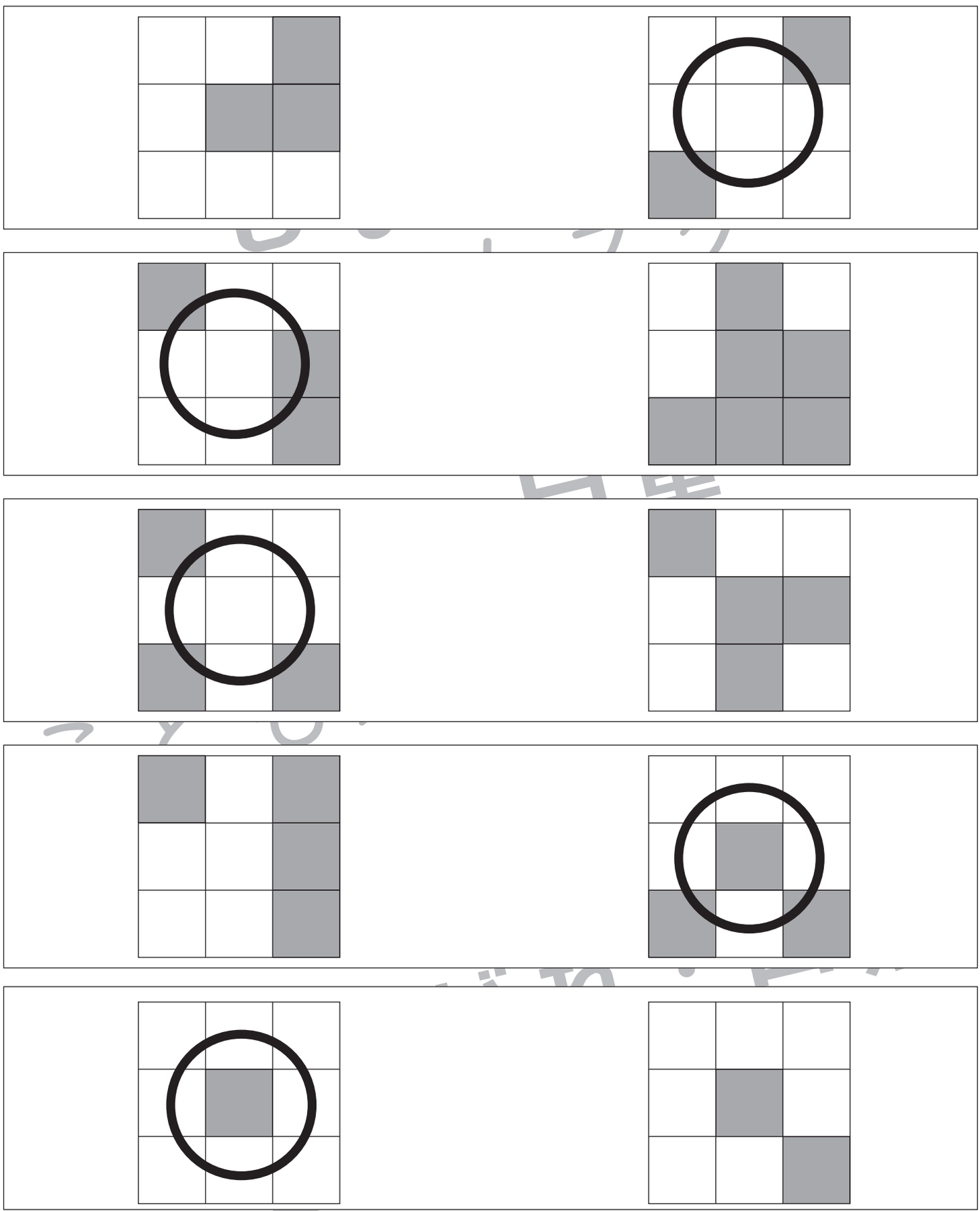

左と右の四角の中で白色の部分が広いのはどちらですか。広い方に○をつけます。

※１. このプリントは、しながわ・目黒こどもスクールのウェブサイトでダウンロードができます。無断複写・引用はご遠慮ください。
※２. このプリントを活用したオンライン授業のスケジュールは、しながわ・目黒こどもスクールのウェブサイトでご確認ください。
ICT 教育の小学校受験
しながわ・目黒こどもスクール
© こどもスクール ltd.

推理：重さ9

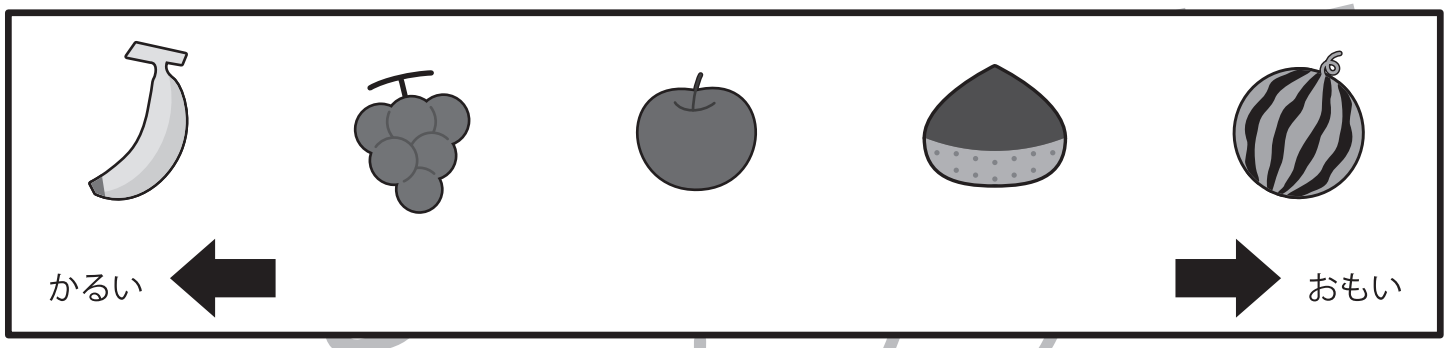

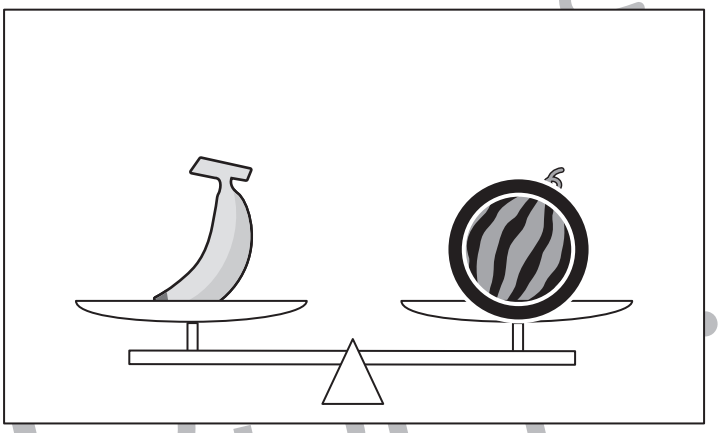

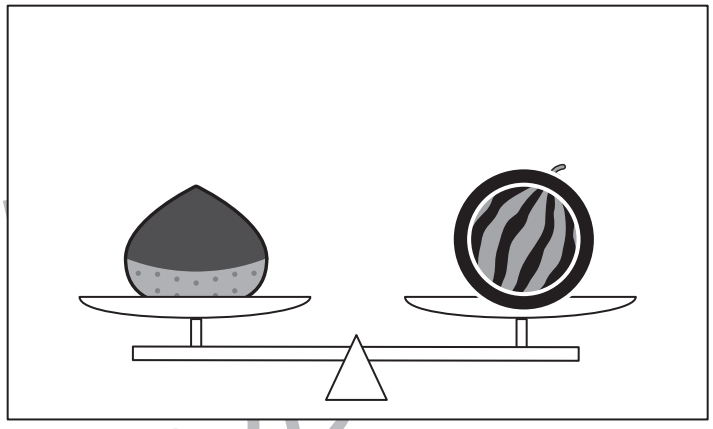

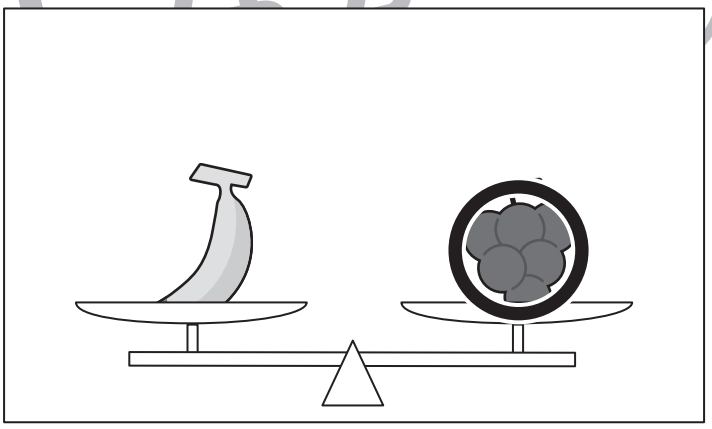

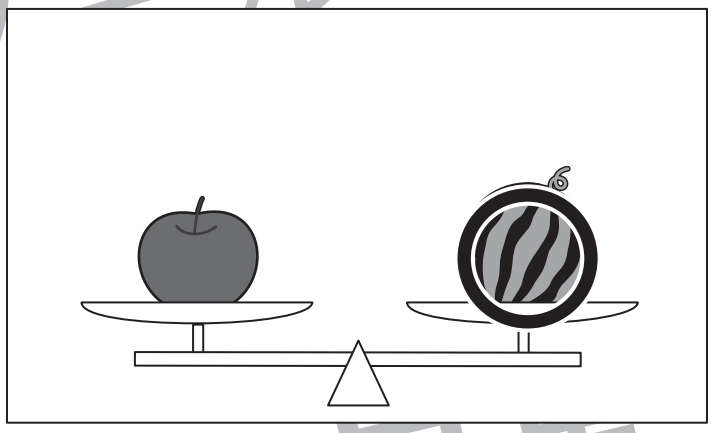

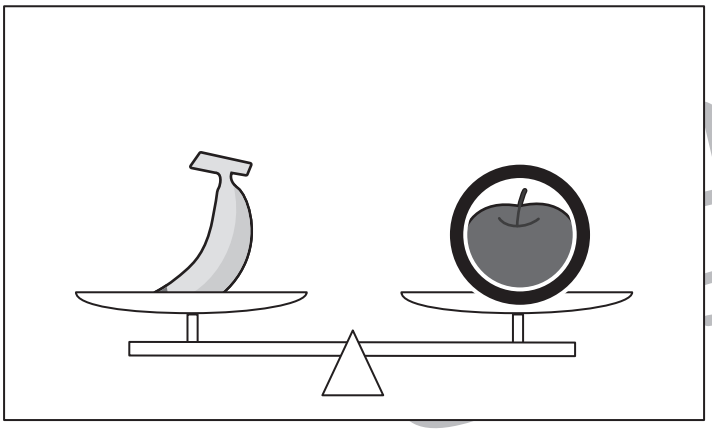

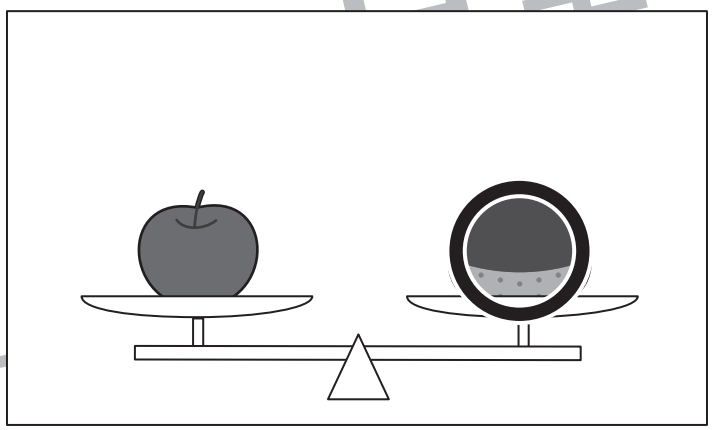

上の太い四角は約束です。一番左が軽く、一番右が重くなるように順番にならんでいます。
それぞれの食べものをシーソーを使って重さ比べをしたとき、軽くなる食べものに〇をつけます。

※1. このプリントは、しながわ・目黒こどもスクールのウェブサイトでダウンロードができます。無断複写・引用はご遠慮ください。
※2. このプリントを活用したオンライン授業のスケジュールは、しながわ・目黒こどもスクールのウェブサイトでご確認ください。
ICT 教育の小学校受験
しながわ・目黒こどもスクール
© こどもスクール Ltd.

推理：重さ 10

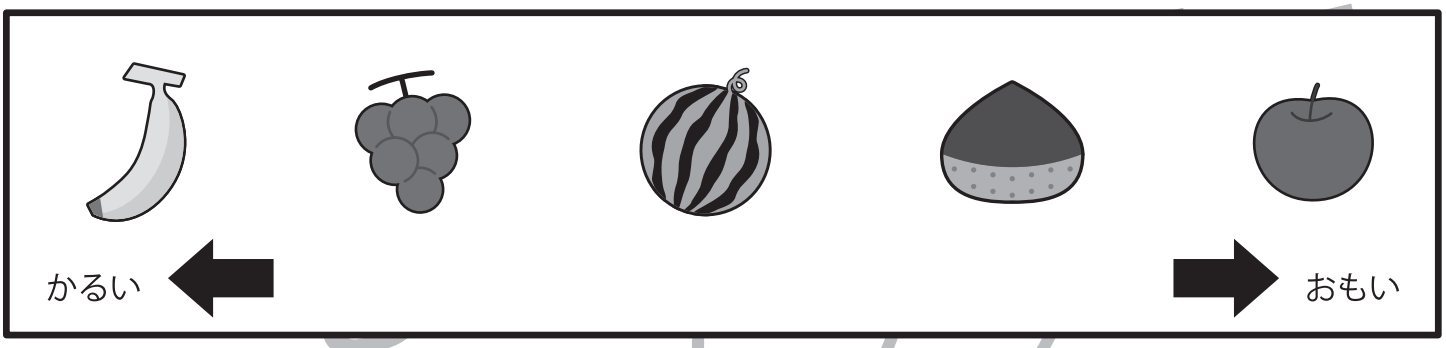

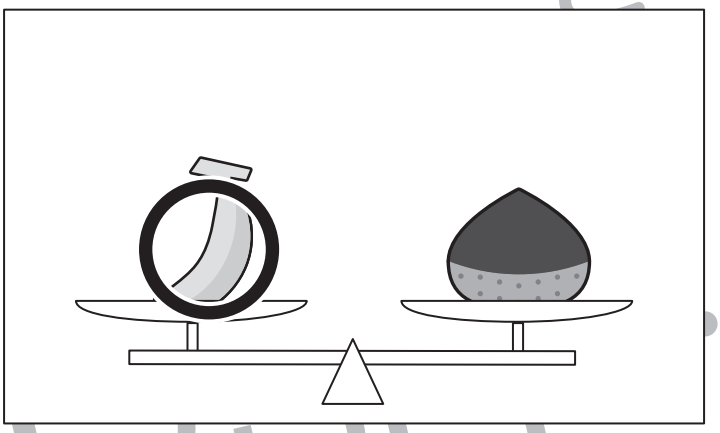

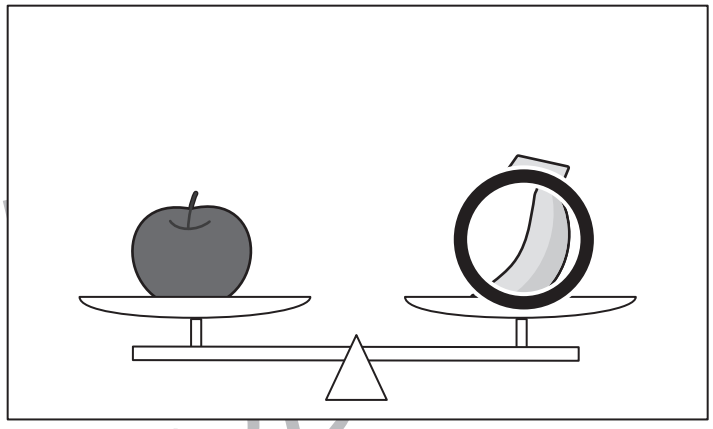

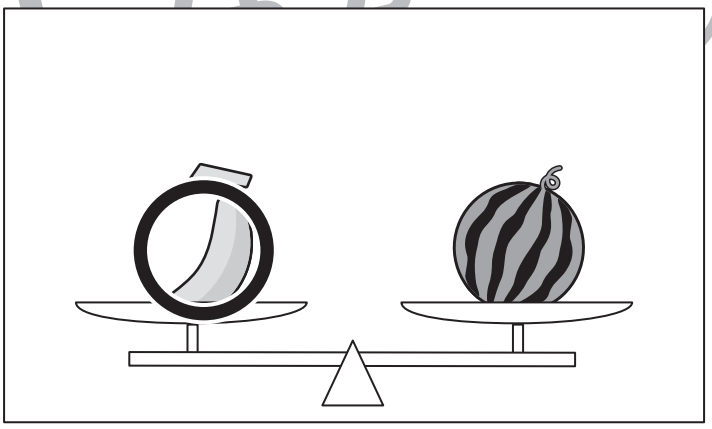

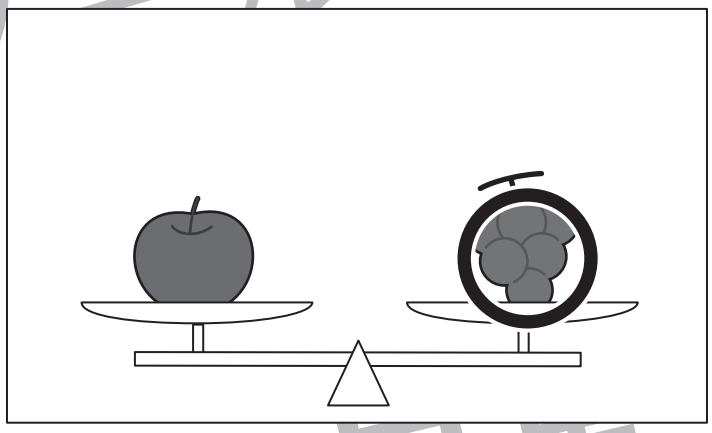

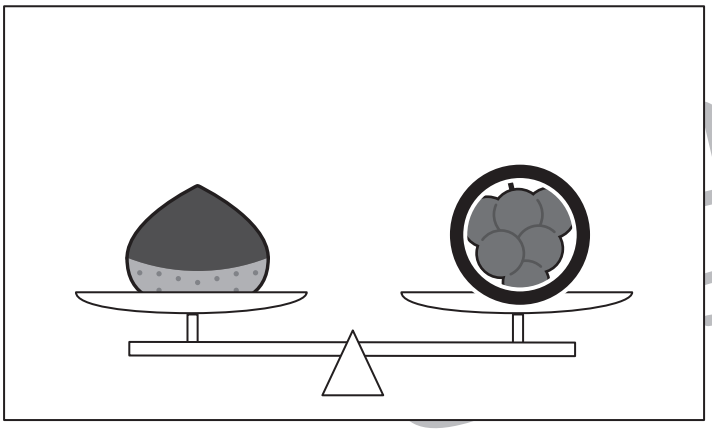

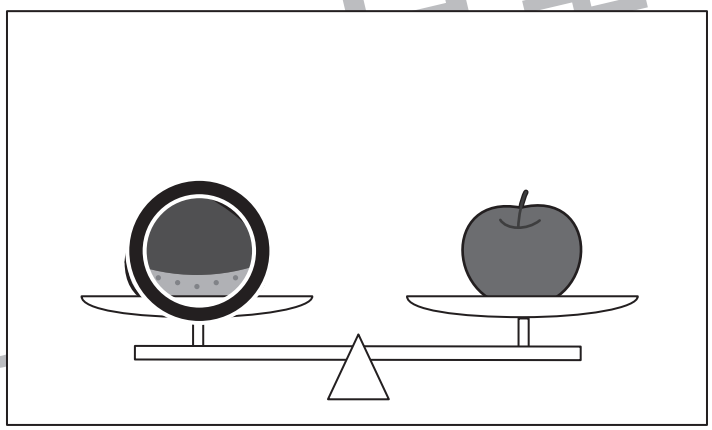

上の太い四角は約束です。一番左が軽く、一番右が重くなるように順番にならんでいます。
それぞれの食べものをシーソーを使って重さ比べをしたとき、軽くなる食べものに〇をつけます。

※1. このプリントは、しながわ・目黒こどもスクールのウェブサイトでダウンロードができます。無断複写・引用はご遠慮ください。
※2. このプリントを活用したオンライン授業のスケジュールは、しながわ・目黒こどもスクールのウェブサイトでご確認ください。
ICT 教育の小学校受験
しながわ・目黒こどもスクール
© こどもスクール Ltd.

推理：順位付け３

①～④の問題を聞いて、問題に答えます。

①

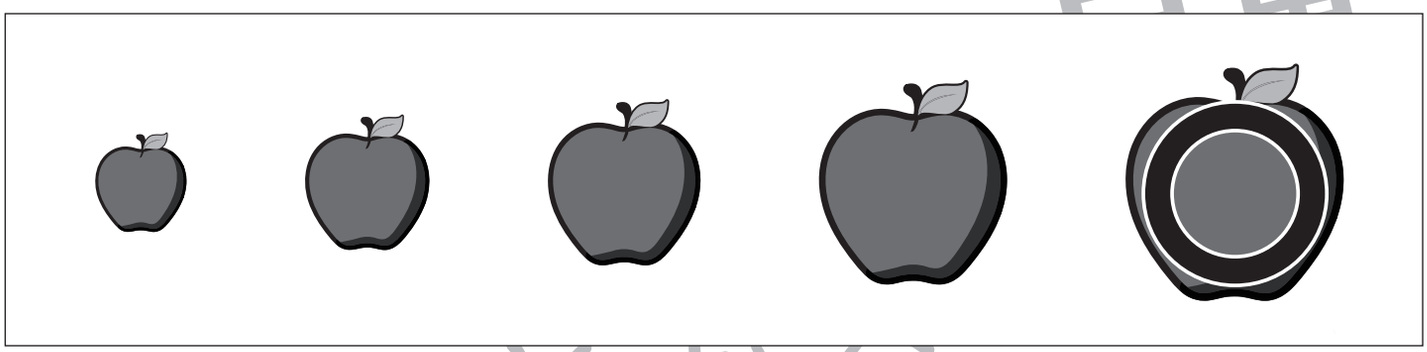

一番大きいリンゴに〇をつけます。

②

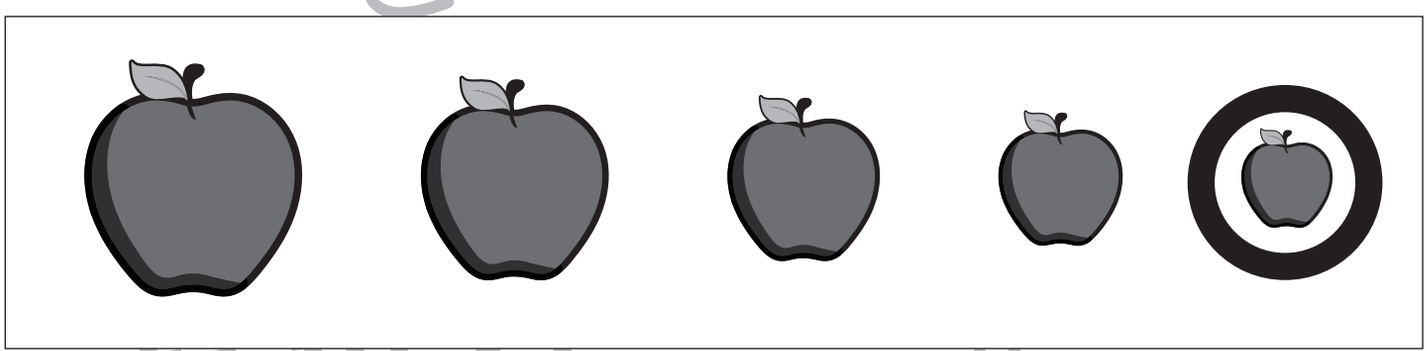

一番小さいリンゴに〇をつけます。

③

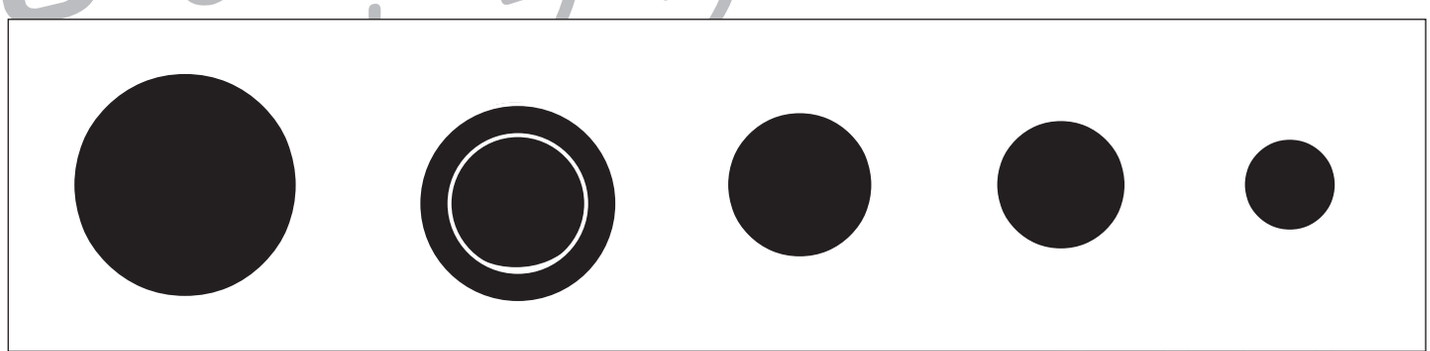

二番目に大きい丸に〇をつけます。

④

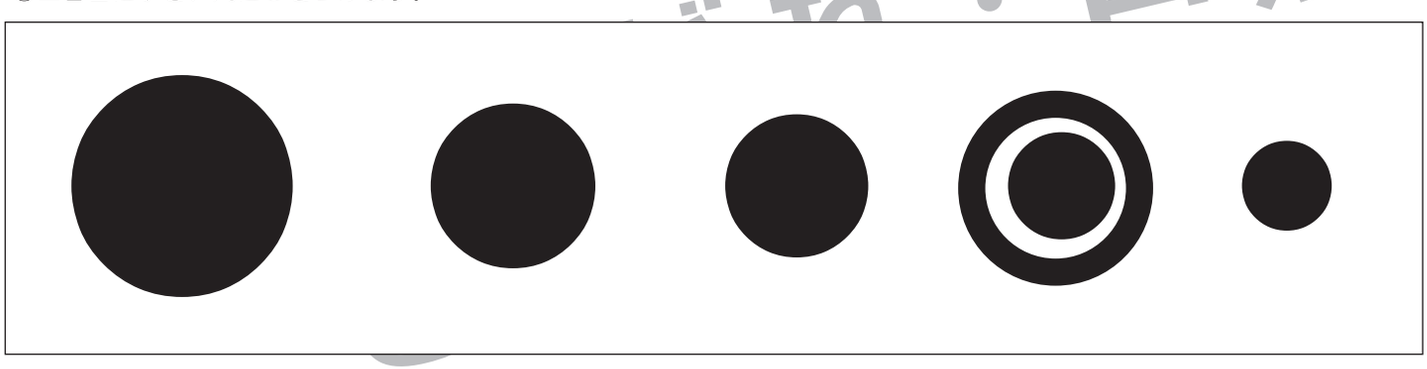

二番目に小さい丸に〇をつけます。

※1. このプリントは、しながわ・目黒こどもスクールのウェブサイトでダウンロードができます。無断複写・引用はご遠慮ください。
※2. このプリントを活用したオンライン授業のスケジュールは、しながわ・目黒こどもスクールのウェブサイトでご確認ください。
ICT 教育の小学校受験
しながわ・目黒こどもスクール
© こどもスクール ltd.

推理：順位付け４

①～④の問題を聞いて、問題に答えます。

①

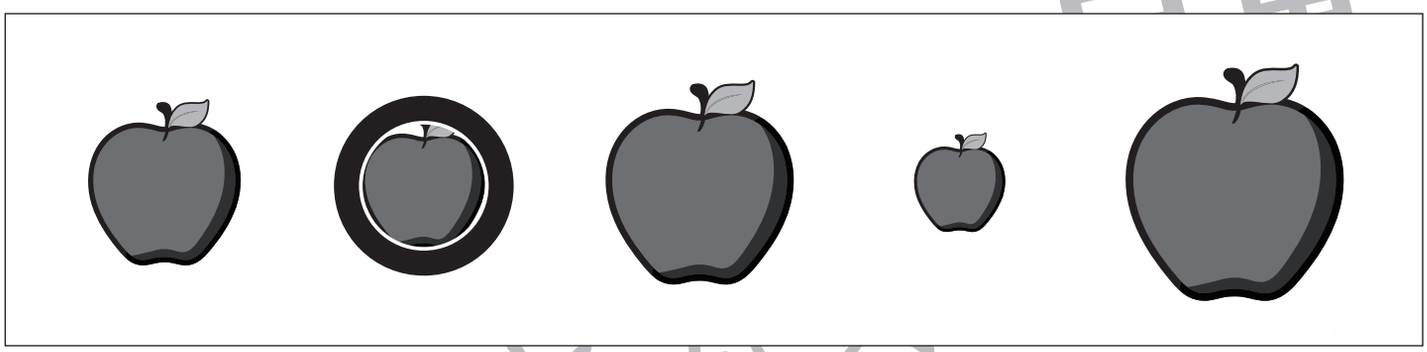

二番目に小さいリンゴに〇をつけます。

②

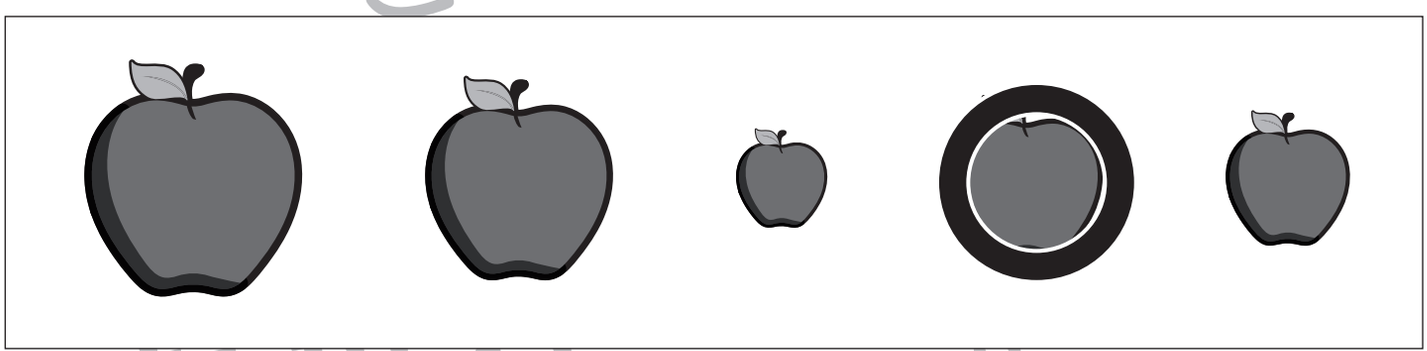

三番目に小さいリンゴに〇をつけます。

③

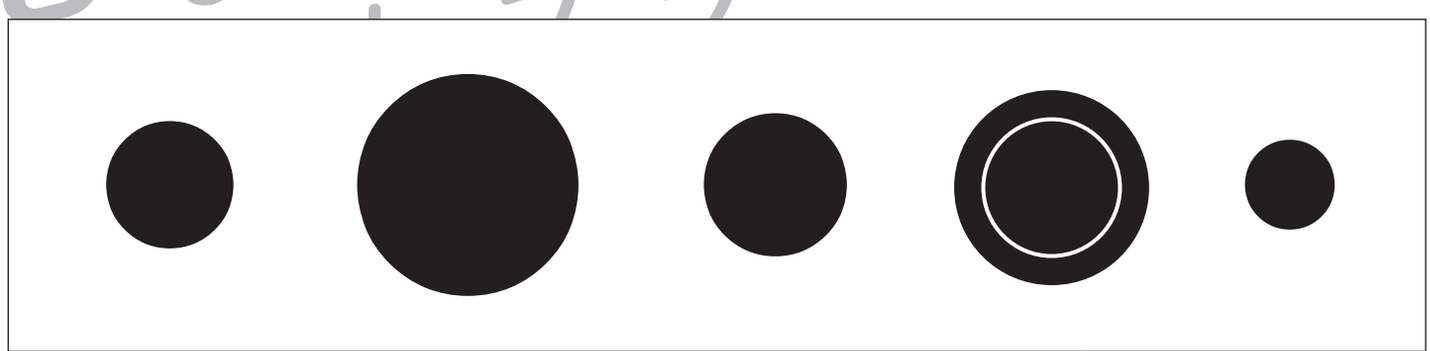

二番目に大きい丸に〇をつけます。

④

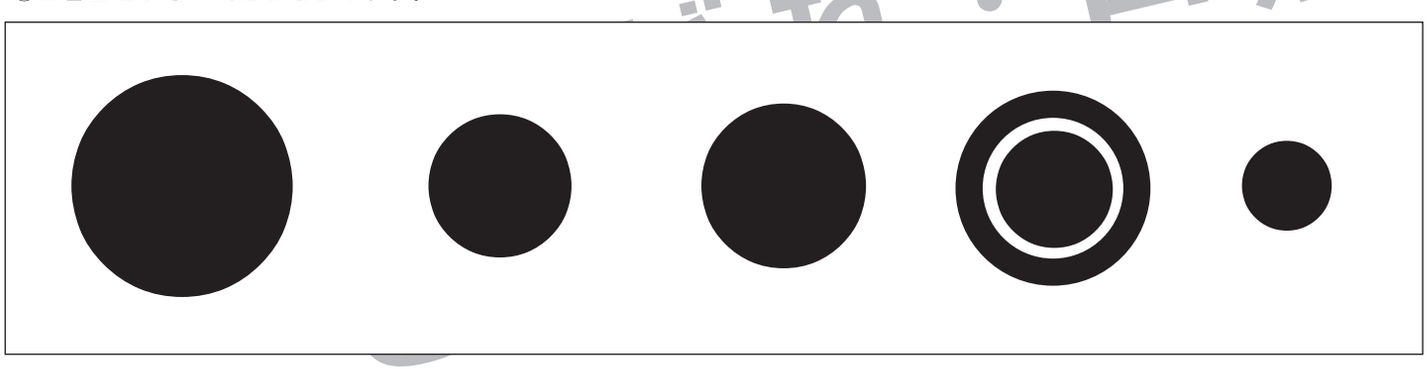

二番目に小さい丸に〇をつけます。

※1. このプリントは、しながわ・目黒こどもスクールのウェブサイトでダウンロードができます。無断複写・引用はご遠慮ください。
※2. このプリントを活用したオンライン授業のスケジュールは、しながわ・目黒こどもスクールのウェブサイトでご確認ください。
ICT 教育の小学校受験
しながわ・目黒こどもスクール
© こどもスクール ltd.