常識：なぞなぞ４

①～④のなぞなぞをといて、答えに○をつけましょう。
① 【れいんこーと】の　なかに　かくれている　どうぶつは　なんでしょう。
② 【おくりもの】の　なかに　はいっている　たべものは　なんでしょう。
③ ひっくりかえると　かるくなる　いきものは　なんでしょう。
④ がようしに　えを　かこうとしたら　さいしょから　どうぶつがいました。その　どうぶつは　なんでしょう。

①

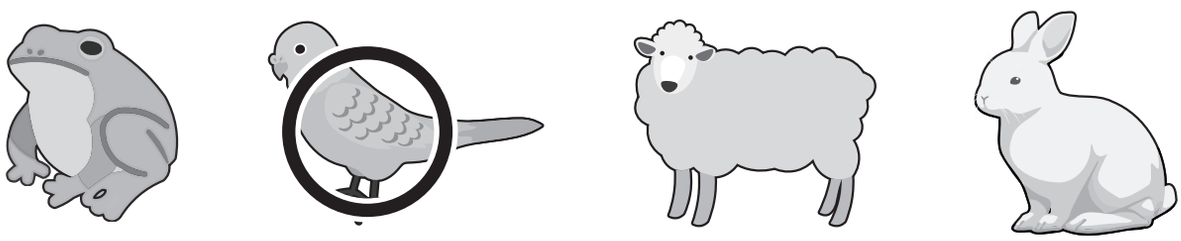

②

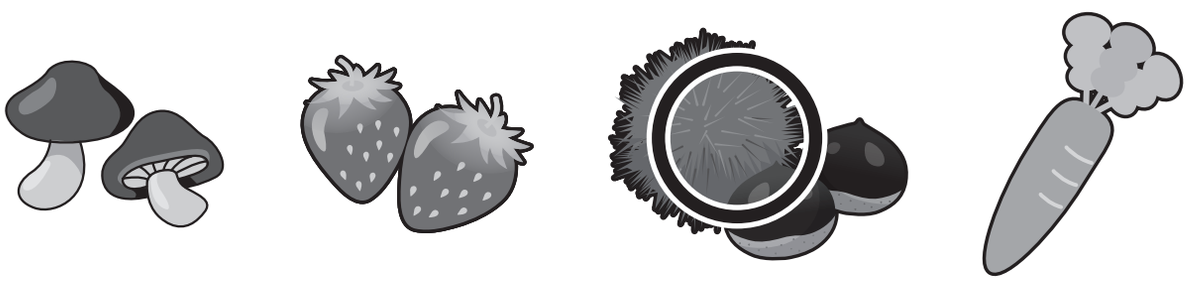

③

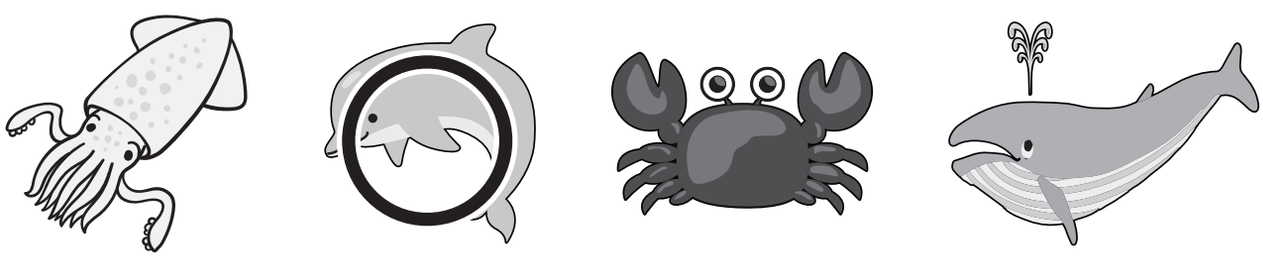

④

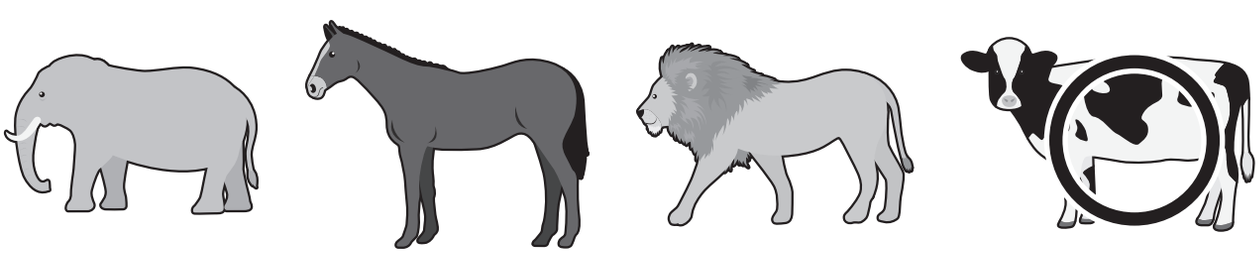

※1. このプリントは、しながわ・目黒こどもスクールのウェブサイトでダウンロードができます。無断複写・引用はご遠慮ください。
※2. このプリントを活用したオンライン授業のスケジュールは、しながわ・目黒こどもスクールのウェブサイトでご確認ください。
ICT 教育の小学校受験
しながわ・目黒こどもスクール
© こどもスクール ltd.

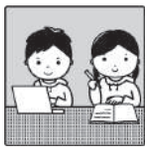

おうちで、やろう。

Study at home. 小学校受験の家庭学習教材

常識：なぞなぞ５

①～④のなぞなぞをといて、答えに○をつけましょう。

① すぐに　おうちに　かえってしまう　どうぶつは　なんでしょう。

② かいが　さかだちしたら　ちがういきものに　なりました。この　いきものは　なんでしょう。

③ ７と　９の　あいだにいる　むしは　なんでしょう。

④ うみの　いきものが　かくれている　たべものは　どれでしょう。

①

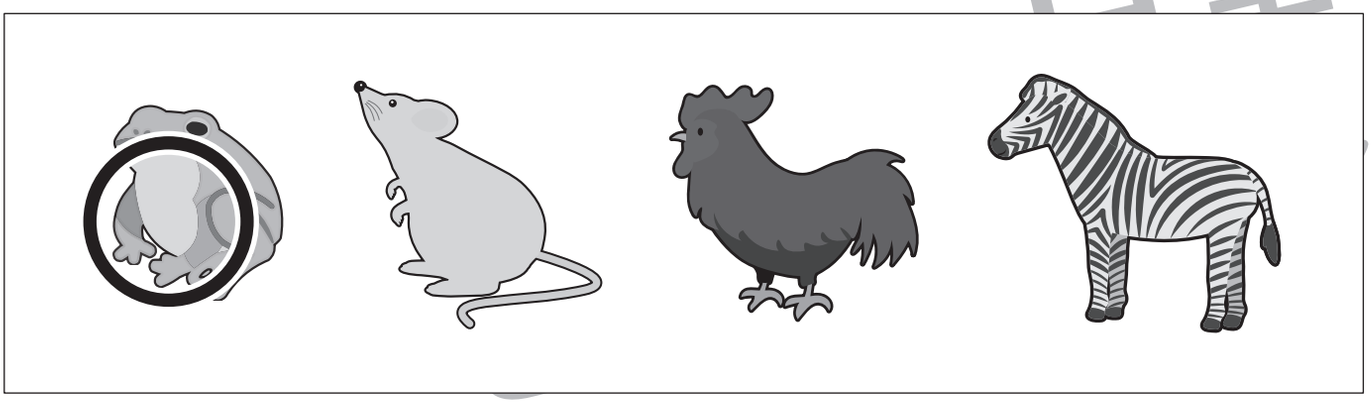

②

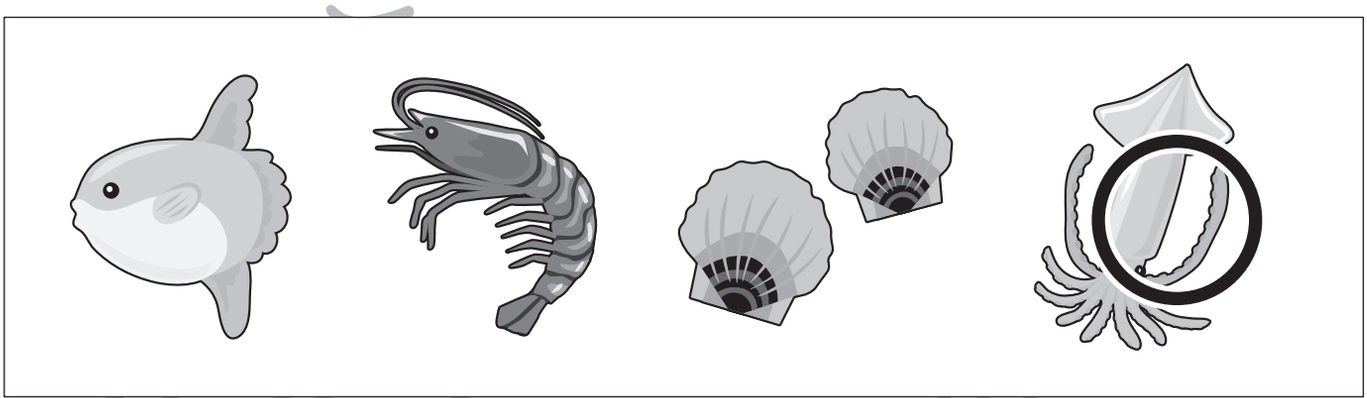

③

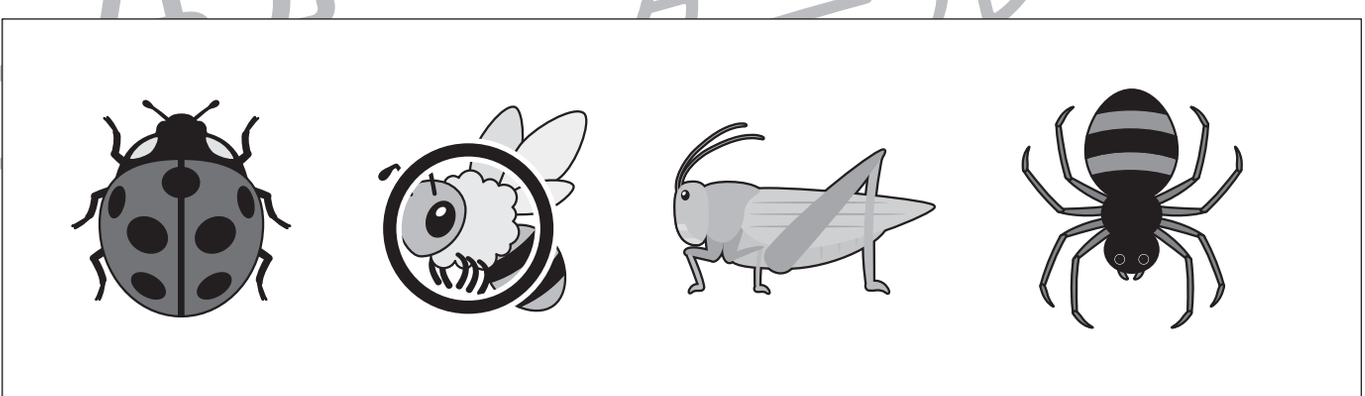

④

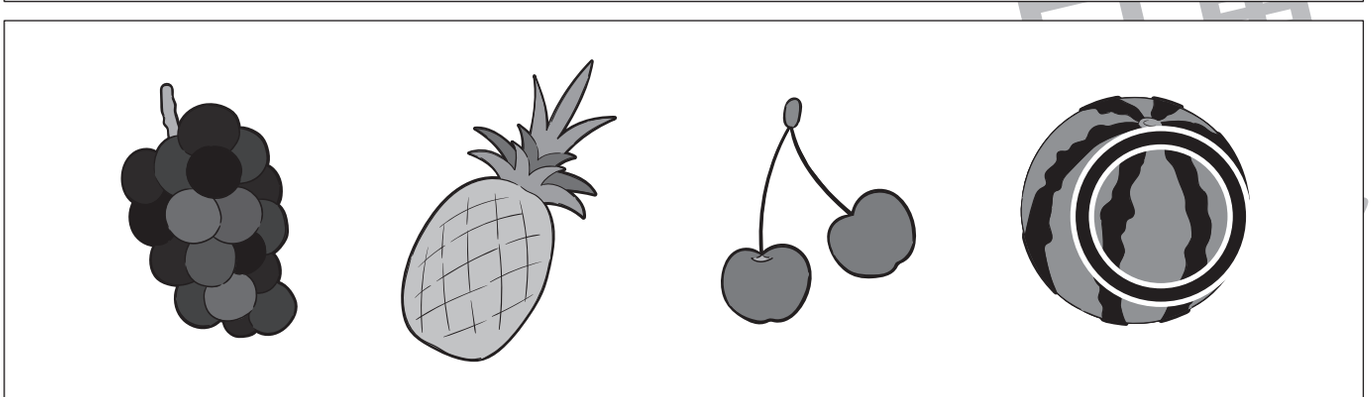

※1. このプリントは、しながわ・目黒こどもスクールのウェブサイトでダウンロードができます。無断複写・引用はご遠慮ください。
※2. このプリントを活用したオンライン授業のスケジュールは、しながわ・目黒こどもスクールのウェブサイトでご確認ください。

ICT 教育の小学校受験
しながわ・目黒こどもスクール
© こどもスクール ltd.

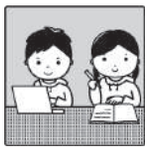

おうちで、やろう。

Study at home. 小学校受験の家庭学習教材

常識：なぞなぞ６

①～④のなぞなぞをといて、答えに○をつけましょう。

① もりはもりでも　くらいもりに　すんでいる　いきものの　もりは　なんでしょう。

② なまえを　ならびかえると　きつきつになる　とりは　なんでしょう。

③ あしの　どこかに　かくれている　くだものは　なんでしょう。

④ くりすますに　かくれている　いきものは　なんでしょう。

①

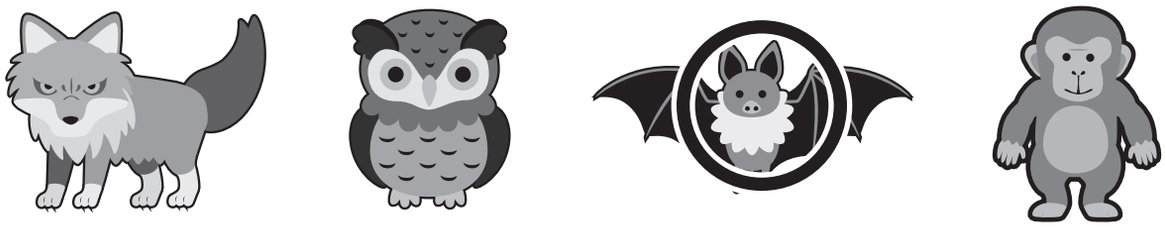

②

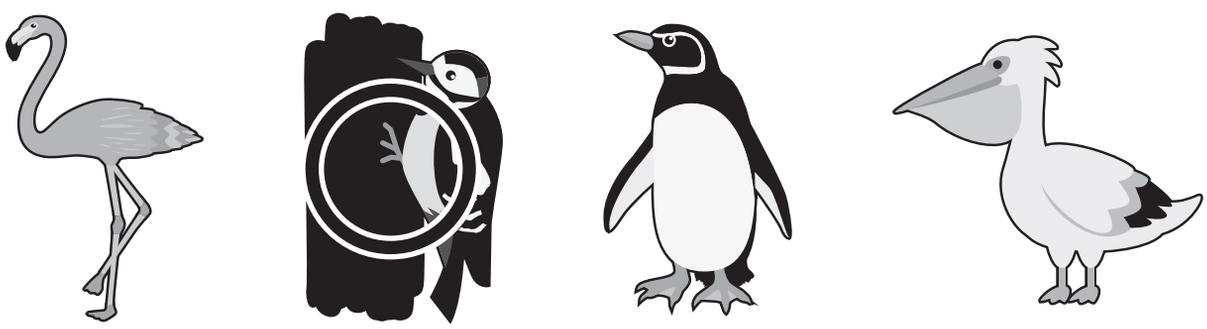

③

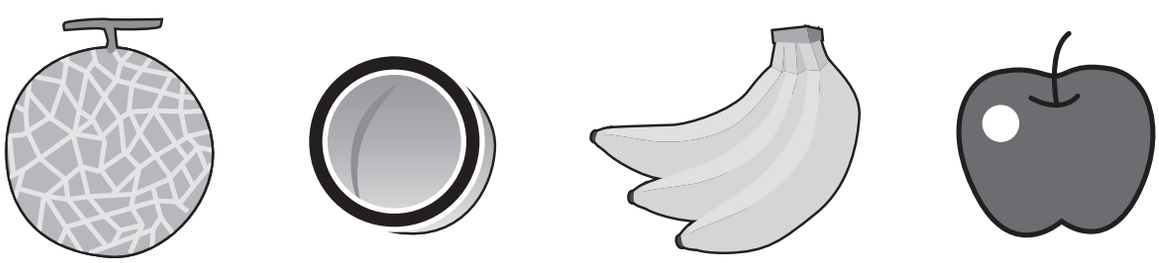

④

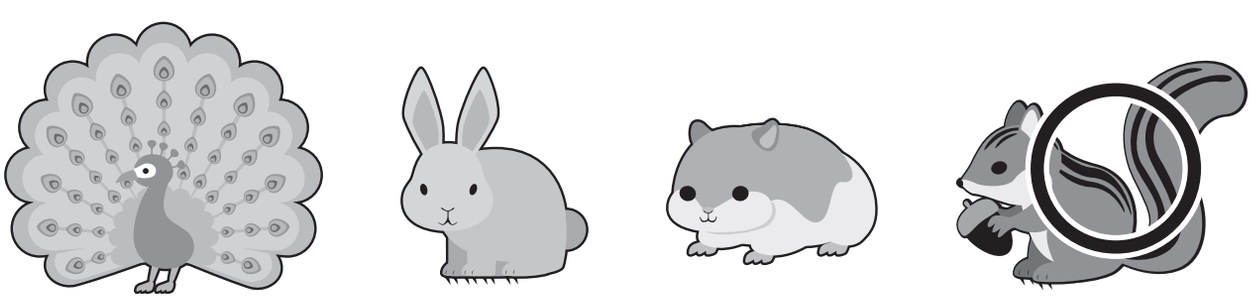

※1. このプリントは、しながわ・目黒こどもスクールのウェブサイトでダウンロードができます。無断複写・引用はご遠慮ください。
※2. このプリントを活用したオンライン授業のスケジュールは、しながわ・目黒こどもスクールのウェブサイトでご確認ください。

ICT 教育の小学校受験
しながわ・目黒こどもスクール
© こどもスクール ltd.

おうちで、やろう。
Study at home. 小学校受験の家庭学習教材

推理：輪つなぎ６

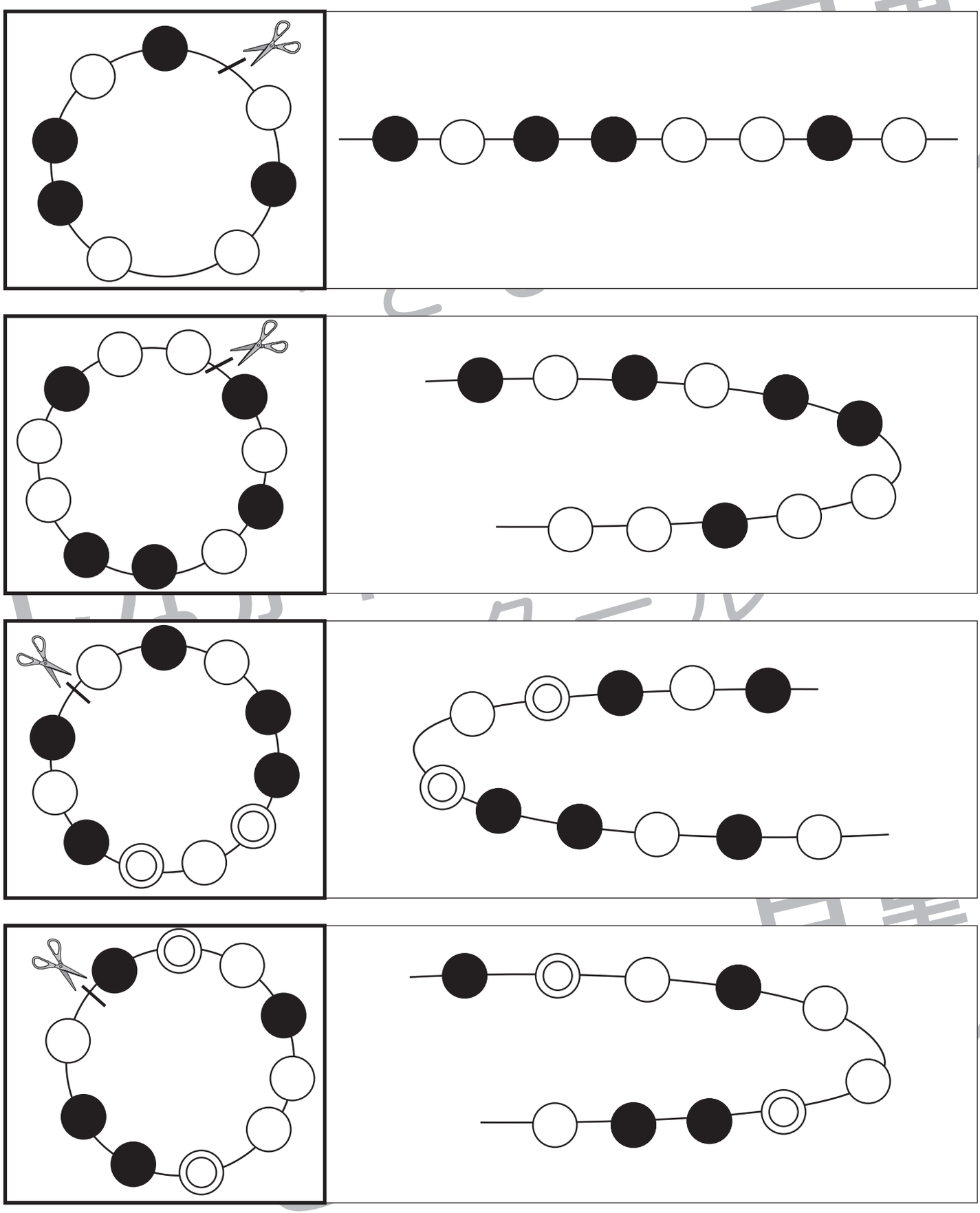

左の四角の中は白・黒・丸い模様のビーズでできたブレスレットです。このブレスレットをはさみで線の場所を切りました。
切ったあと、右のように並べたとき、黒と丸い模様のビーズはどこになりますか。
黒いビーズをえんぴつで塗り、丸い模様を赤のクーピーで描きます。

※1. このプリントは、しながわ・目黒こどもスクールのウェブサイトでダウンロードができます。無断複写・引用はご遠慮ください。
※2. このプリントを活用したオンライン授業のスケジュールは、しながわ・目黒こどもスクールのウェブサイトでご確認ください。
ICT 教育の小学校受験 しながわ・目黒こどもスクール
© こどもスクール ltd.

おうちで、やろう。
Study at home. 小学校受験の家庭学習教材

数量：隠れた数４

それぞれの四角の中のマスには同じ動物がいます。灰色で隠れている場所にいる動物の数を考えて、その数だけ下の太い四角の中に〇をかきます。

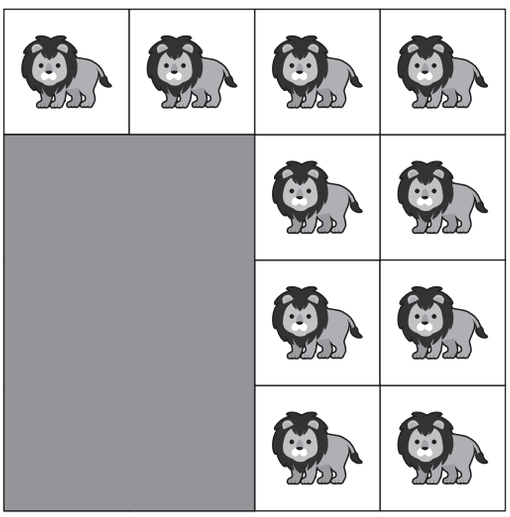

〇×６

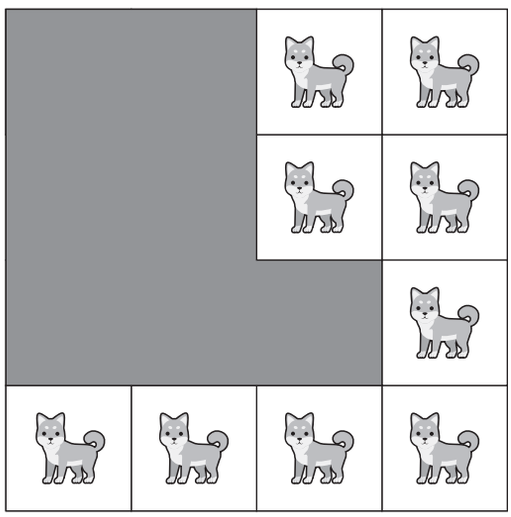

〇×７

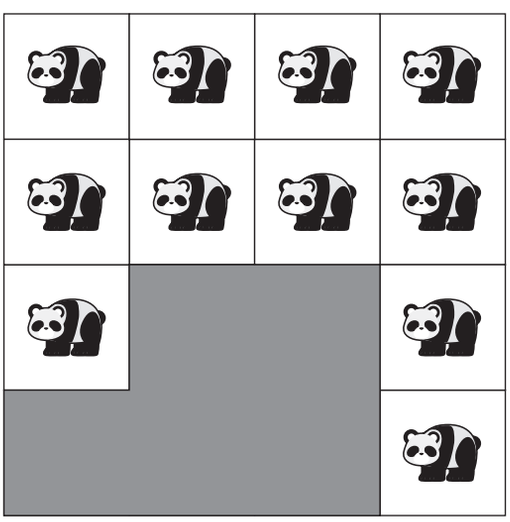

〇×５

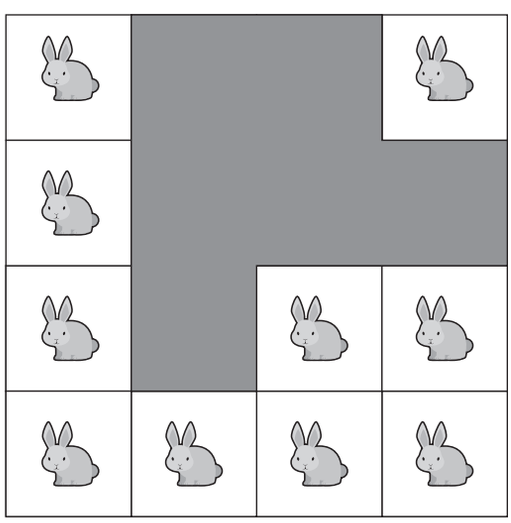

〇×６

※１. このプリントは、しながわ・目黒こどもスクールのウェブサイトでダウンロードができます。無断複写・引用はご遠慮ください。
※２. このプリントを活用したオンライン授業のスケジュールは、しながわ・目黒こどもスクールのウェブサイトでご確認ください。
ICT 教育の小学校受験
しながわ・目黒こどもスクール
© こどもスクール ltd.

おうちで、やろう。
Study at home. 小学校受験の家庭学習教材

数量：隠れた数５

それぞれの四角の中のマスには同じ動物がいます。灰色で隠れている場所にいる動物の数を考えて、その数だけ下の太い四角の中に〇をかきます。

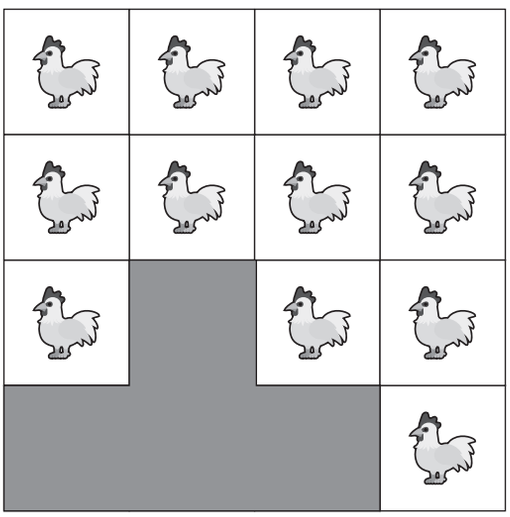

〇×４

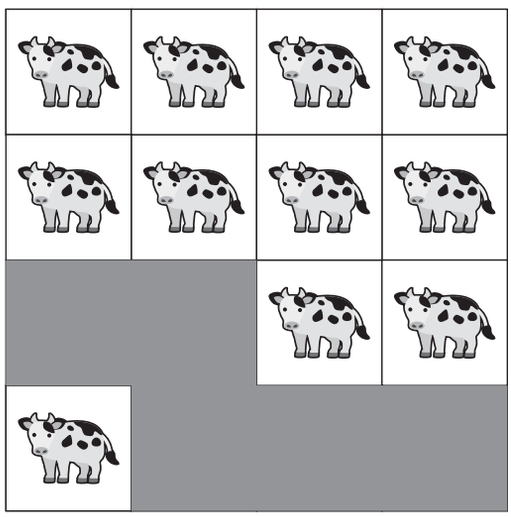

〇×５

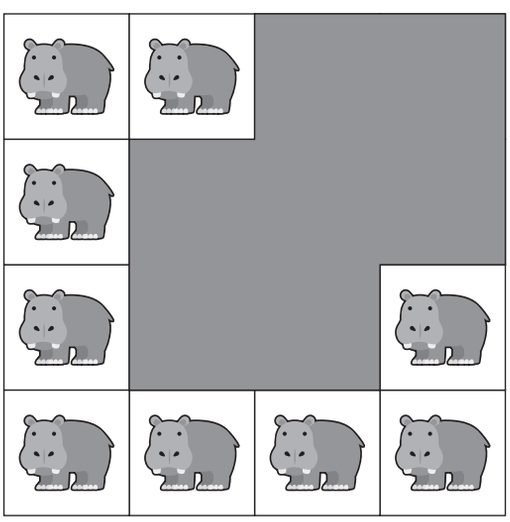

〇×７

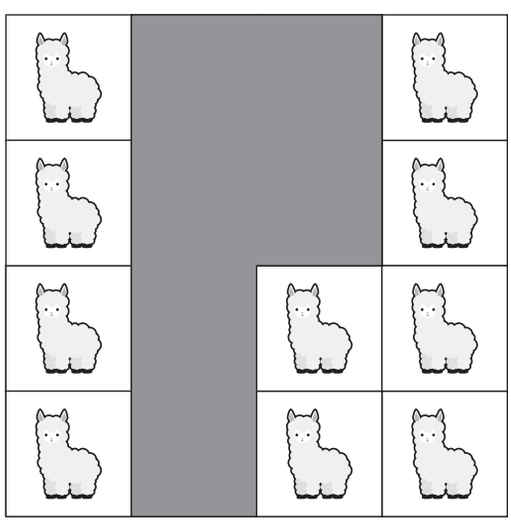

〇×６

※１. このプリントは、しながわ・目黒こどもスクールのウェブサイトでダウンロードができます。無断複写・引用はご遠慮ください。
※２. このプリントを活用したオンライン授業のスケジュールは、しながわ・目黒こどもスクールのウェブサイトでご確認ください。
ICT 教育の小学校受験
しながわ・目黒こどもスクール
© こどもスクール ltd.

おうちで、やろう。
Study at home. 小学校受験の家庭学習教材

図形：置き換え５

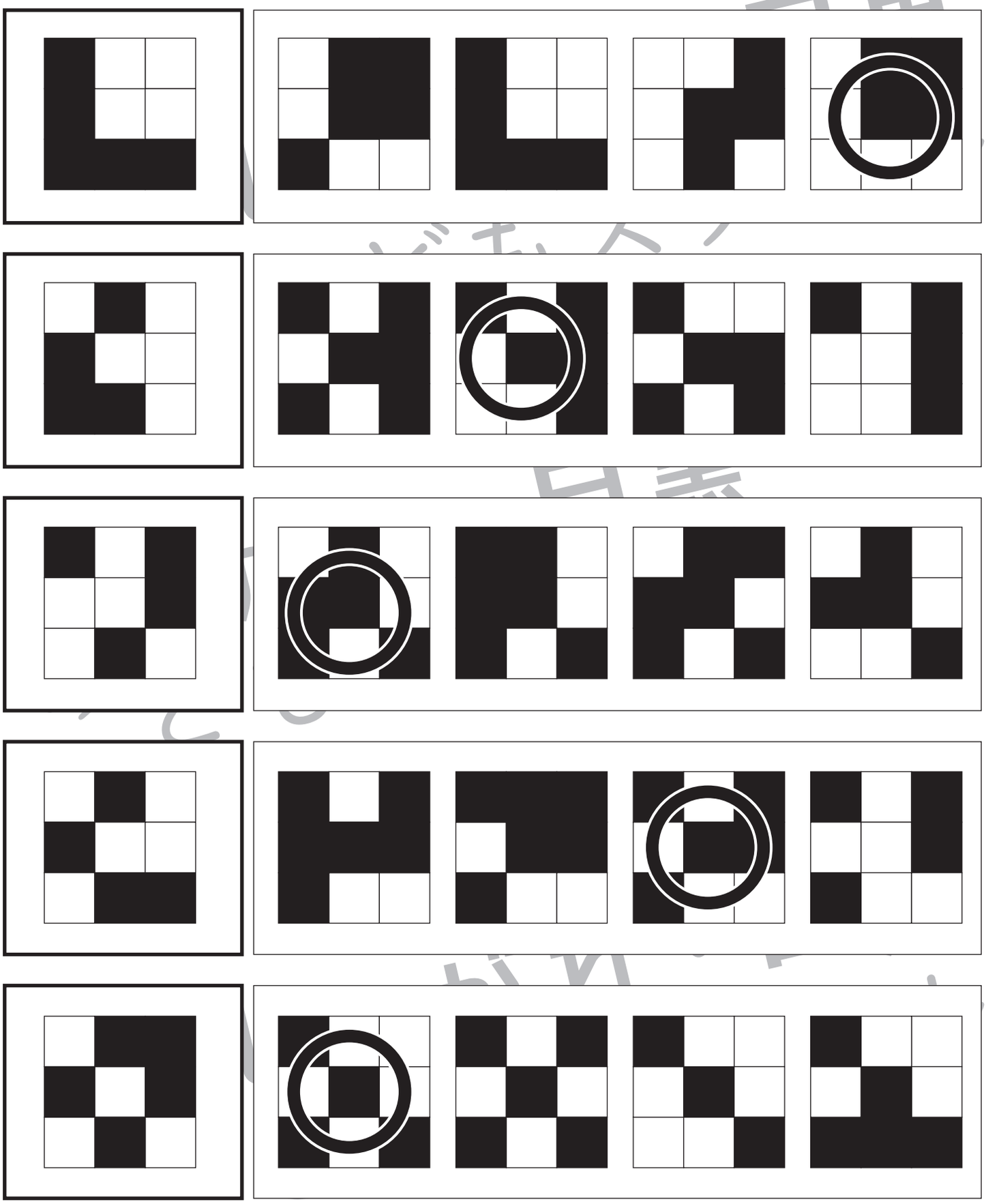

左の四角の中がお手本の形です。このお手本の黒い四角を白い四角にかえます。白い四角は黒い四角にかえます。この約束で色をかえたとき、正しいものを右の４つの中から選んで○をつけます。

※1. このプリントは、しながわ・目黒こどもスクールのウェブサイトでダウンロードができます。無断複写・引用はご遠慮ください。
※2. このプリントを活用したオンライン授業のスケジュールは、しながわ・目黒こどもスクールのウェブサイトでご確認ください。
ICT 教育の小学校受験
しながわ・目黒こどもスクール
© こどもスクール Ltd.

おうちで、やろう。
Study at home. 小学校受験の家庭学習教材

図形：置き換え６

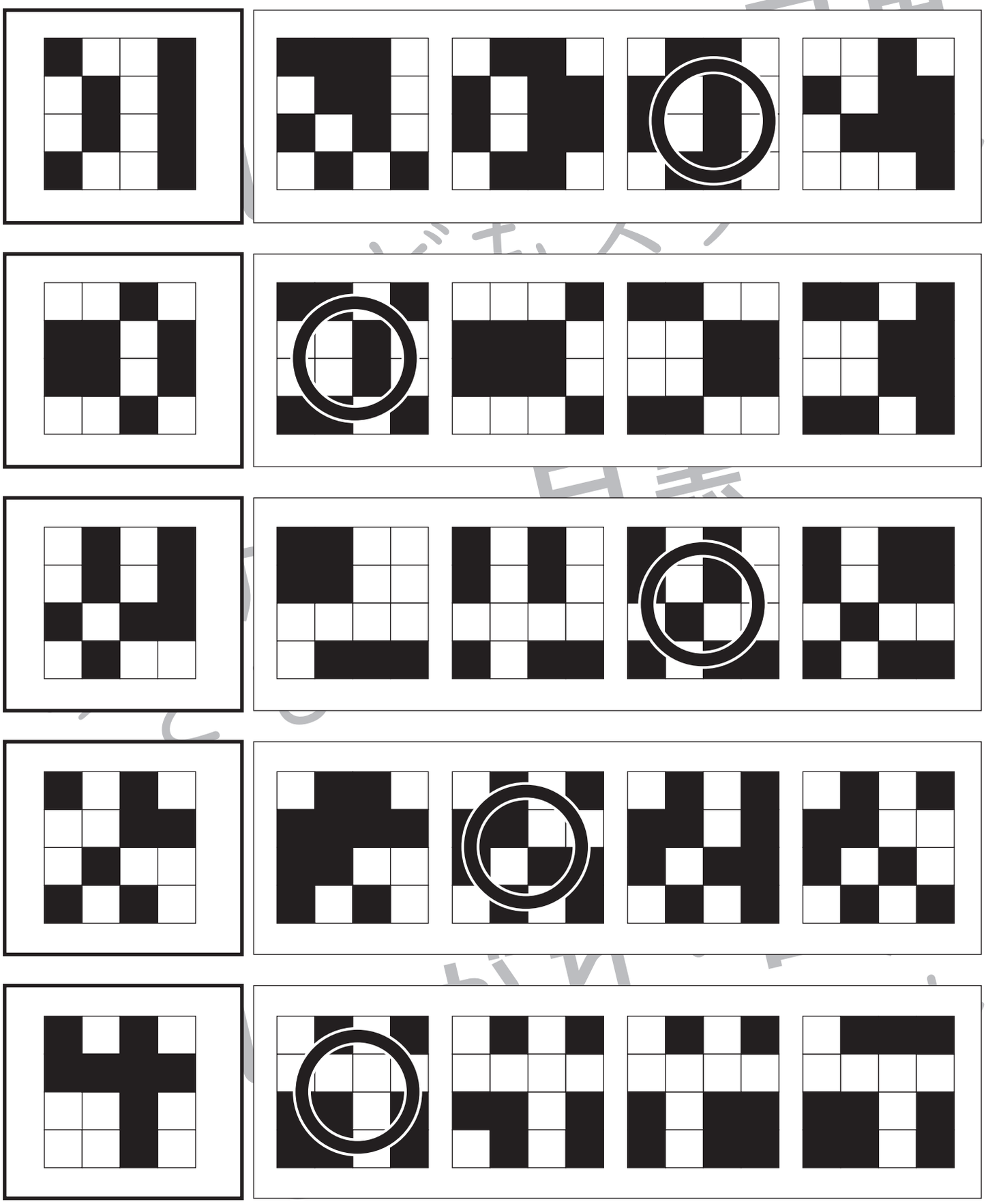

左の四角の中がお手本の形です。このお手本の黒い四角を白い四角にかえます。白い四角は黒い四角にかえます。この約束で色をかえたとき、正しいものを右の４つの中から選んで○をつけます。

※１. このプリントは、しながわ・目黒こどもスクールのウェブサイトでダウンロードができます。無断複写・引用はご遠慮ください。
※２. このプリントを活用したオンライン授業のスケジュールは、しながわ・目黒こどもスクールのウェブサイトでご確認ください。
ICT 教育の小学校受験
しながわ・目黒こどもスクール
© こどもスクール ltd.