おうちで、やろう。

Study at home. 小学校受験の家庭学習教材

図形：回転 39

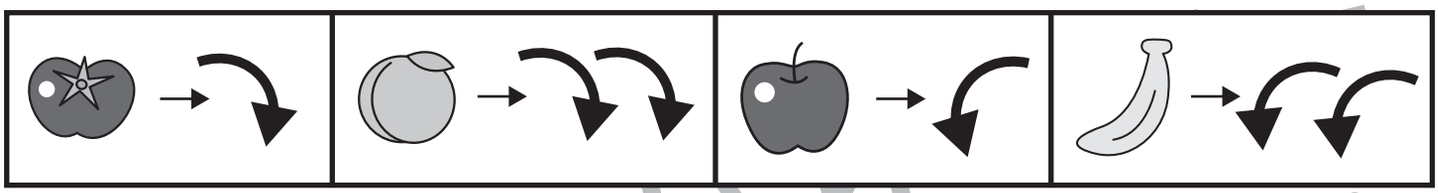

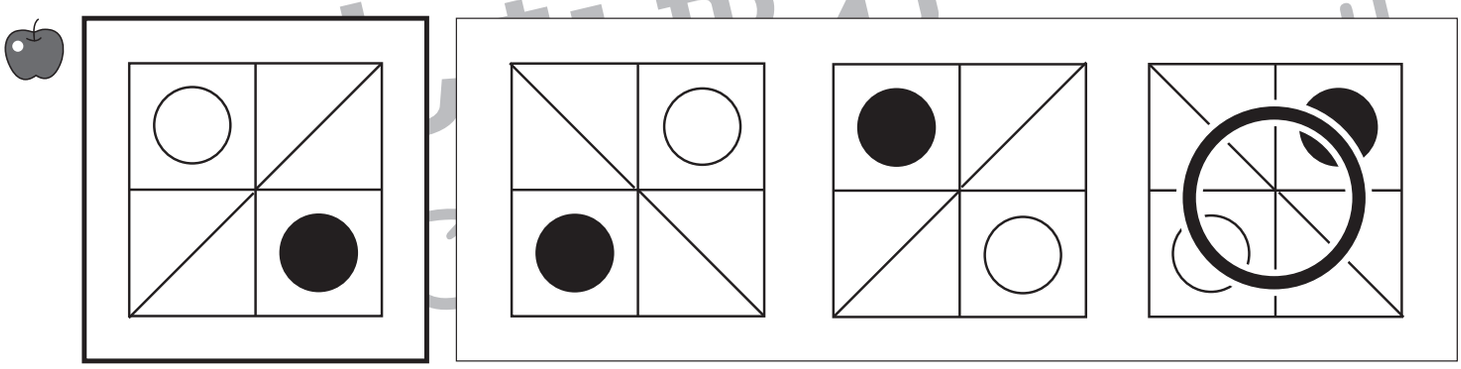

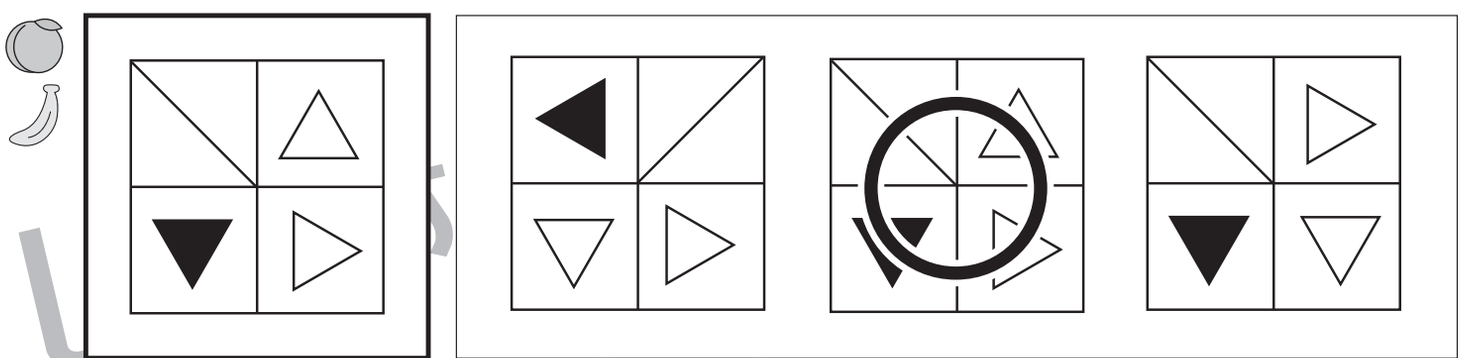

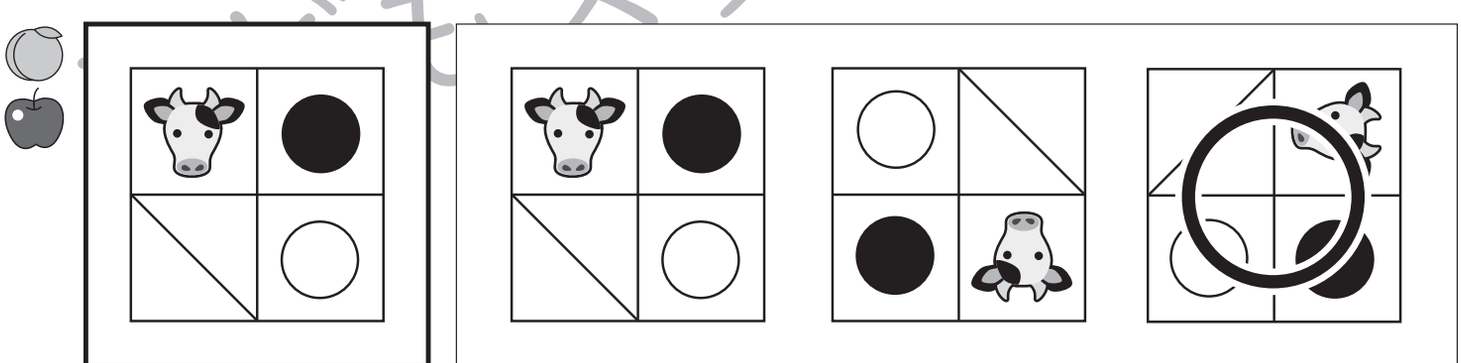

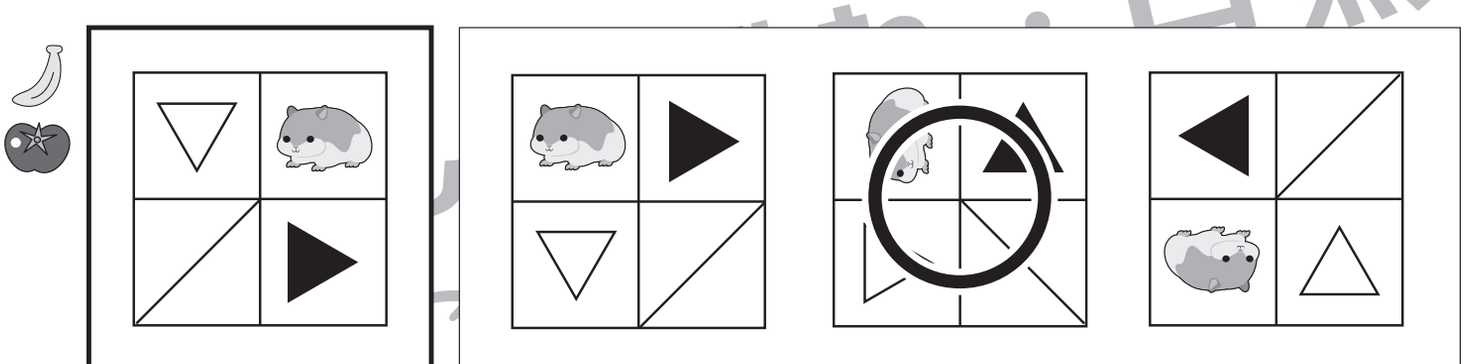

上の四角が約束です。それぞれの絵の矢印の向きに矢印の数だけ倒します。
左の四角の中にあるお手本を約束どおりに倒したときの見え方を考えて、右の四角の中から正しいものを見つけて○をつけます。

※1. このプリントは、しながわ・目黒こどもスクールのウェブサイトでダウンロードができます。無断複写・引用はご遠慮ください。
※2. このプリントを活用したオンライン授業のスケジュールは、しながわ・目黒こどもスクールのウェブサイトでご確認ください。

ICT 教育の小学校受験
しながわ・目黒こどもスクール
© こどもスクール ltd.

おうちで、やろう。

Study at home. 小学校受験の家庭学習教材

図形：回転 40

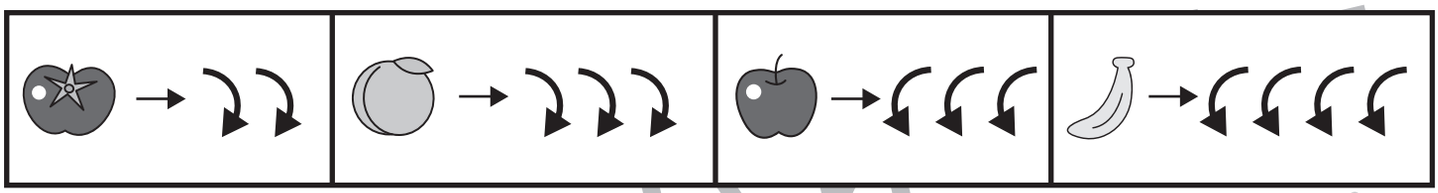

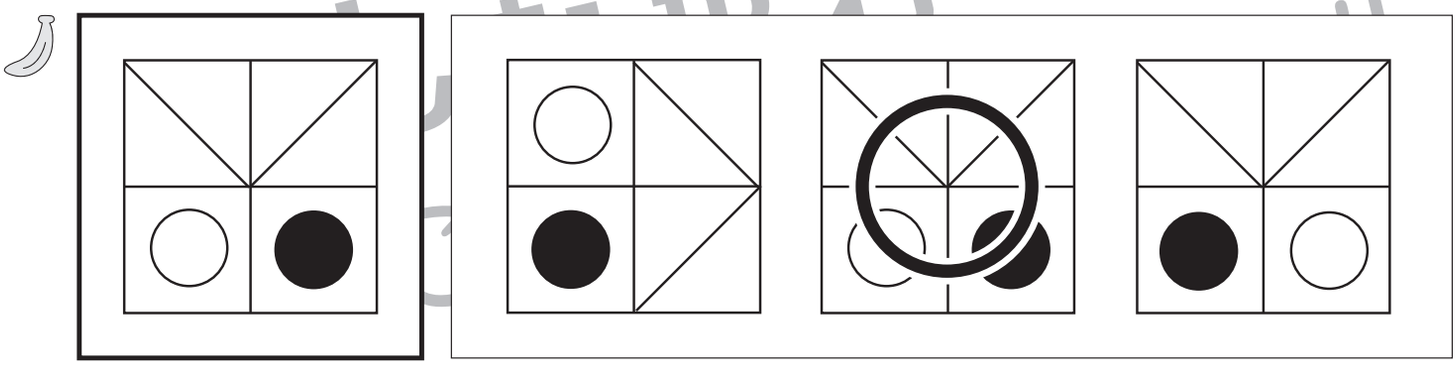

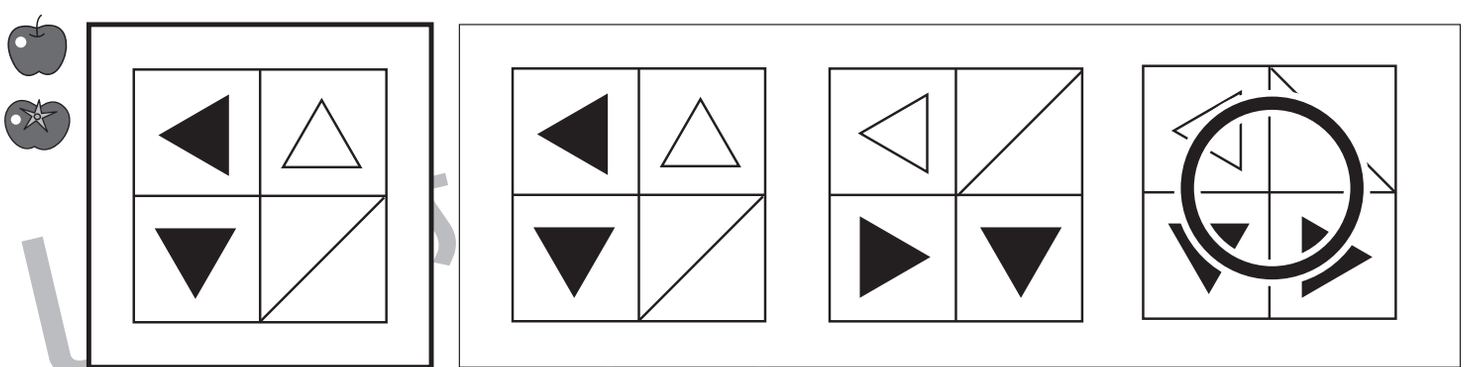

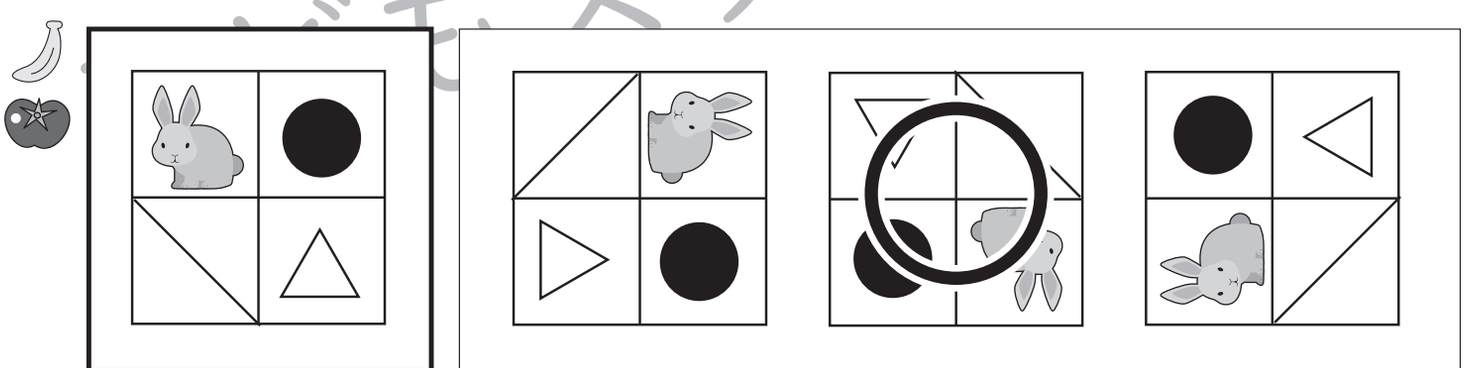

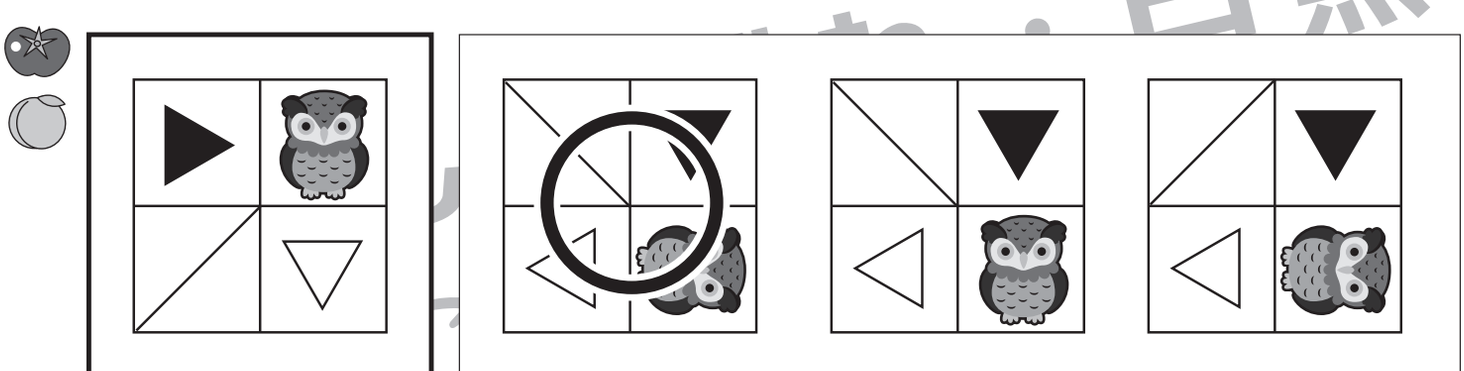

上の四角が約束です。それぞれの絵の矢印の向きに矢印の数だけ倒します。
左の四角の中にあるお手本を約束どおりに倒したときの見え方を考えて、右の四角の中から正しいものを見つけて○をつけます。

※1. このプリントは、しながわ・目黒こどもスクールのウェブサイトでダウンロードができます。無断複写・引用はご遠慮ください。
※2. このプリントを活用したオンライン授業のスケジュールは、しながわ・目黒こどもスクールのウェブサイトでご確認ください。

ICT 教育の小学校受験
しながわ・目黒こどもスクール
© こどもスクール ltd.

おうちで、やろう。

Study at home. 小学校受験の家庭学習教材

図形：構成 20

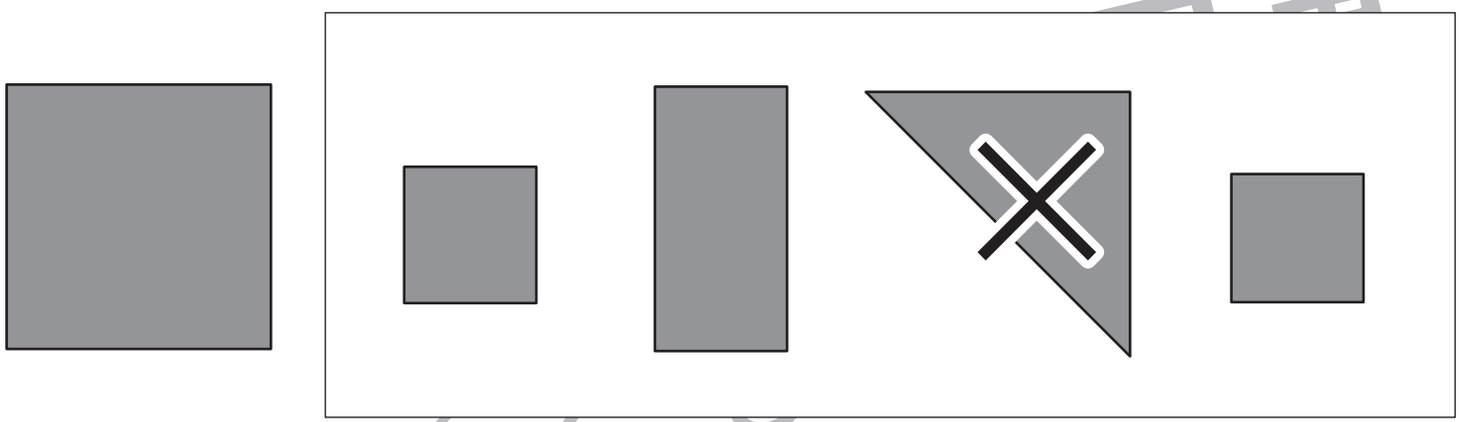

右の四角の中の形を３つ使って、左の形をつくります。このとき、使わない形に × をつけます。

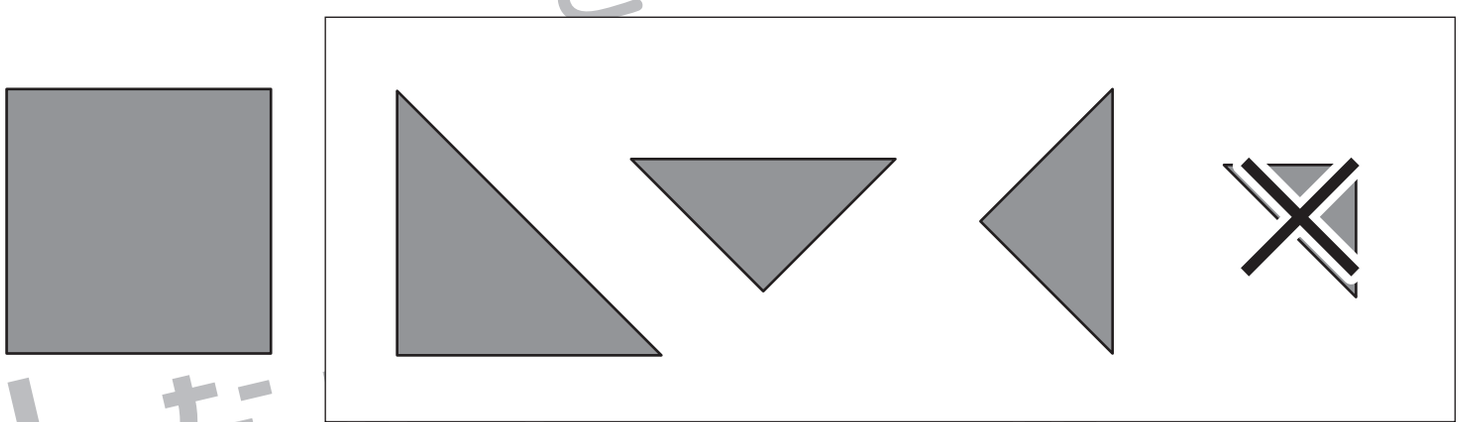

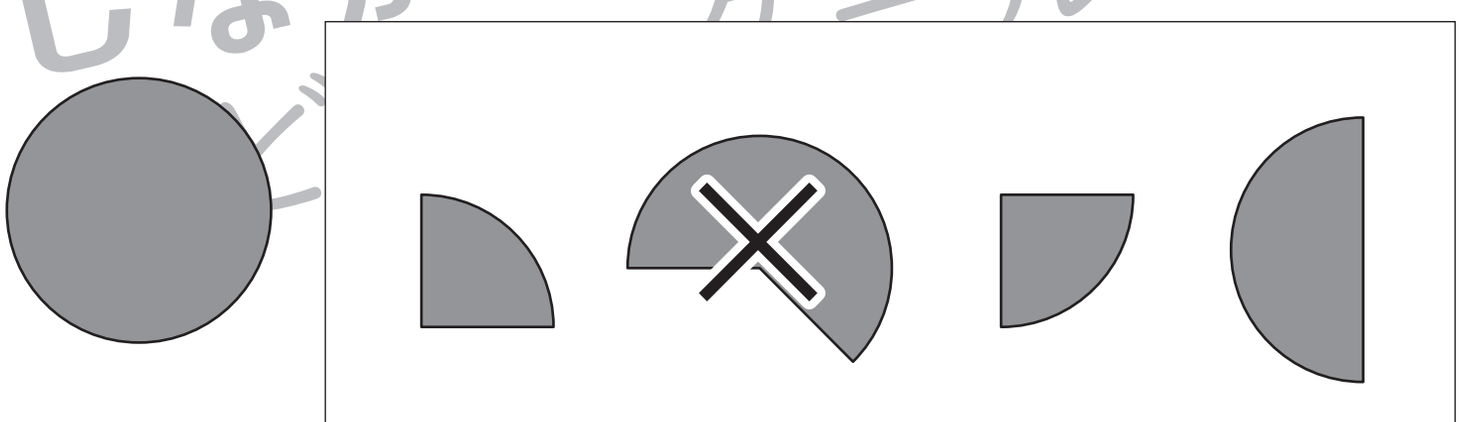

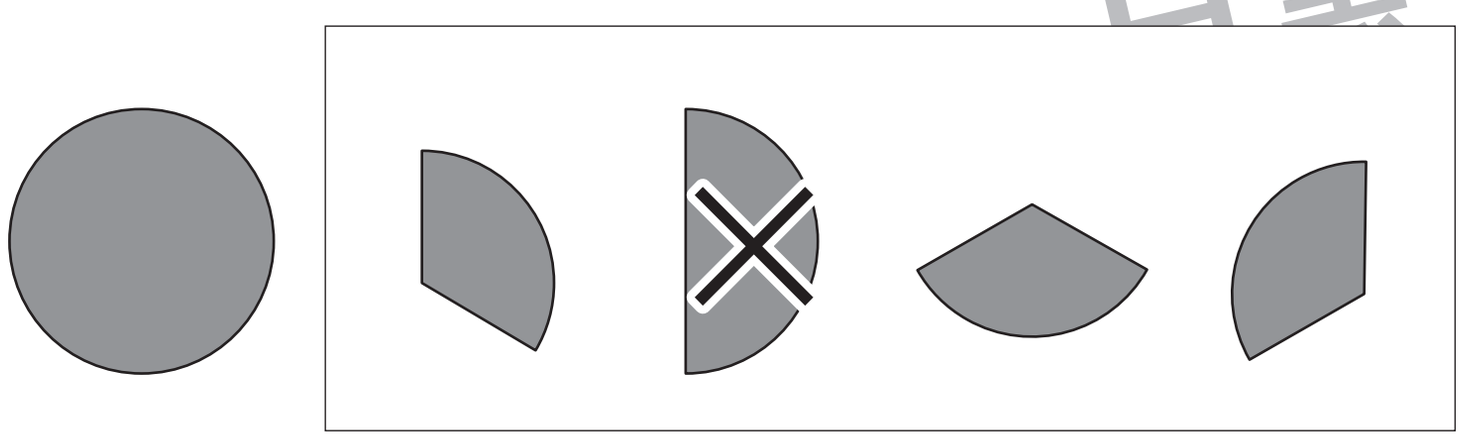

※1. このプリントは、しながわ・目黒こどもスクールのウェブサイトでダウンロードができます。無断複写・引用はご遠慮ください。
※2. このプリントを活用したオンライン授業のスケジュールは、しながわ・目黒こどもスクールのウェブサイトでご確認ください。

ICT 教育の小学校受験
しながわ・目黒こどもスクール
© こどもスクール ltd.

おうちで、やろう。
Study at home. 小学校受験の家庭学習教材

図形：構成 21

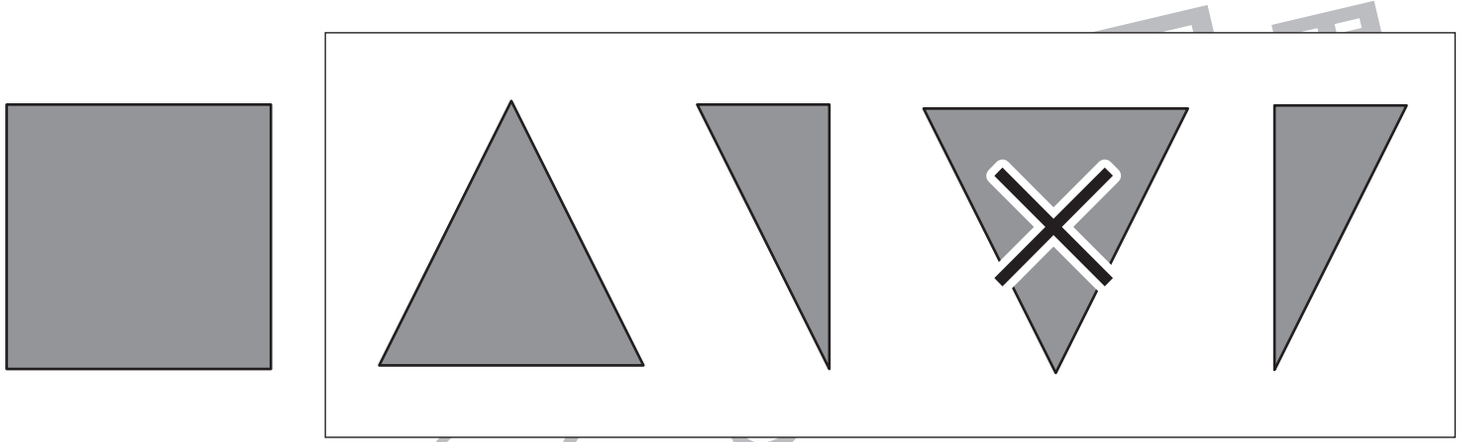

右の四角の中の形を３つ使って、左の形をつくります。このとき、使わない形に × をつけます。
ただし、四角の中の形は回転させたり、裏返したりすることははできません。

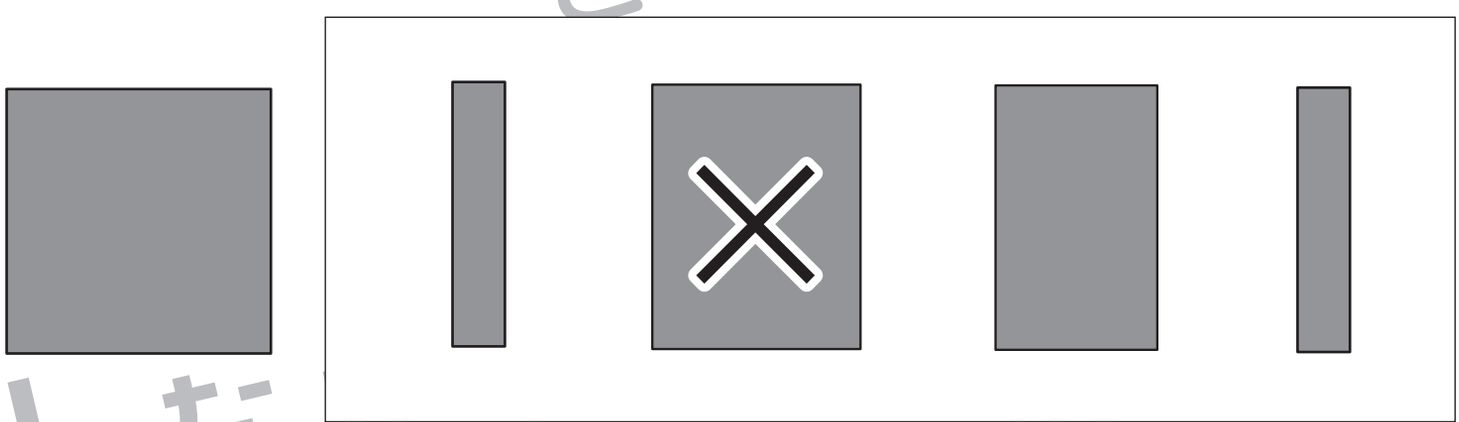

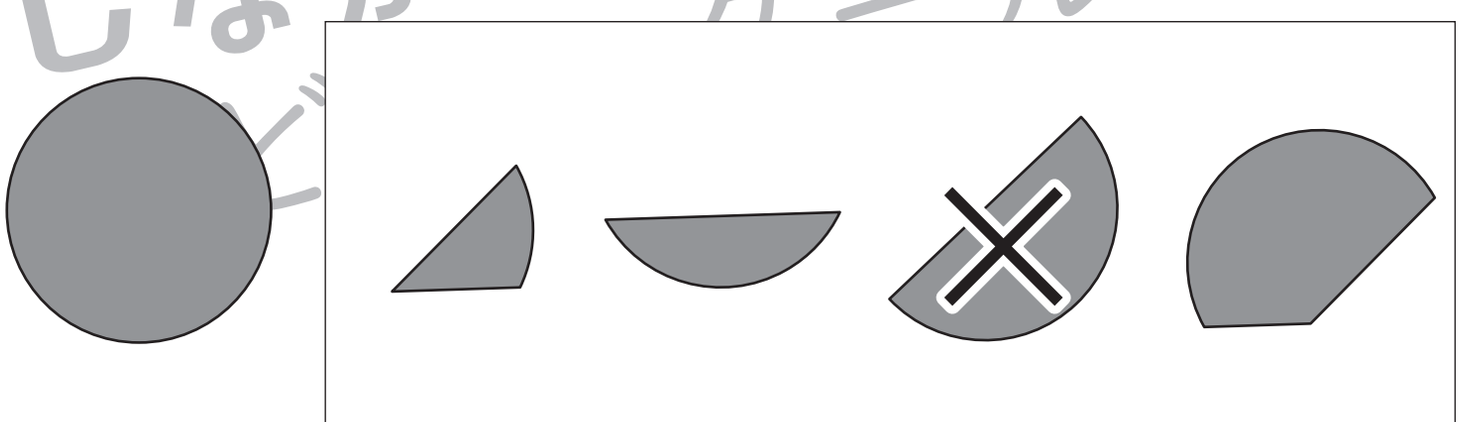

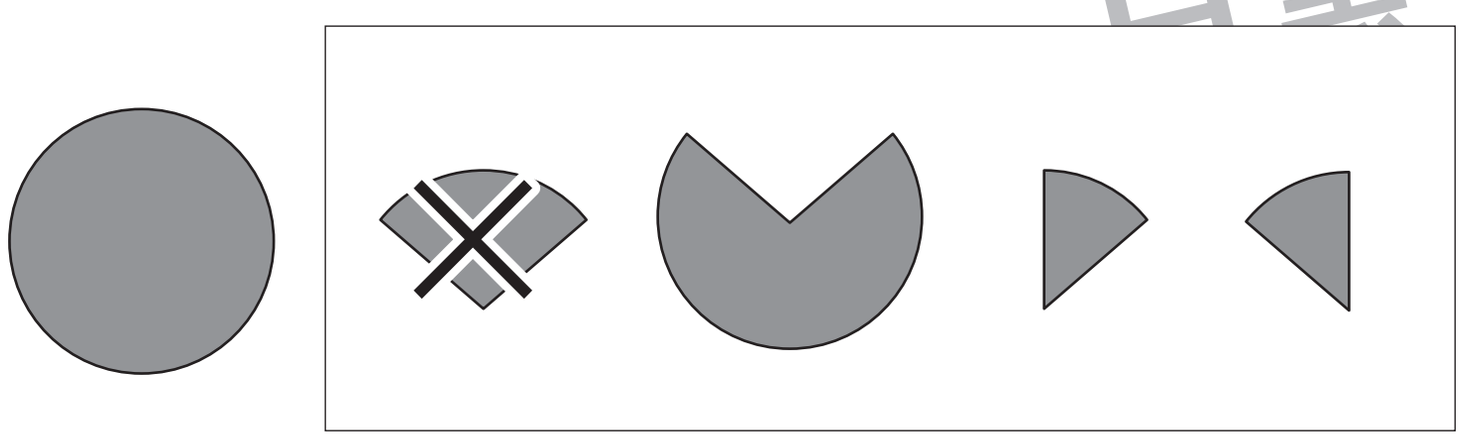

※1. このプリントは、しながわ・目黒こどもスクールのウェブサイトでダウンロードができます。無断複写・引用はご遠慮ください。
※2. このプリントを活用したオンライン授業のスケジュールは、しながわ・目黒こどもスクールのウェブサイトでご確認ください。

ICT 教育の小学校受験
しながわ・目黒こどもスクール
© こどもスクール Ltd.

おうちで、やろう。

Study at home. 小学校受験の家庭学習教材

図形：構成 22

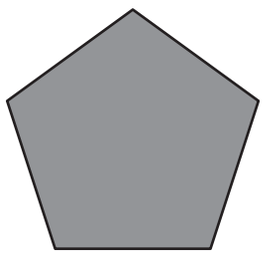

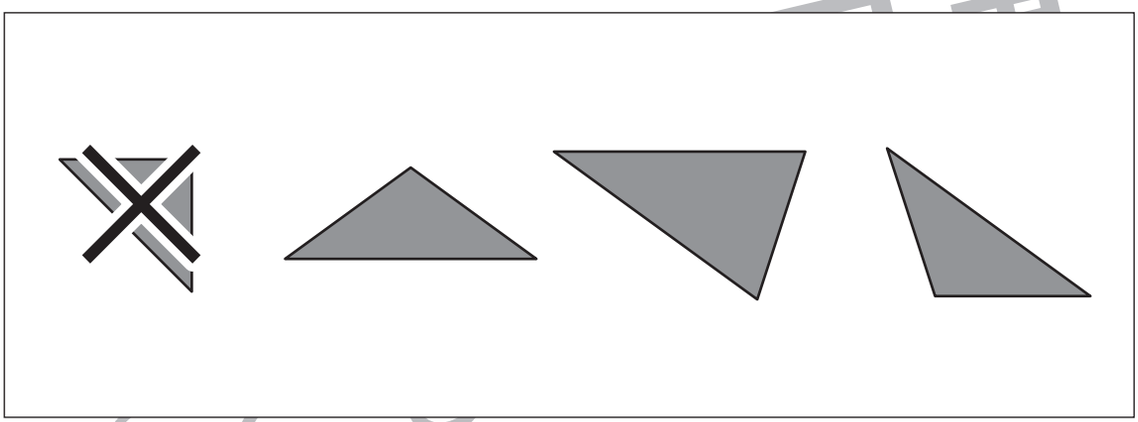

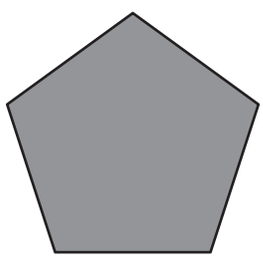

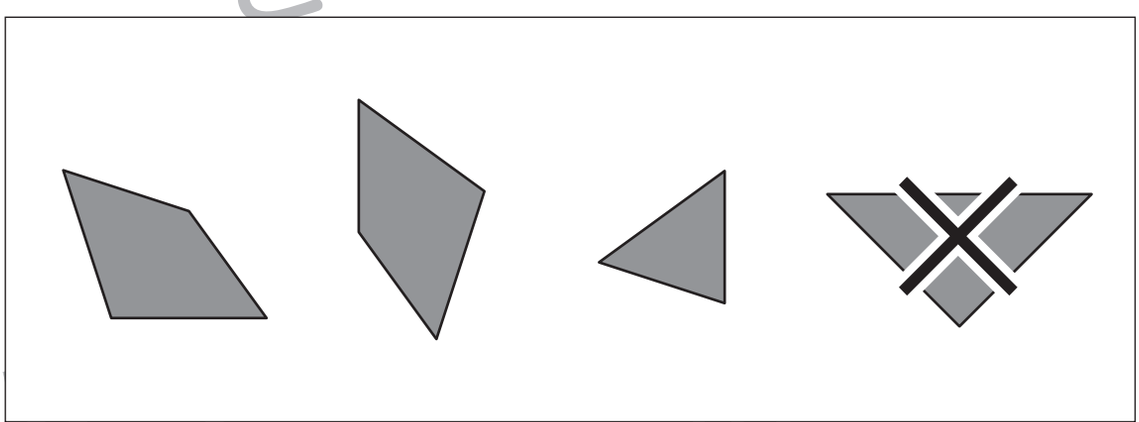

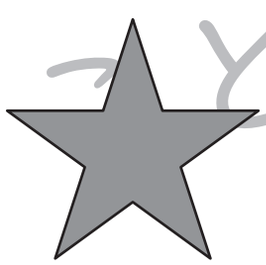

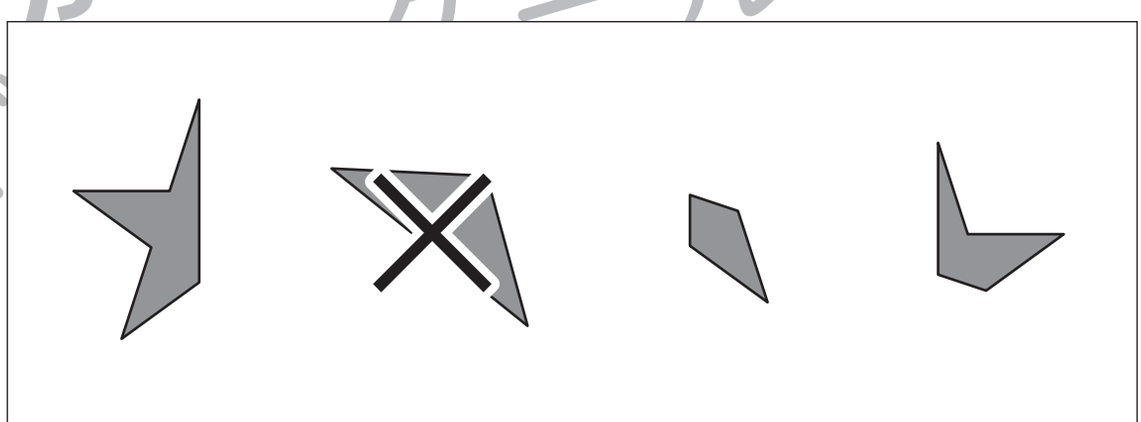

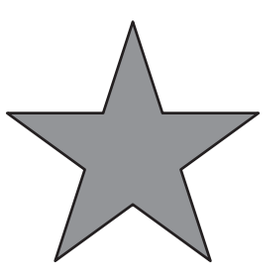

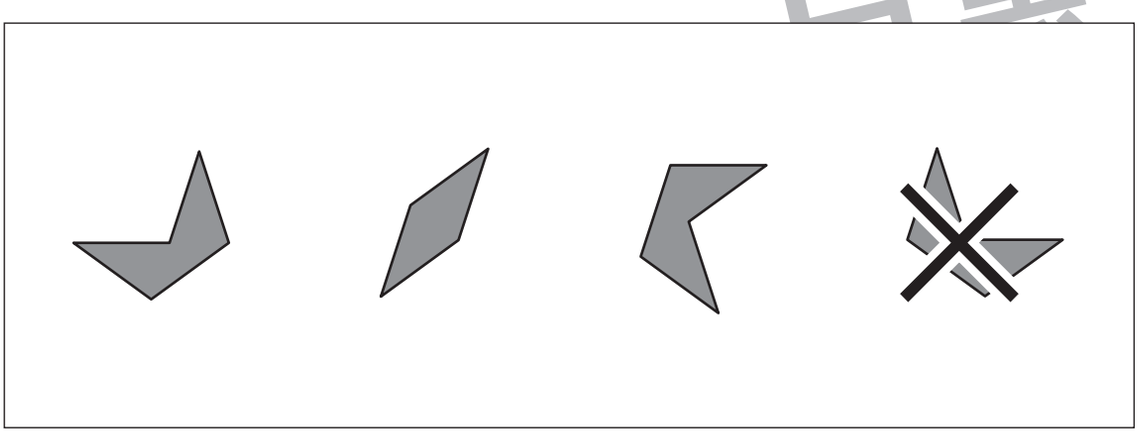

右の四角の中の形を３つ使って、左の形をつくります。このとき、使わない形に × をつけます。
ただし、四角の中の形は回転させたり、裏返したりすることははできません。

※1. このプリントは、しながわ・目黒こどもスクールのウェブサイトでダウンロードができます。無断複写・引用はご遠慮ください。
※2. このプリントを活用したオンライン授業のスケジュールは、しながわ・目黒こどもスクールのウェブサイトでご確認ください。

ICT 教育の小学校受験
しながわ・目黒こどもスクール
© こどもスクール Ltd.

数量：すごろく 11

①矢印の向きにうさぎが３つ、カメが２つずつ進んだとき、うさぎとカメが出会うマスに〇をかきます。
②矢印の向きにうさぎが５つ、カメが２つずつ進んだとき、うさぎとカメが出会うマスに〇をかきます。

①

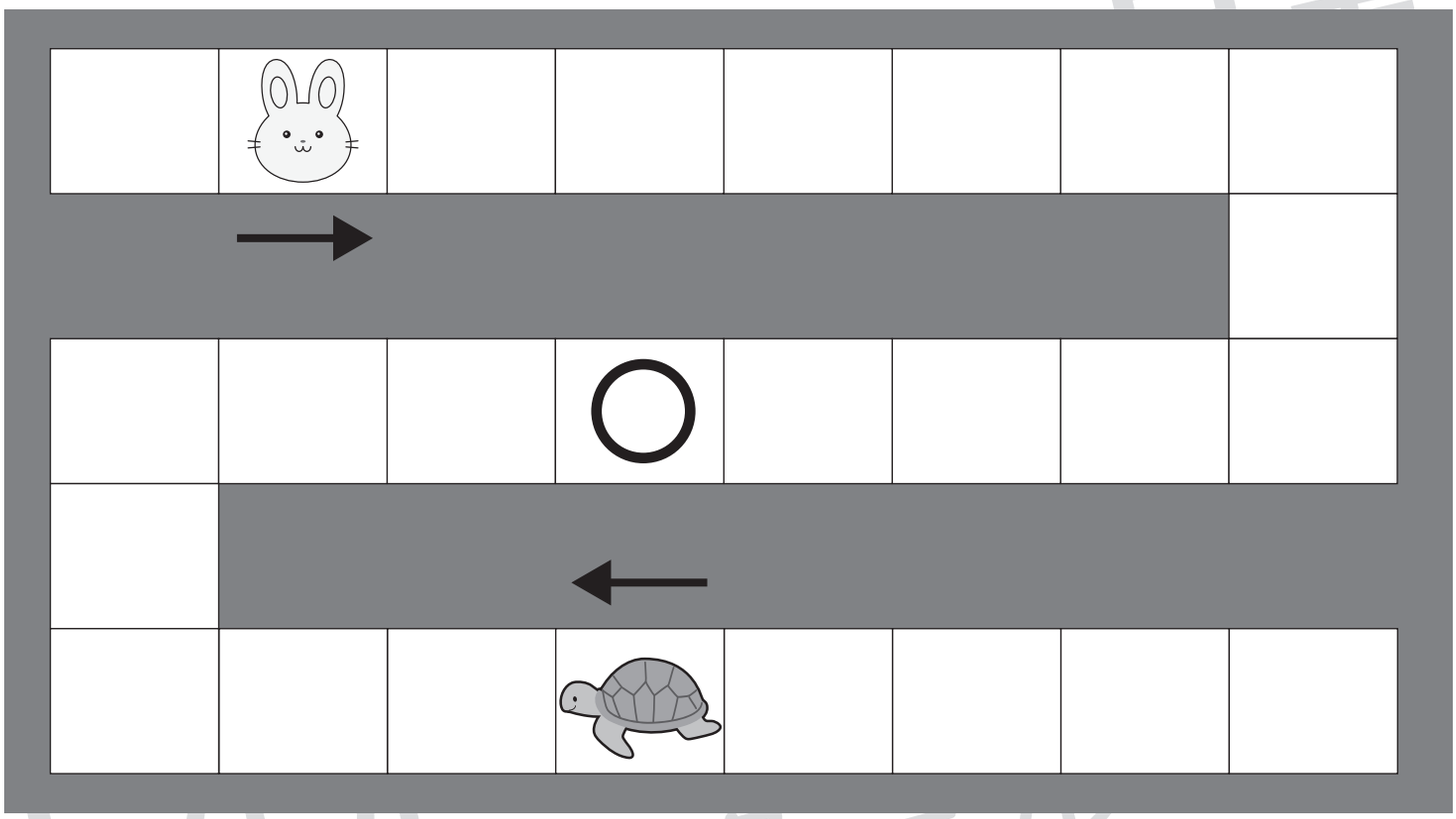

②

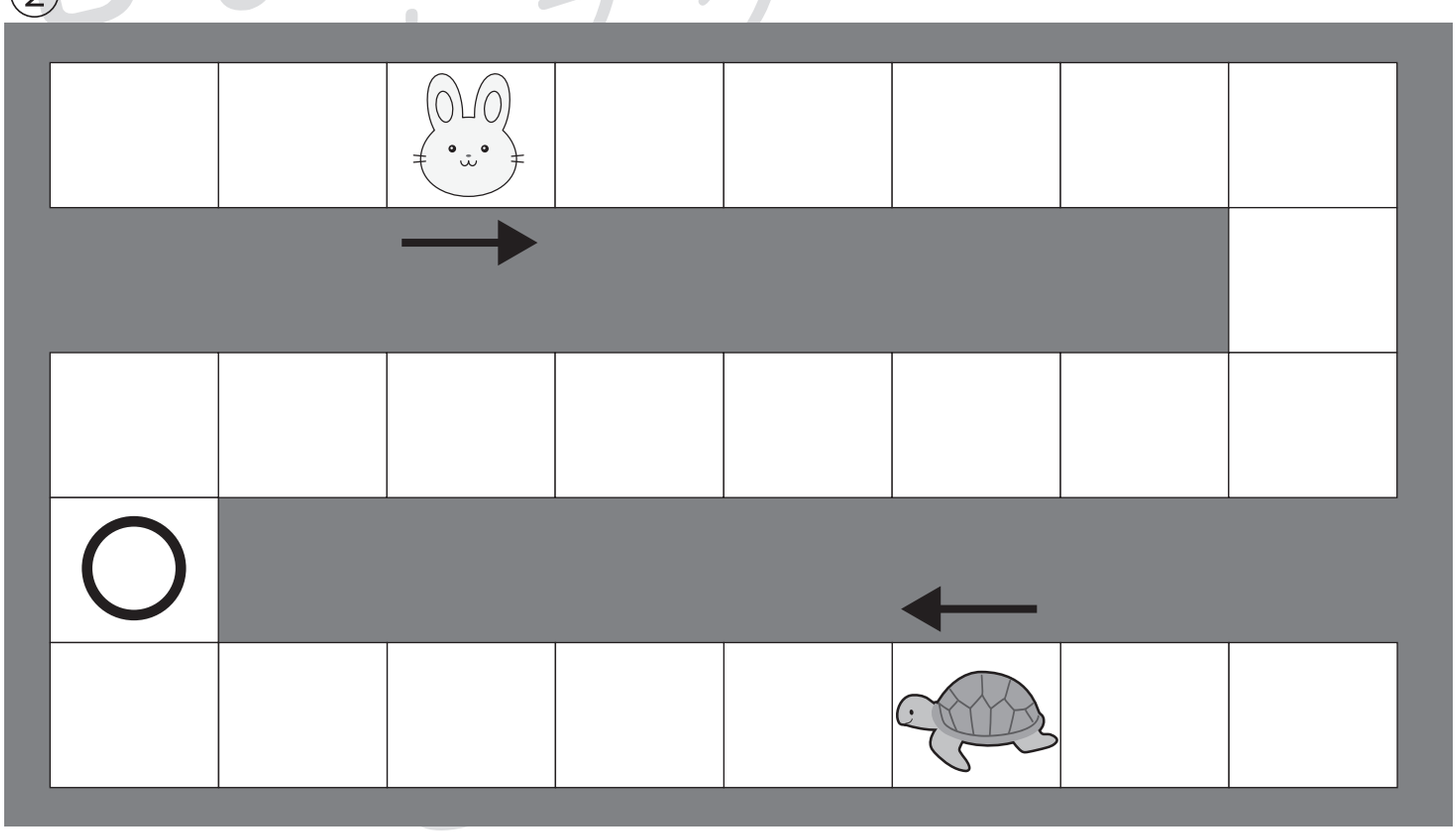

※1. このプリントは、しながわ・目黒こどもスクールのウェブサイトでダウンロードができます。無断複写・引用はご遠慮ください。
※2. このプリントを活用したオンライン授業のスケジュールは、しながわ・目黒こどもスクールのウェブサイトでご確認ください。
ICT 教育の小学校受験
しながわ・目黒こどもスクール
© こどもスクール ltd.

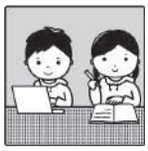

おうちで、やろう。

Study at home. 小学校受験の家庭学習教材

数量：すごろく 12

①矢印の向きにうさぎが３つ、カメが２つずつ順番に進んだとき、うさぎがカメに追いつくマスに○をかきます。
②矢印の向きにうさぎが４つ、カメが３つずつ順番に進んだとき、うさぎがカメに追いつくマスに○をかきます。

①

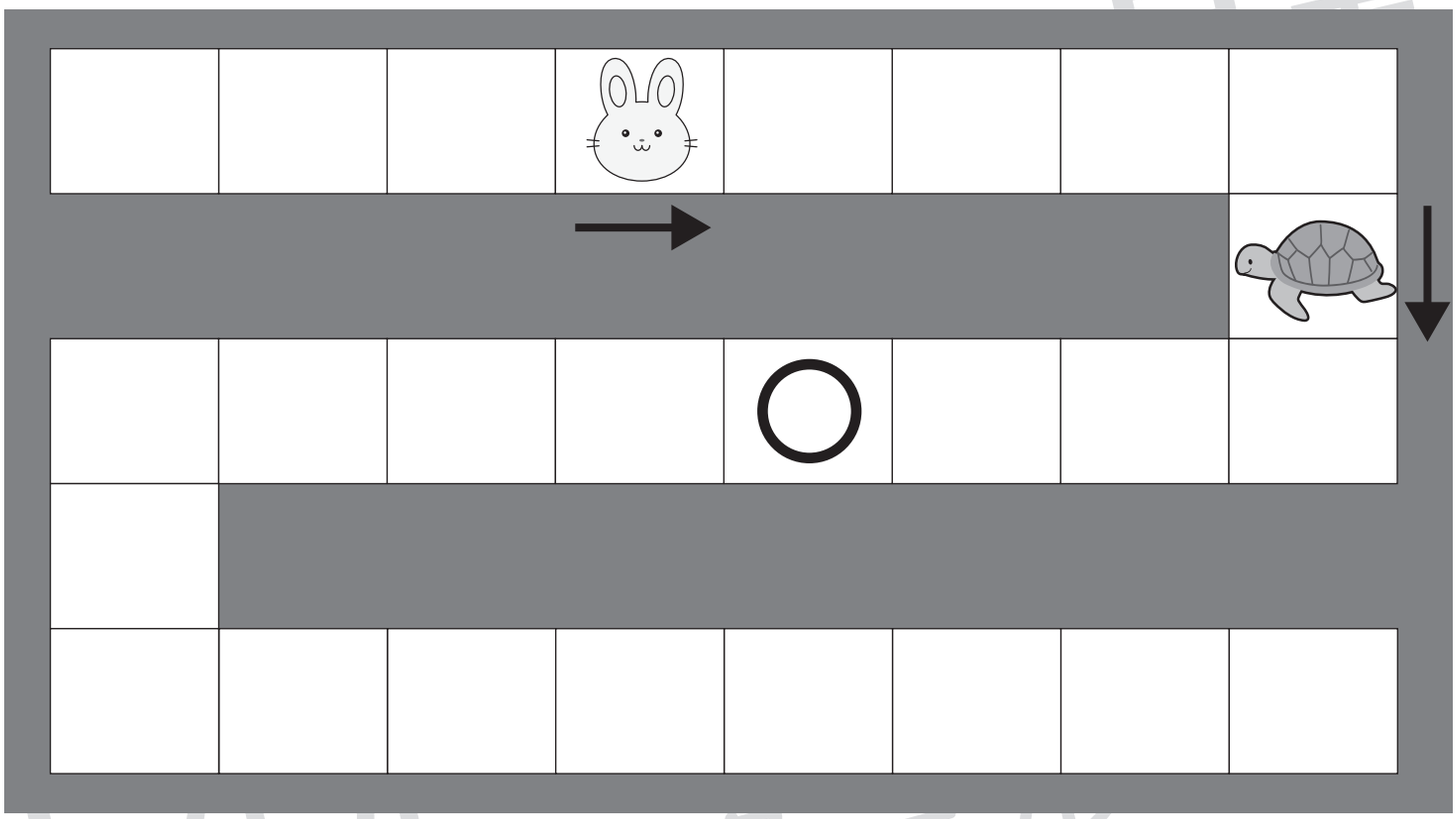

②

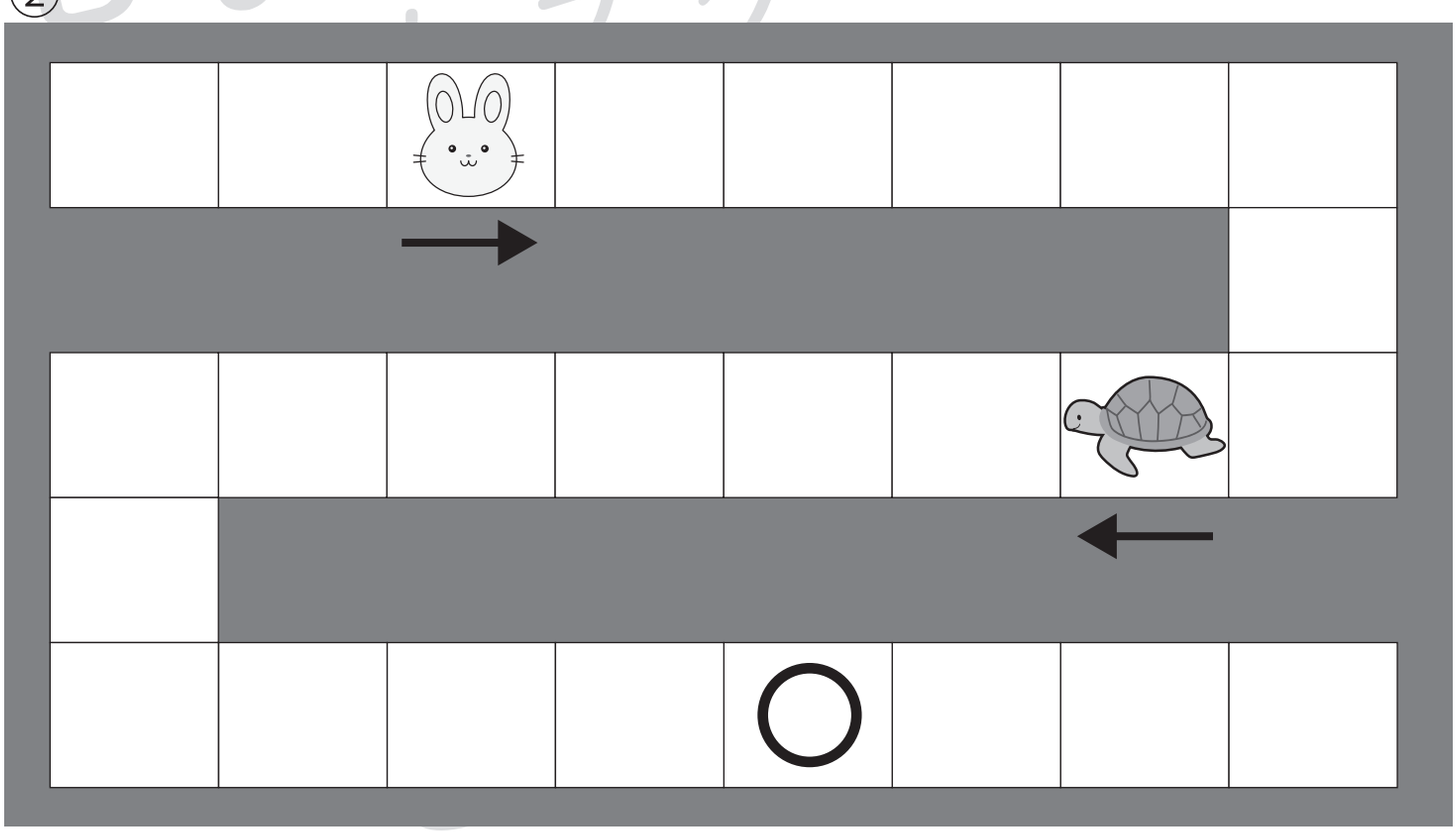

※1. このプリントは、しながわ・目黒こどもスクールのウェブサイトでダウンロードができます。無断複写・引用はご遠慮ください。
※2. このプリントを活用したオンライン授業のスケジュールは、しながわ・目黒こどもスクールのウェブサイトでご確認ください。

ICT 教育の小学校受験
しながわ・目黒こどもスクール
© こどもスクール ltd.

おうちで、やろう。

Study at home. 小学校受験の家庭学習教材

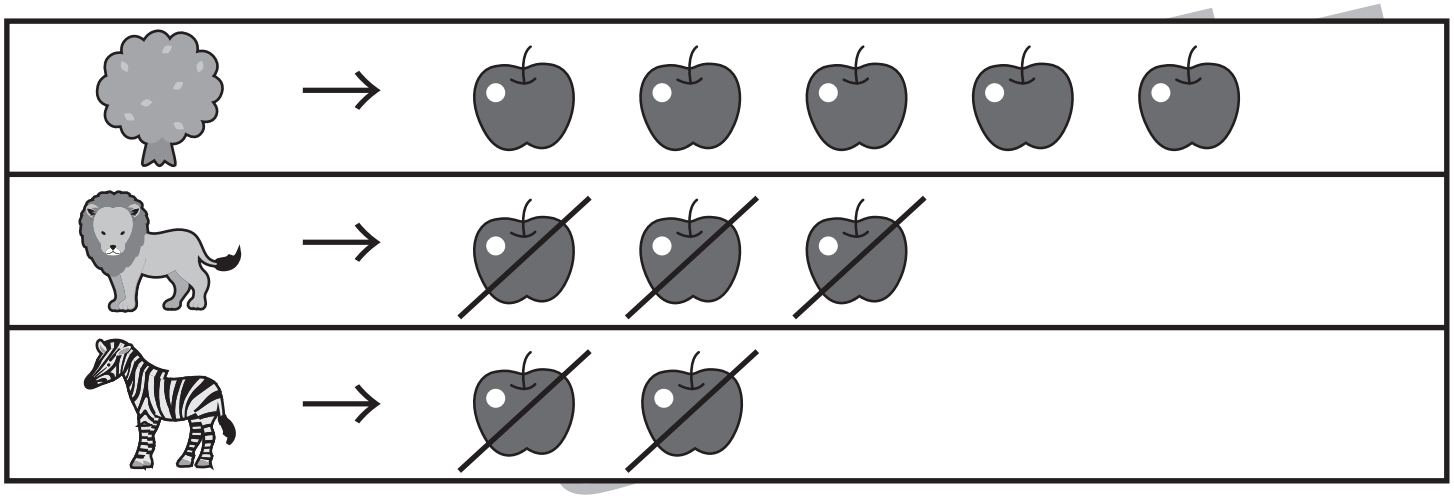

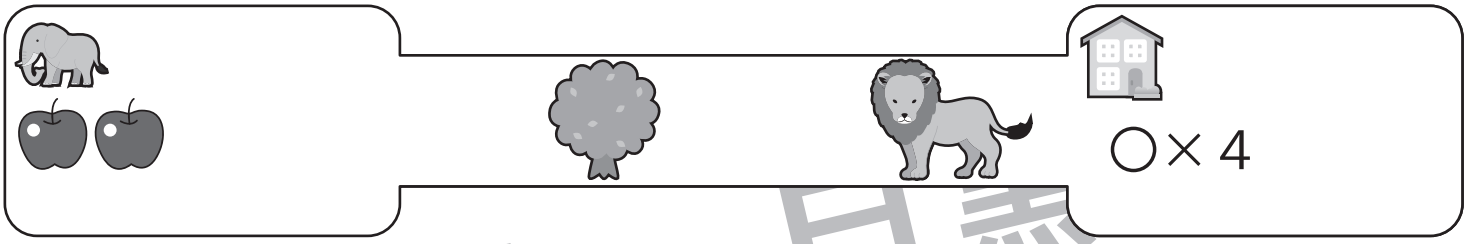

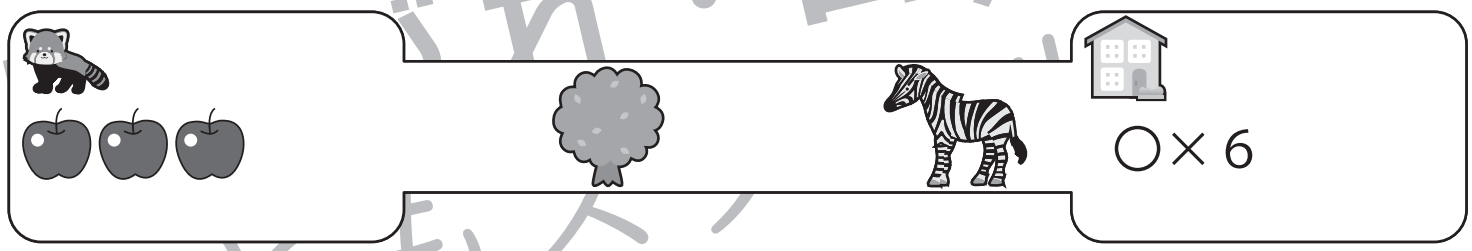

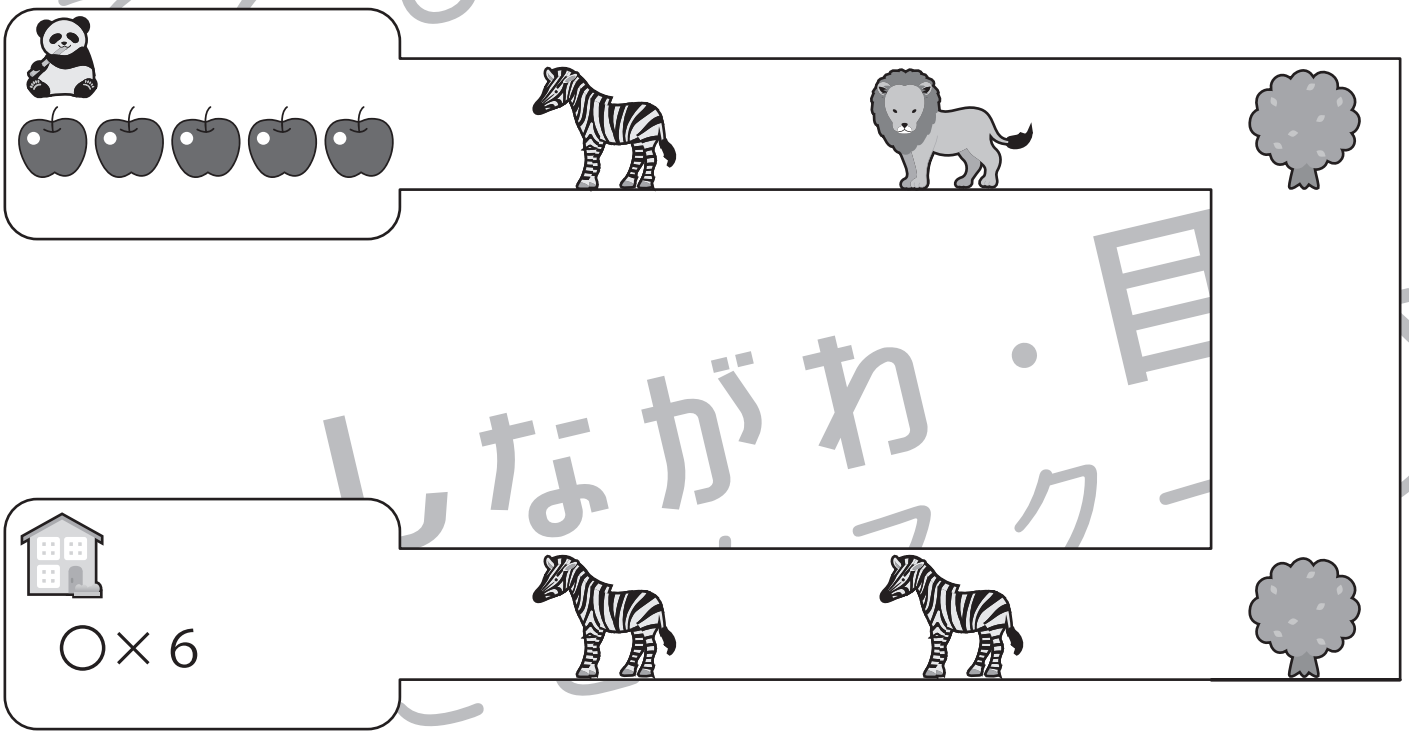

数量：加減 18

上の太い四角が約束です。リンゴを持った動物が家まで帰ります。途中で木の前を通るとリンゴが増え、動物に会うと減ります。この約束の時、動物が家に着いたときに持っているリンゴの数だけ右の四角に〇をかきます。

※1. このプリントは、しながわ・目黒こどもスクールのウェブサイトでダウンロードができます。無断複写・引用はご遠慮ください。
※2. このプリントを活用したオンライン授業のスケジュールは、しながわ・目黒こどもスクールのウェブサイトでご確認ください。

ICT 教育の小学校受験
しながわ・目黒こどもスクール
© こどもスクール Ltd.

おうちで、やろう。

Study at home. 小学校受験の家庭学習教材

数量：加減 19

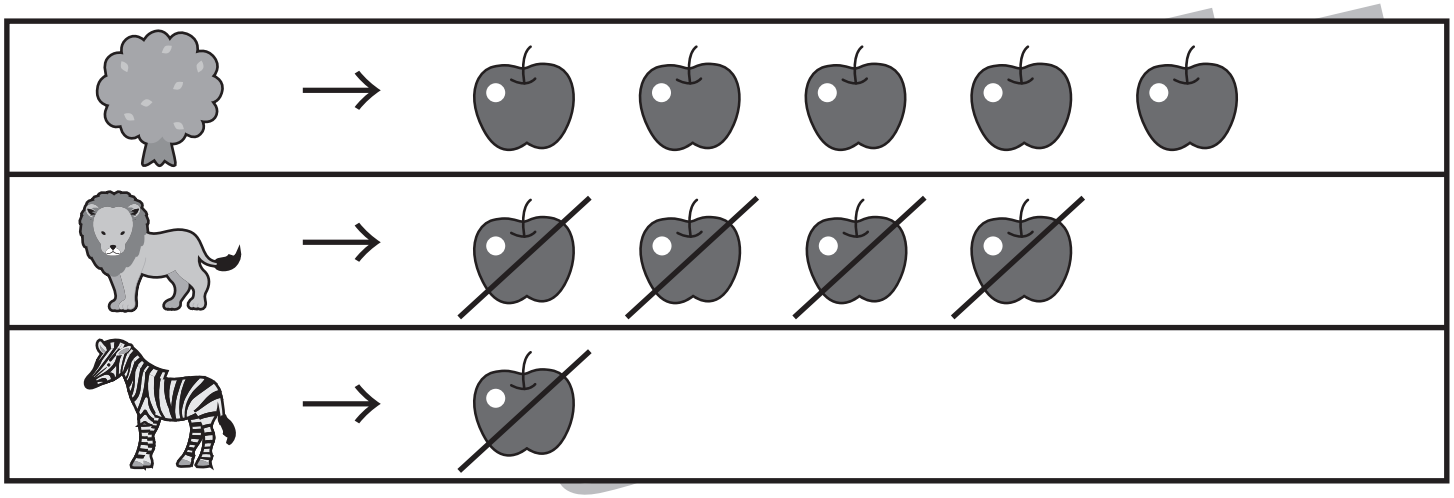

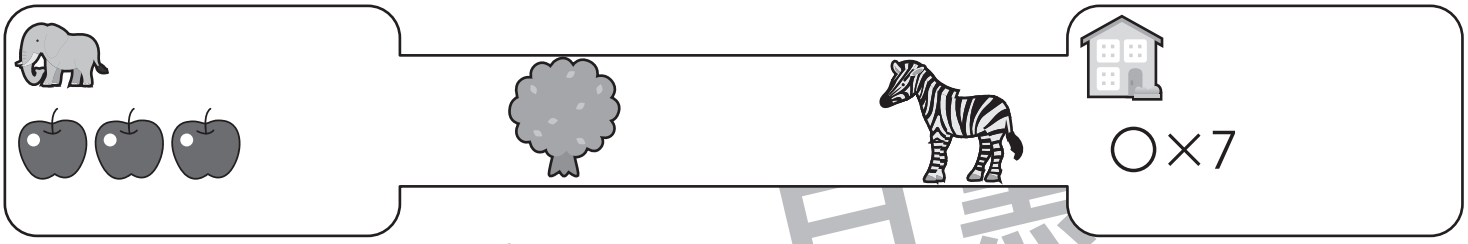

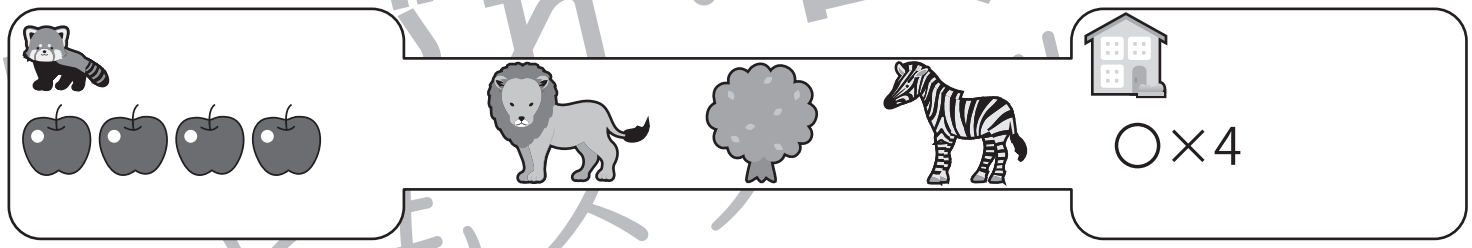

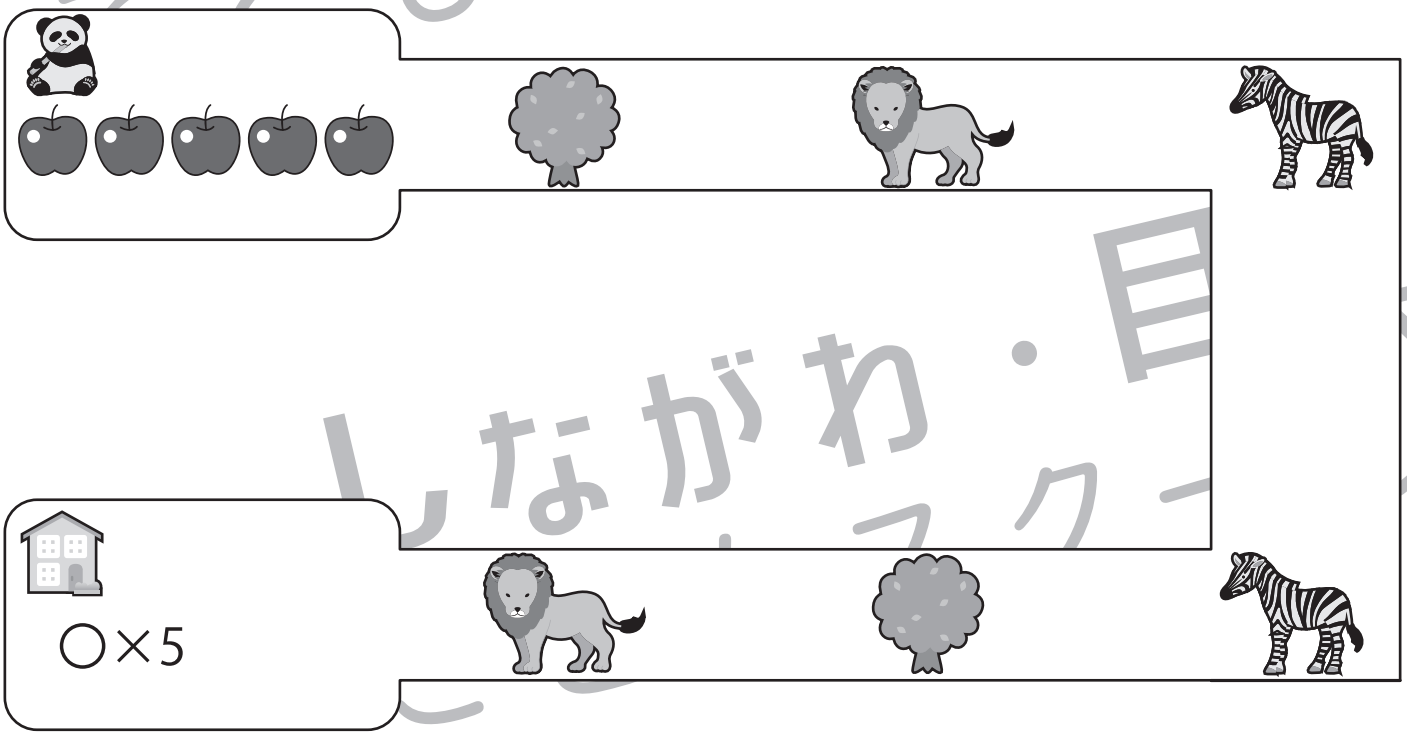

上の太い四角が約束です。リンゴを持った動物が家まで帰ります。途中で木の前を通るとリンゴが増え、動物に会うと減ります。この約束の時、動物が家に着いたときに持っているリンゴの数だけ右の四角に〇をかきます。

※1. このプリントは、しながわ・目黒こどもスクールのウェブサイトでダウンロードができます。無断複写・引用はご遠慮ください。
※2. このプリントを活用したオンライン授業のスケジュールは、しながわ・目黒こどもスクールのウェブサイトでご確認ください。

ICT 教育の小学校受験
しながわ・目黒こどもスクール
© こどもスクール Ltd.

おうちで、やろう。
Study at home. 小学校受験の家庭学習教材

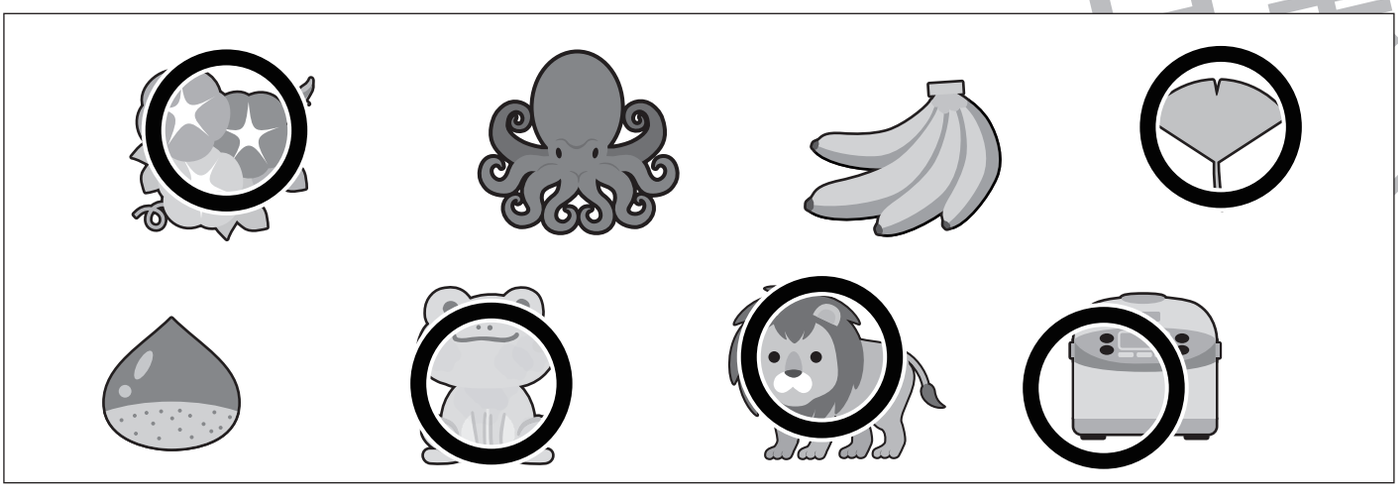

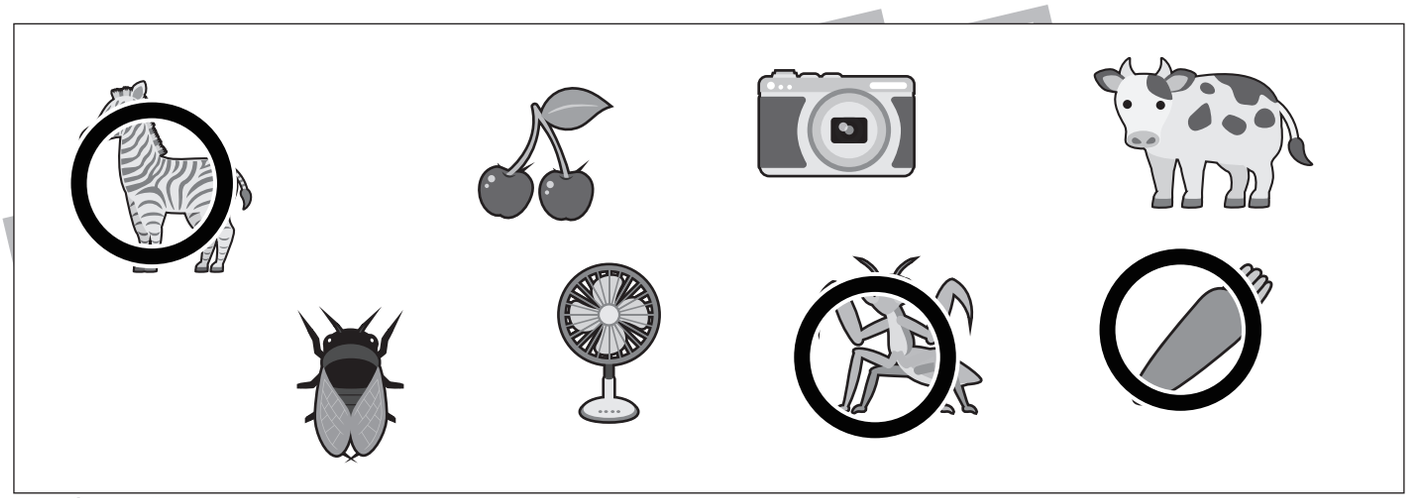

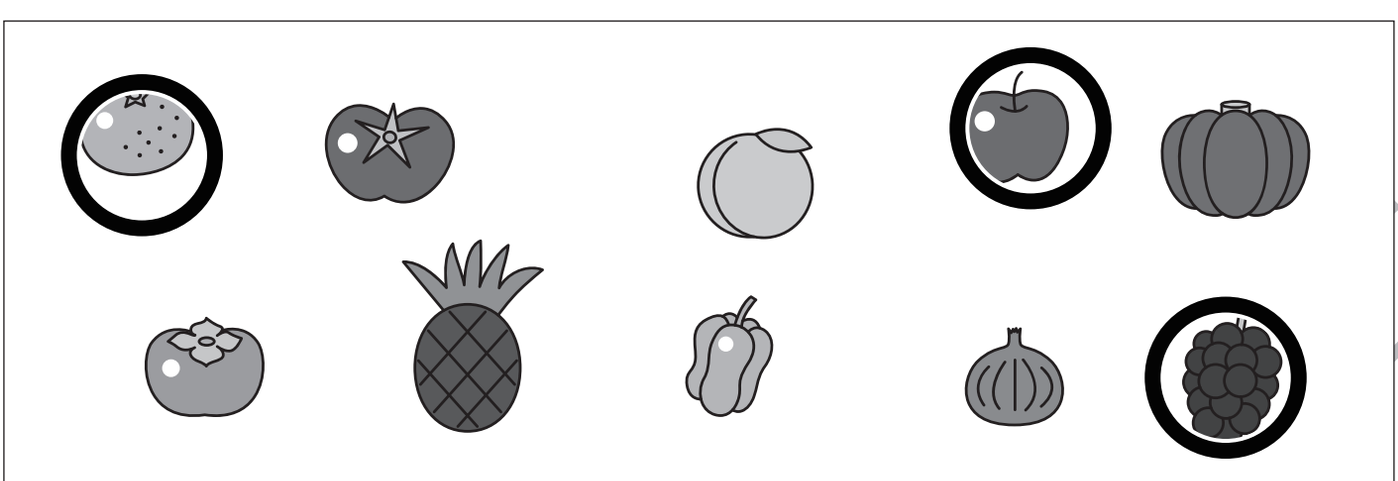

言語：音の理解 27

先生のお話を聞いて問題にこたえます。
①名前の中にあ・い・う・え・おの音があるものに〇をつけます。
②音の数が４つのものに〇をつけます。
③果物で音の数が３つのものに〇をつけます。

※1. このプリントは、しながわ・目黒こどもスクールのウェブサイトでダウンロードができます。無断複写・引用はご遠慮ください。
※2. このプリントを活用したオンライン授業のスケジュールは、しながわ・目黒こどもスクールのウェブサイトでご確認ください。

ICT 教育の小学校受験
しながわ・目黒こどもスクール
© こどもスクール ltd.