指示理解 21

お話を聞いて、それぞれの線をなぞります。
①上の線だけを鉛筆でなぞります。
②左の三角を青、右の〇を緑のクーピーでなぞります。
③ギザギザの線を橙色、なみなみ線（波線）を鉛筆でなぞります。
※この問題に解答はありません

①

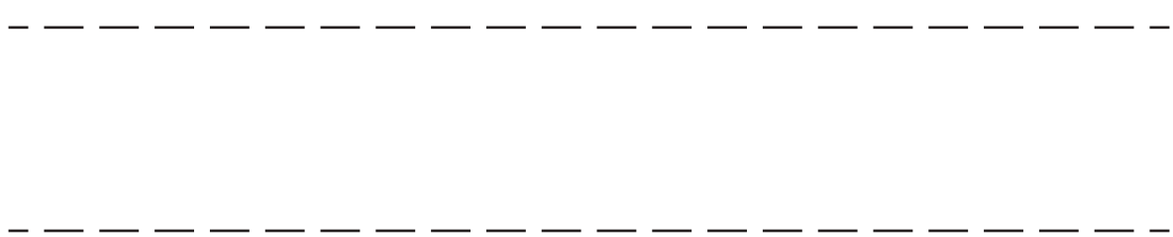

②

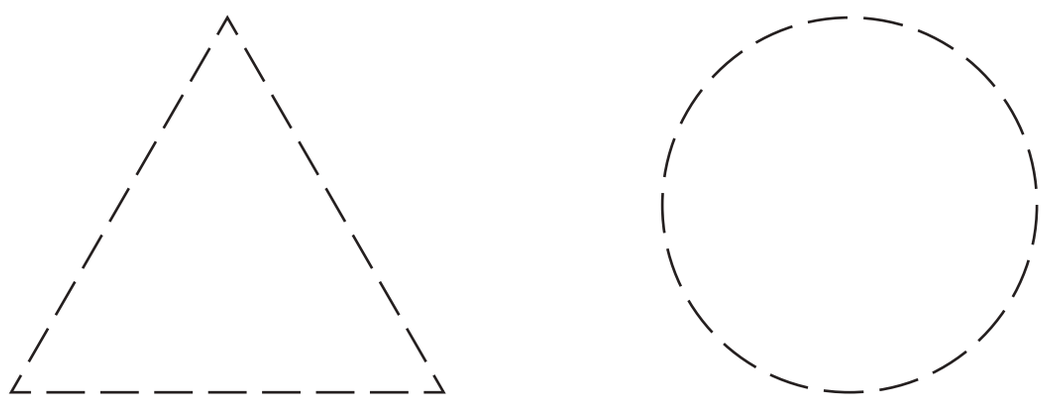

③

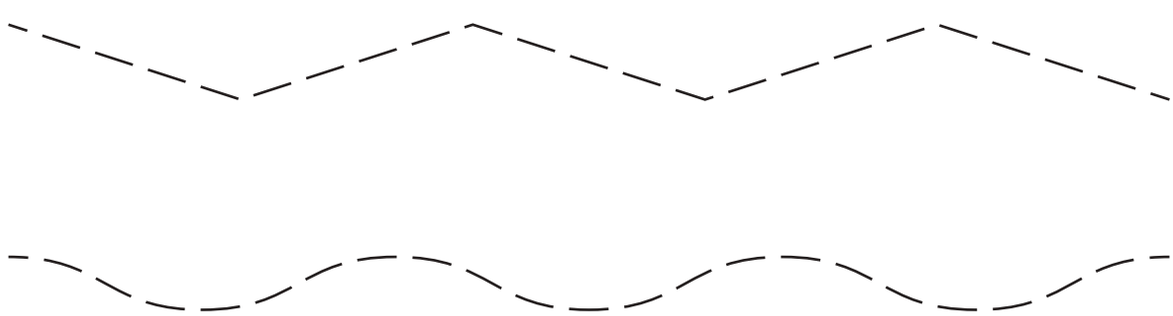

※1. このプリントは、しながわ・目黒こどもスクールのウェブサイトでダウンロードができます。無断複写・引用はご遠慮ください。
※2. このプリントを活用したオンライン授業のスケジュールは、しながわ・目黒こどもスクールのウェブサイトでご確認ください。
ICT 教育の小学校受験
しながわ・目黒こどもスクール
© こどもスクール ltd.

言語：はじめの音８

上の2つはお手本です。お手本と同じ音で始まるものを選んで、それぞれの絵の下の記号をつけます。

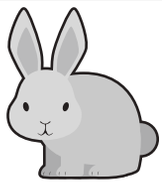	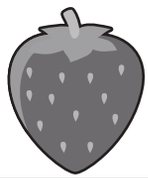
○	△

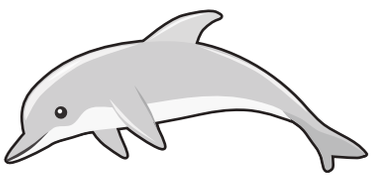
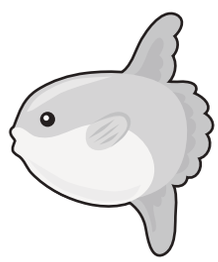
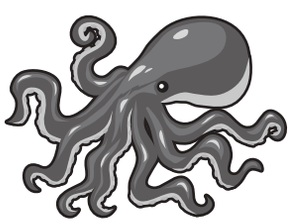
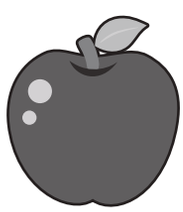
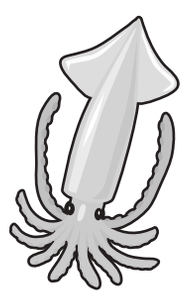
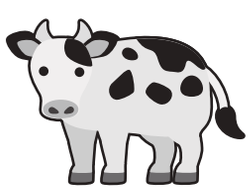
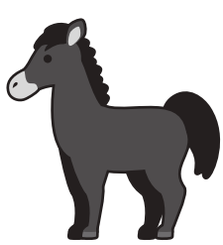
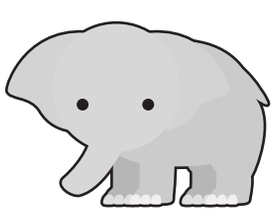
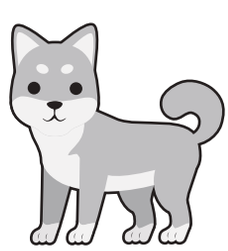

※1. このプリントは、しながわ・目黒こどもスクールのウェブサイトでダウンロードができます。無断複写・引用はご遠慮ください。
※2. このプリントを活用したオンライン授業のスケジュールは、しながわ・目黒こどもスクールのウェブサイトでご確認ください。
ICT 教育の小学校受験
しながわ・目黒こどもスクール
© こどもスクール ltd.

おうちで、やろう。年中児版

Study at home. 小学校受験の家庭学習教材

言語：はじめの音９

上の3つはお手本です。お手本と同じ音で始まるものを選んで、それぞれの絵の下の記号をつけます。

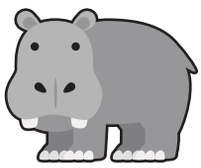	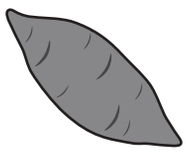	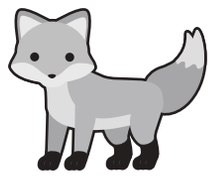
○	△	□

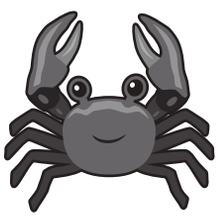
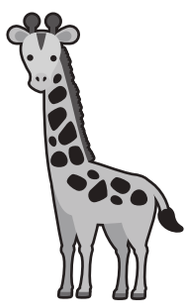
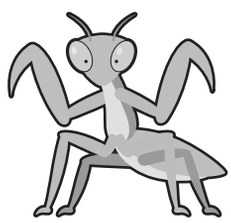
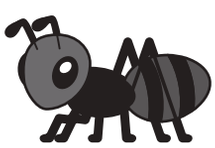
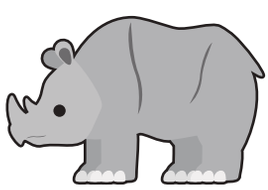
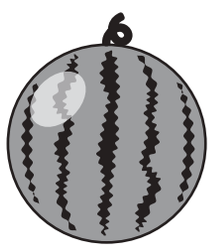
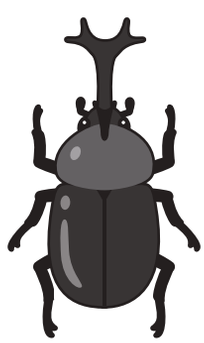
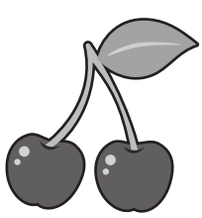
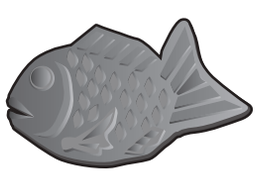
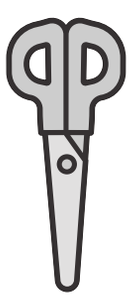

※1. このプリントは、しながわ・目黒こどもスクールのウェブサイトでダウンロードができます。無断複写・引用はご遠慮ください。
※2. このプリントを活用したオンライン授業のスケジュールは、しながわ・目黒こどもスクールのウェブサイトでご確認ください。

ICT 教育の小学校受験
しながわ・目黒こどもスクール
© こどもスクール Ltd.

推理：順位付け５

①～③の問題を聞いて、問題に答えます。
①お皿の上にあるみかんの数が、１番多いものに〇、１番少ないものに × をつけます。
②スイカの大きさが１番大きいものに〇、２番目に大きいものに × をつけます。
③花びらの枚数が１番多いものに〇、１番少ないものに × をつけます。

①

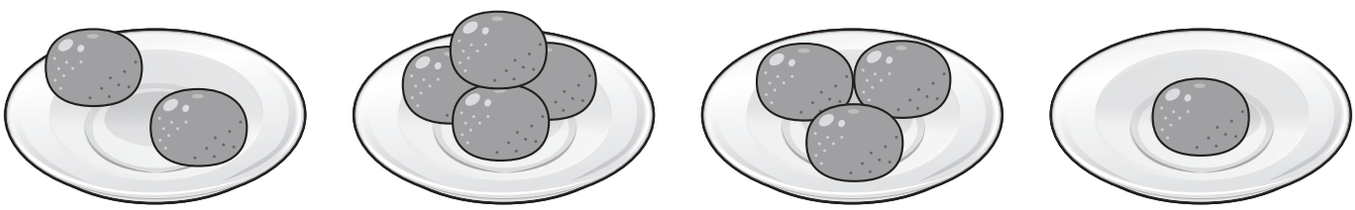

②

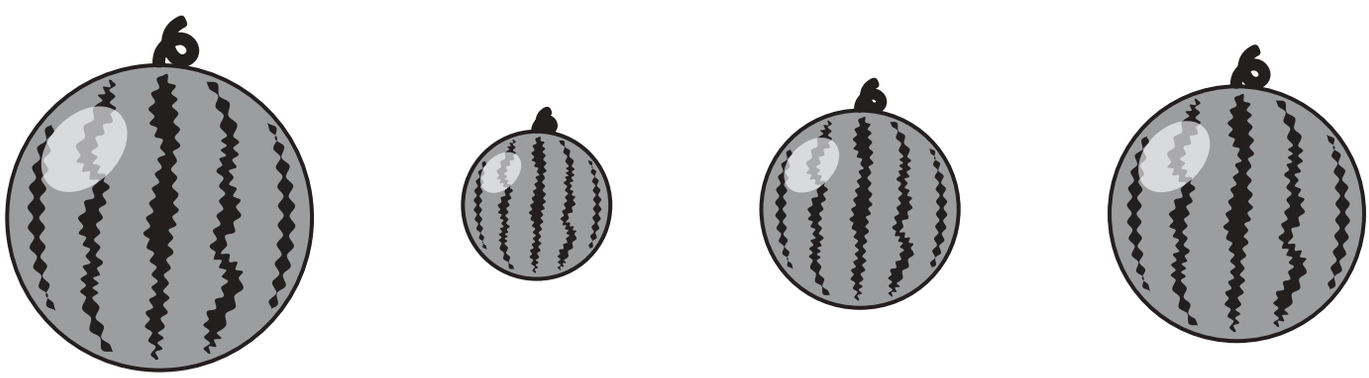

③

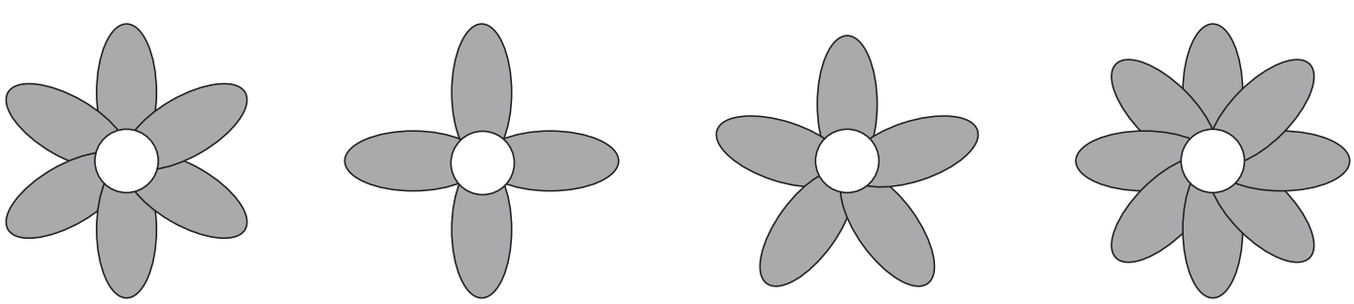

※1. このプリントは、しながわ・目黒こどもスクールのウェブサイトでダウンロードができます。無断複写・引用はご遠慮ください。
※2. このプリントを活用したオンライン授業のスケジュールは、しながわ・目黒こどもスクールのウェブサイトでご確認ください。
ICT 教育の小学校受験
しながわ・目黒こどもスクール
© こどもスクール ltd.

推理：順位付け６

①～③の問題を聞いて、問題に答えます。
①四角の中にあるリンゴの数が、１番多いものに〇、１番少ないものに × をつけます。
②木の中で、１番高いものに〇、一番低いものに × をつけます。
③リボンの長さが一番長いものに〇、２番目に長いものに × をつけます。

①

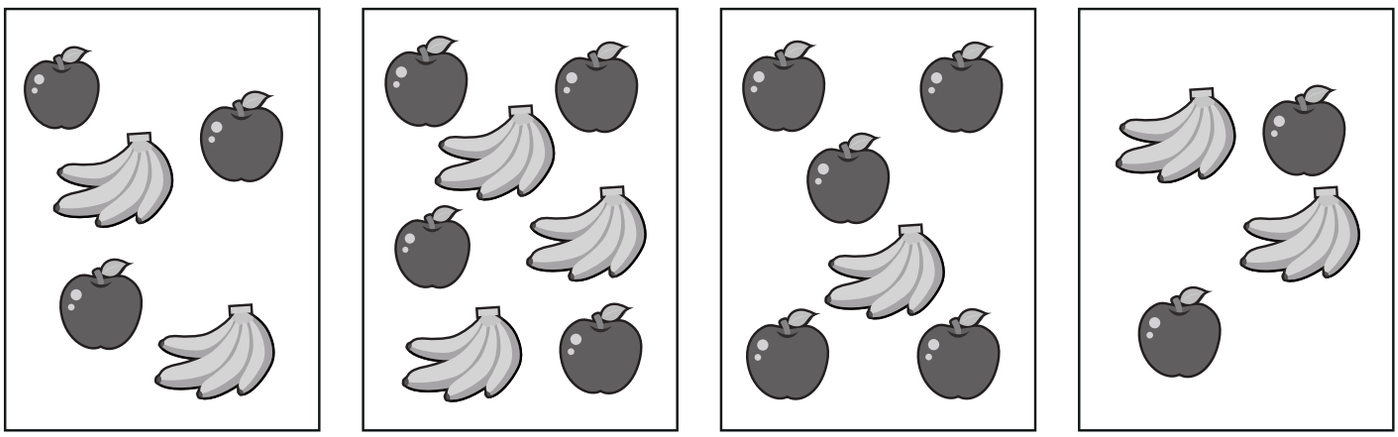

②

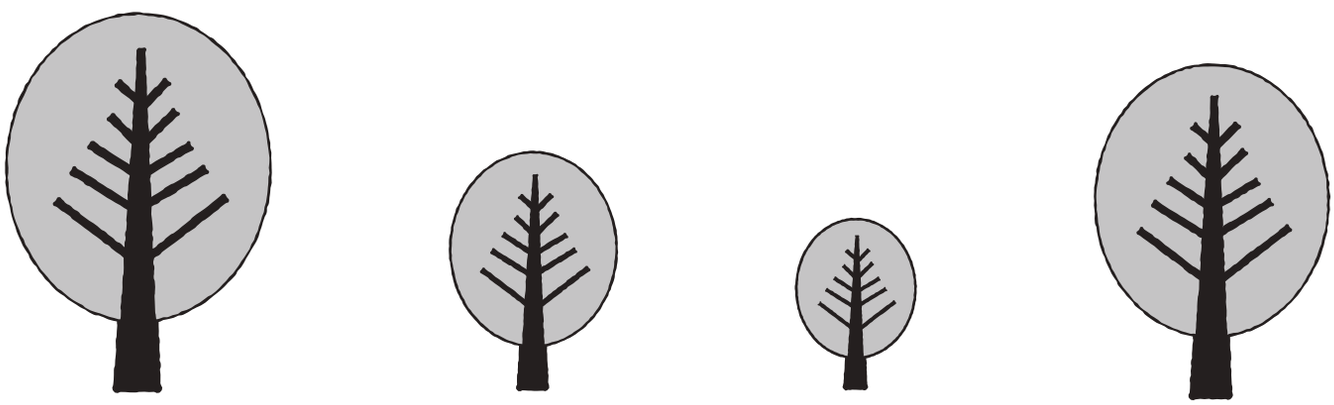

③

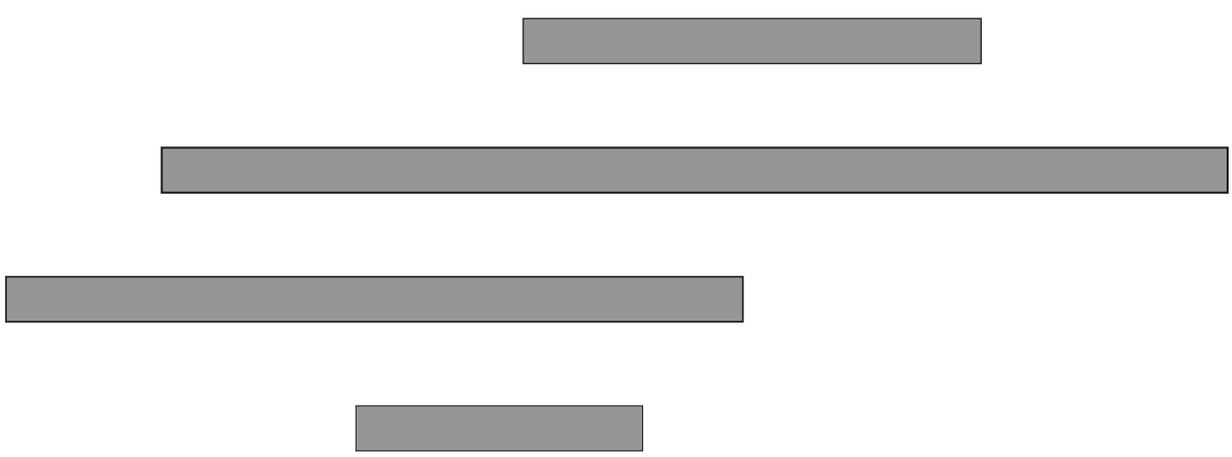

※1. このプリントは、しながわ・目黒こどもスクールのウェブサイトでダウンロードができます。無断複写・引用はご遠慮ください。
※2. このプリントを活用したオンライン授業のスケジュールは、しながわ・目黒こどもスクールのウェブサイトでご確認ください。
ICT 教育の小学校受験 しながわ・目黒こどもスクール
© こどもスクール Ltd.

図形：点図形 18

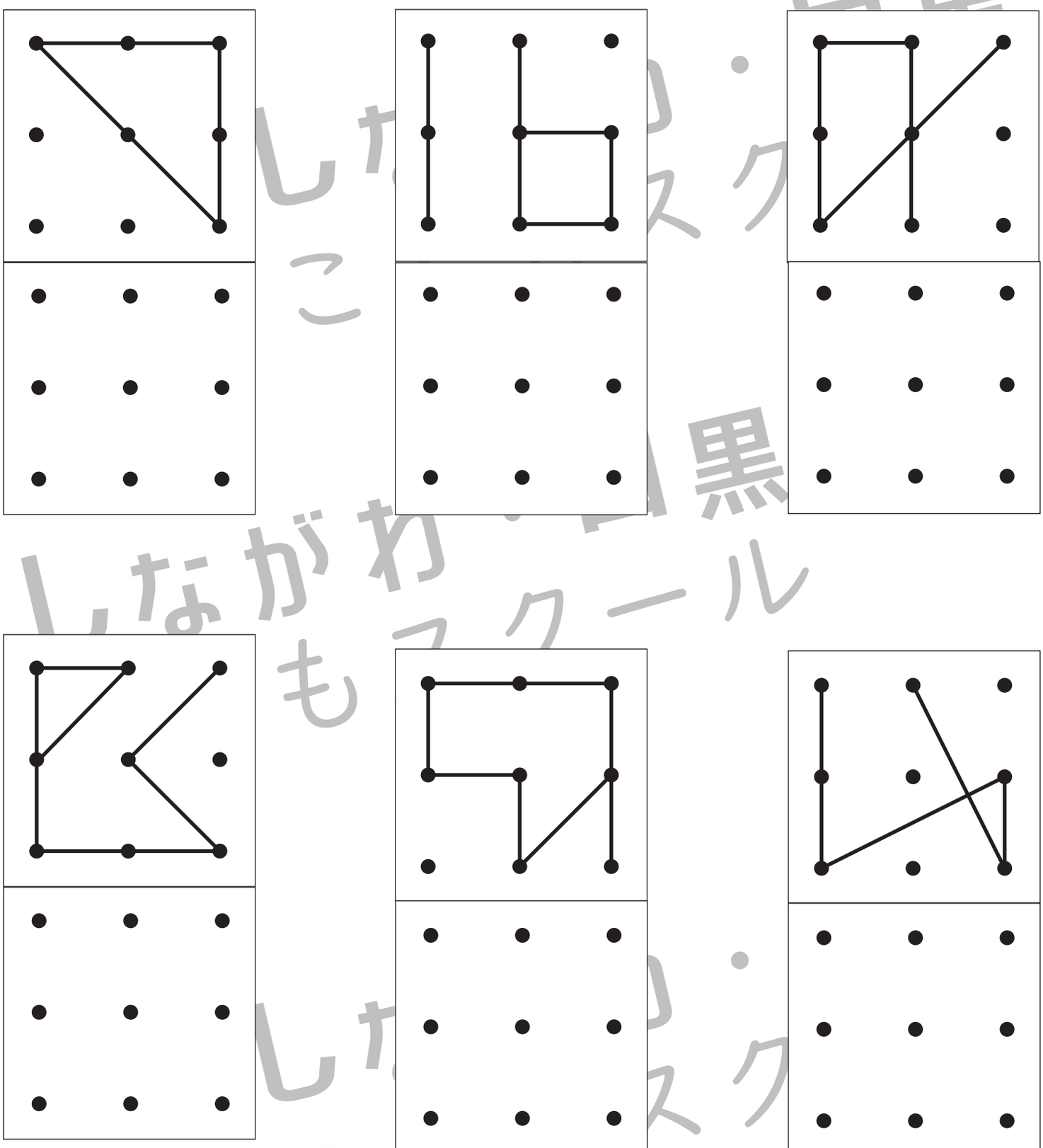

上のお手本通りに下の四角の線をつなぎます。　※この問題に解答はありません

※1. このプリントは、しながわ・目黒こどもスクールのウェブサイトでダウンロードができます。無断複写・引用はご遠慮ください。
※2. このプリントを活用したオンライン授業のスケジュールは、しながわ・目黒こどもスクールのウェブサイトでご確認ください。
ICT 教育の小学校受験
しながわ・目黒こどもスクール
© こどもスクール ltd.

図形：点図形 19

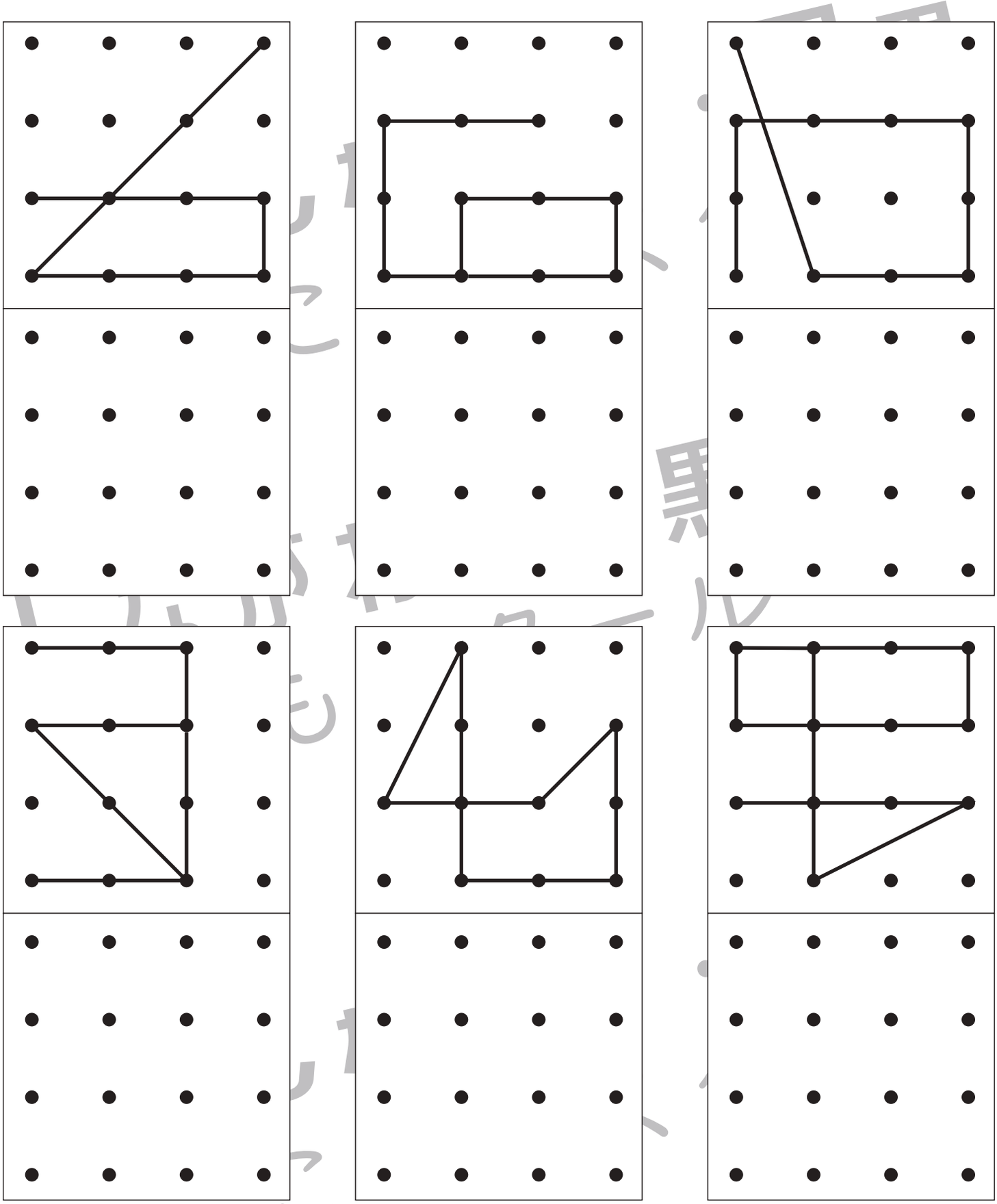

上のお手本通りに下の四角の線をつなぎます。　※この問題に解答はありません

※1. このプリントは、しながわ・目黒こどもスクールのウェブサイトでダウンロードができます。無断複写・引用はご遠慮ください。
※2. このプリントを活用したオンライン授業のスケジュールは、しながわ・目黒こどもスクールのウェブサイトでご確認ください。
ICT 教育の小学校受験
しながわ・目黒こどもスクール
© こどもスクール ltd.

数量：計数 16

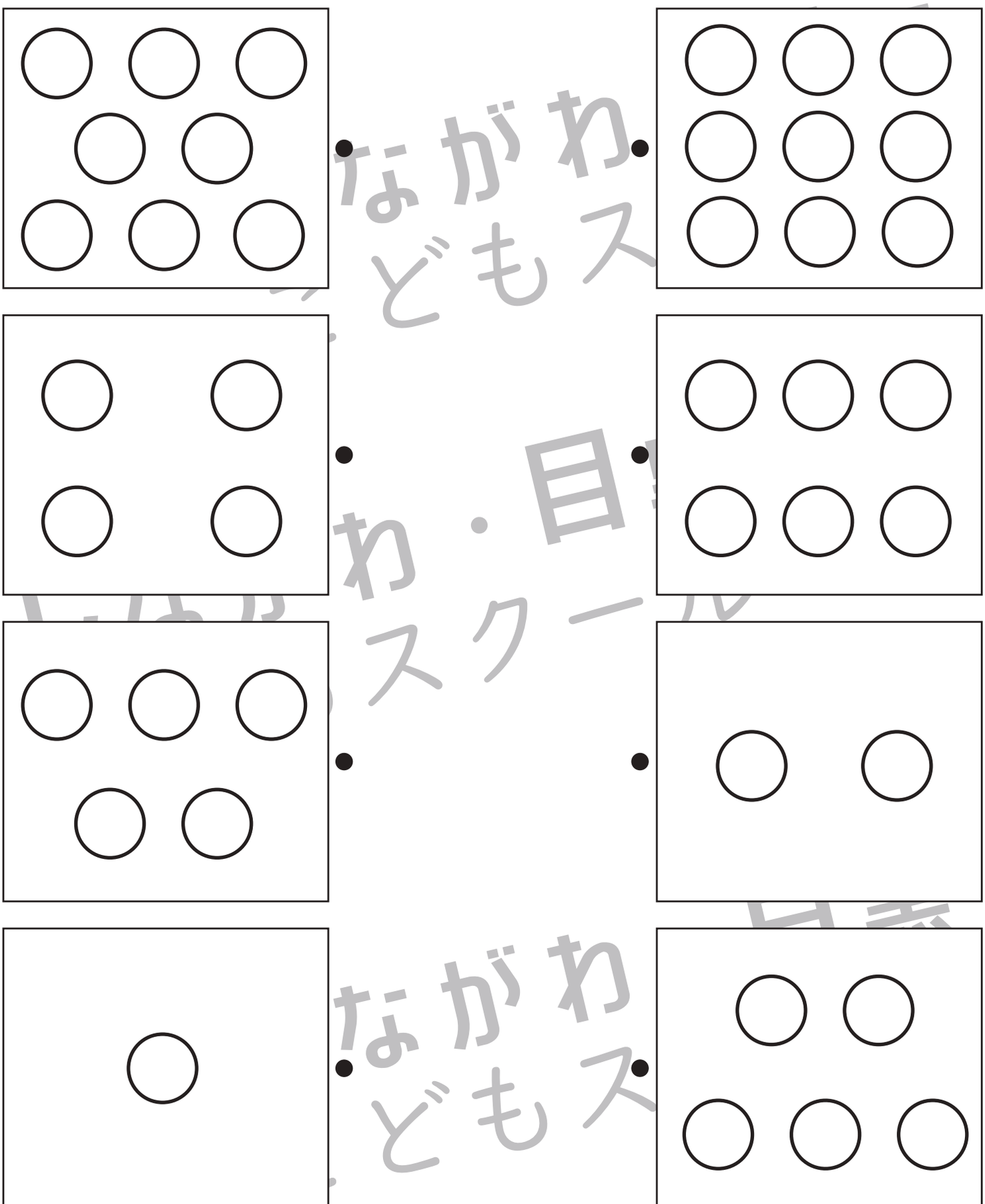

左の四角の中〇と、右の四角の中の〇を合わせると10になるように、点と点を線で結びます。

※1. このプリントは、しながわ・目黒こどもスクールのウェブサイトでダウンロードができます。無断複写・引用はご遠慮ください。
※2. このプリントを活用したオンライン授業のスケジュールは、しながわ・目黒こどもスクールのウェブサイトでご確認ください。
しながわ・目黒こどもスクール
© こどもスクール ltd.